時の系列

（８５　時の系列）

©慶楓会 / 株式会社CH kids　本紙の複製、電子化、紙媒体や電子媒体への掲載、他者への譲渡、その他の頒布行為ならびに会員外の方の使用を固く禁じます。

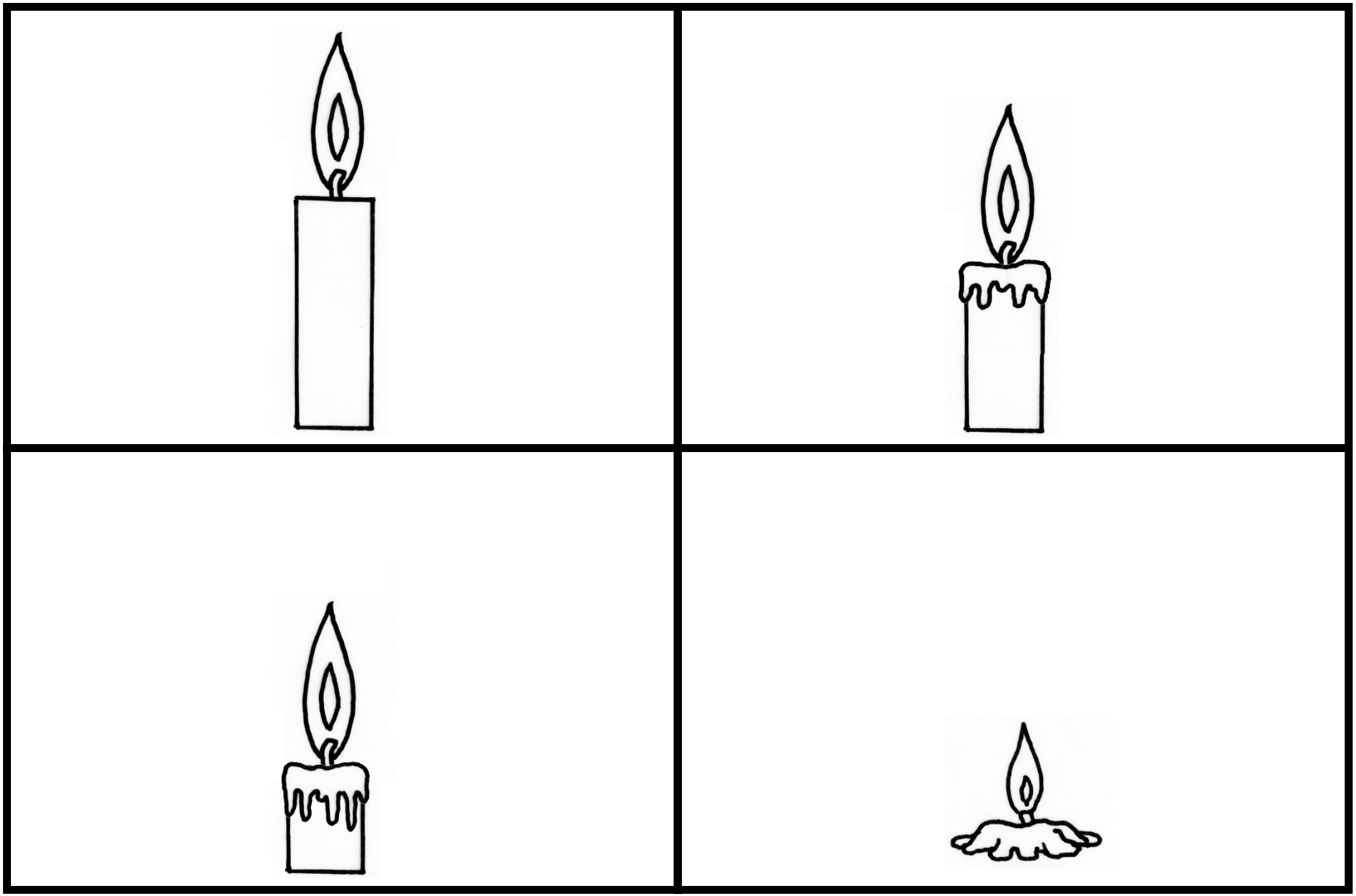

下の絵を時間が経った順番に並べ替えた時に、一番最後になるものに丸をつけましょう。

©慶楓会 / 株式会社CH kids　本紙の複製、電子化、紙媒体や電子媒体への掲載、他者への譲渡、その他の頒布行為ならびに会員外の方の使用を固く禁じます。

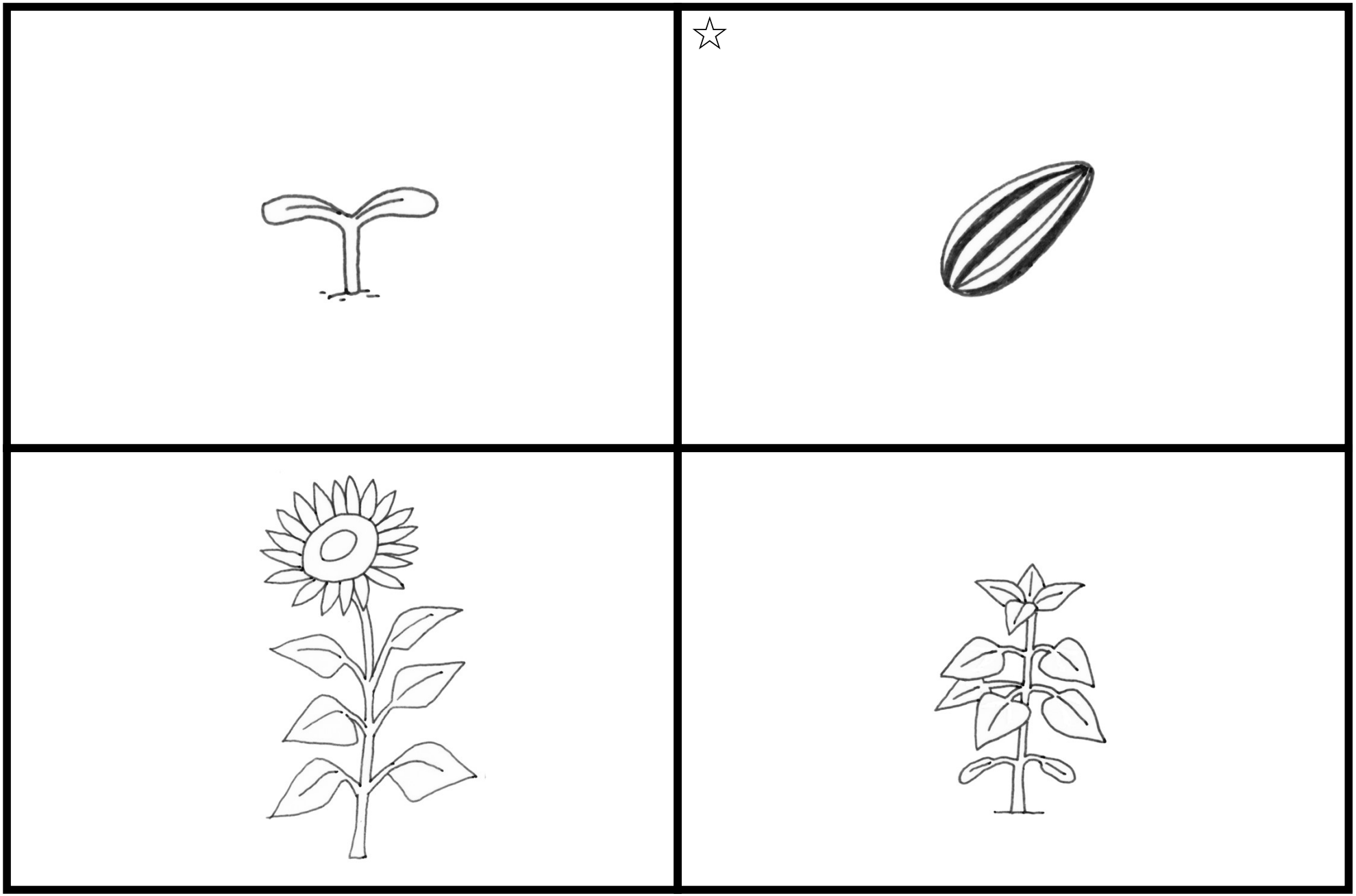

下の絵を時間が経った順番に並べ替えた時に、（☆から始めると）一番最後になるものに丸をつけましょう。

©慶楓会 / 株式会社CH kids　本紙の複製、電子化、紙媒体や電子媒体への掲載、他者への譲渡、その他の頒布行為ならびに会員外の方の使用を固く禁じます。

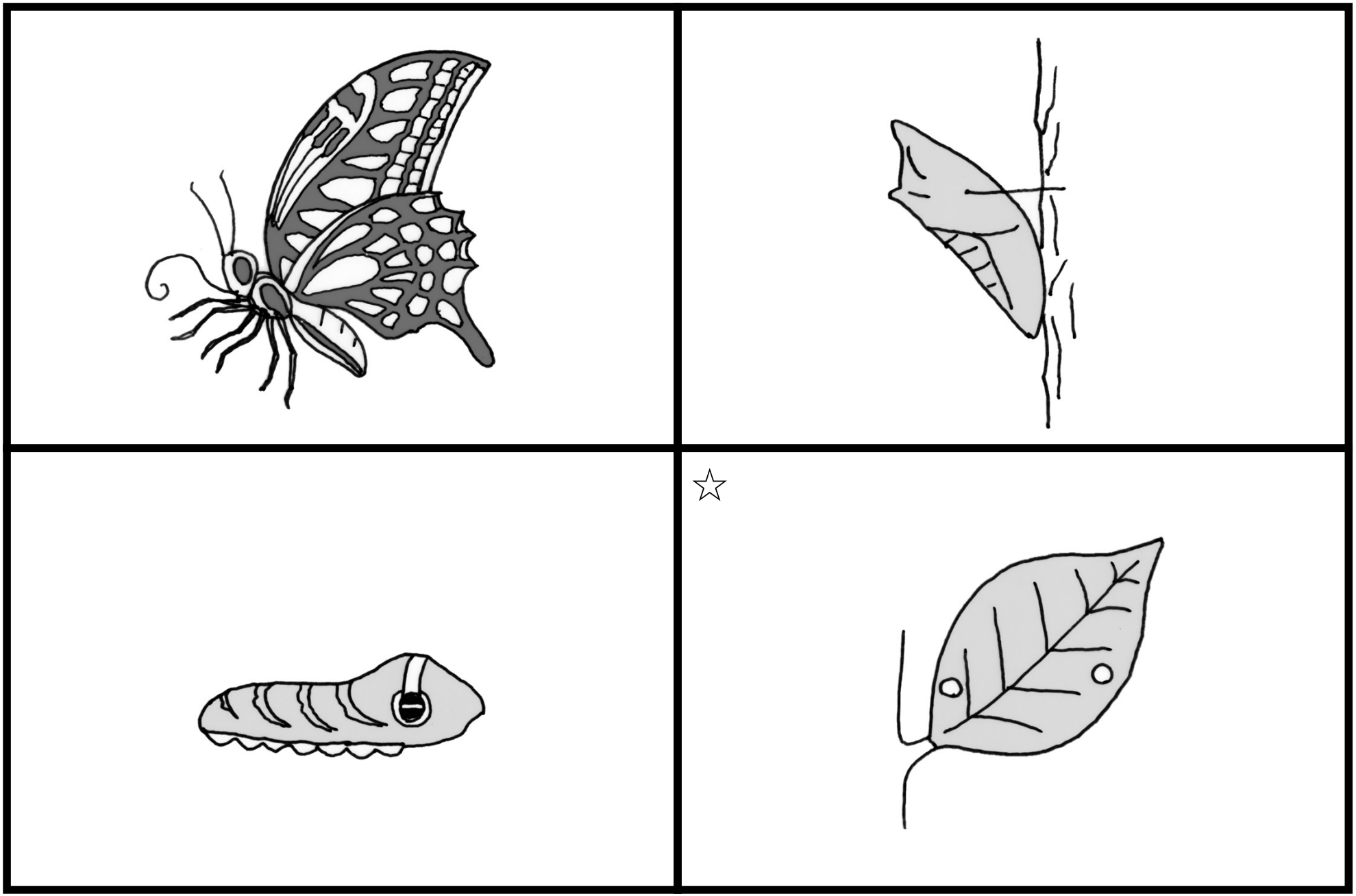

下の絵を時間が経った順番に並べ替えた時に、（☆から始めると）一番最後になるものに丸をつけましょう。

©慶楓会 / 株式会社CH kids　本紙の複製、電子化、紙媒体や電子媒体への掲載、他者への譲渡、その他の頒布行為ならびに会員外の方の使用を固く禁じます。

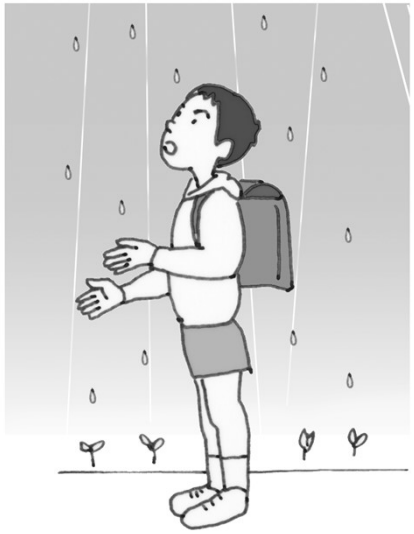

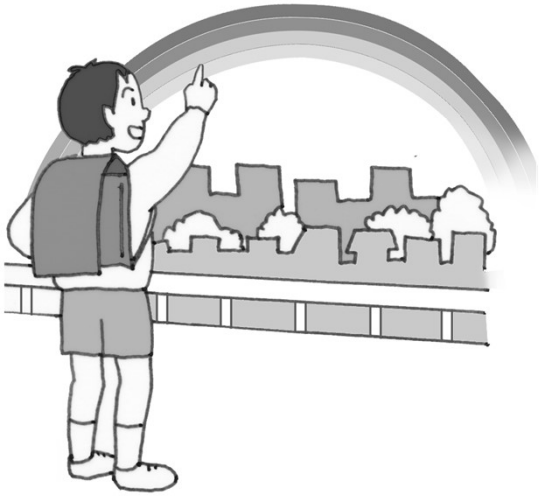

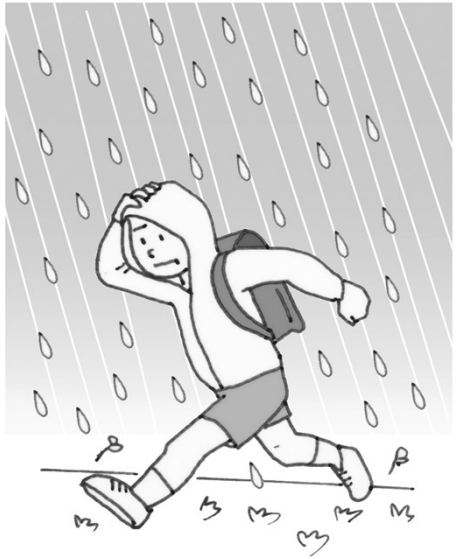

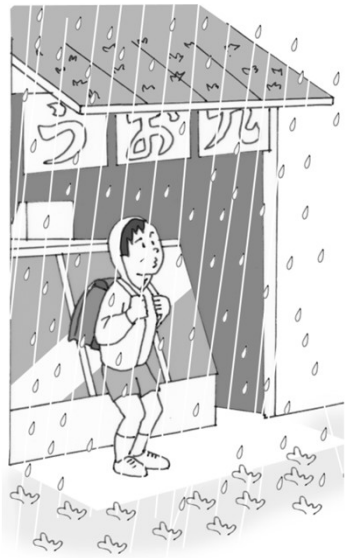

下の絵を時間が経った順番に並べ替えた時に、一番最後になるものに丸をつけましょう。

©慶楓会 / 株式会社CH kids　本紙の複製、電子化、紙媒体や電子媒体への掲載、他者への譲渡、その他の頒布行為ならびに会員外の方の使用を固く禁じます。

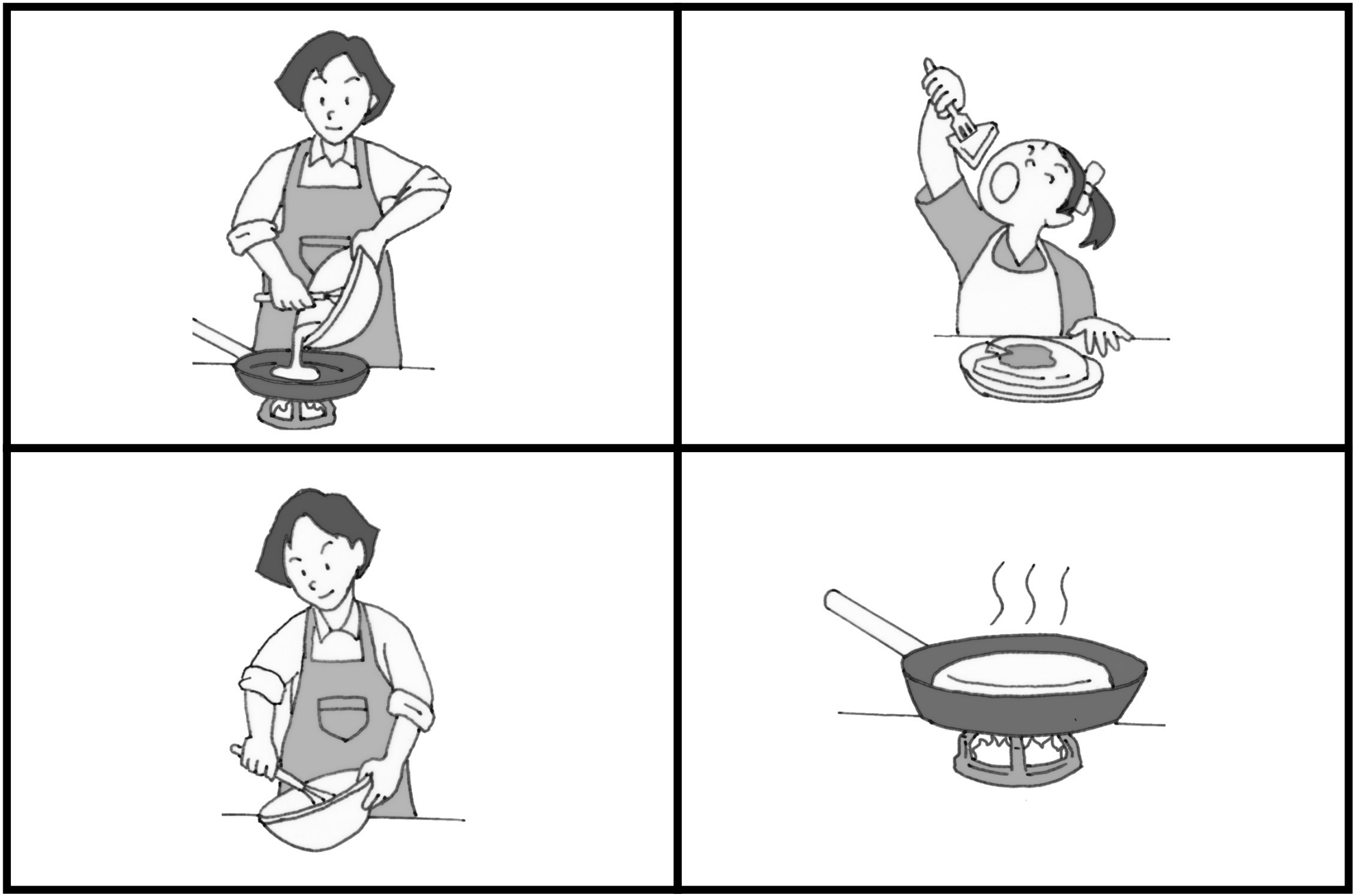

下の絵を時間が経った順番に並べ替えた時に、一番最後になるものに丸をつけましょう。

©慶楓会 / 株式会社CH kids　本紙の複製、電子化、紙媒体や電子媒体への掲載、他者への譲渡、その他の頒布行為ならびに会員外の方の使用を固く禁じます。

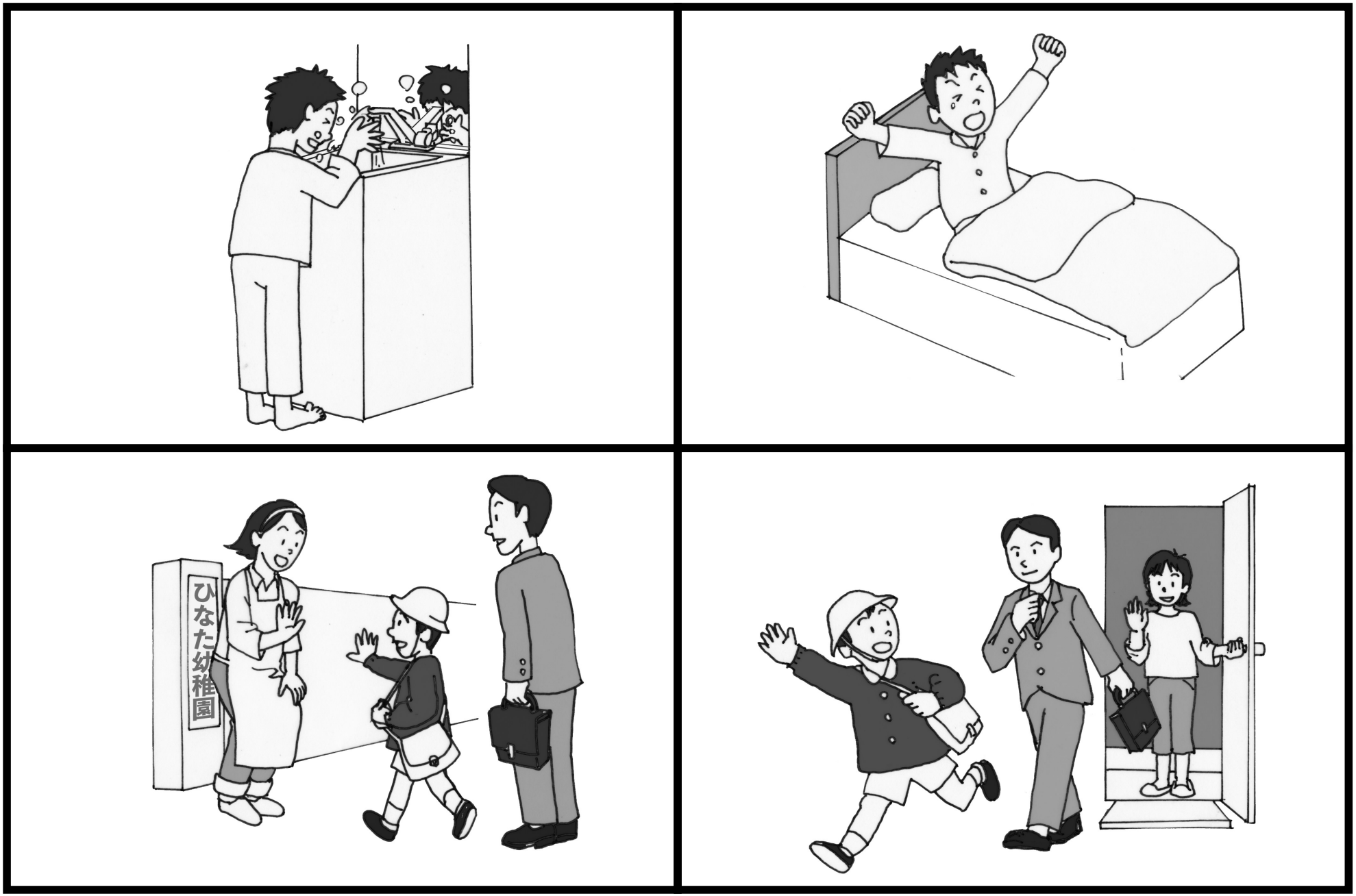

下の絵を時間が経った順番に並べ替えた時に、一番最後になるものに丸をつけましょう。

©慶楓会 / 株式会社CH kids　本紙の複製、電子化、紙媒体や電子媒体への掲載、他者への譲渡、その他の頒布行為ならびに会員外の方の使用を固く禁じます。

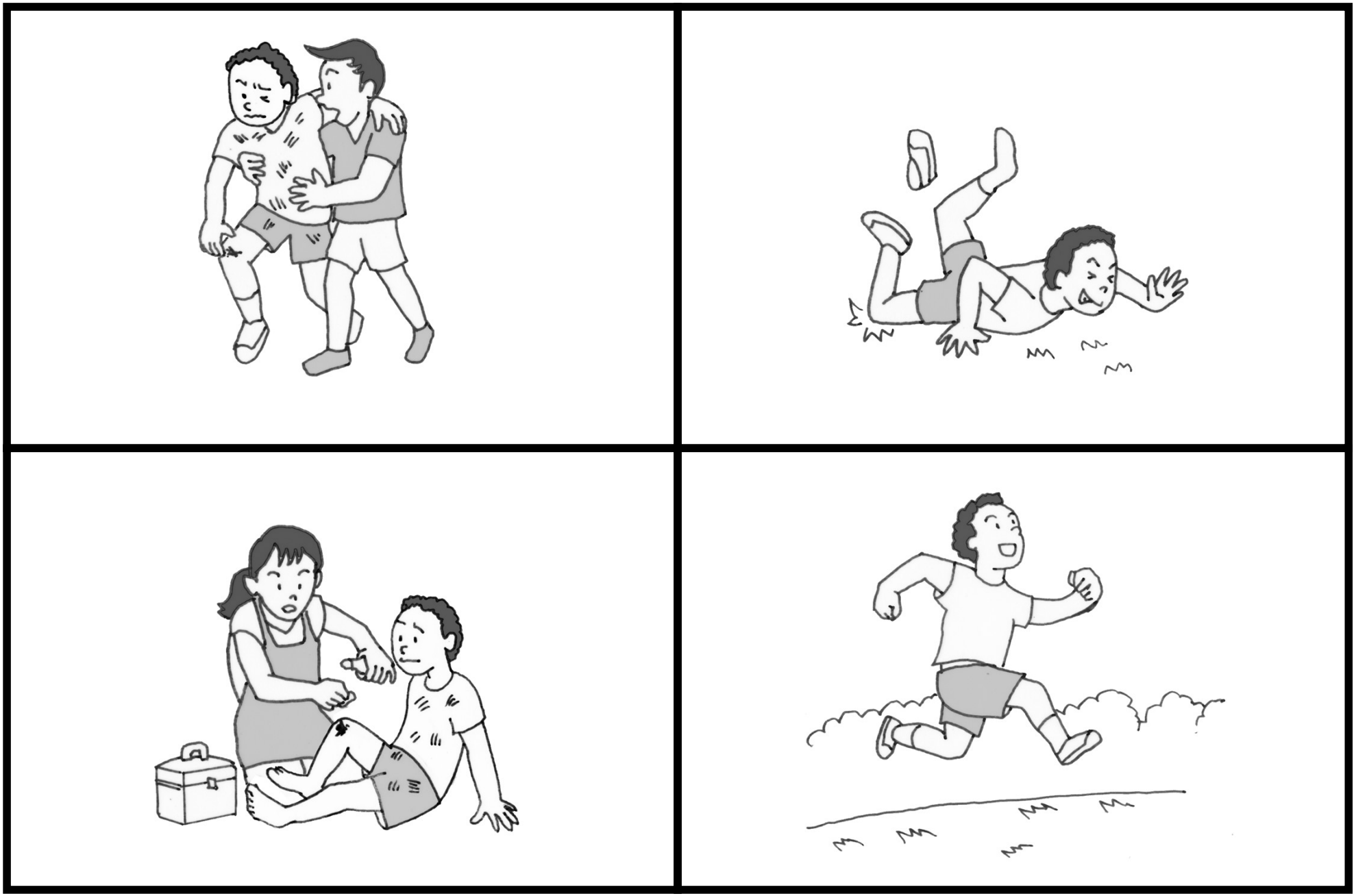

下の絵を時間が経った順番に並べ替えた時に、一番最後になるものに丸をつけましょう。

©慶楓会 / 株式会社CH kids　本紙の複製、電子化、紙媒体や電子媒体への掲載、他者への譲渡、その他の頒布行為ならびに会員外の方の使用を固く禁じます。

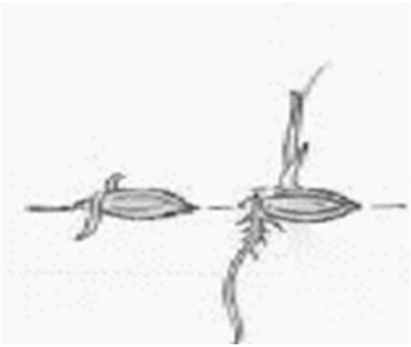

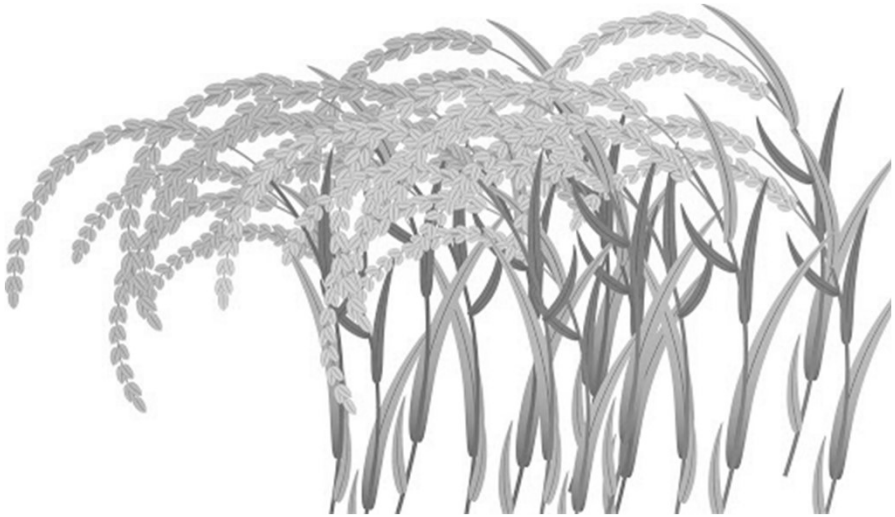

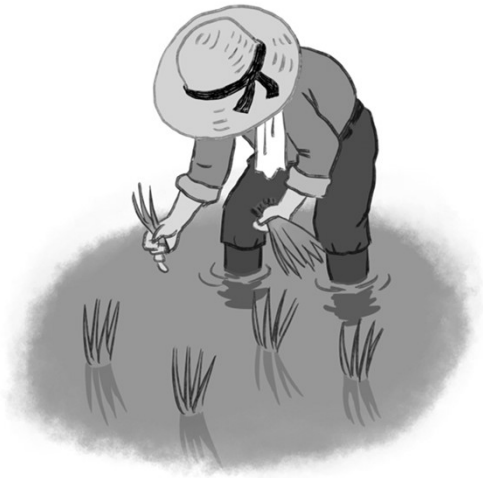

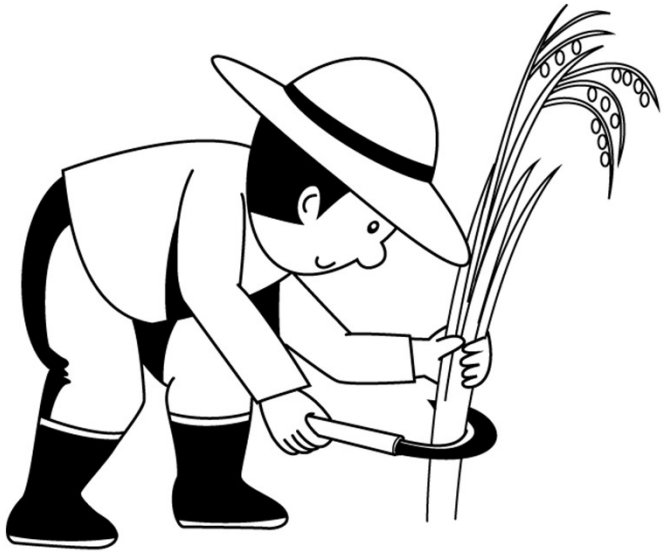

お米が育って刈り入れる絵です。お米が育つ順番に並べ替えた時に、最後になるものに丸をつけましょう。

©慶楓会 / 株式会社CH kids　本紙の複製、電子化、紙媒体や電子媒体への掲載、他者への譲渡、その他の頒布行為ならびに会員外の方の使用を固く禁じます。

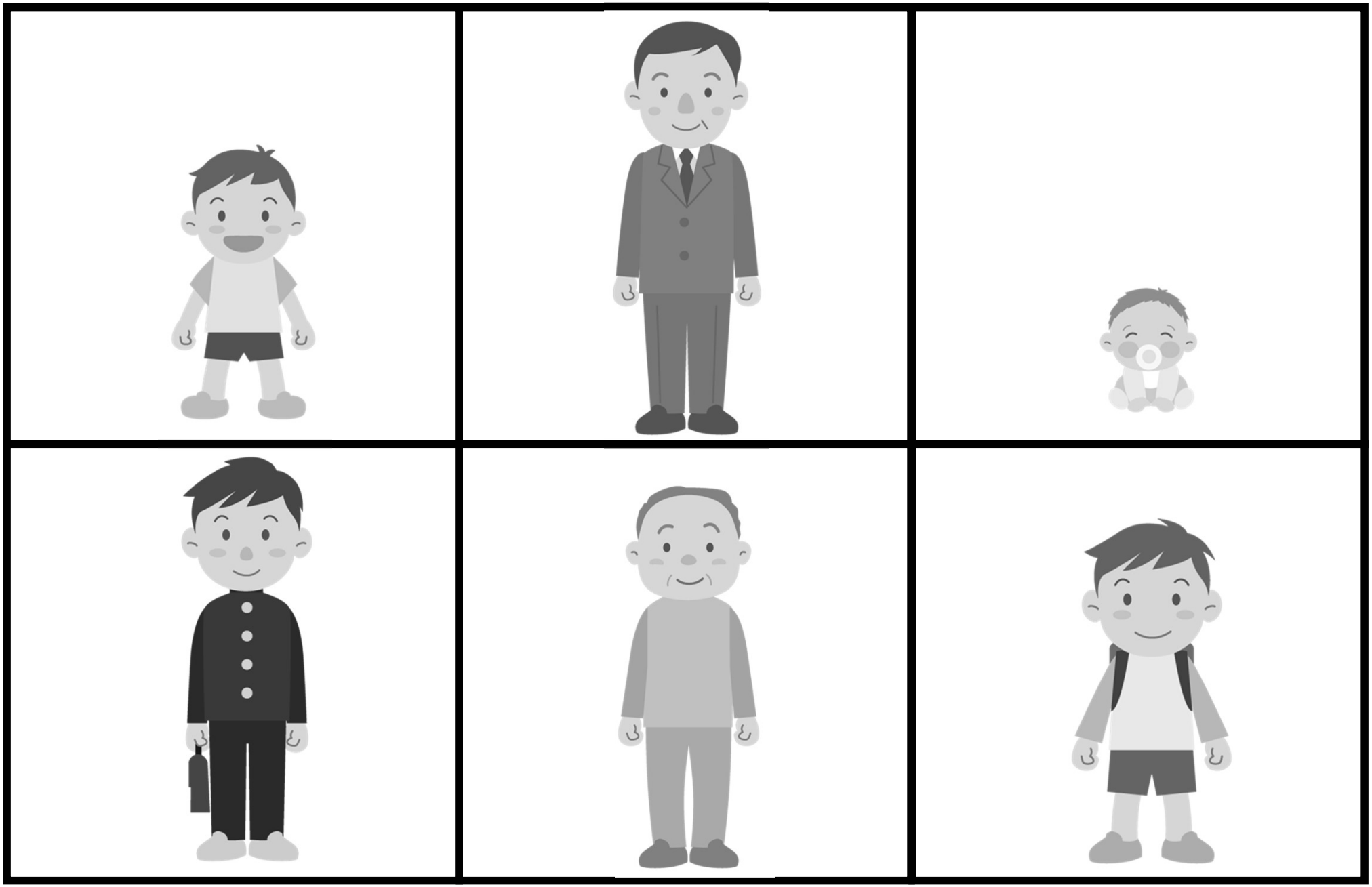

下の絵を時間が経った順番に並べ替えた時に、五番目になるものに丸をつけましょう。

©慶楓会 / 株式会社CH kids　本紙の複製、電子化、紙媒体や電子媒体への掲載、他者への譲渡、その他の頒布行為ならびに会員外の方の使用を固く禁じます。

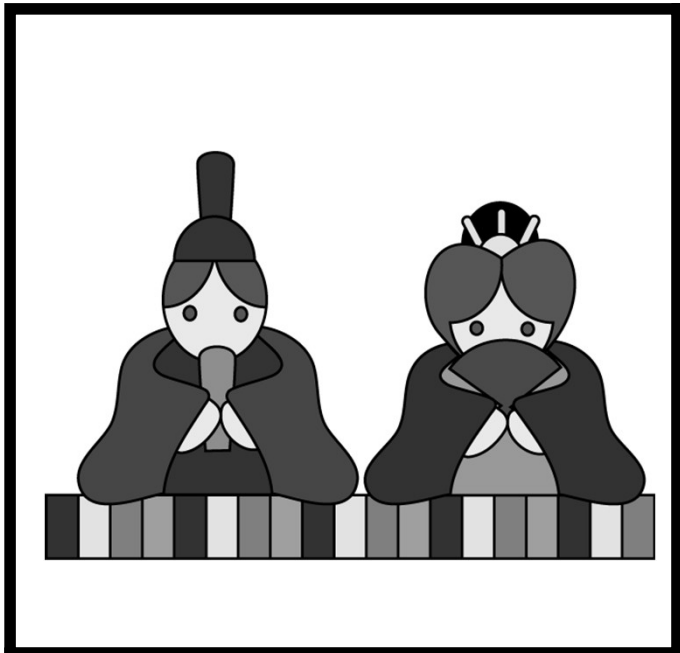

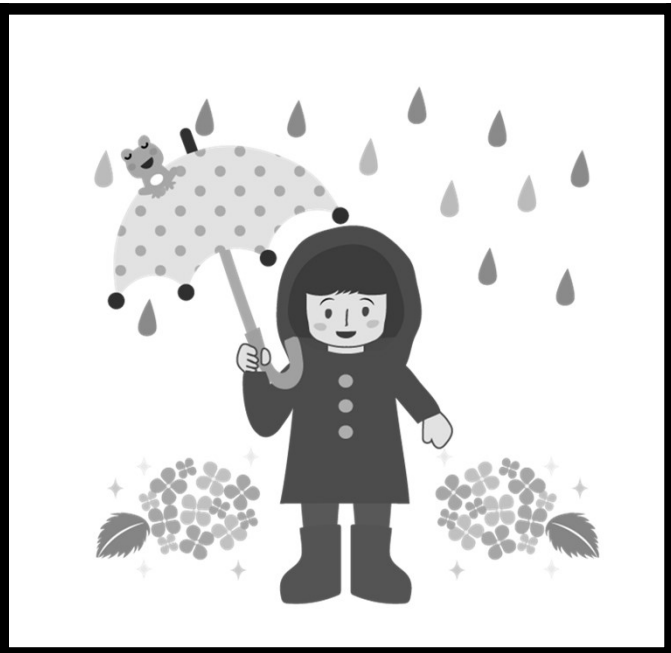

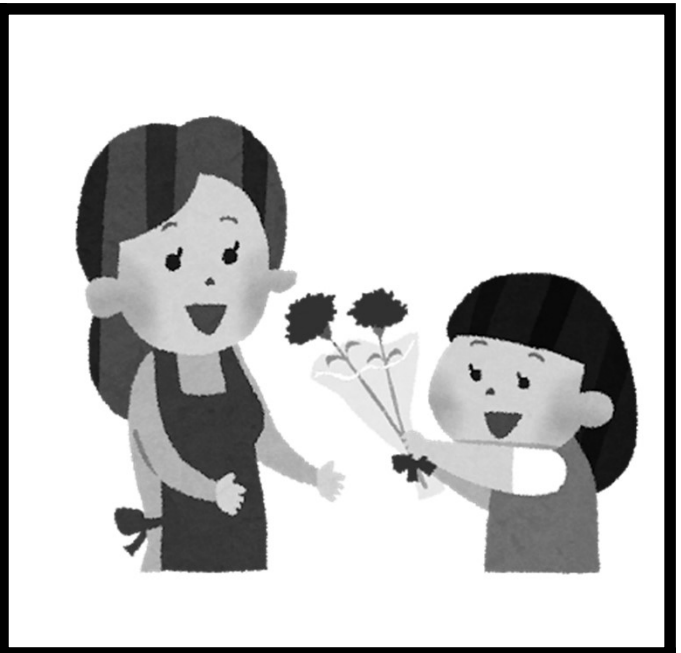

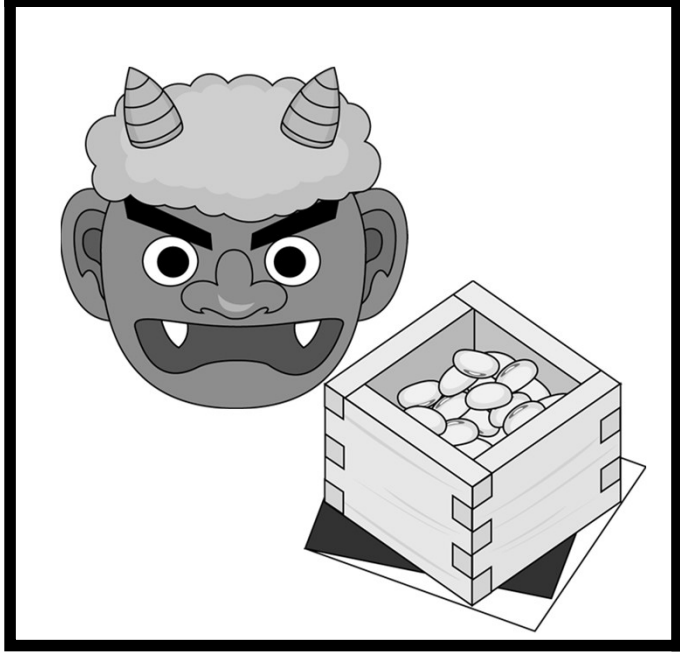

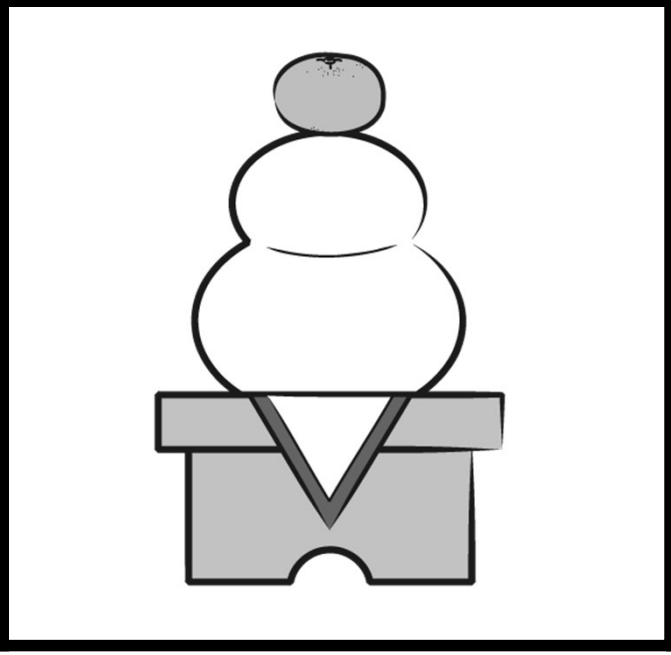

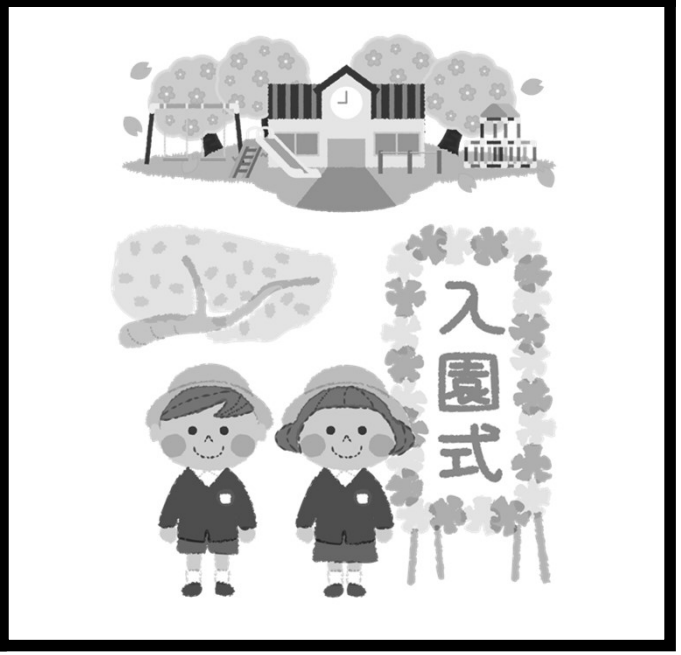

下の絵を、1年の初めから時間が経った順番に並べ替えた時に、五番目になるものに丸をつけましょう。

©慶楓会 / 株式会社CH kids　本紙の複製、電子化、紙媒体や電子媒体への掲載、他者への譲渡、その他の頒布行為ならびに会員外の方の使用を固く禁じます。

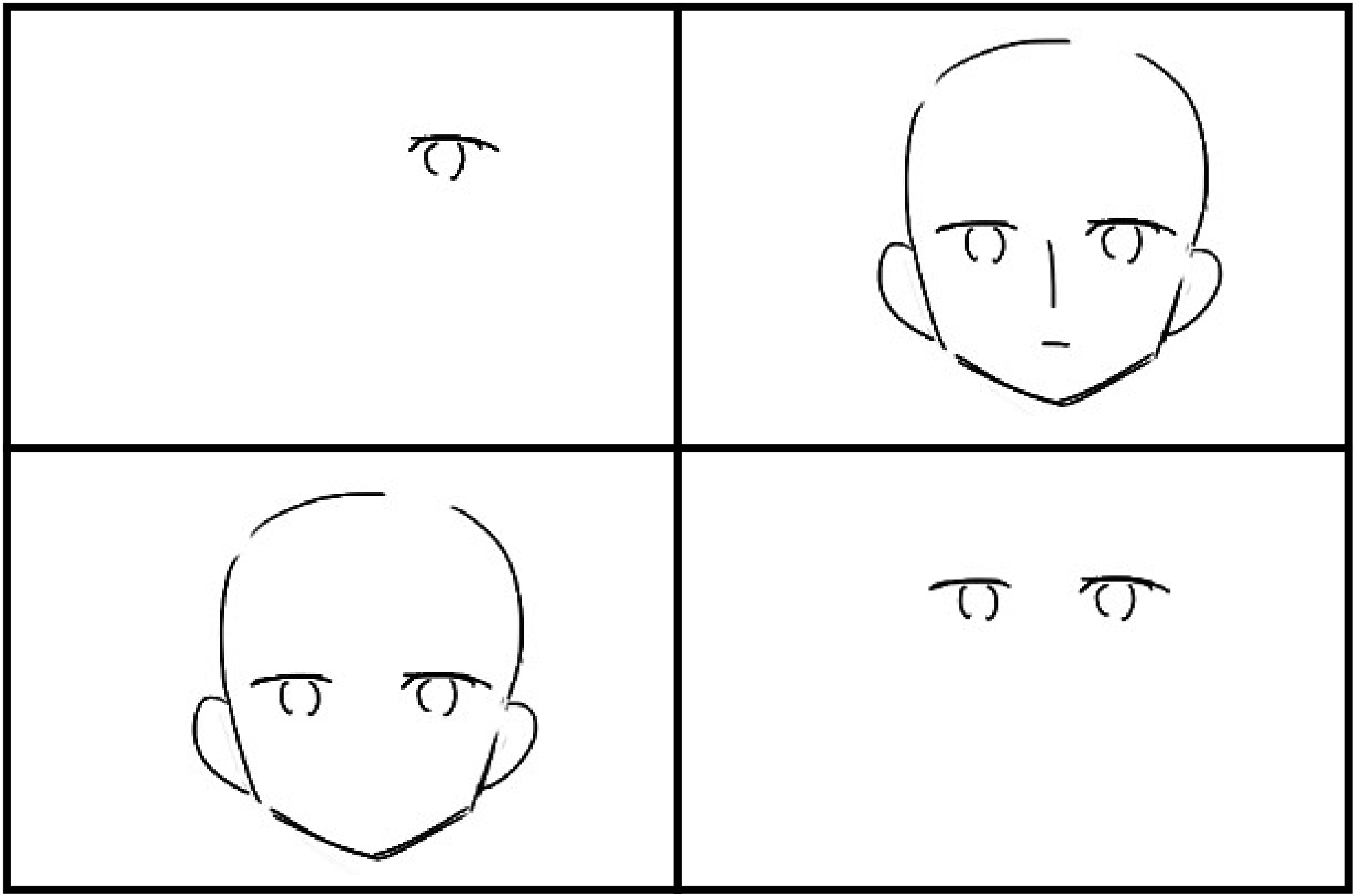

人の顔の絵を描いているところです。描き進めた順番に並べ替えた時に、三番目になるものに丸をつけましょう。

©慶楓会 / 株式会社CH kids　本紙の複製、電子化、紙媒体や電子媒体への掲載、他者への譲渡、その他の頒布行為ならびに会員外の方の使用を固く禁じます。

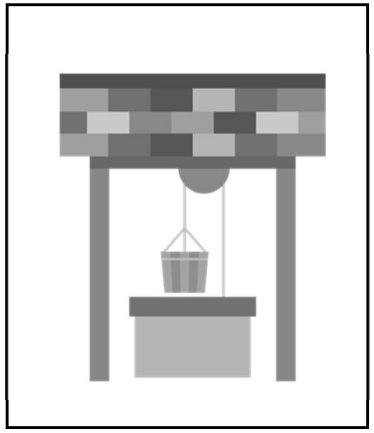

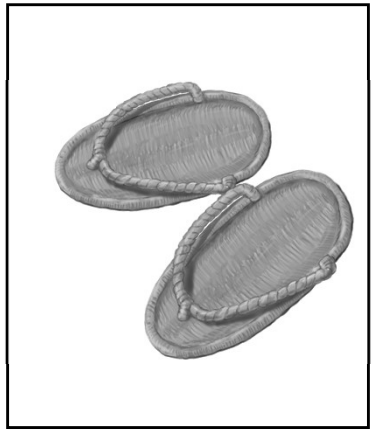

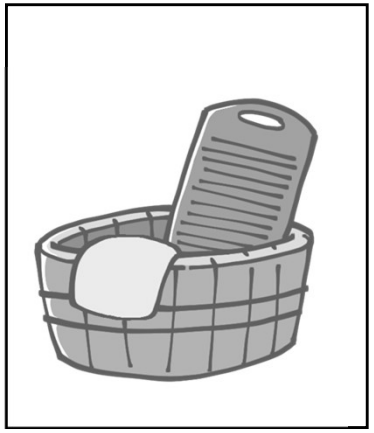

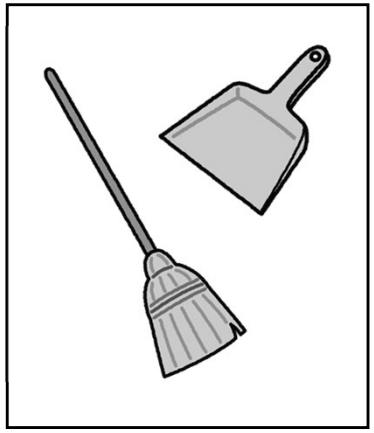

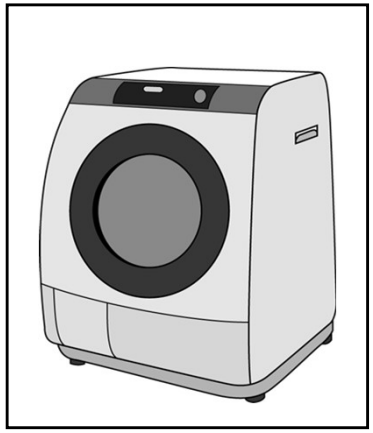

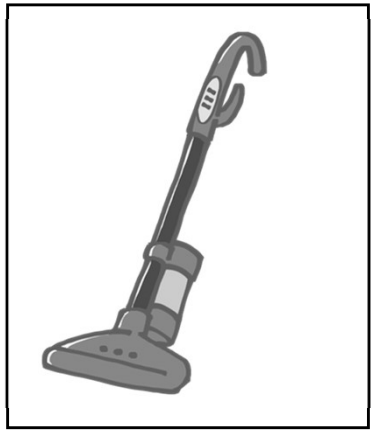

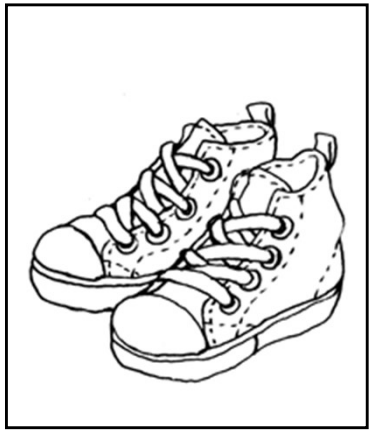

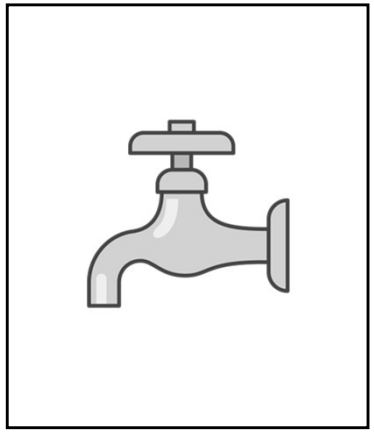

上に並んでいる昔の道具と、同じ働きをする今の道具を下から選んで線で繋ぎましょう。

©慶楓会 / 株式会社CH kids　本紙の複製、電子化、紙媒体や電子媒体への掲載、他者への譲渡、その他の頒布行為ならびに会員外の方の使用を固く禁じます。

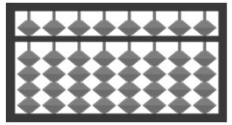

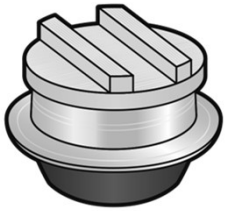

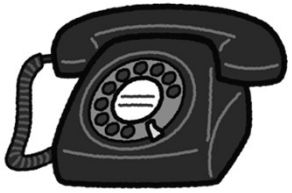

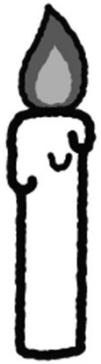

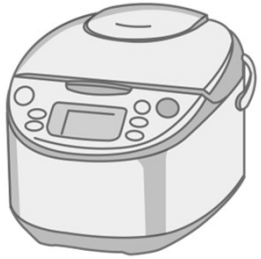

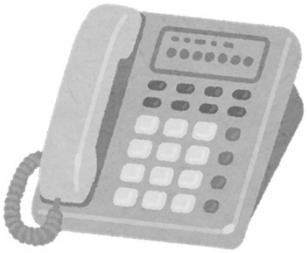

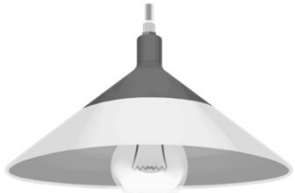

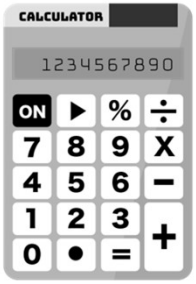

上に並んでいる昔の道具と、同じ働きをする今の道具を下から選んで線で繋ぎましょう。

©慶楓会 / 株式会社CH kids　本紙の複製、電子化、紙媒体や電子媒体への掲載、他者への譲渡、その他の頒布行為ならびに会員外の方の使用を固く禁じます。

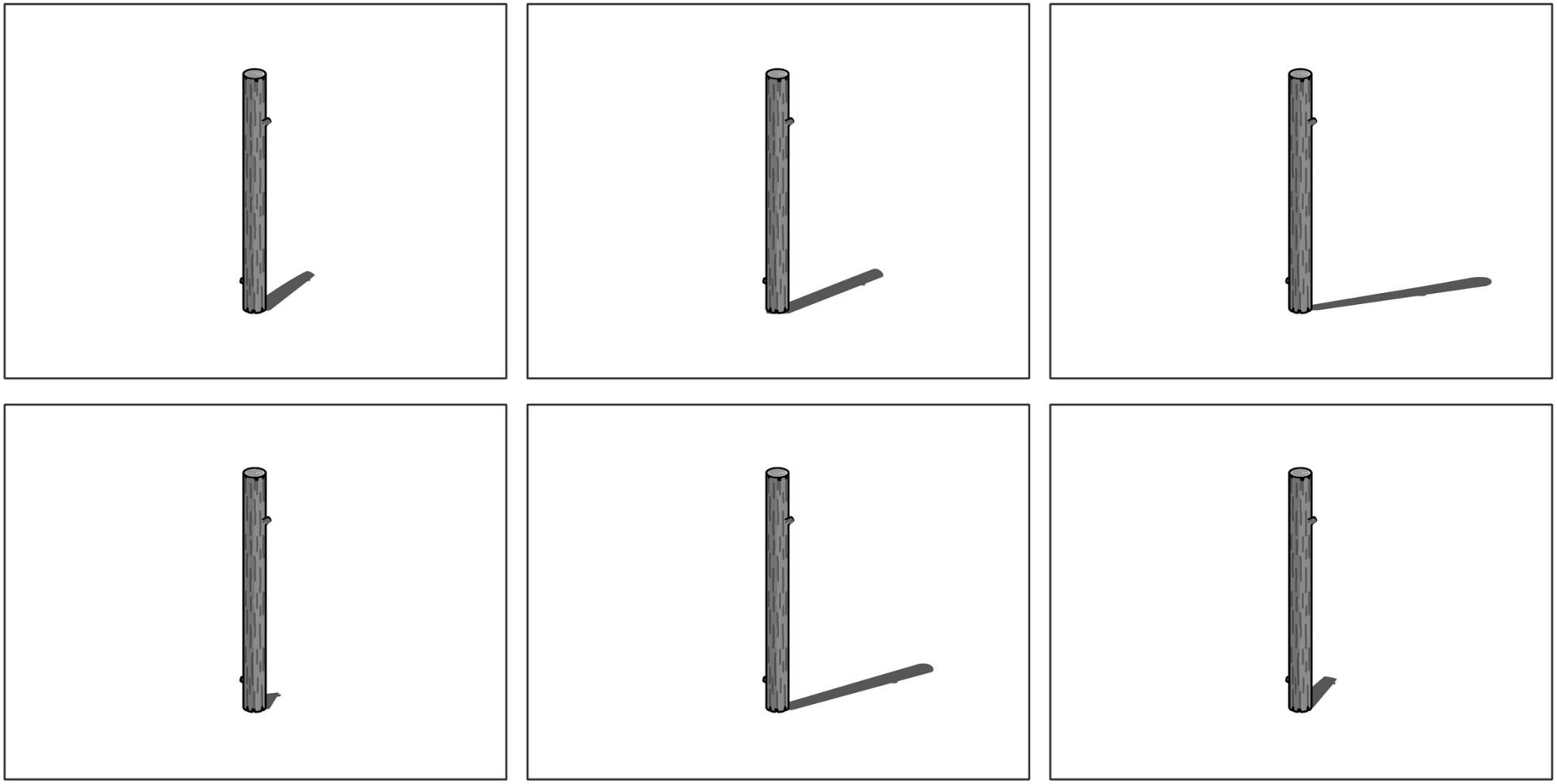

朝からお昼までの間に何度か、庭に建てている棒の影を見に行って写真に撮りました。一番朝早い時の写真に〇、一番お昼に近い時の写真に三角を描きましょう。

©慶楓会 / 株式会社CH kids　本紙の複製、電子化、紙媒体や電子媒体への掲載、他者への譲渡、その他の頒布行為ならびに会員外の方の使用を固く禁じます。

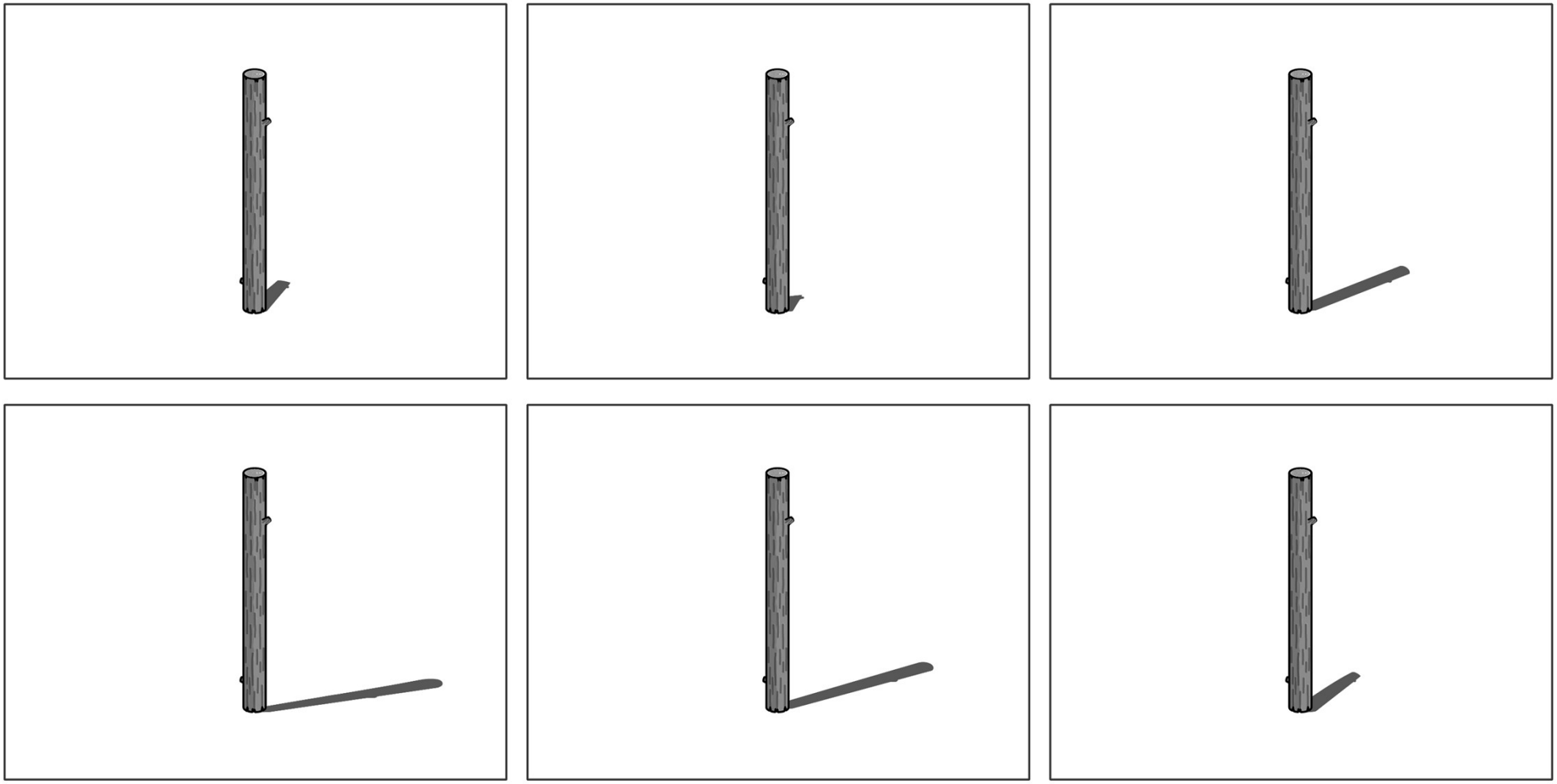

お昼から夕方までの間に何度か、庭に建てている棒の影を見に行って写真に撮りました。一番お昼に近い時の写真に〇、一番夕方遅い時の写真に三角を描きましょう。

©慶楓会 / 株式会社CH kids　本紙の複製、電子化、紙媒体や電子媒体への掲載、他者への譲渡、その他の頒布行為ならびに会員外の方の使用を固く禁じます。

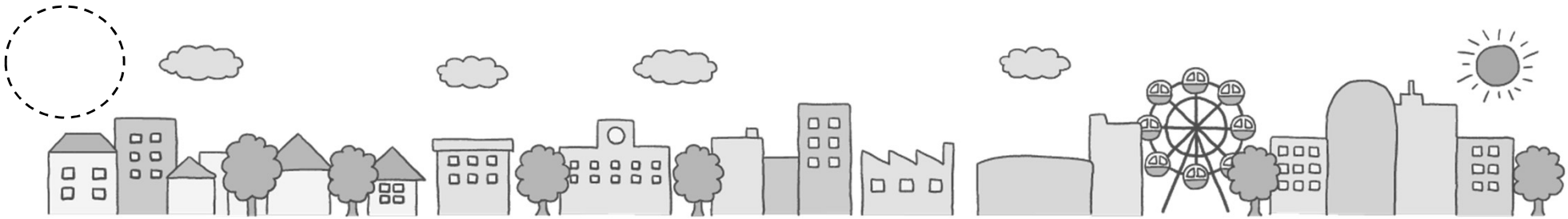

右下にある太陽は、夕方の時の太陽です。朝早くには、太陽はどこにありましたか。その場所にある丸をなぞりましょう。

©慶楓会 / 株式会社CH kids　本紙の複製、電子化、紙媒体や電子媒体への掲載、他者への譲渡、その他の頒布行為ならびに会員外の方の使用を固く禁じます。

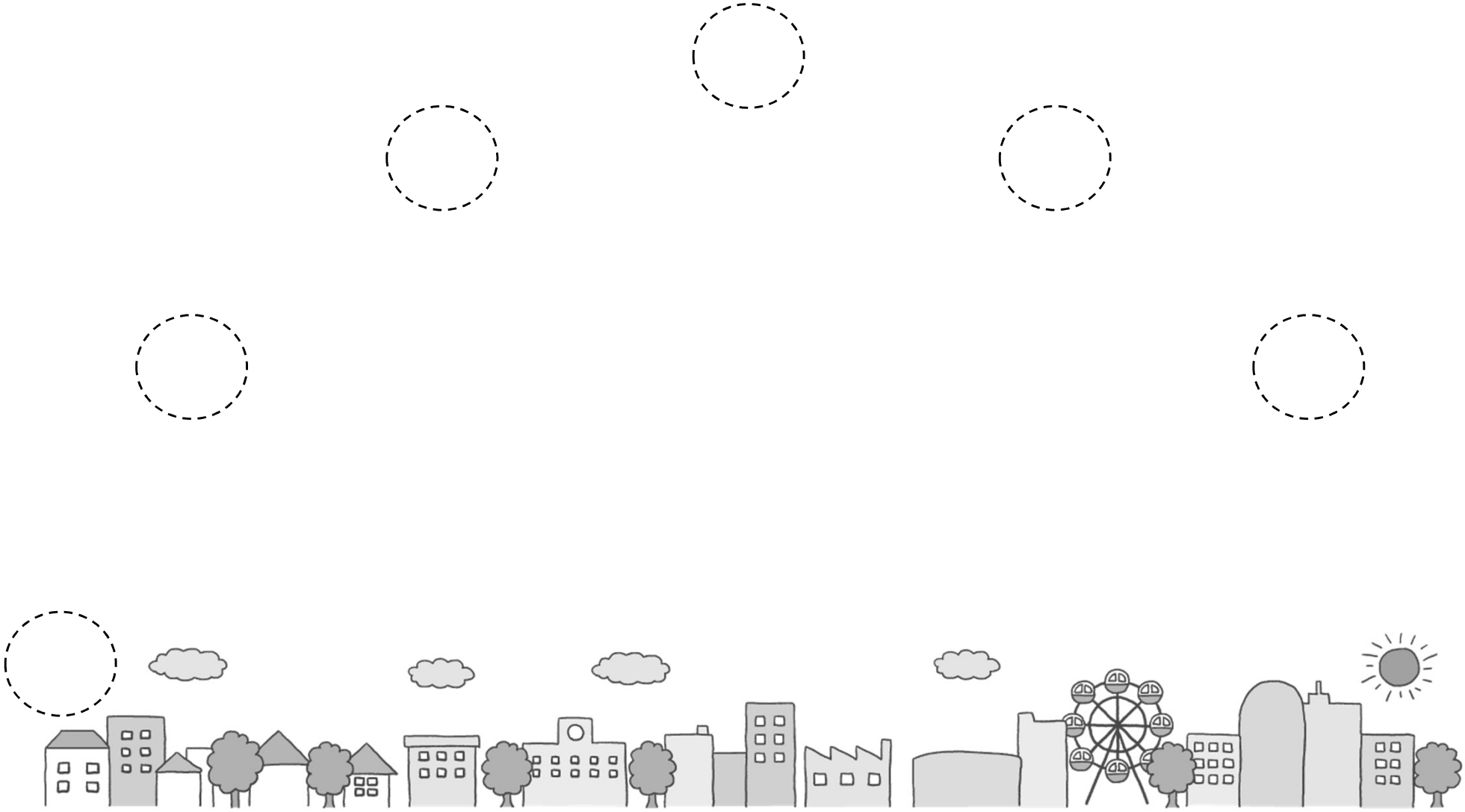

右下にある太陽は、夕方の時の太陽です。お昼ちょうどには、太陽はどこにありましたか。その場所にある丸をなぞりましょう。

©慶楓会 / 株式会社CH kids　本紙の複製、電子化、紙媒体や電子媒体への掲載、他者への譲渡、その他の頒布行為ならびに会員外の方の使用を固く禁じます。

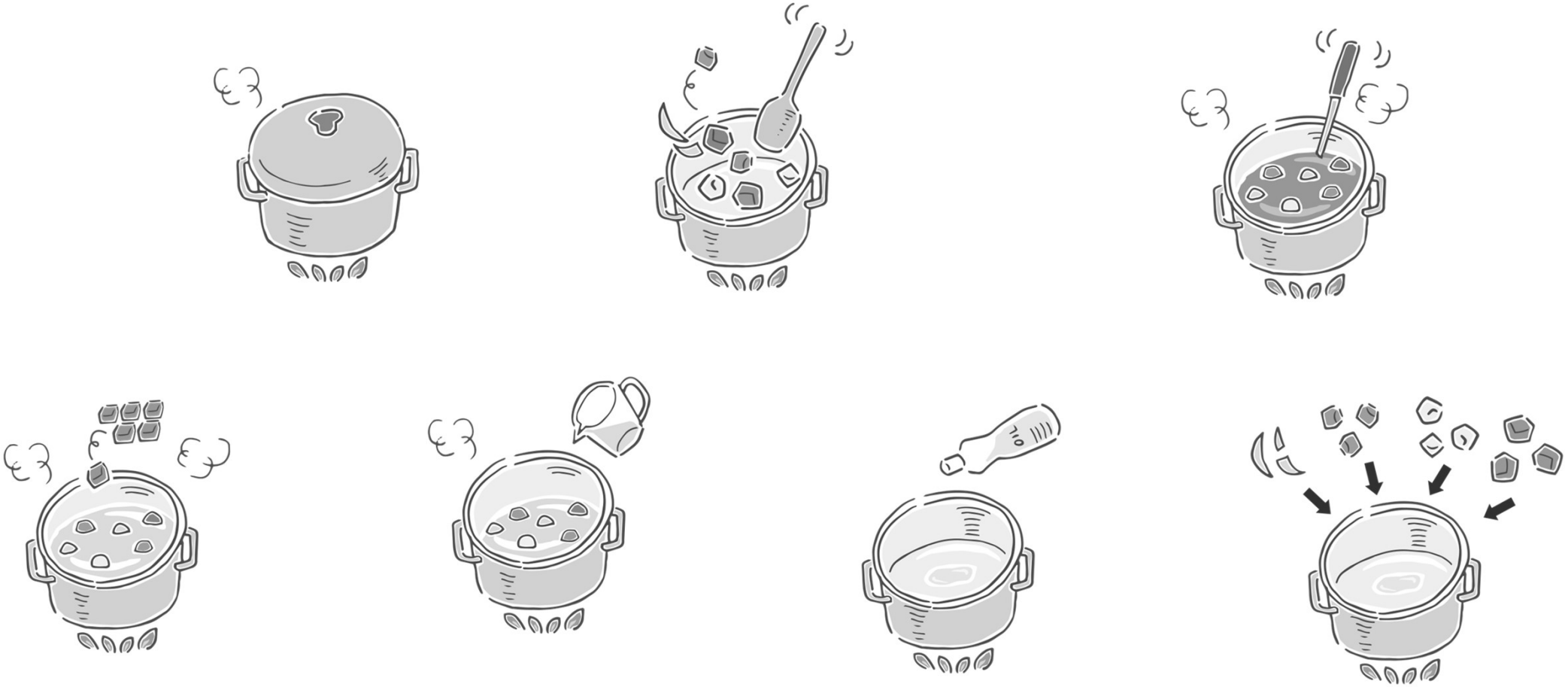

下の絵を、カレーを作る時の順番に並べ替えた時に、１番目になるものに丸、４番目になるものに三角をつけましょう。

©慶楓会 / 株式会社CH kids　本紙の複製、電子化、紙媒体や電子媒体への掲載、他者への譲渡、その他の頒布行為ならびに会員外の方の使用を固く禁じます。

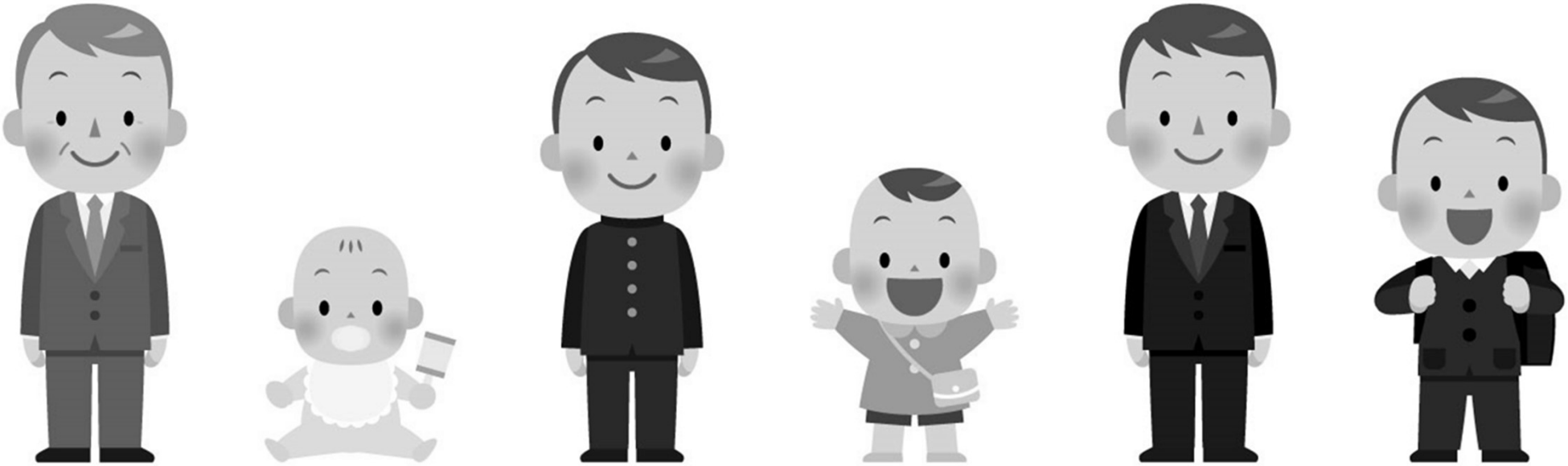

生まれてから、時間が経った順番に並び替えた時に、早い方から２番目の人に丸、５番目の人に三角をつけましょう。 丸：右から三、三角：右から二

©慶楓会 / 株式会社CH kids　本紙の複製、電子化、紙媒体や電子媒体への掲載、他者への譲渡、その他の頒布行為ならびに会員外の方の使用を固く禁じます。

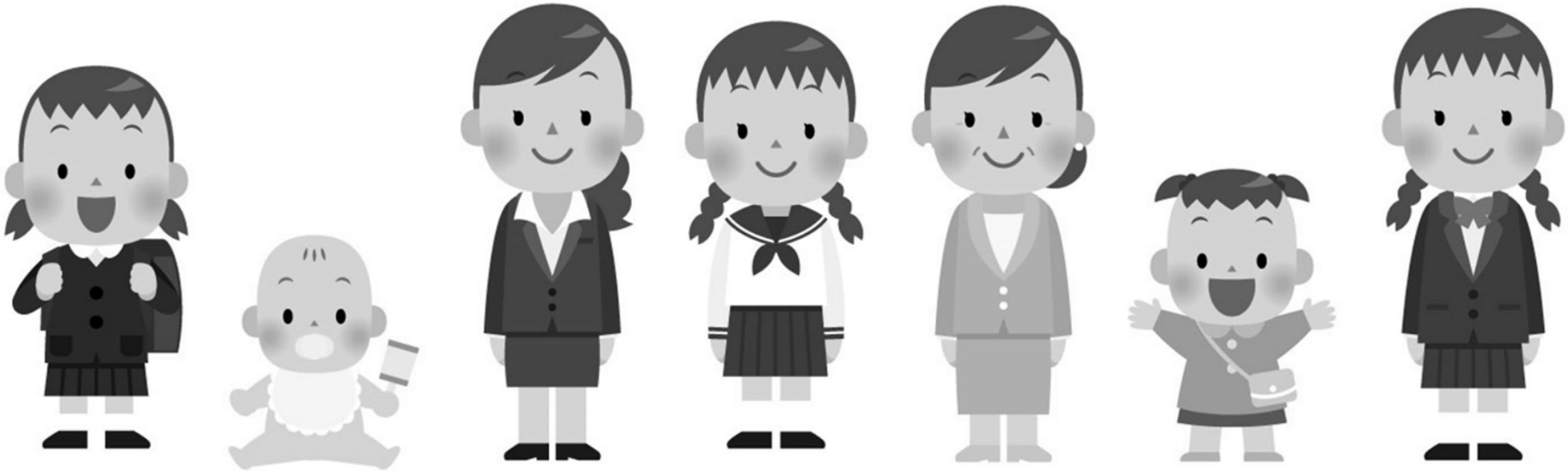

生まれてから、時間が経った順番に並び替えた時に、後の方から２番目の人に丸、６番目の人に三角をつけましょう。 丸：左から三、三角：右から二

©慶楓会 / 株式会社CH kids　本紙の複製、電子化、紙媒体や電子媒体への掲載、他者への譲渡、その他の頒布行為ならびに会員外の方の使用を固く禁じます。

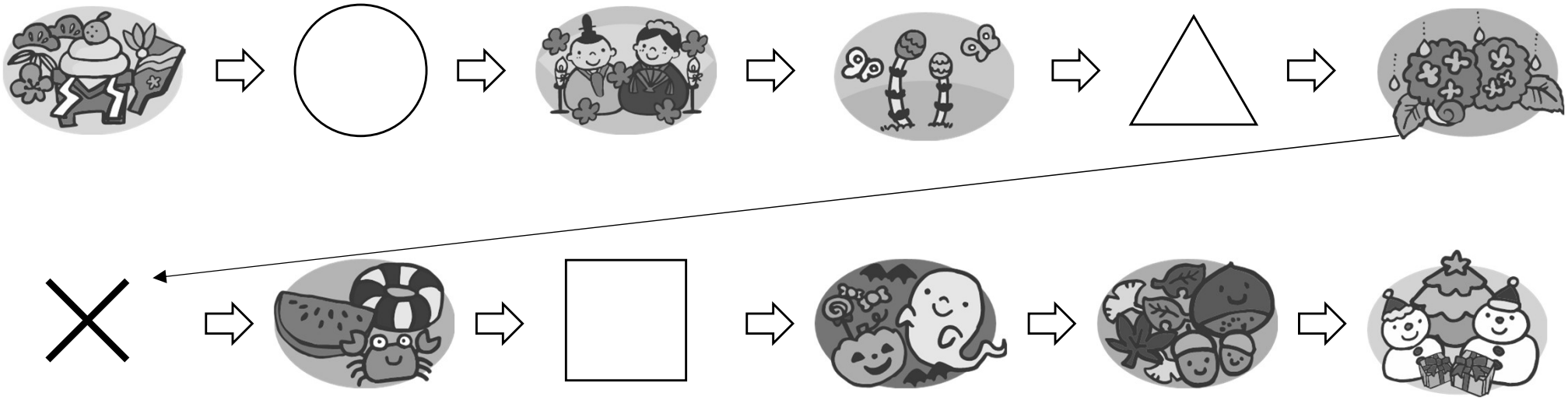

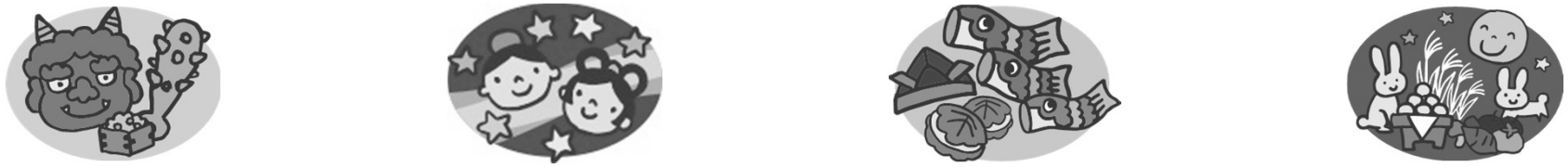

1月から順番に絵が並んでいます。空いているところにあてはまる絵を、下のお部屋の中から選んで、空いているところにある印をつけましょう。丸：左から丸・×・三角・四角

©慶楓会 / 株式会社CH kids　本紙の複製、電子化、紙媒体や電子媒体への掲載、他者への譲渡、その他の頒布行為ならびに会員外の方の使用を固く禁じます。

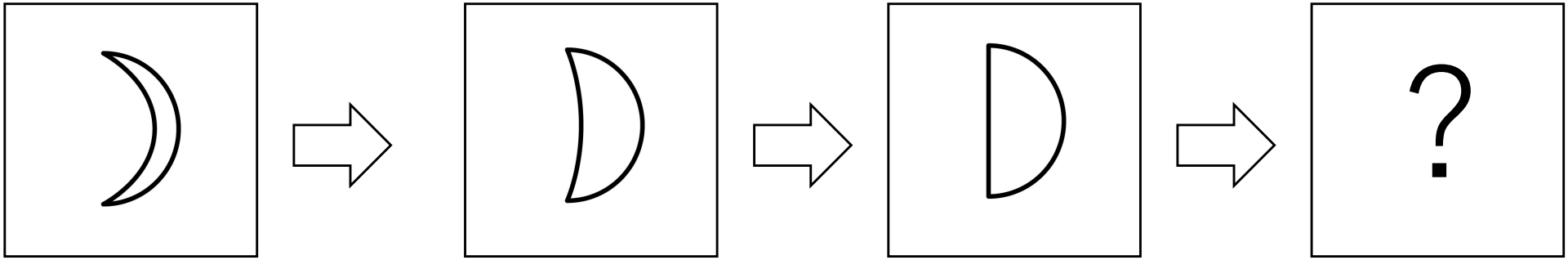

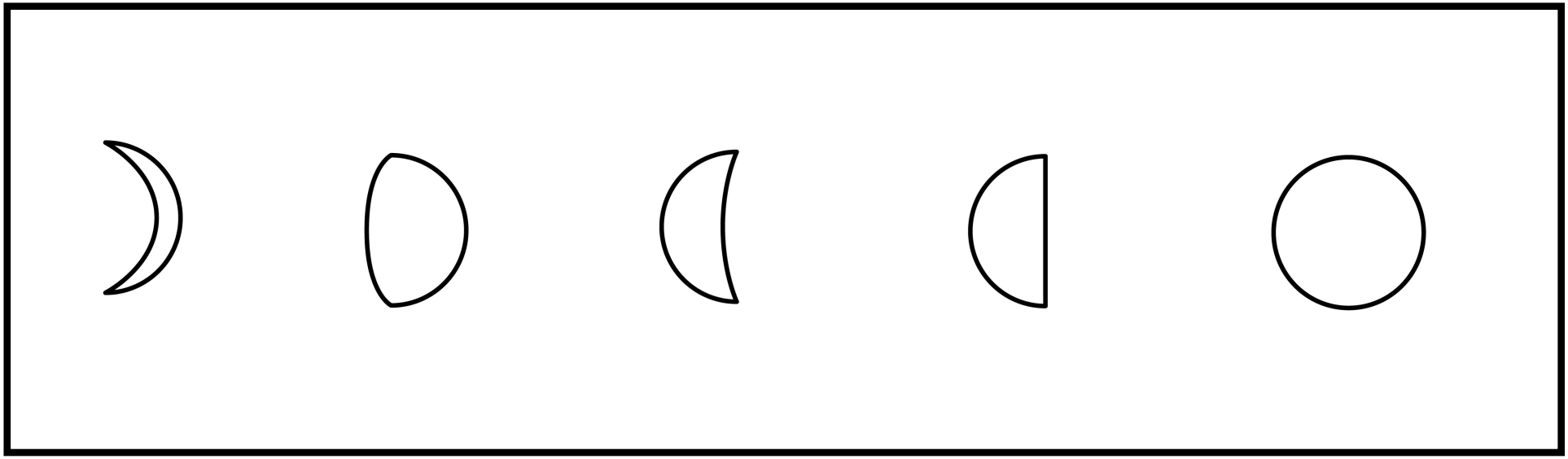

3日おきに、月を見ていたら、矢印のように少しずつ見え方が変わっていくことに気がつきました。
？のところでは、どのように見えるか、下の太い線のお部屋から選んで丸をつけましょう。Ⅱ

©慶楓会 / 株式会社CH kids　本紙の複製、電子化、紙媒体や電子媒体への掲載、他者への譲渡、その他の頒布行為ならびに会員外の方の使用を固く禁じます。

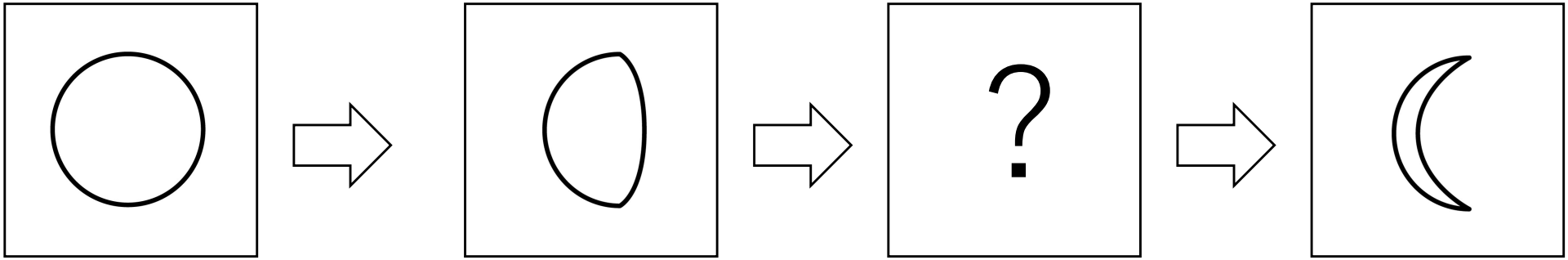

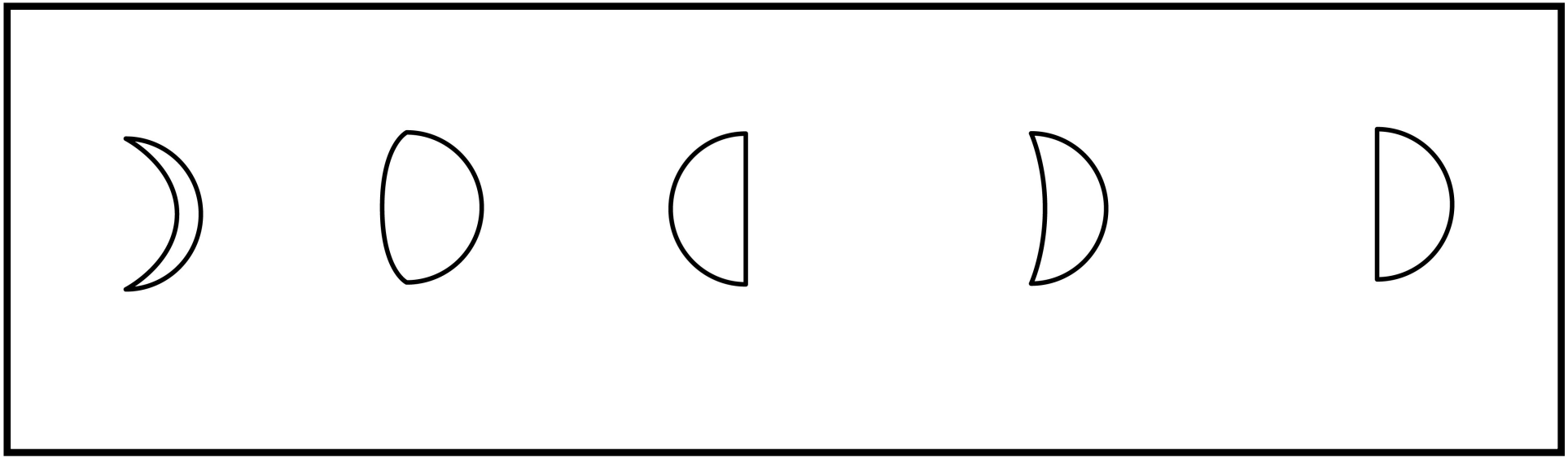

3日おきに、月を見ていたら、矢印のように少しずつ見え方が変わっていくことに気がつきました。
？のところでは、どのように見えるか、下の太い線のお部屋から選んで丸をつけましょう。Ⅲ

©慶楓会 / 株式会社CH kids　本紙の複製、電子化、紙媒体や電子媒体への掲載、他者への譲渡、その他の頒布行為ならびに会員外の方の使用を固く禁じます。

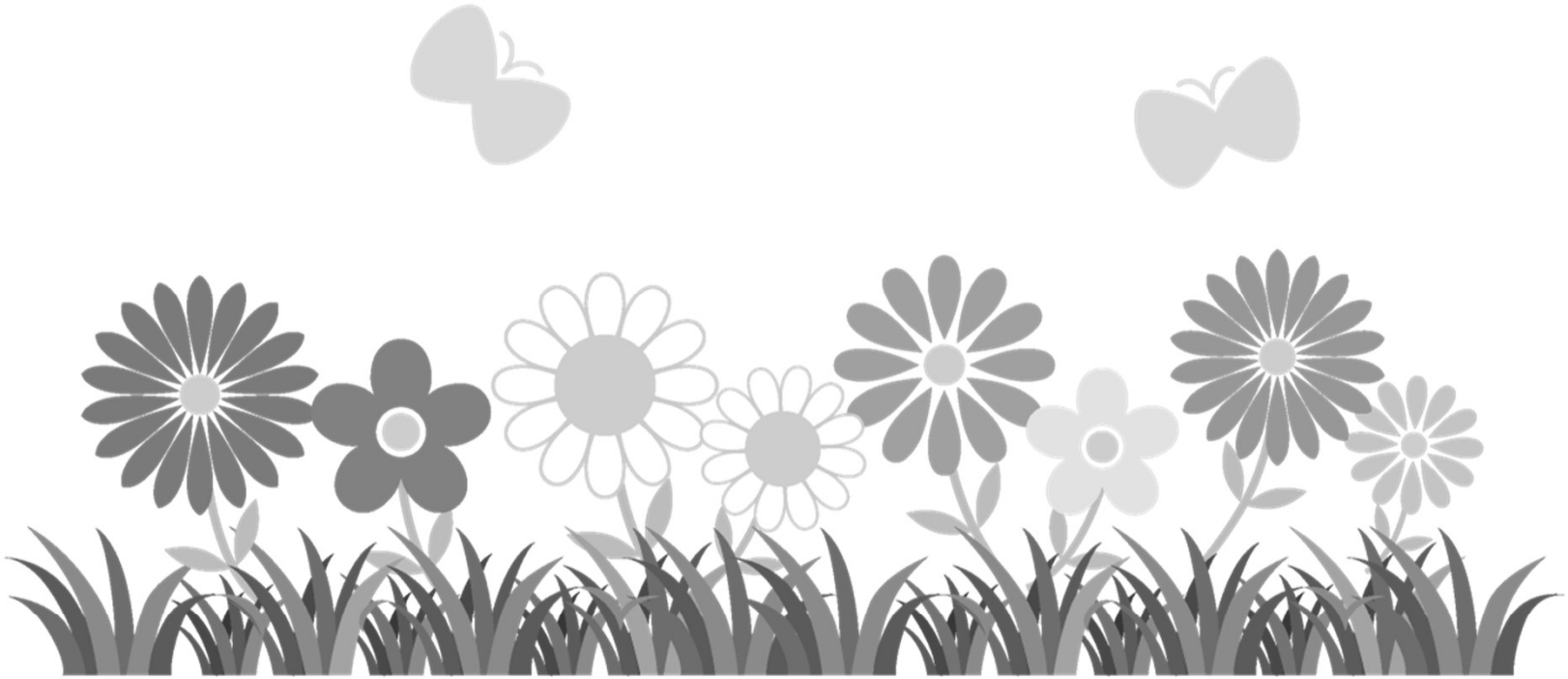

1日経つと、前の日よりも1本、お花が増えていく、不思議な野原があります。1日目に見た時、お花の数は3本でした。下の野原は、1日目に見た時から何日後の野原でしょうか。その数だけ、下のお部屋に丸を描きましょう。V

©慶楓会 / 株式会社CH kids　本紙の複製、電子化、紙媒体や電子媒体への掲載、他者への譲渡、その他の頒布行為ならびに会員外の方の使用を固く禁じます。

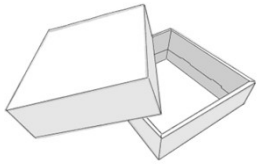

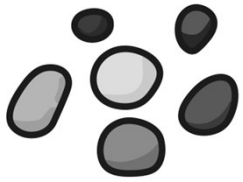

今日から1日に一つずつ石を拾って帰り、５個たまったら箱にしまうことにします。１週間経って石を拾って帰ったら、石が５個入っている箱はいくつで、まだ箱に入れていない石は何個になりますか？　それぞれ、その数だけ、箱と石のお部屋に丸を描きましょう。Ⅰ,Ⅱ

©慶楓会 / 株式会社CH kids　本紙の複製、電子化、紙媒体や電子媒体への掲載、他者への譲渡、その他の頒布行為ならびに会員外の方の使用を固く禁じます。

今日から1日に2枚ずつお絵描きをして、お絵描きした紙が10枚になったら箱にしまうことにします。１週間経って絵を描き終わった時には、10枚入りの箱はいくつで、まだ箱に入れていない絵を描いた紙は何枚になりますか？　それぞれ、その数だけ、箱と紙のお部屋に丸を描きましょう。Ⅰ, Ⅳ

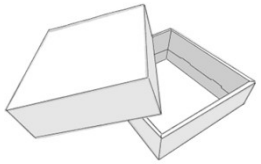	

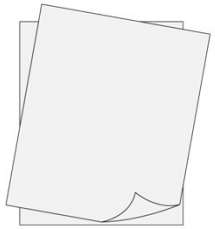	

©慶楓会 / 株式会社CH kids　本紙の複製、電子化、紙媒体や電子媒体への掲載、他者への譲渡、その他の頒布行為ならびに会員外の方の使用を固く禁じます。

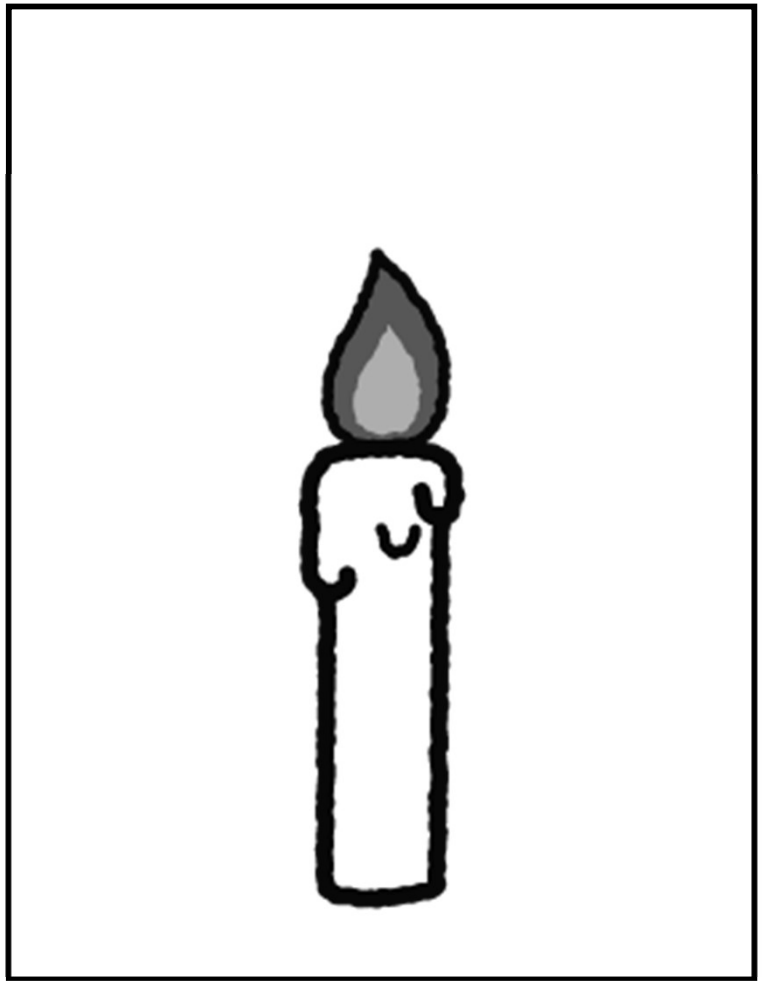

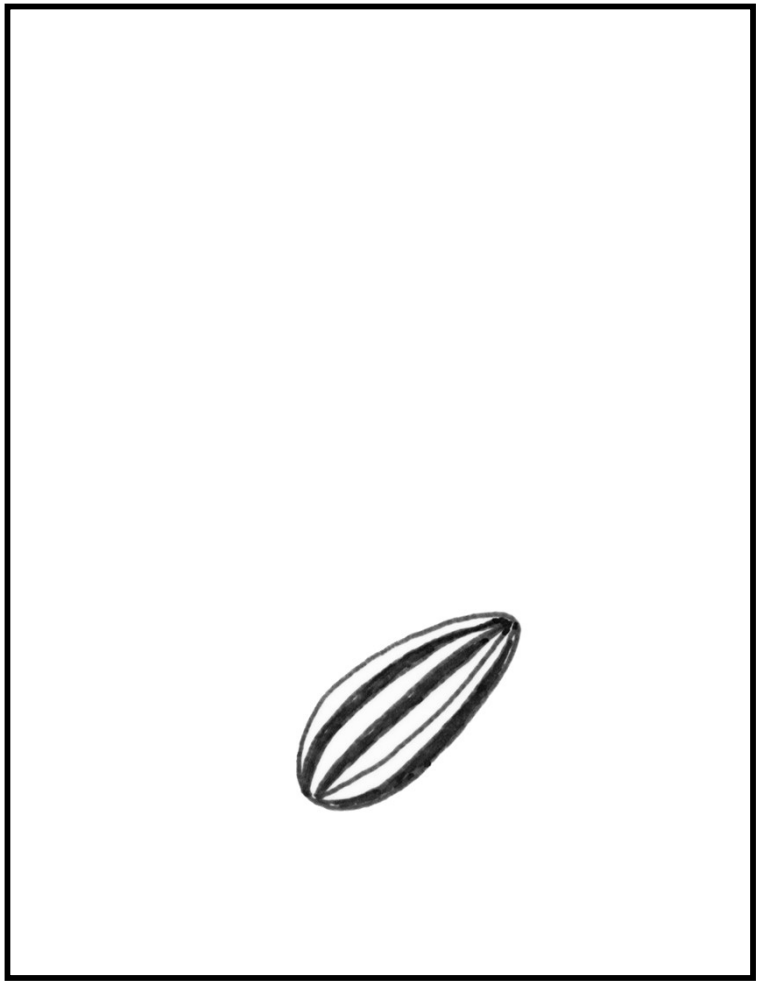

下の絵のものは、時間が経つとどのように変わっていくか、お話をしてください。

©慶楓会 / 株式会社CH kids　本紙の複製、電子化、紙媒体や電子媒体への掲載、他者への譲渡、その他の頒布行為ならびに会員外の方の使用を固く禁じます。

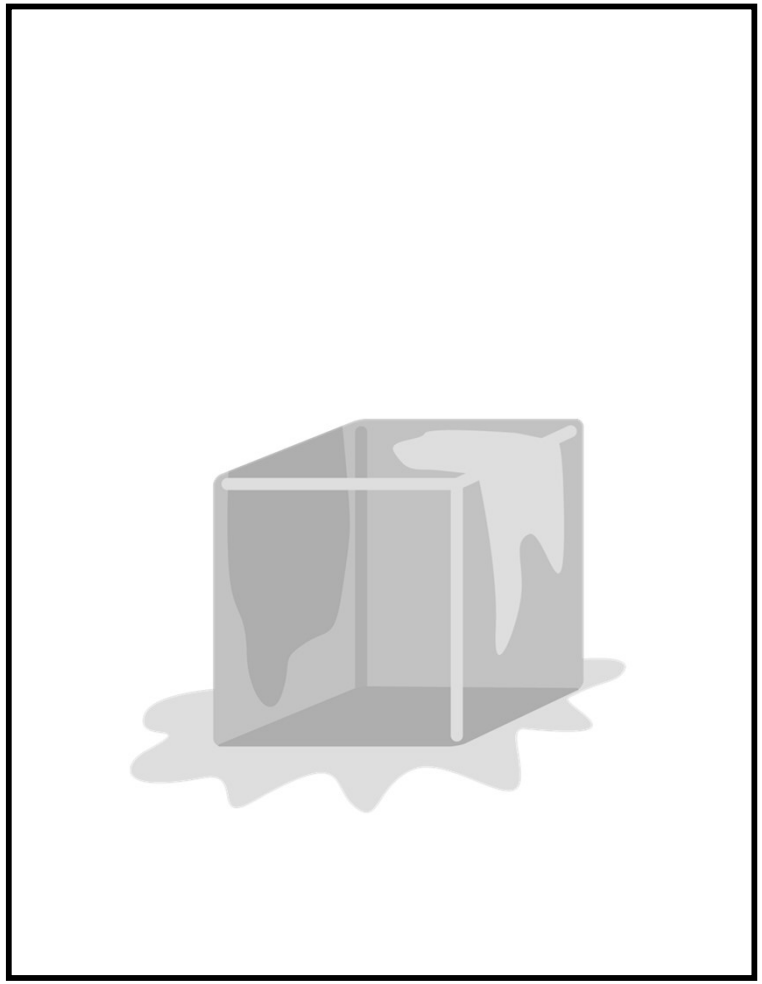

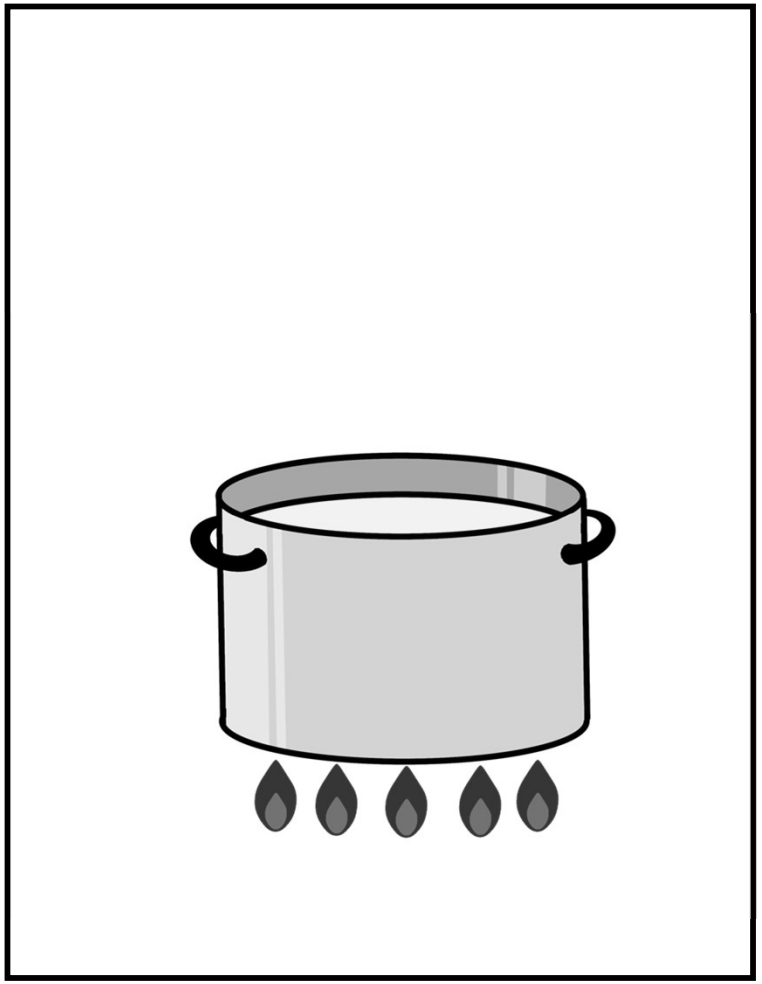

下の絵のものは、時間が経つとどのように変わっていくか、お話をしてください。

©慶楓会 / 株式会社CH kids　本紙の複製、電子化、紙媒体や電子媒体への掲載、他者への譲渡、その他の頒布行為ならびに会員外の方の使用を固く禁じます。

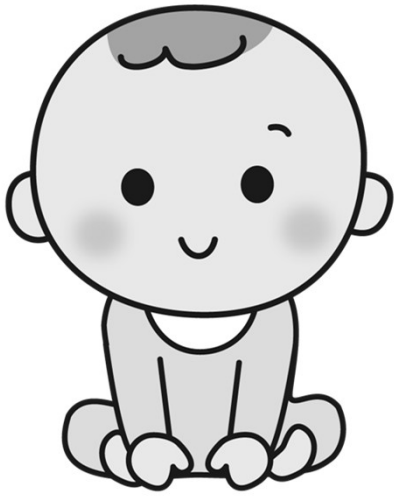

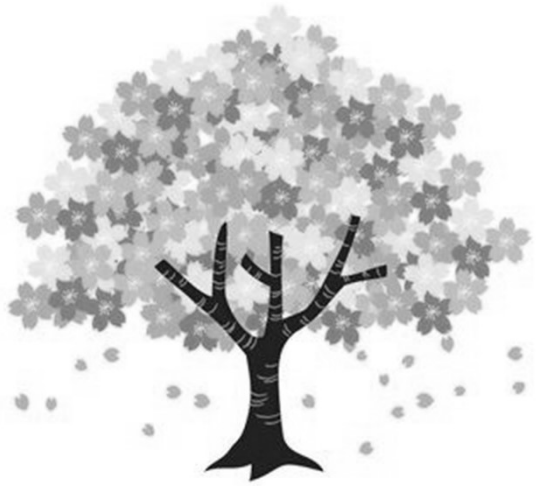

下の絵のものは、時間が経つとどのように変わっていくか、お話をしてください。

©慶楓会 / 株式会社CH kids　本紙の複製、電子化、紙媒体や電子媒体への掲載、他者への譲渡、その他の頒布行為ならびに会員外の方の使用を固く禁じます。

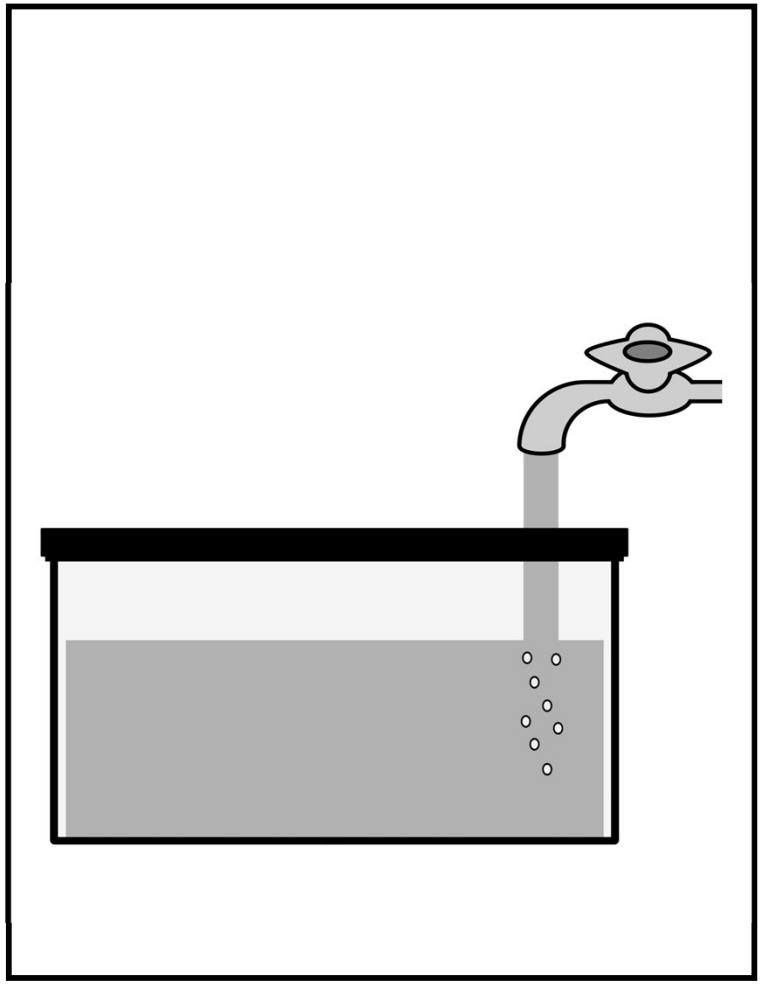

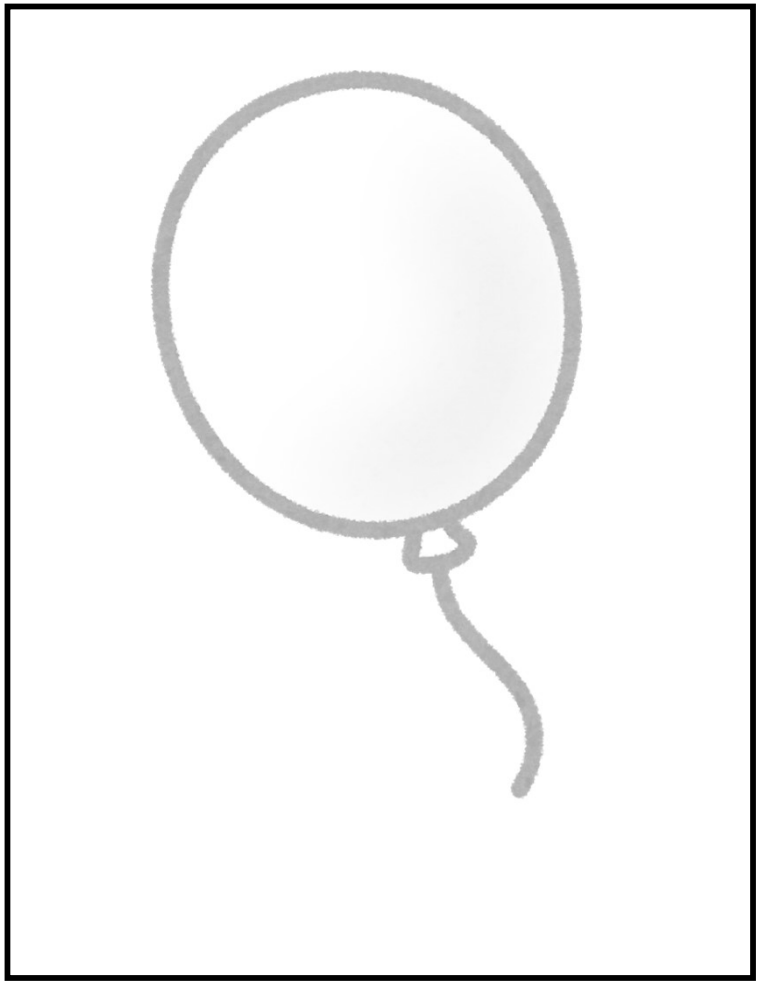

下の絵のものは、時間が経つとどのように変わっていくか、お話をしてください。

©慶楓会 / 株式会社CH kids　本紙の複製、電子化、紙媒体や電子媒体への掲載、他者への譲渡、その他の頒布行為ならびに会員外の方の使用を固く禁じます。

解答

８５　時の系列

 ©慶楓会 / 株式会社CH kids　本紙の複製、電子化、紙媒体や電子媒体への掲載、他者への譲渡、その他の頒布行為ならびに会員外の方の使用を固く禁じます。

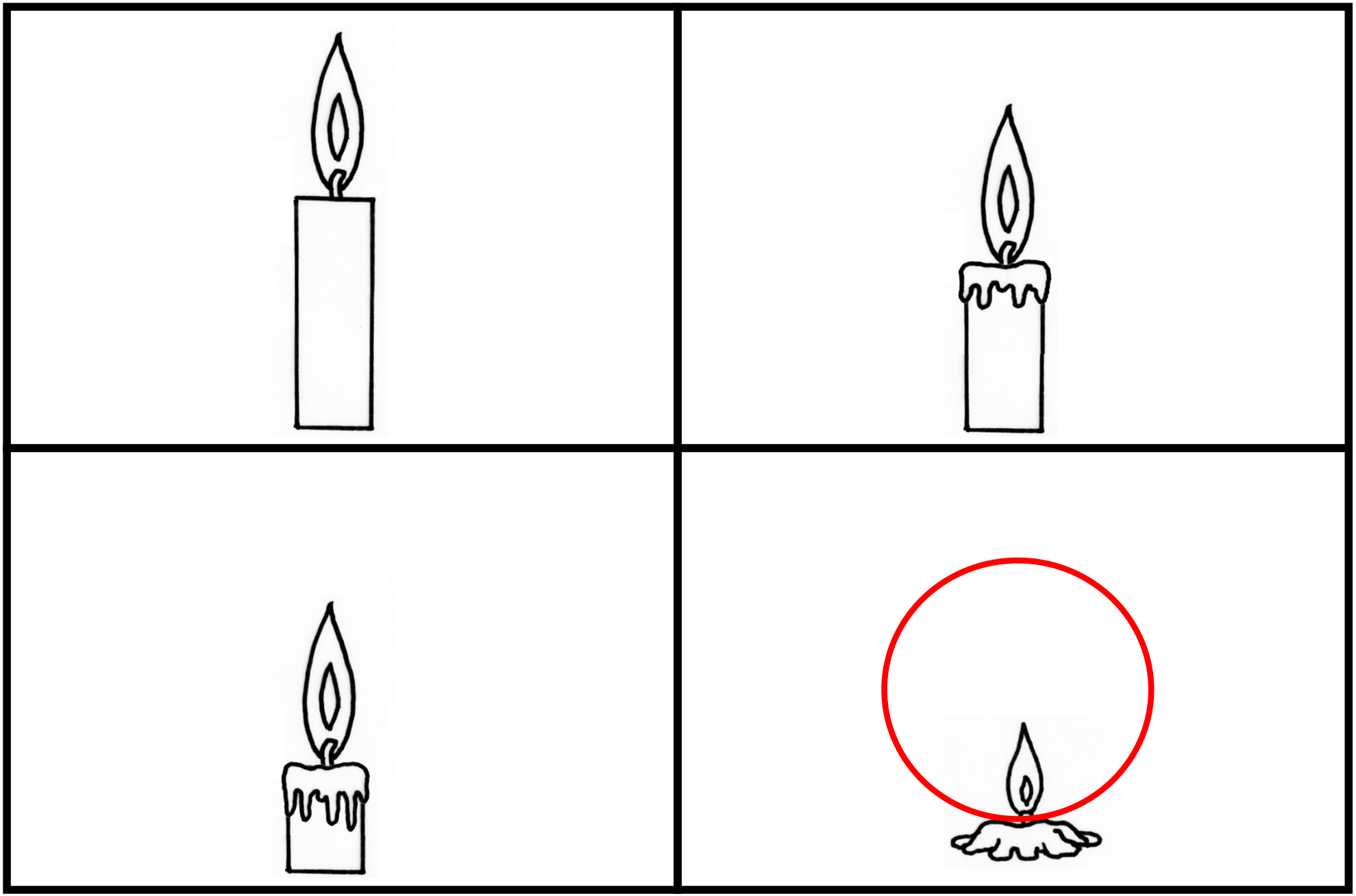

下の絵を時間が経った順番に並べ替えた時に、一番最後になるものに丸をつけましょう。

©慶楓会 / 株式会社CH kids　本紙の複製、電子化、紙媒体や電子媒体への掲載、他者への譲渡、その他の頒布行為ならびに会員外の方の使用を固く禁じます。

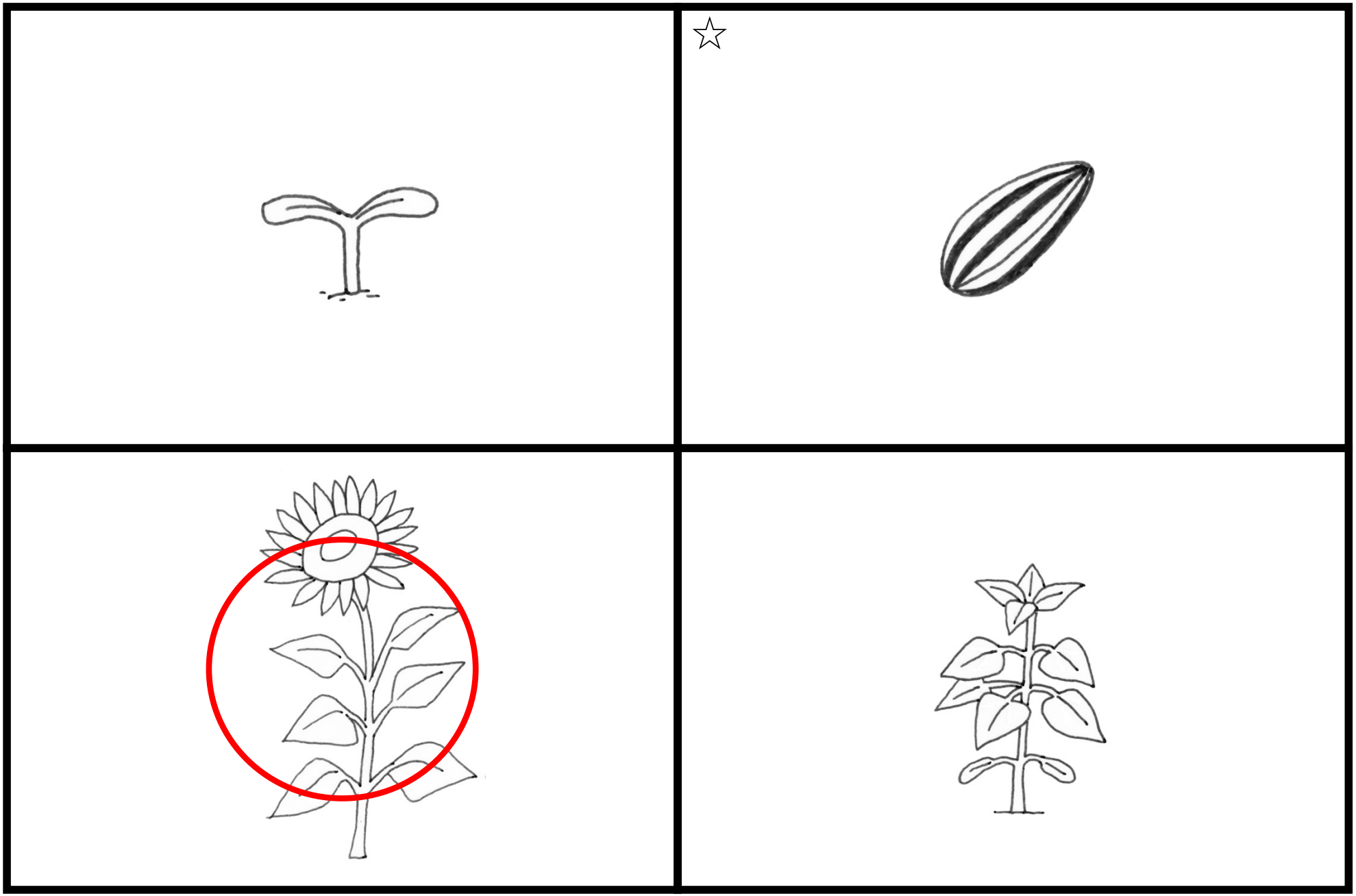

下の絵を時間が経った順番に並べ替えた時に、（☆から始めると）一番最後になるものに丸をつけましょう。

©慶楓会 / 株式会社CH kids　本紙の複製、電子化、紙媒体や電子媒体への掲載、他者への譲渡、その他の頒布行為ならびに会員外の方の使用を固く禁じます。

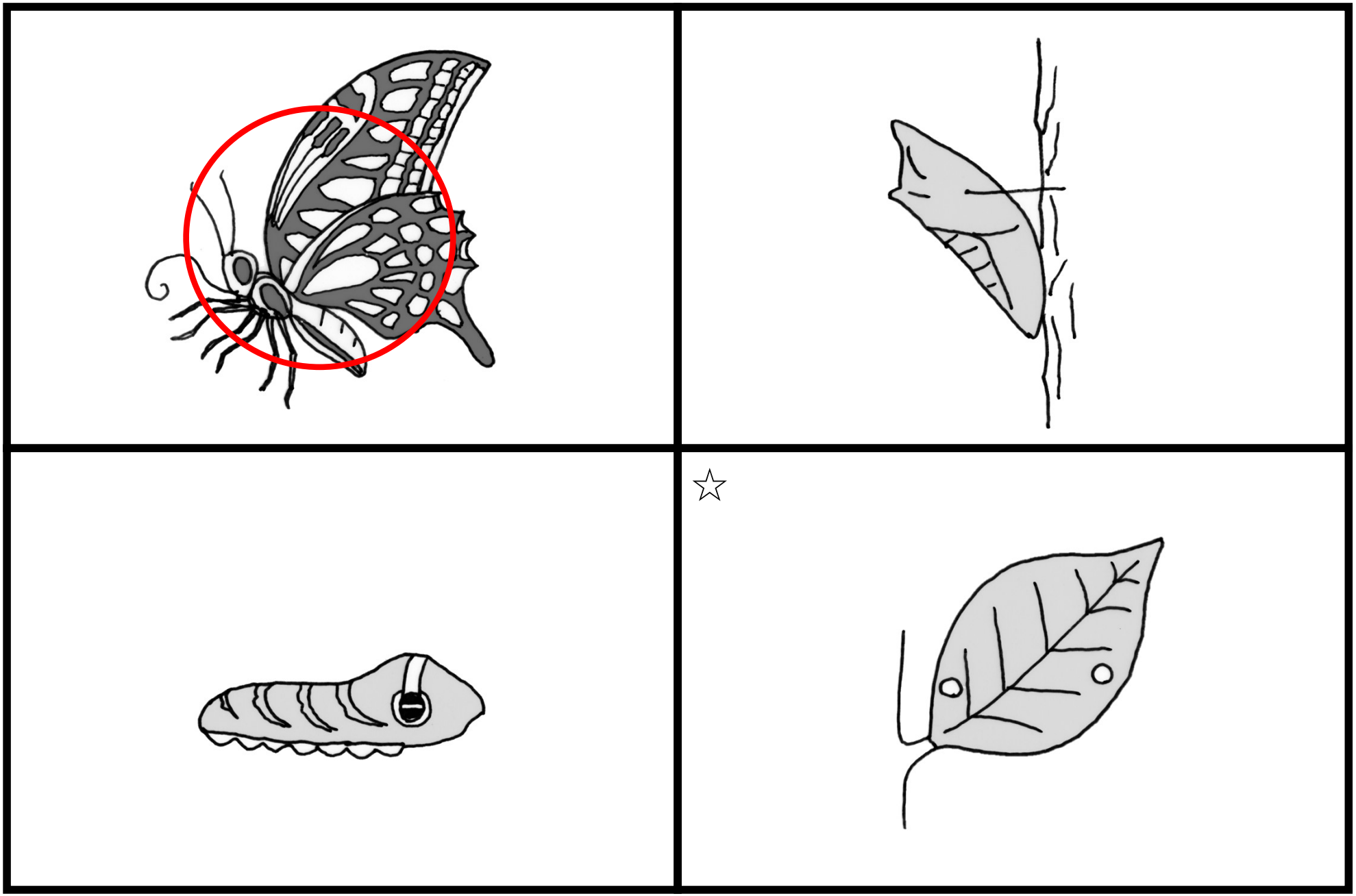

下の絵を時間が経った順番に並べ替えた時に、（☆から始めると）一番最後になるものに丸をつけましょう。

©慶楓会 / 株式会社CH kids　本紙の複製、電子化、紙媒体や電子媒体への掲載、他者への譲渡、その他の頒布行為ならびに会員外の方の使用を固く禁じます。

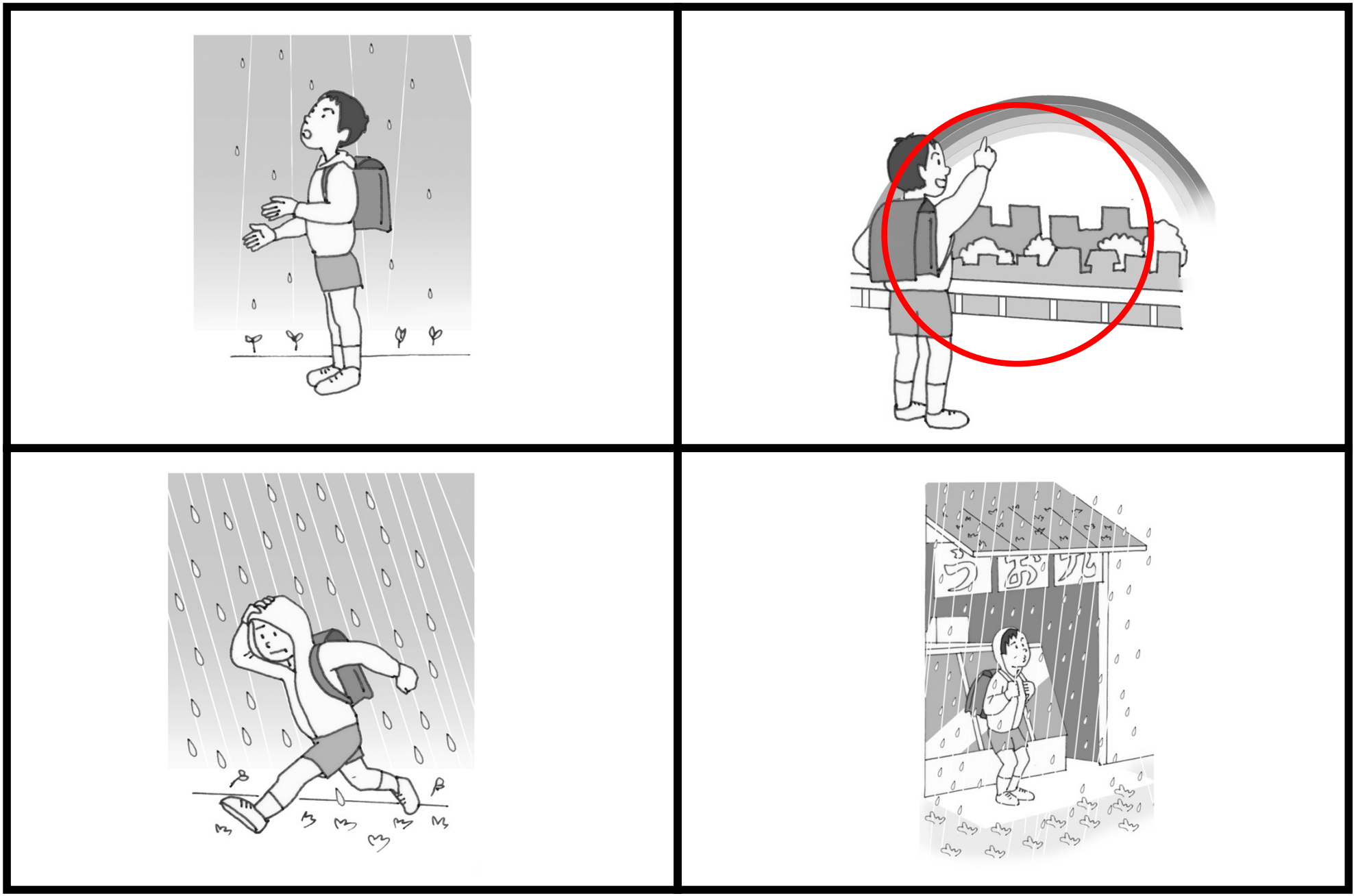

下の絵を時間が経った順番に並べ替えた時に、一番最後になるものに丸をつけましょう。

©慶楓会 / 株式会社CH kids　本紙の複製、電子化、紙媒体や電子媒体への掲載、他者への譲渡、その他の頒布行為ならびに会員外の方の使用を固く禁じます。

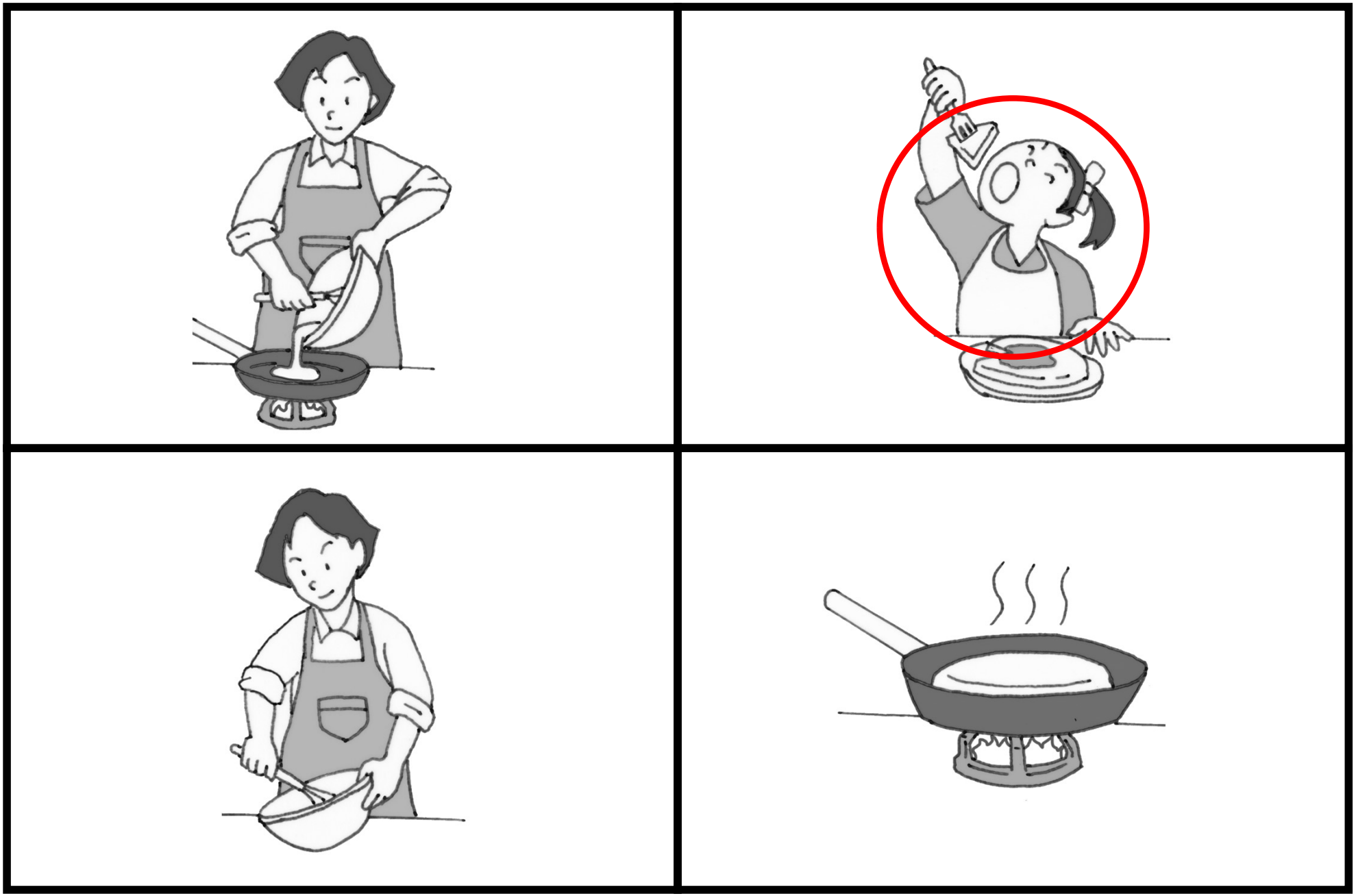

下の絵を時間が経った順番に並べ替えた時に、一番最後になるものに丸をつけましょう。

©慶楓会 / 株式会社CH kids　本紙の複製、電子化、紙媒体や電子媒体への掲載、他者への譲渡、その他の頒布行為ならびに会員外の方の使用を固く禁じます。

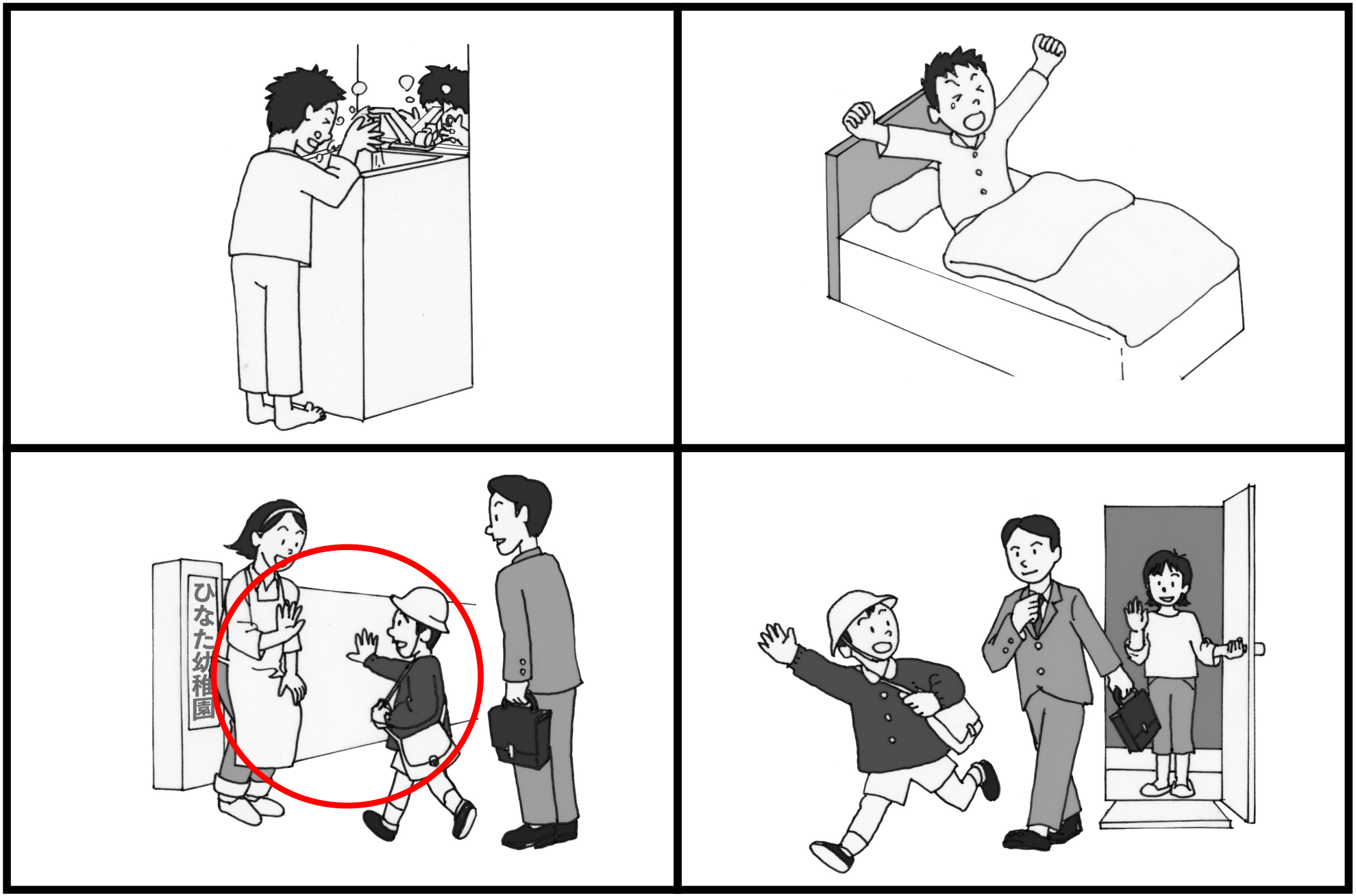

下の絵を時間が経った順番に並べ替えた時に、一番最後になるものに丸をつけましょう。

©慶楓会 / 株式会社CH kids　本紙の複製、電子化、紙媒体や電子媒体への掲載、他者への譲渡、その他の頒布行為ならびに会員外の方の使用を固く禁じます。

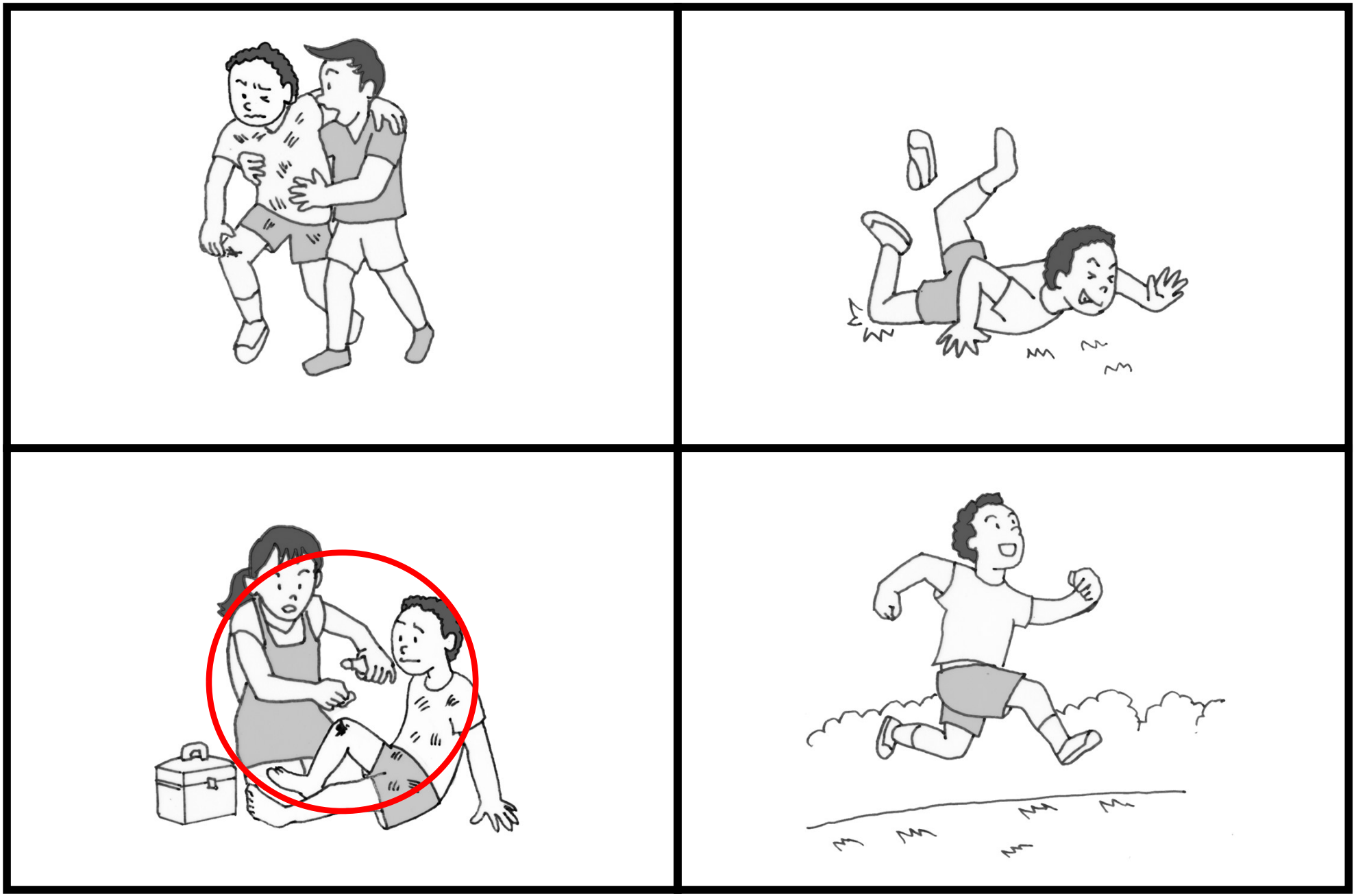

下の絵を時間が経った順番に並べ替えた時に、一番最後になるものに丸をつけましょう。

©慶楓会 / 株式会社CH kids　本紙の複製、電子化、紙媒体や電子媒体への掲載、他者への譲渡、その他の頒布行為ならびに会員外の方の使用を固く禁じます。

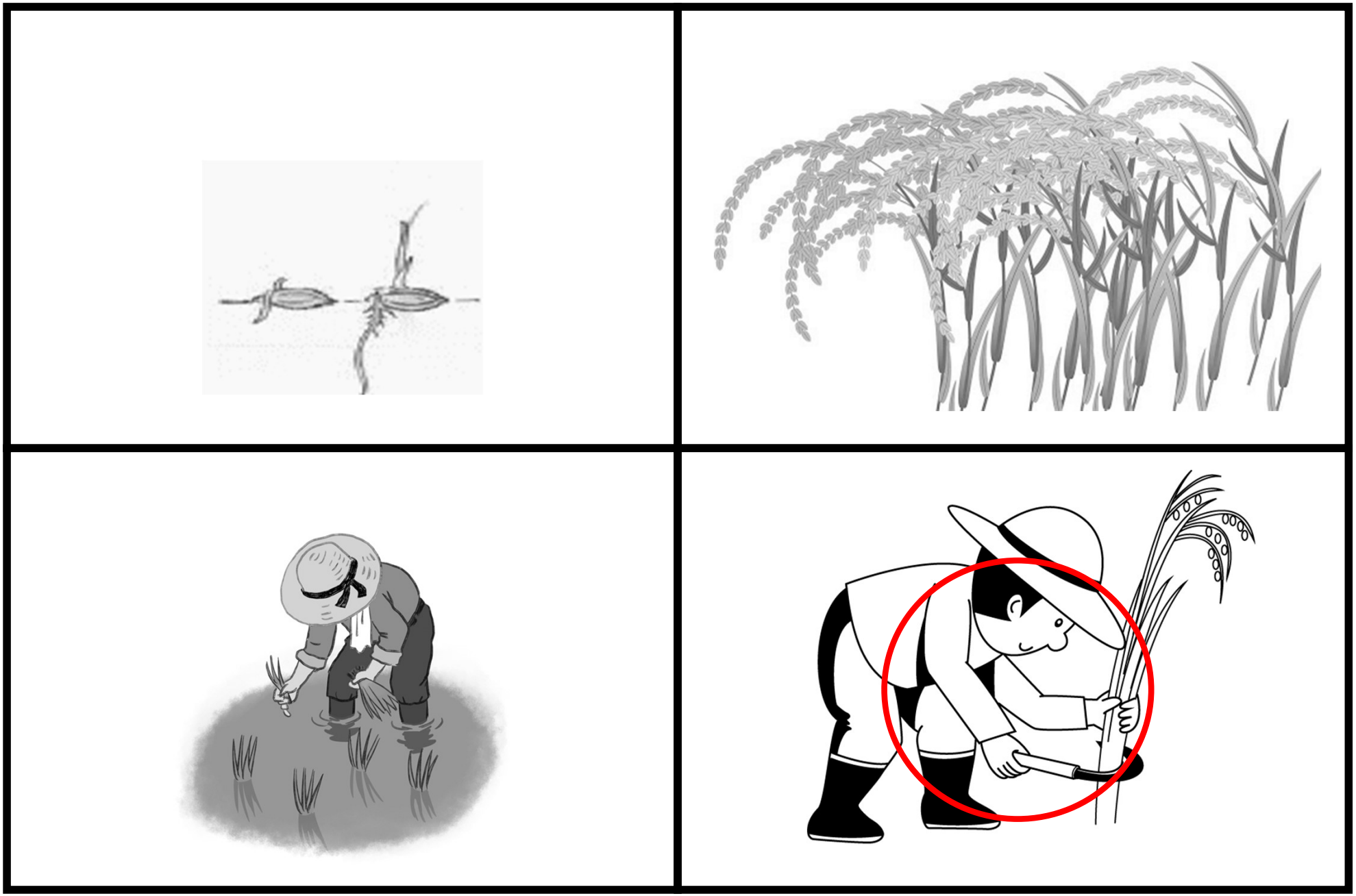

お米が育って刈り入れる絵です。お米が育つ順番に並べ替えた時に、最後になるものに丸をつけましょう。

©慶楓会 / 株式会社CH kids　本紙の複製、電子化、紙媒体や電子媒体への掲載、他者への譲渡、その他の頒布行為ならびに会員外の方の使用を固く禁じます。

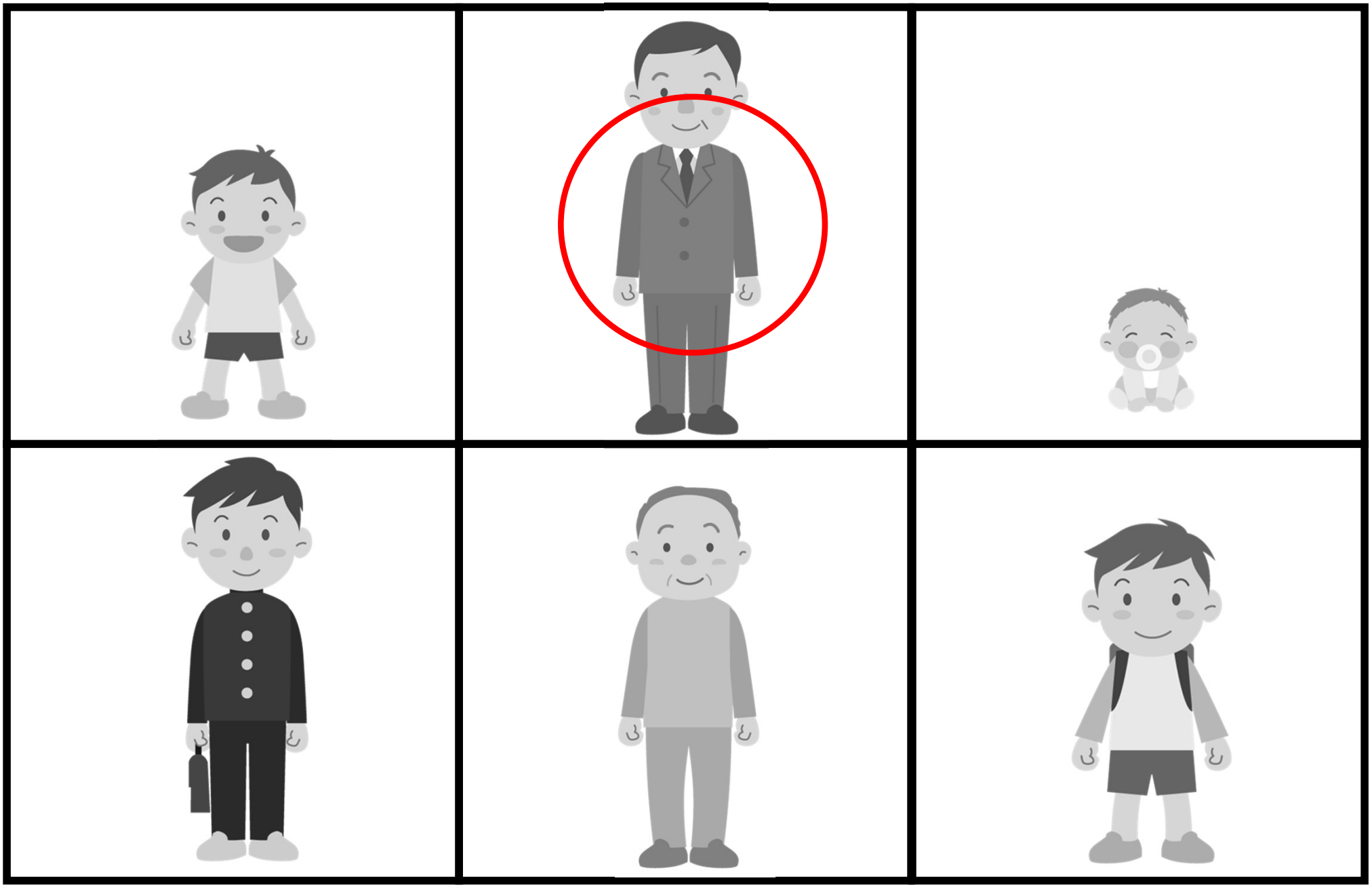

下の絵を時間が経った順番に並べ替えた時に、五番目になるものに丸をつけましょう。

©慶楓会 / 株式会社CH kids　本紙の複製、電子化、紙媒体や電子媒体への掲載、他者への譲渡、その他の頒布行為ならびに会員外の方の使用を固く禁じます。

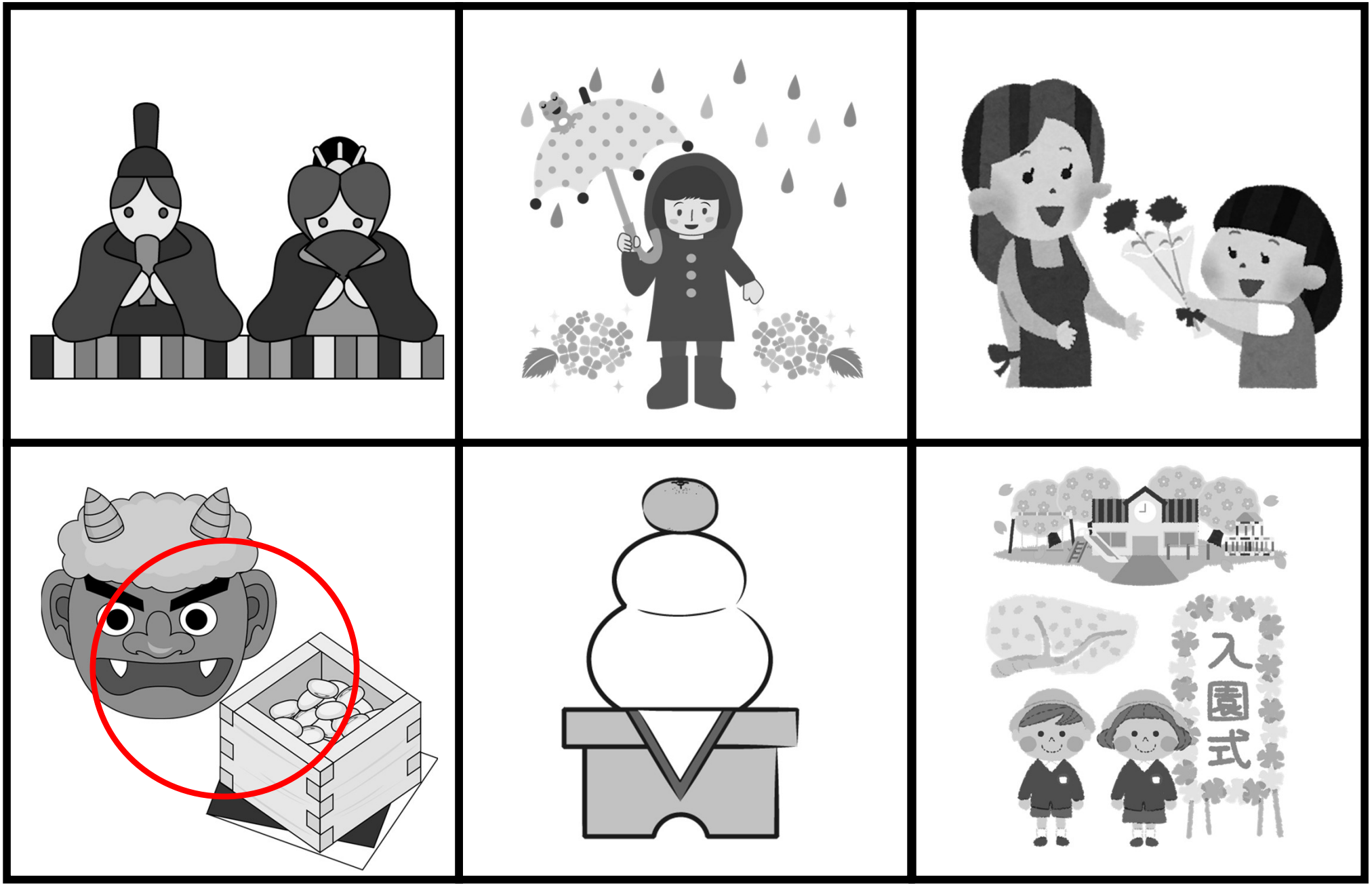

下の絵を、1年の初めから時間が経った順番に並べ替えた時に、五番目になるものに丸をつけましょう。

©慶楓会 / 株式会社CH kids　本紙の複製、電子化、紙媒体や電子媒体への掲載、他者への譲渡、その他の頒布行為ならびに会員外の方の使用を固く禁じます。

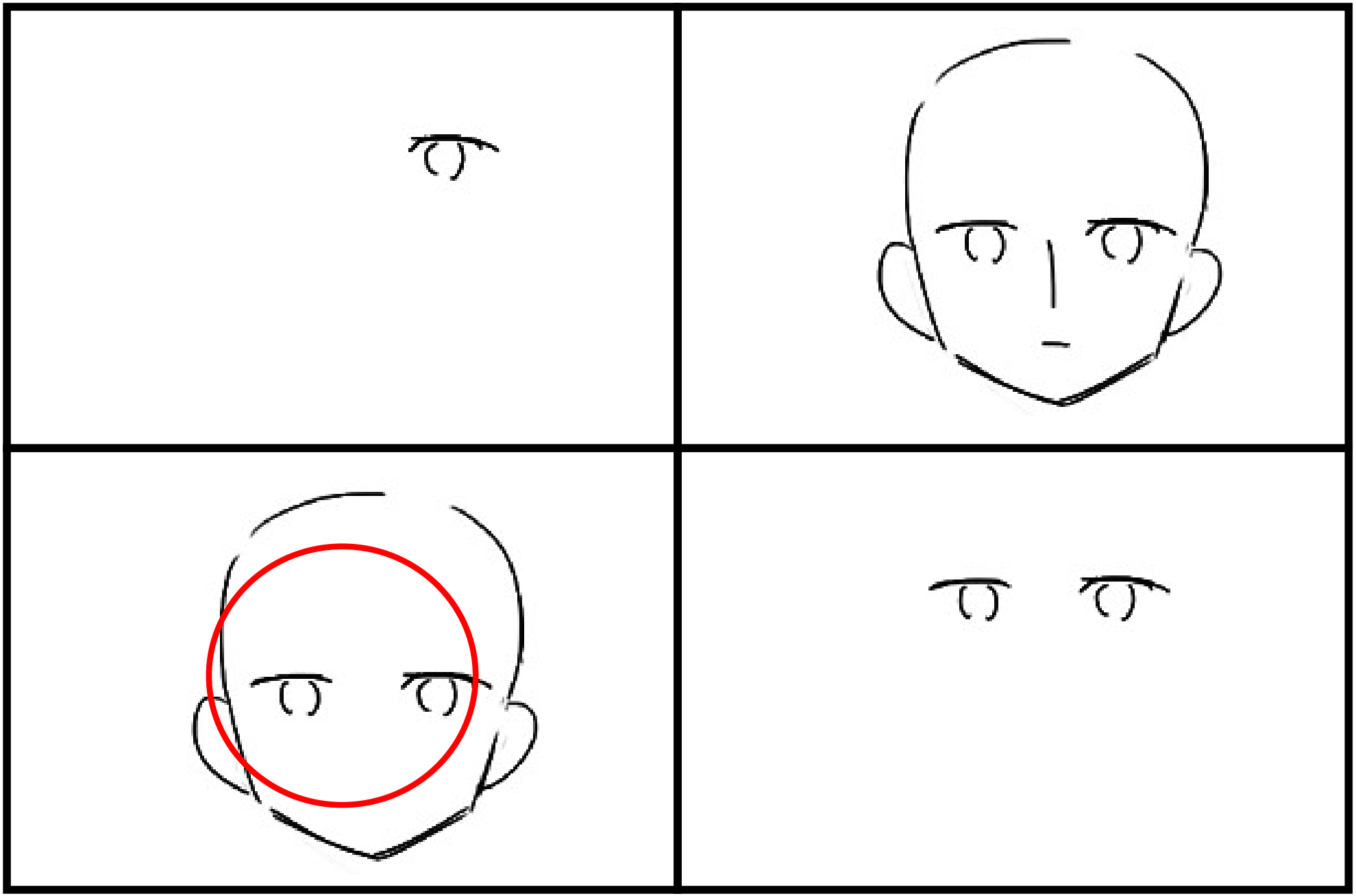

人の顔の絵を描いているところです。描き進めた順番に並べ替えた時に、三番目になるものに丸をつけましょう。

©慶楓会 / 株式会社CH kids　本紙の複製、電子化、紙媒体や電子媒体への掲載、他者への譲渡、その他の頒布行為ならびに会員外の方の使用を固く禁じます。

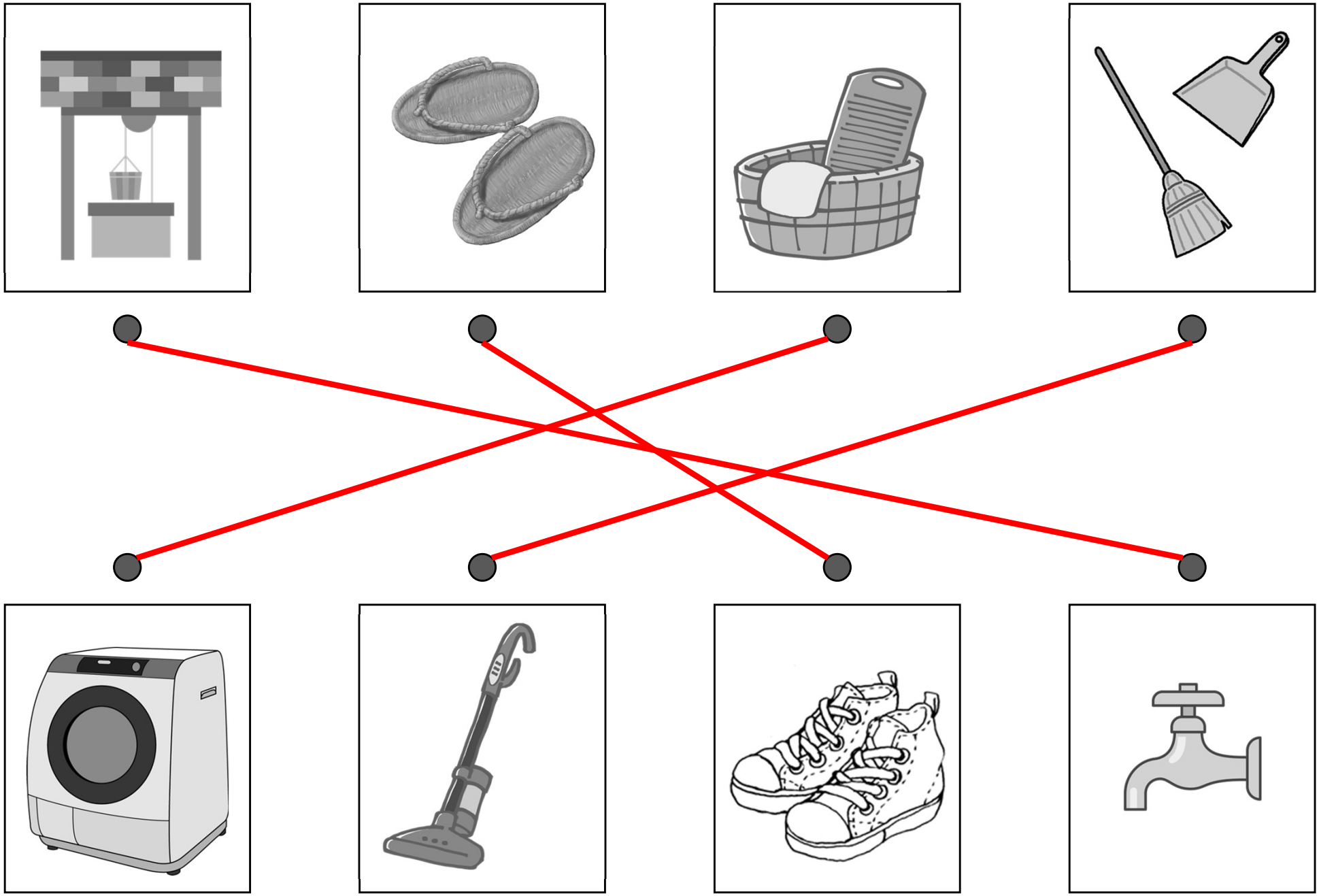

上に並んでいる昔の道具と、同じ働きをする今の道具を下から選んで線で繋ぎましょう。

©慶楓会 / 株式会社CH kids　本紙の複製、電子化、紙媒体や電子媒体への掲載、他者への譲渡、その他の頒布行為ならびに会員外の方の使用を固く禁じます。

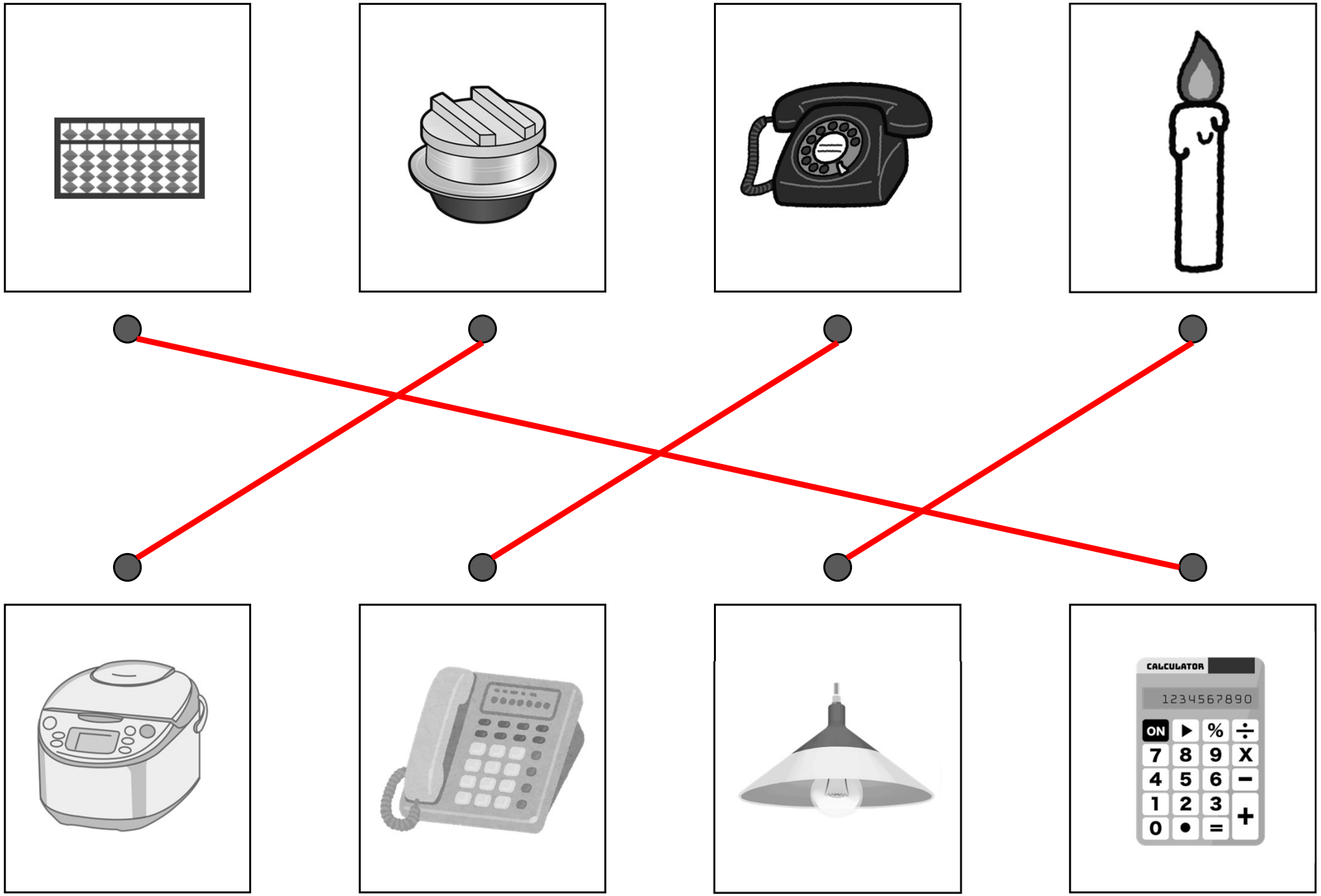

上に並んでいる昔の道具と、同じ働きをする今の道具を下から選んで線で繋ぎましょう。

©慶楓会 / 株式会社CH kids　本紙の複製、電子化、紙媒体や電子媒体への掲載、他者への譲渡、その他の頒布行為ならびに会員外の方の使用を固く禁じます。

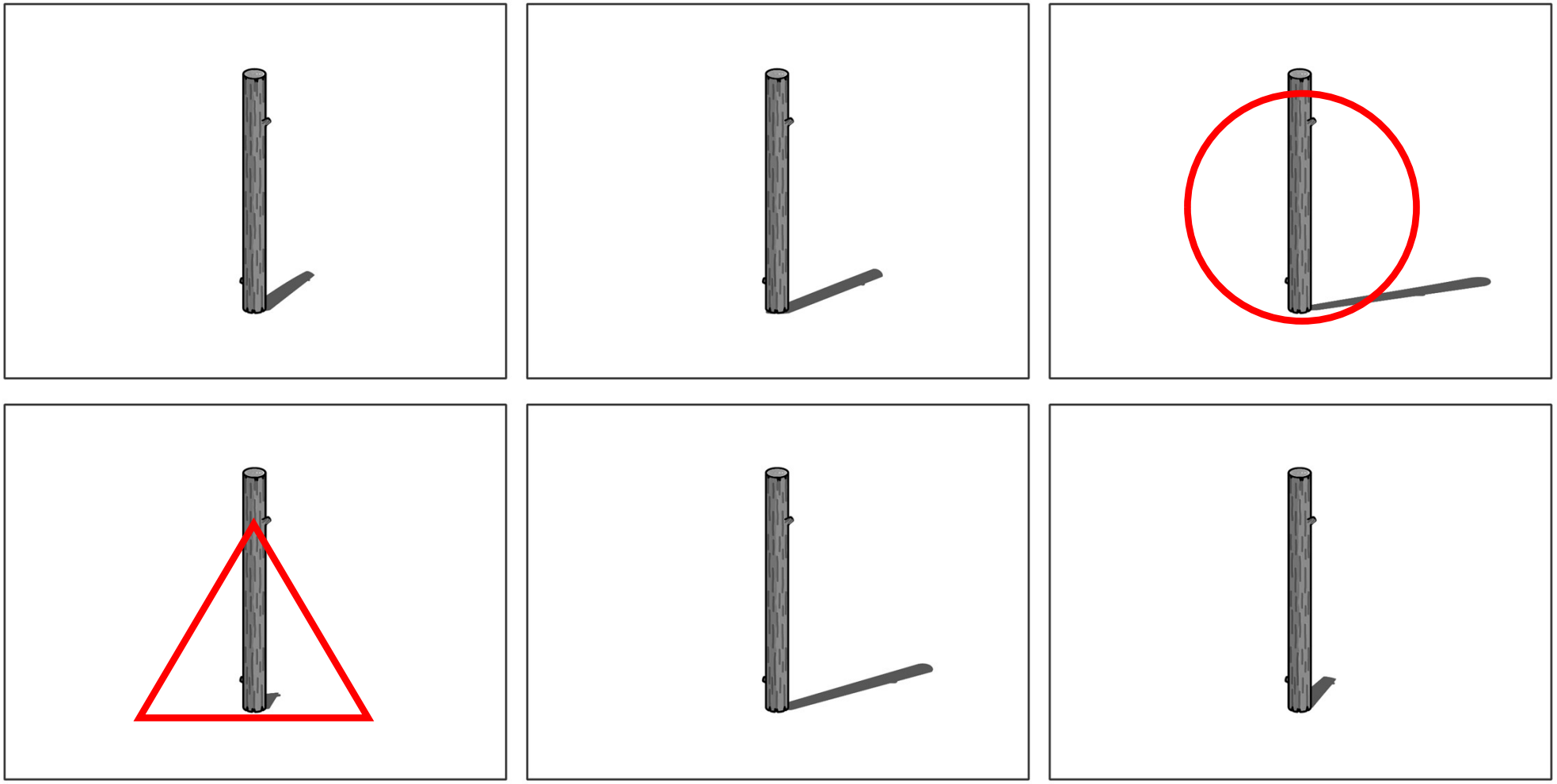

朝からお昼までの間に何度か、庭に建てている棒の影を見に行って写真に撮りました。一番朝早い時の写真に〇、一番お昼に近い時の写真に三角を描きましょう。

©慶楓会 / 株式会社CH kids　本紙の複製、電子化、紙媒体や電子媒体への掲載、他者への譲渡、その他の頒布行為ならびに会員外の方の使用を固く禁じます。

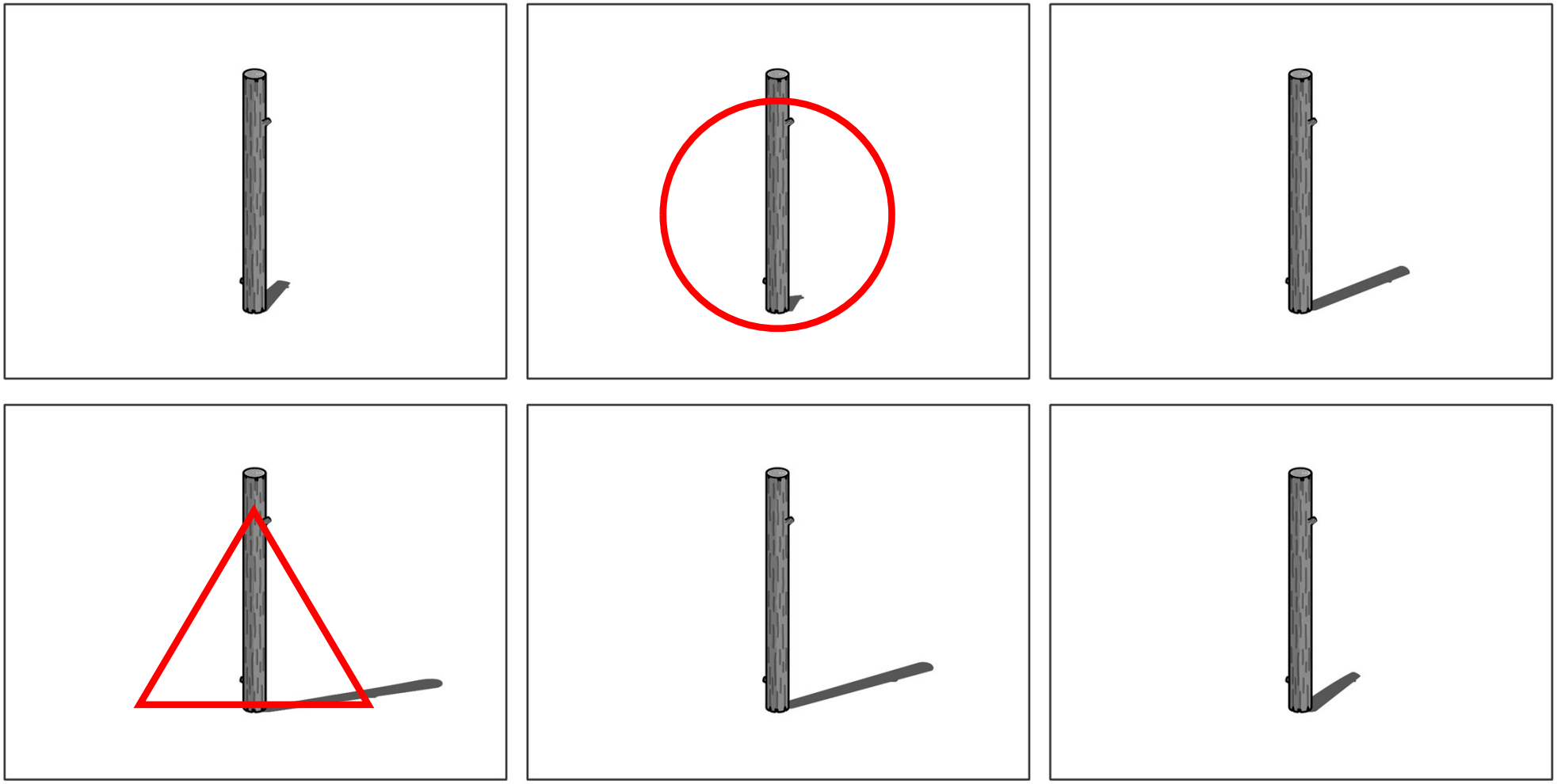

お昼から夕方までの間に何度か、庭に建てている棒の影を見に行って写真に撮りました。一番お昼に近い時の写真に〇、一番夕方遅い時の写真に三角を描きましょう。

©慶楓会 / 株式会社CH kids　本紙の複製、電子化、紙媒体や電子媒体への掲載、他者への譲渡、その他の頒布行為ならびに会員外の方の使用を固く禁じます。

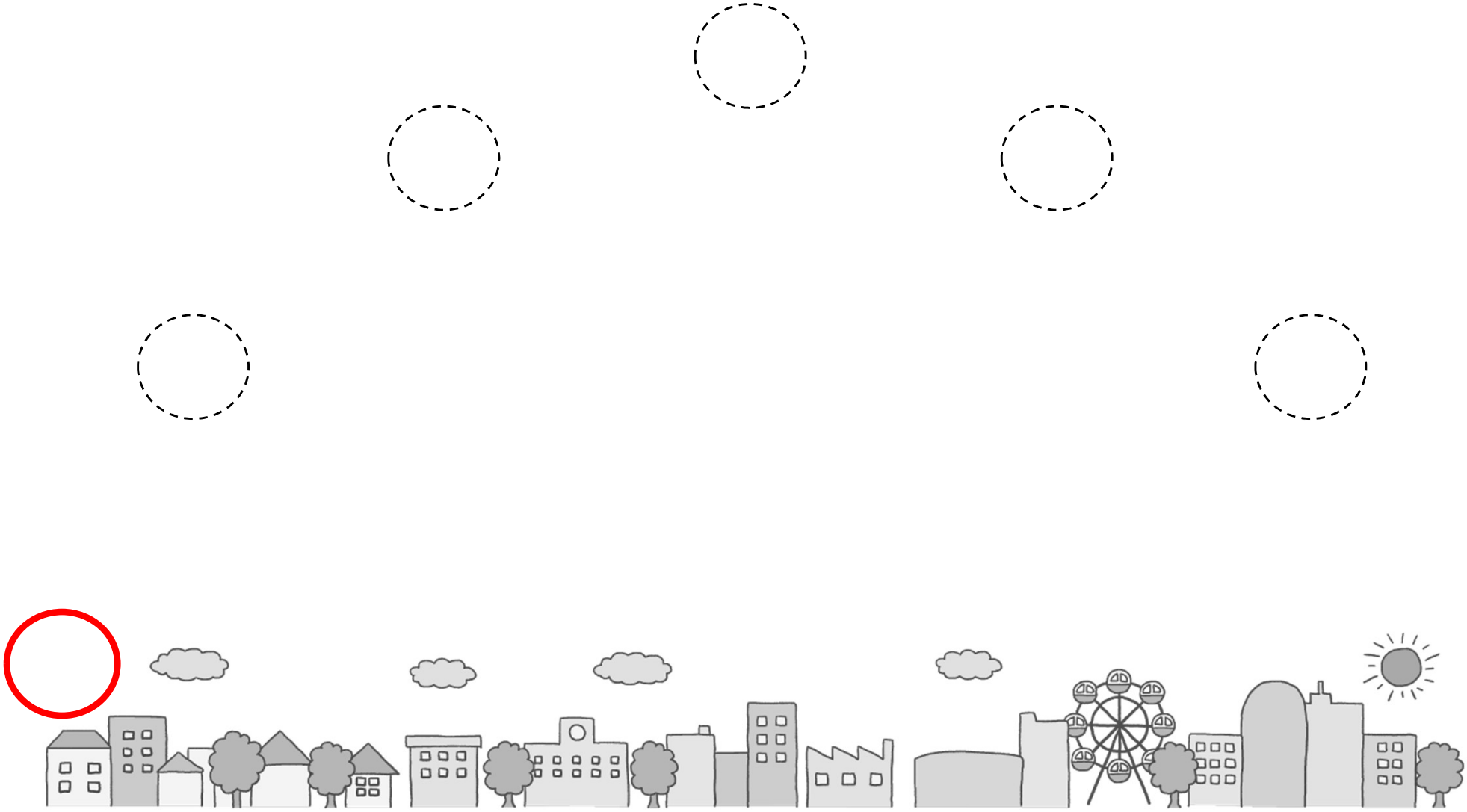

右下にある太陽は、夕方の時の太陽です。朝早くには、太陽はどこにありましたか。その場所にある丸をなぞりましょう。

©慶楓会 / 株式会社CH kids　本紙の複製、電子化、紙媒体や電子媒体への掲載、他者への譲渡、その他の頒布行為ならびに会員外の方の使用を固く禁じます。

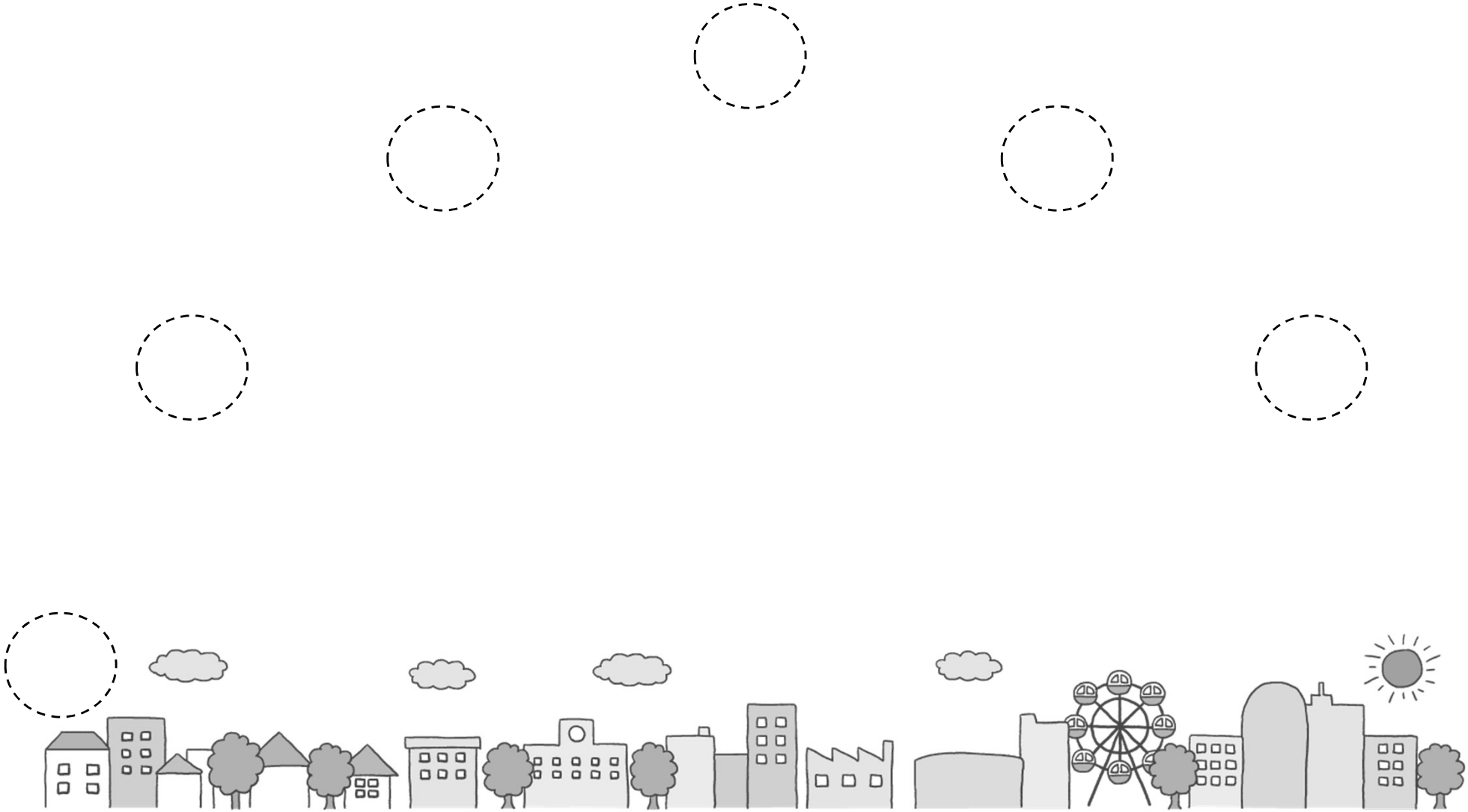

右下にある太陽は、夕方の時の太陽です。お昼ちょうどには、太陽はどこにありましたか。その場所にある丸をなぞりましょう。

©慶楓会 / 株式会社CH kids　本紙の複製、電子化、紙媒体や電子媒体への掲載、他者への譲渡、その他の頒布行為ならびに会員外の方の使用を固く禁じます。

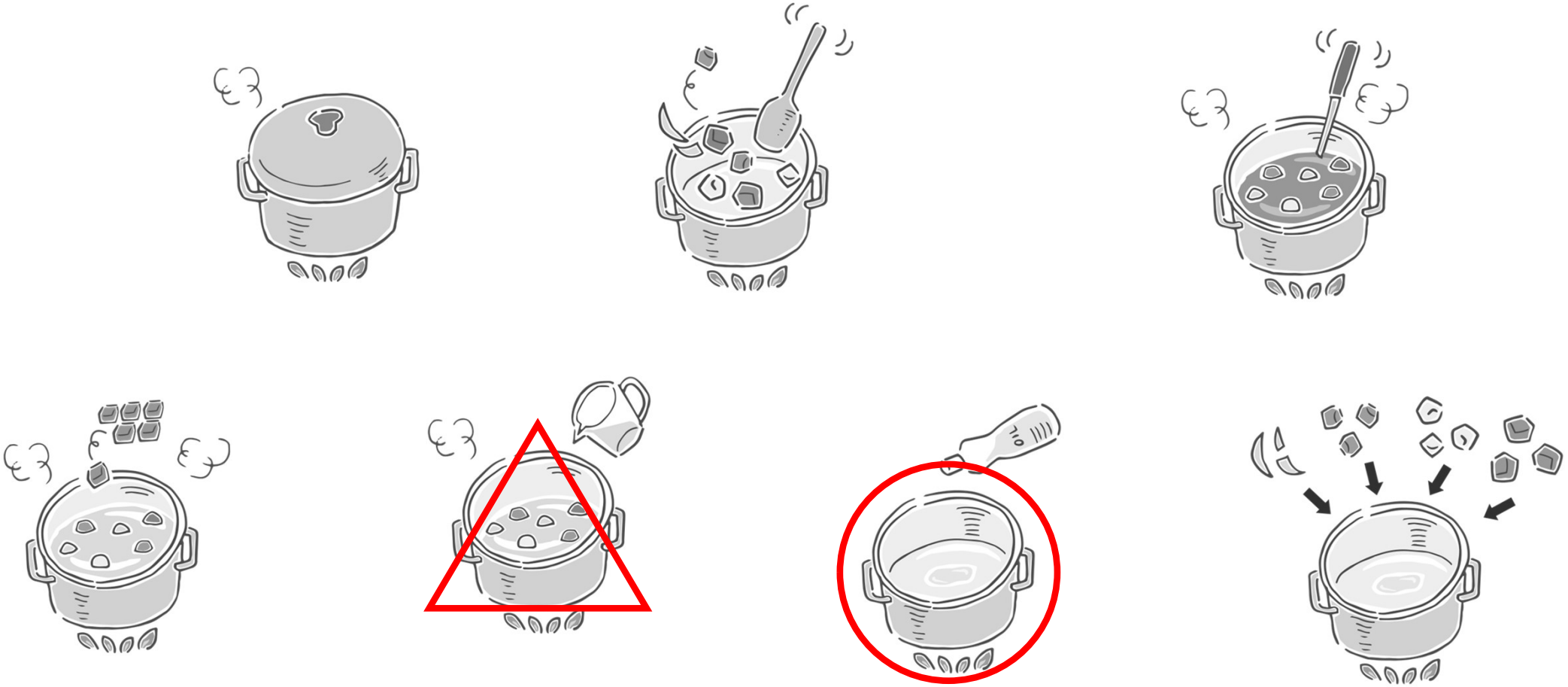

下の絵を、カレーを作る時の順番に並べ替えた時に、１番目になるものに丸、４番目になるものに三角をつけましょう。

©慶楓会 / 株式会社CH kids　本紙の複製、電子化、紙媒体や電子媒体への掲載、他者への譲渡、その他の頒布行為ならびに会員外の方の使用を固く禁じます。

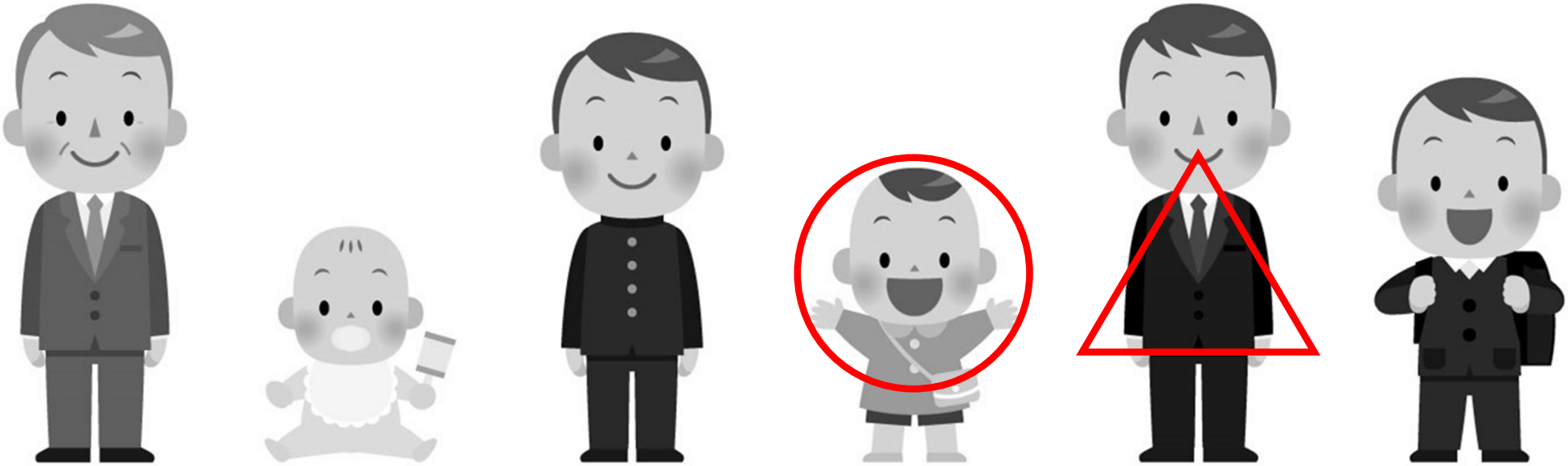

生まれてから、時間が経った順番に並び替えた時に、早い方から２番目の人に丸、５番目の人に三角をつけましょう。 丸：右から三、三角：右から二

©慶楓会 / 株式会社CH kids　本紙の複製、電子化、紙媒体や電子媒体への掲載、他者への譲渡、その他の頒布行為ならびに会員外の方の使用を固く禁じます。

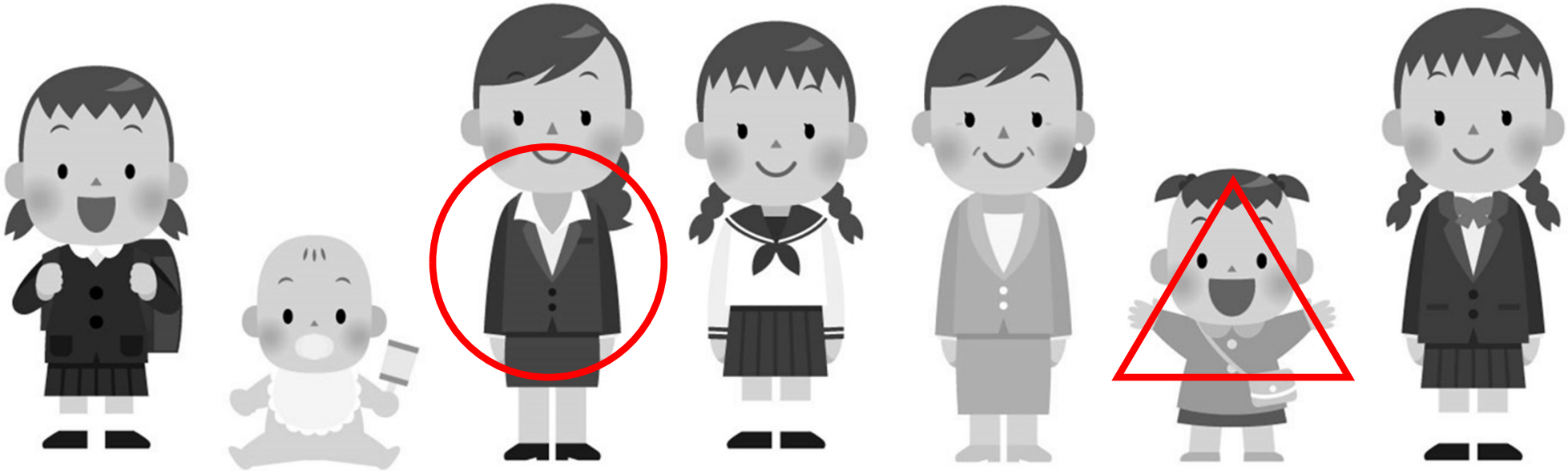

生まれてから、時間が経った順番に並び替えた時に、後の方から２番目の人に丸、６番目の人に三角をつけましょう。 丸：左から三、三角：右から二

©慶楓会 / 株式会社CH kids　本紙の複製、電子化、紙媒体や電子媒体への掲載、他者への譲渡、その他の頒布行為ならびに会員外の方の使用を固く禁じます。

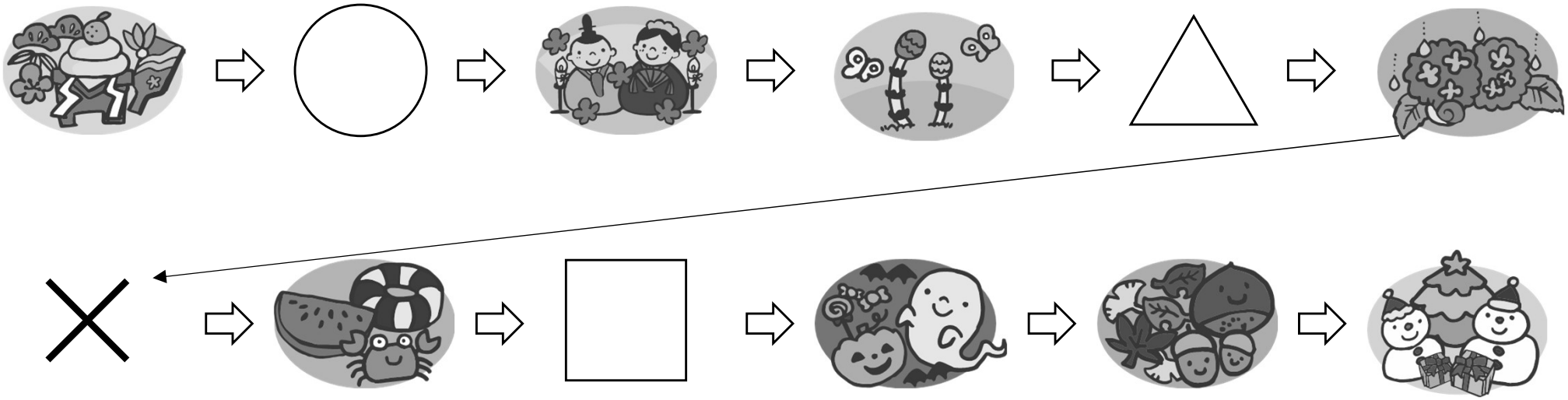

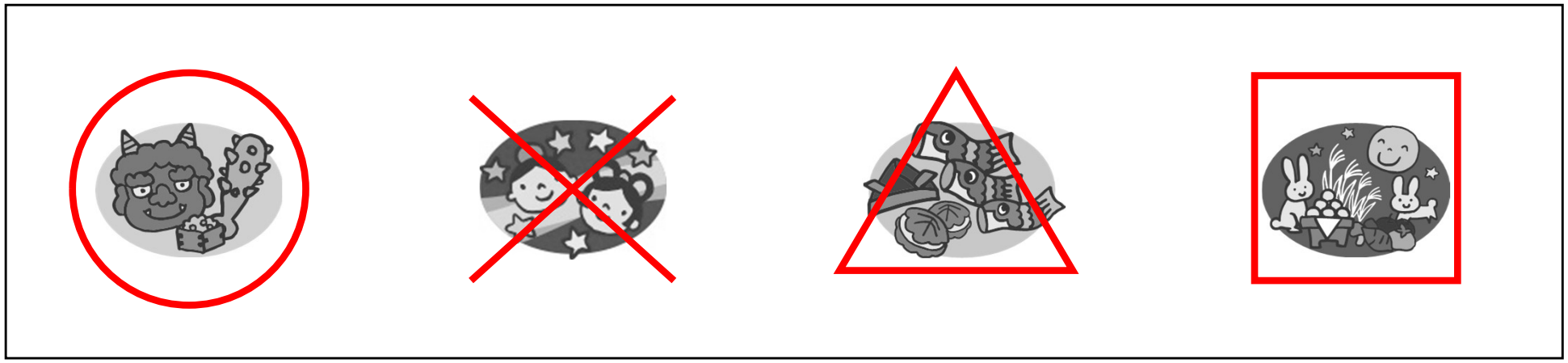

1月から順番に絵が並んでいます。空いているところにあてはまる絵を、下のお部屋の中から選んで、空いているところにある印をつけましょう。 丸：左から丸・×・三角・四角

©慶楓会 / 株式会社CH kids　本紙の複製、電子化、紙媒体や電子媒体への掲載、他者への譲渡、その他の頒布行為ならびに会員外の方の使用を固く禁じます。

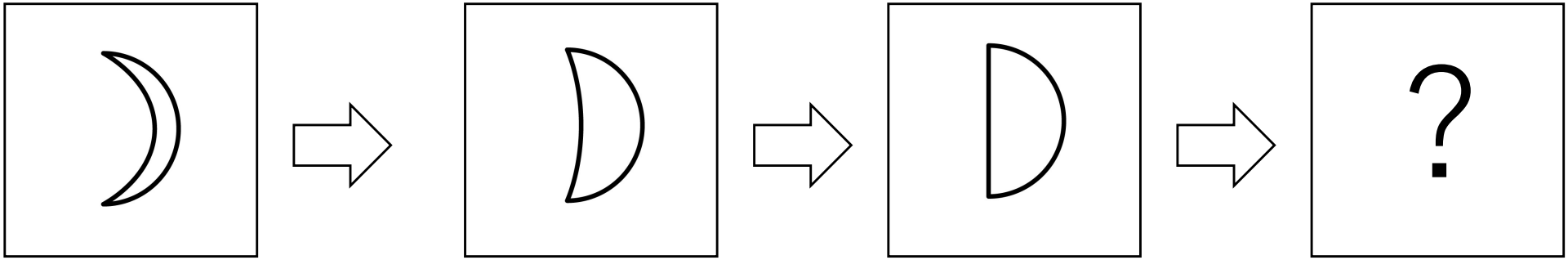

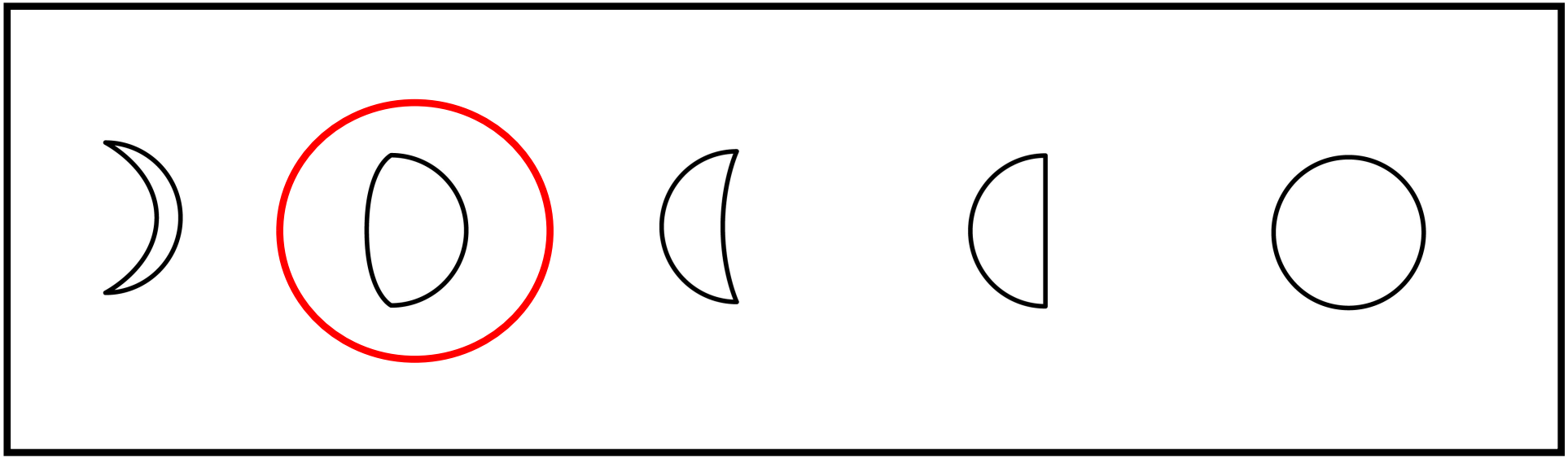

３日おきに、月を見ていたら、矢印のように少しずつ見え方が変わっていくことに気がつきました。
？のところでは、どのように見えるか、下の太い線のお部屋から選んで丸をつけましょう。Ⅱ

©慶楓会 / 株式会社CH kids　本紙の複製、電子化、紙媒体や電子媒体への掲載、他者への譲渡、その他の頒布行為ならびに会員外の方の使用を固く禁じます。

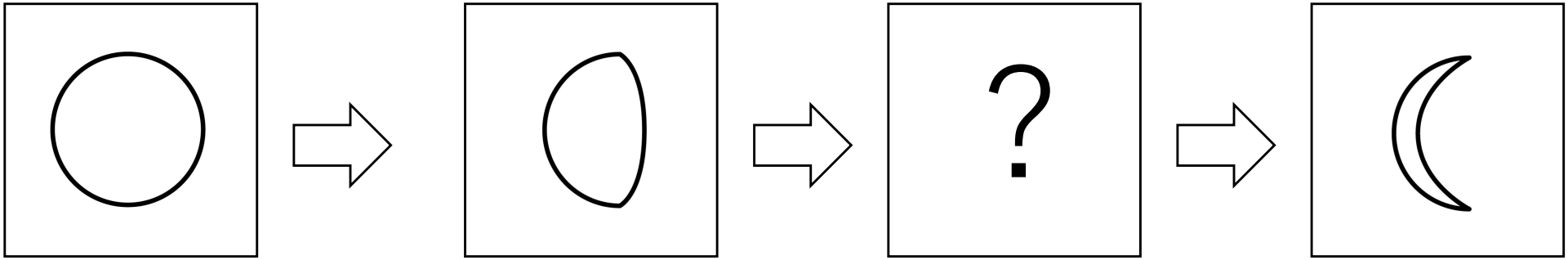

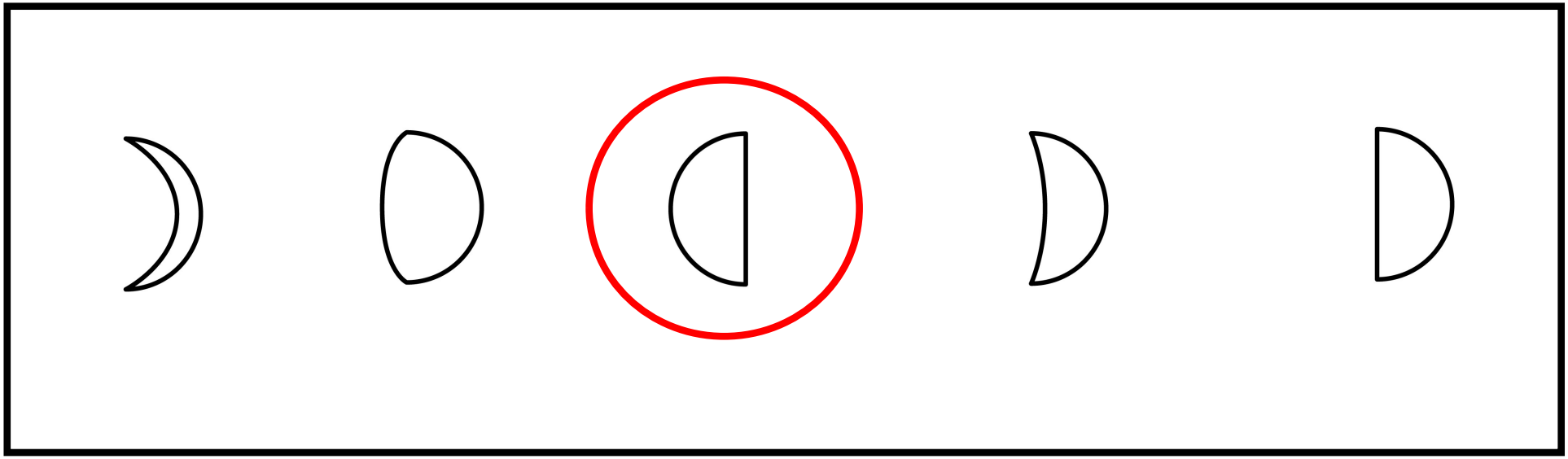

3日おきに、月を見ていたら、矢印のように少しずつ見え方が変わっていくことに気がつきました。
？のところでは、どのように見えるか、下の太い線のお部屋から選んで丸をつけましょう。Ⅲ

©慶楓会 / 株式会社CH kids　本紙の複製、電子化、紙媒体や電子媒体への掲載、他者への譲渡、その他の頒布行為ならびに会員外の方の使用を固く禁じます。

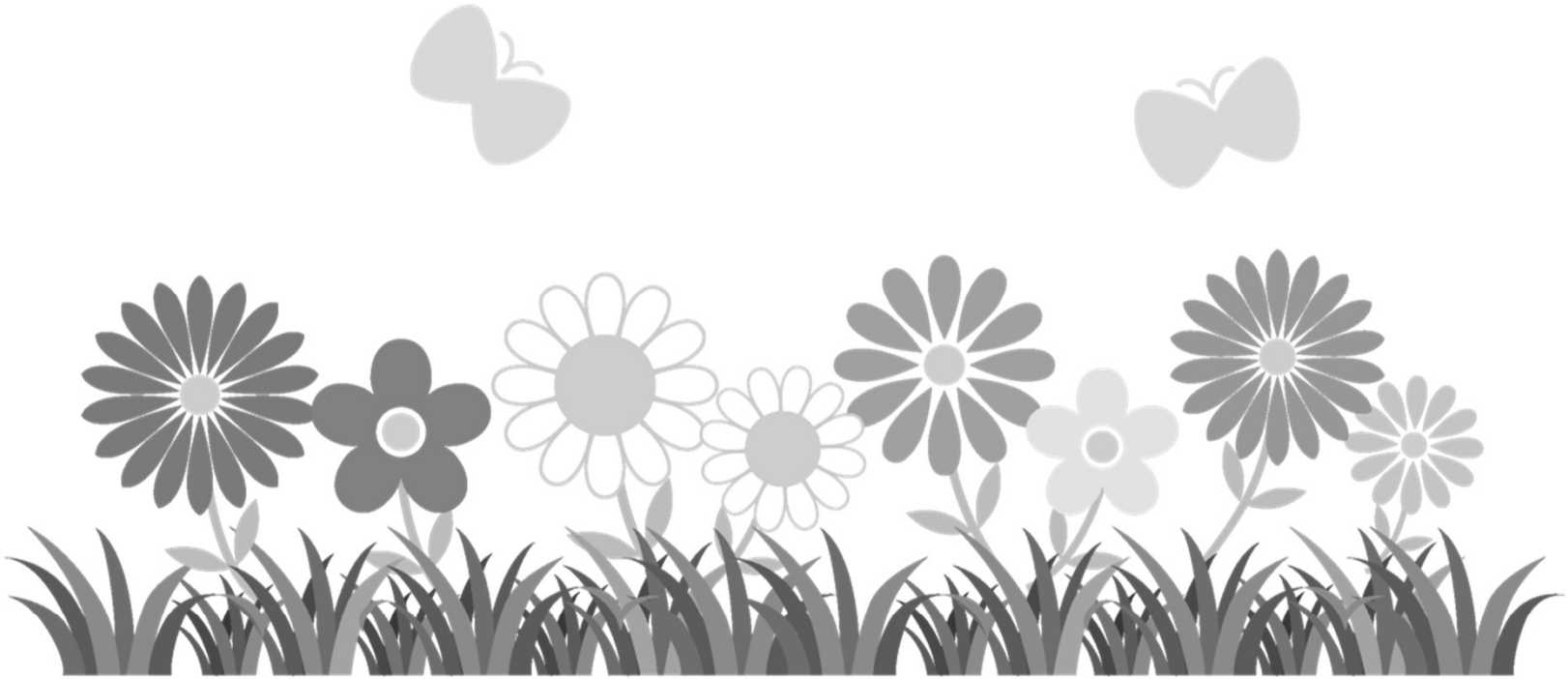

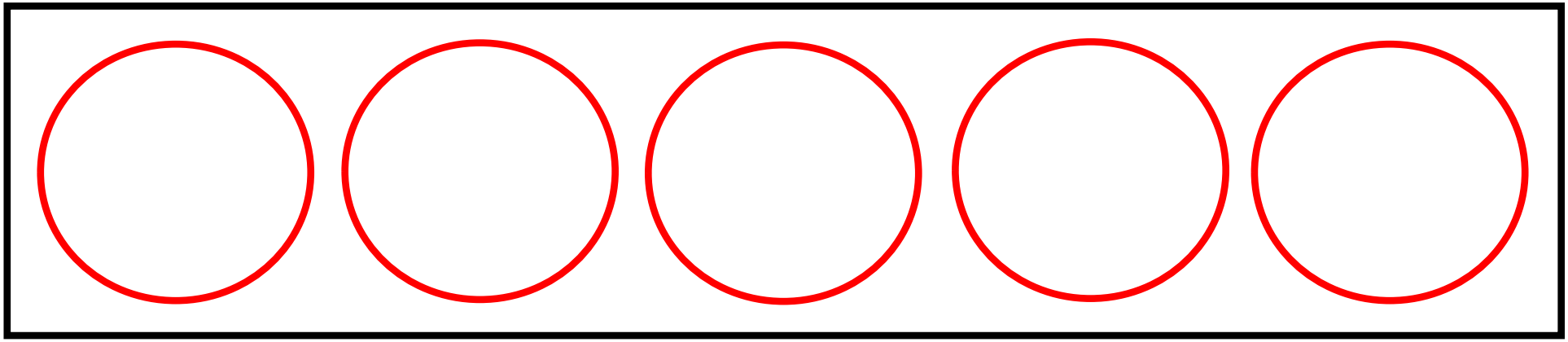

1日経つと、前の日よりも1本、お花が増えていく、不思議な野原があります。1日目に見た時、お花の数は3本でした。下の野原は、1日目に見た時から何日後の野原でしょうか。その数だけ、下のお部屋に丸を描きましょう。V

©慶楓会 / 株式会社CH kids　本紙の複製、電子化、紙媒体や電子媒体への掲載、他者への譲渡、その他の頒布行為ならびに会員外の方の使用を固く禁じます。

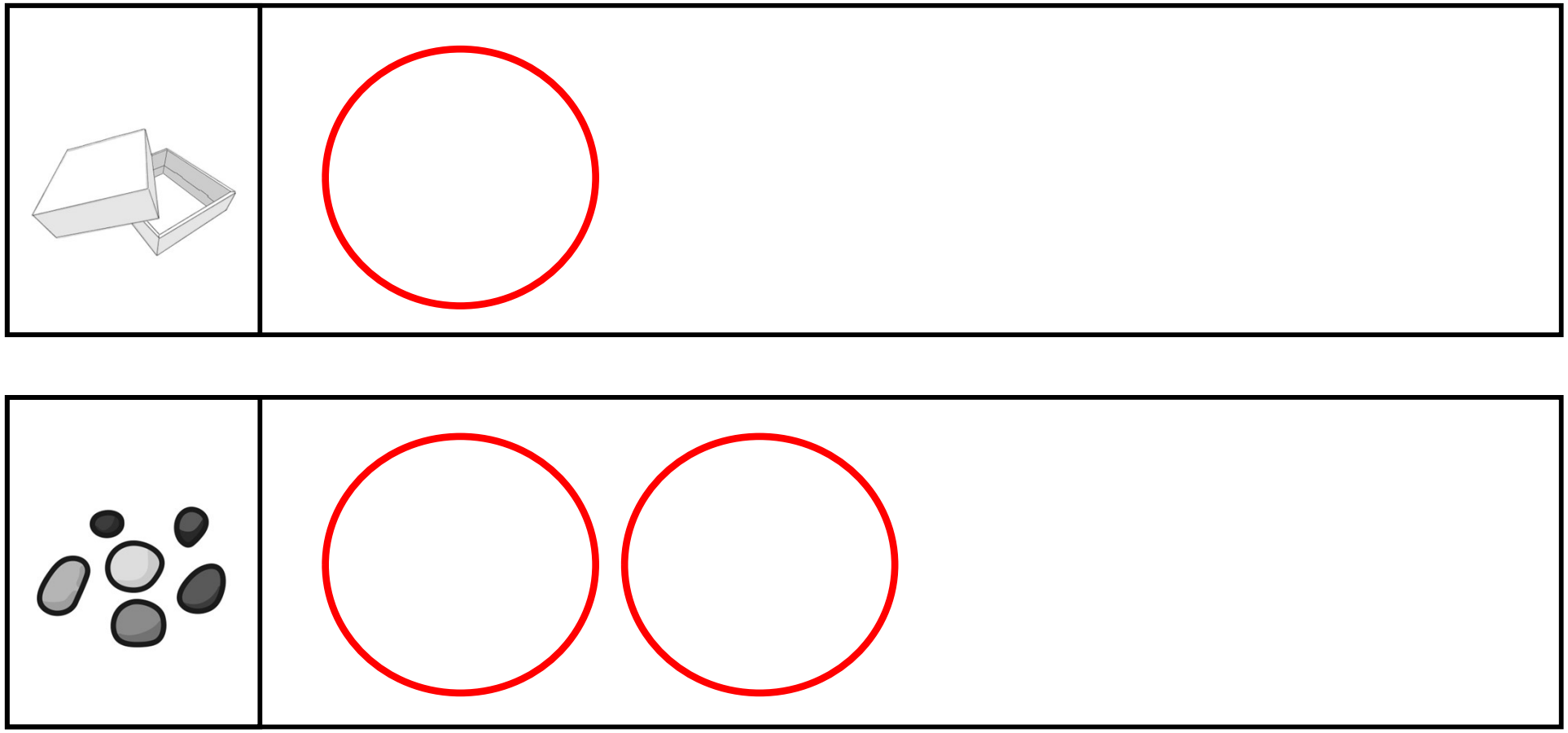

今日から1日に一つずつ石を拾って帰り、５個たまったら箱にしまうことにします。１週間経って石を拾って帰ったら、石が５個入っている箱はいくつで、まだ箱に入れていない石は何個になりますか？　それぞれ、その数だけ、箱と石のお部屋に丸を描きましょう。Ⅰ，Ⅱ

©慶楓会 / 株式会社CH kids　本紙の複製、電子化、紙媒体や電子媒体への掲載、他者への譲渡、その他の頒布行為ならびに会員外の方の使用を固く禁じます。

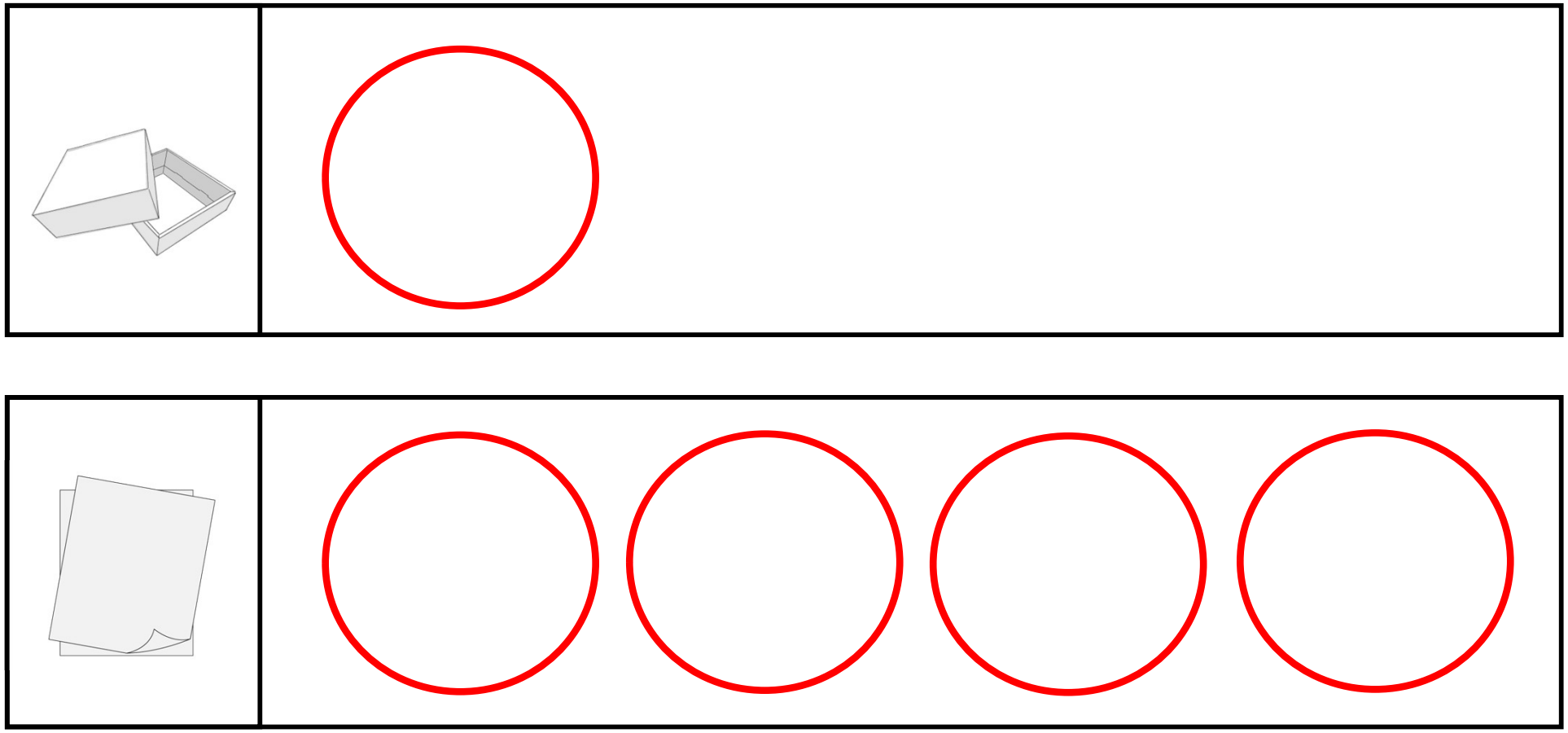

今日から1日に2枚ずつお絵描きをして、お絵描きした紙が10枚になったら箱にしまうことにします。１週間経って絵を描き終わった時には、10枚入りの箱はいくつで、まだ箱に入れていない絵を描いた紙は何枚になりますか？　それぞれ、その数だけ、箱と紙のお部屋に丸を描きましょう。Ⅰ,Ⅳ

©慶楓会 / 株式会社CH kids　本紙の複製、電子化、紙媒体や電子媒体への掲載、他者への譲渡、その他の頒布行為ならびに会員外の方の使用を固く禁じます。

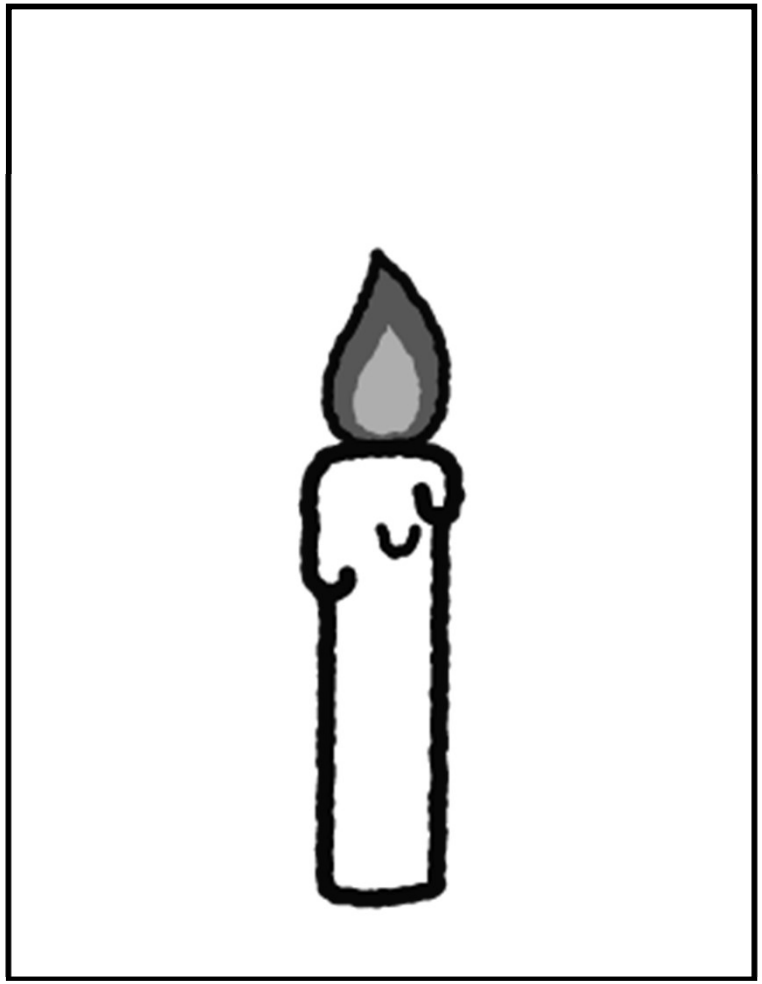

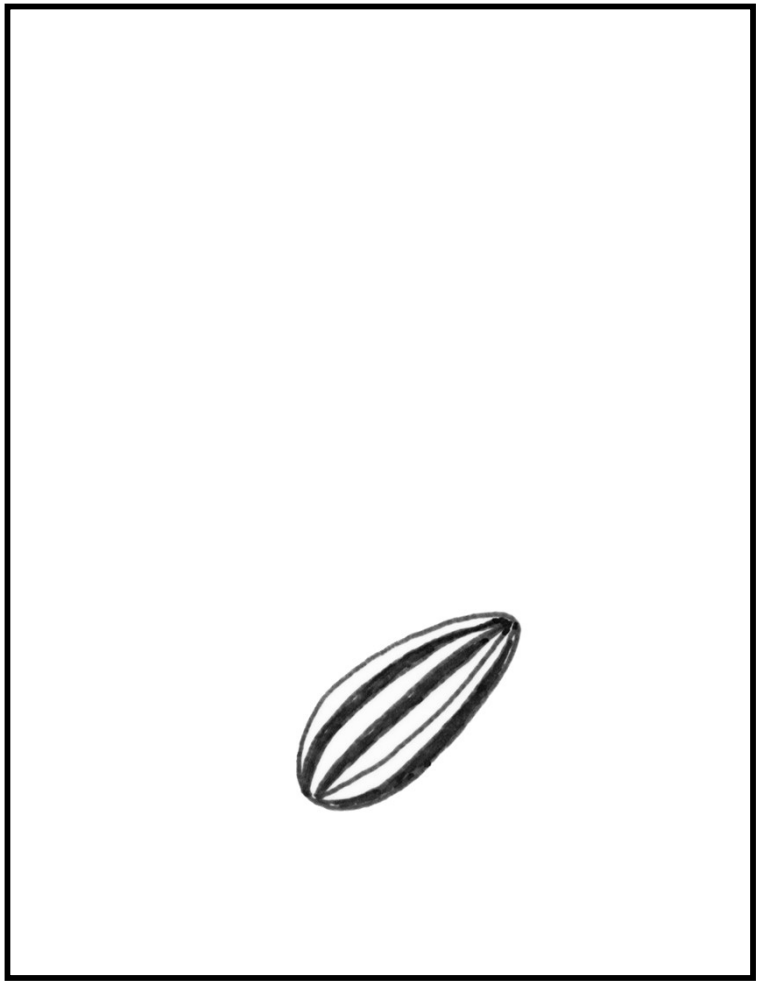

下の絵のものは、時間が経つとどのように変わっていくか、お話をしてください。

（例）ロウソク：段々とロウソクが溶けて短くなっていき、最後には火が消える
（例）ヒマワリの種：種から芽が出て段々と大きくなり、葉っぱも育ってヒマワリの花が咲く

©慶楓会 / 株式会社CH kids　本紙の複製、電子化、紙媒体や電子媒体への掲載、他者への譲渡、その他の頒布行為ならびに会員外の方の使用を固く禁じます。

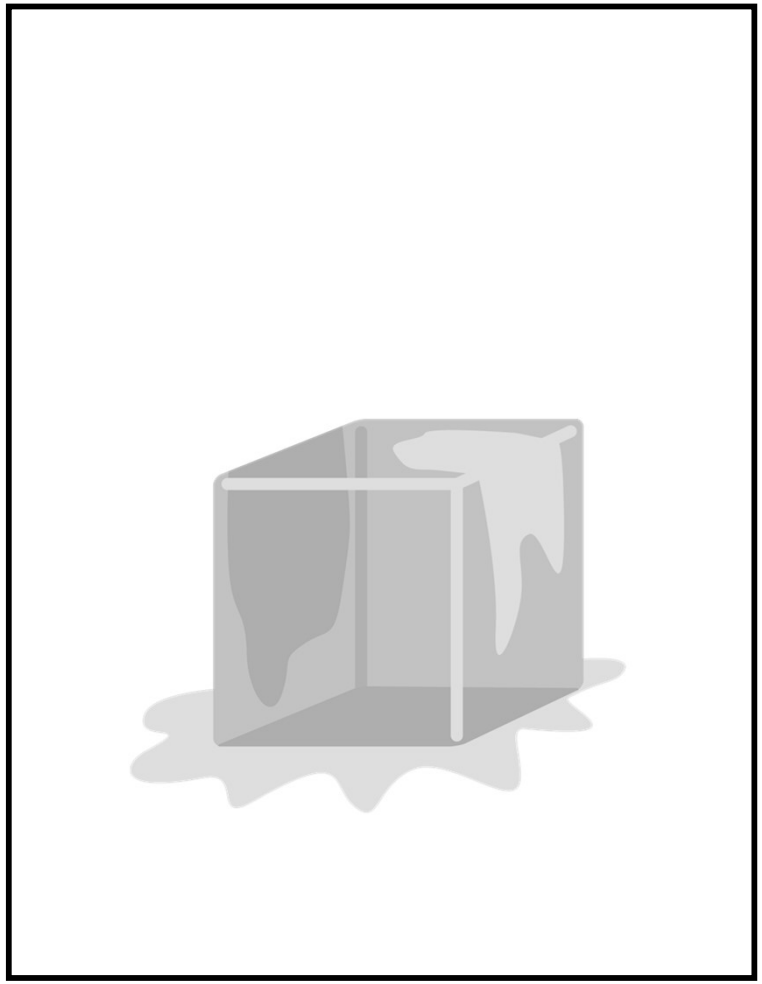

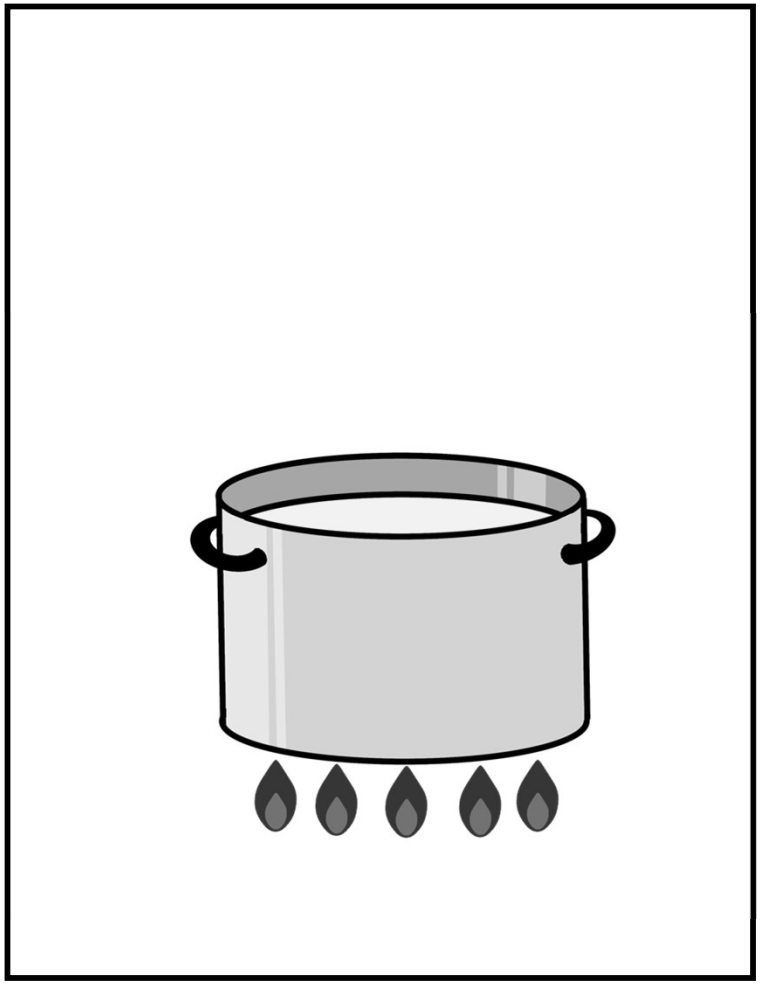

下の絵のものは、時間が経つとどのように変わっていくか、お話をしてください。

（例）氷：段々と氷が溶けて小さくなっていき、最後には水になる
（例）鍋：段々と鍋の中が温まっていき、ぐつぐつと煮えてくる（沸騰する）

©慶楓会 / 株式会社CH kids　本紙の複製、電子化、紙媒体や電子媒体への掲載、他者への譲渡、その他の頒布行為ならびに会員外の方の使用を固く禁じます。

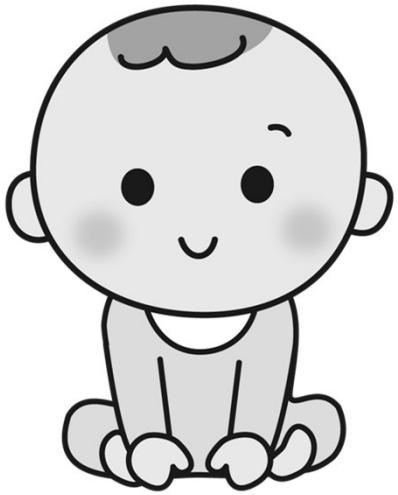

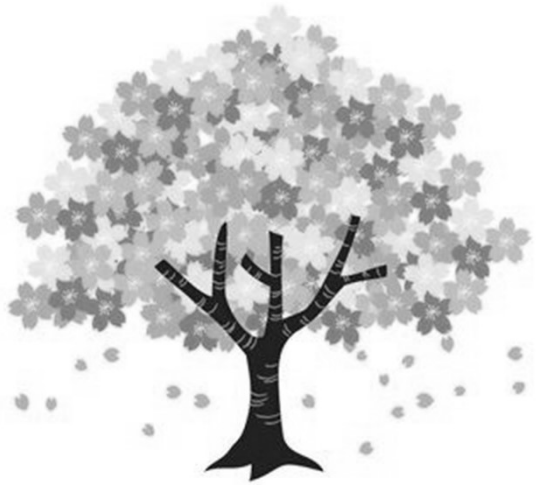

下の絵のものは、時間が経つとどのように変わっていくか、お話をしてください。

（例）赤ちゃん：段々と成長して大きくなり、小さい子どもから大人になって、最後はお年寄りになる
（例）桜の木：桜の花が散って葉っぱだけになり、段々と葉っぱも枯れて枝だけになったら、蕾ができてまた花が咲く

©慶楓会 / 株式会社CH kids　本紙の複製、電子化、紙媒体や電子媒体への掲載、他者への譲渡、その他の頒布行為ならびに会員外の方の使用を固く禁じます。

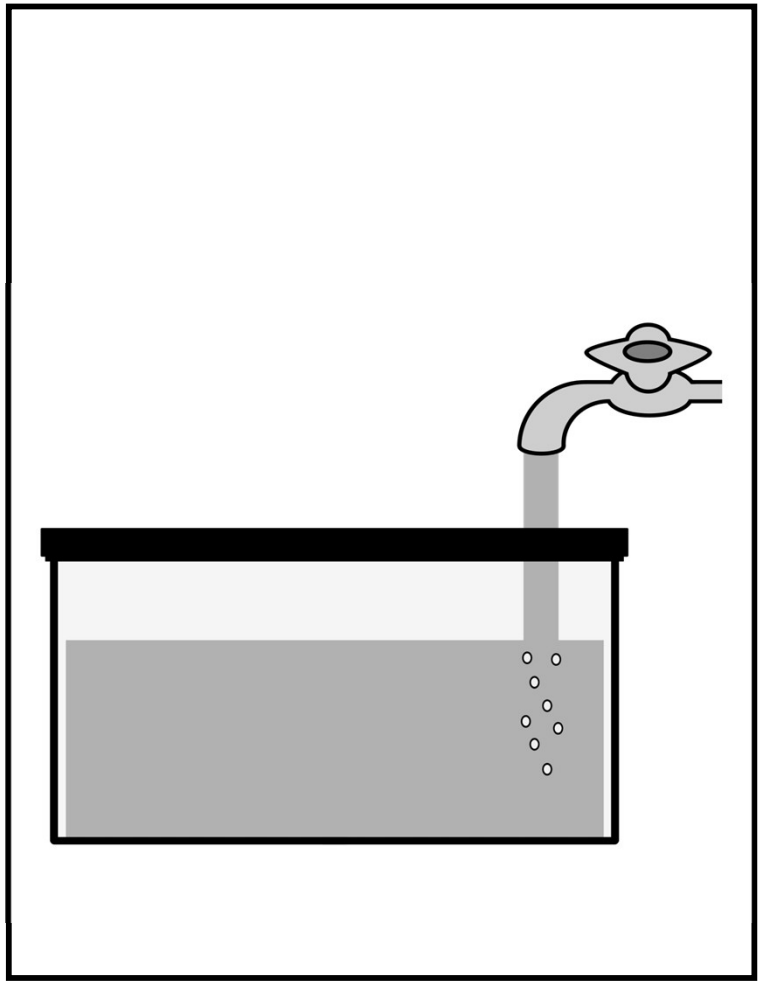

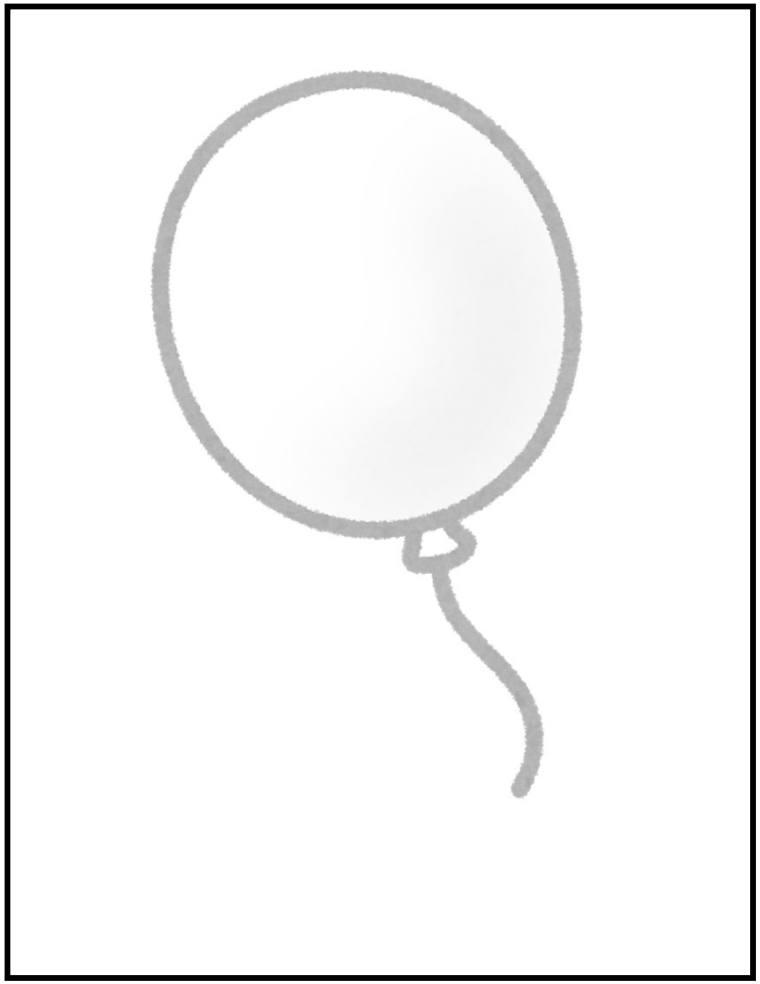

下の絵のものは、時間が経つとどのように変わっていくか、お話をしてください。

（例）水道：入れ物に水が溜まっていき、最後には溢れる
（例）風船：少しずつ空気が抜けてしぼんでいき、最後には小さくなる

©慶楓会 / 株式会社CH kids　本紙の複製、電子化、紙媒体や電子媒体への掲載、他者への譲渡、その他の頒布行為ならびに会員外の方の使用を固く禁じます。