じゃんけん

（８　じゃんけん）

©慶楓会 / 株式会社CH kids　本紙の複製、電子化、紙媒体や電子媒体への掲載、他者への譲渡、その他の頒布行為ならびに会員外の方の使用を固く禁じます。

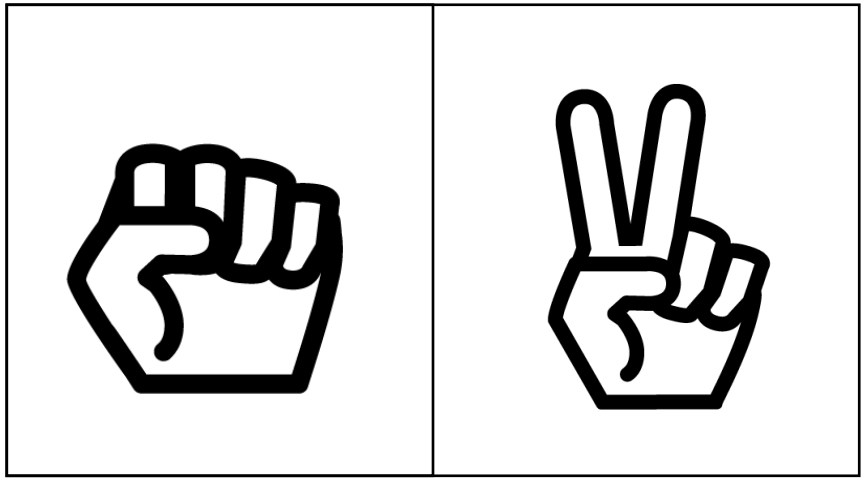

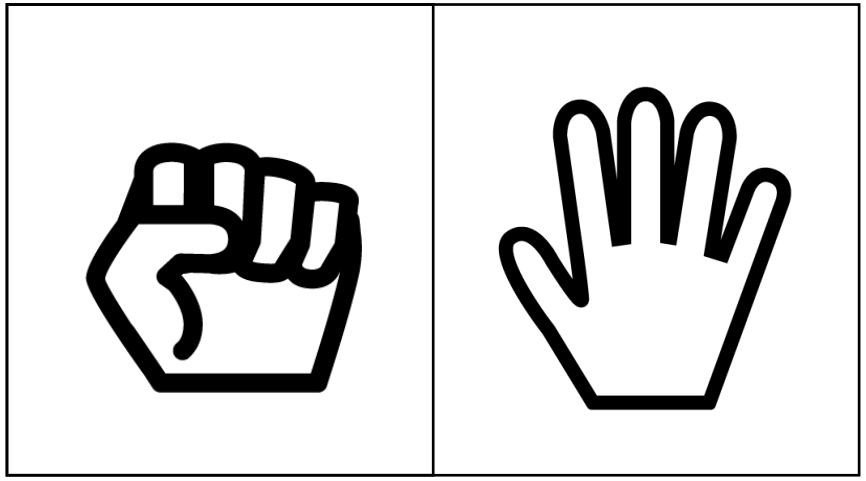

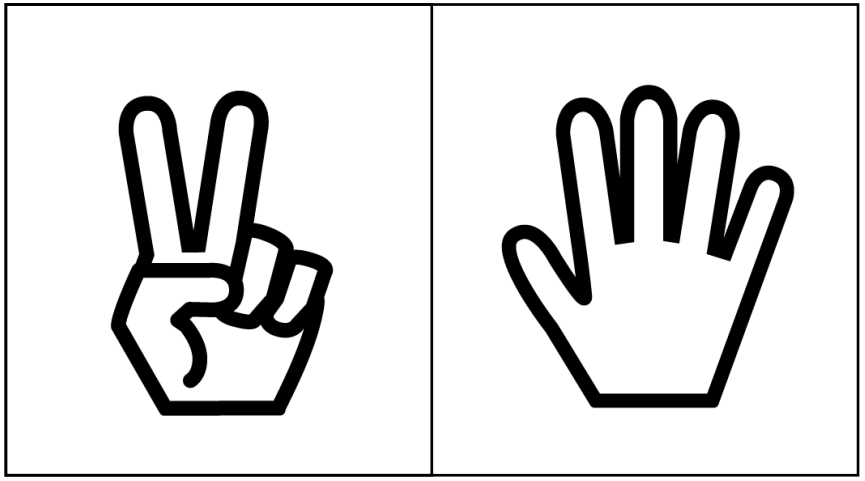

勝った方に丸をつけましょう。

©慶楓会 / 株式会社CH kids　本紙の複製、電子化、紙媒体や電子媒体への掲載、他者への譲渡、その他の頒布行為ならびに会員外の方の使用を固く禁じます。

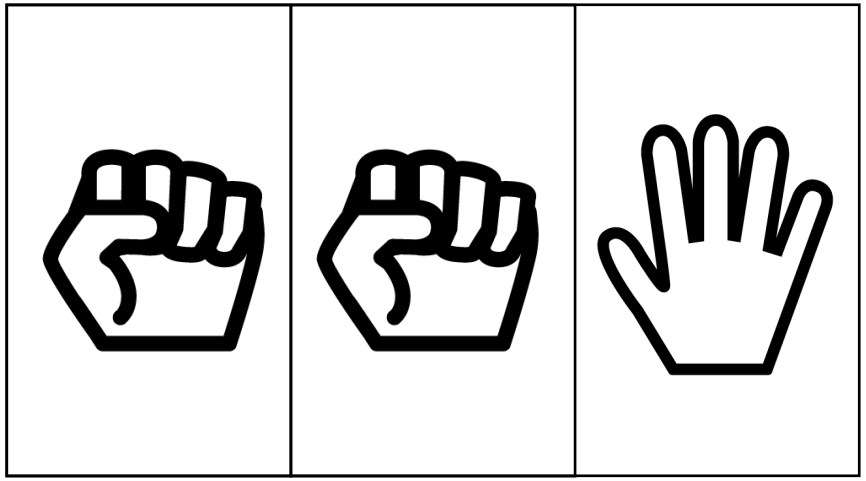

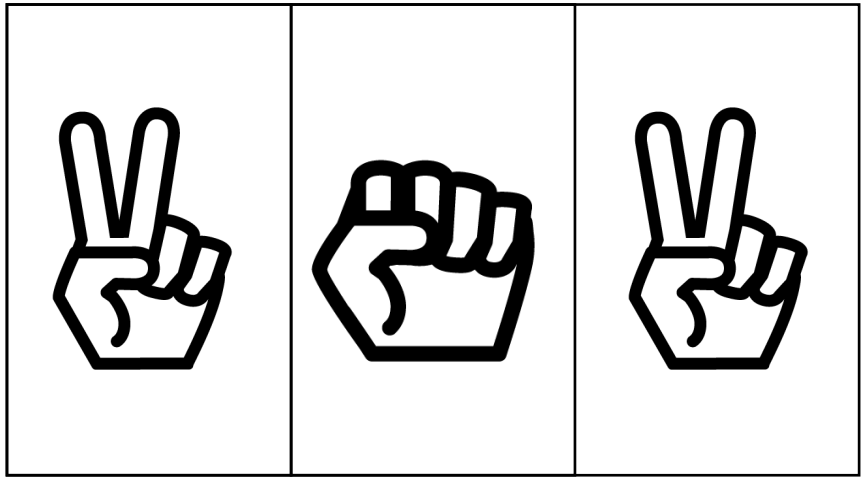

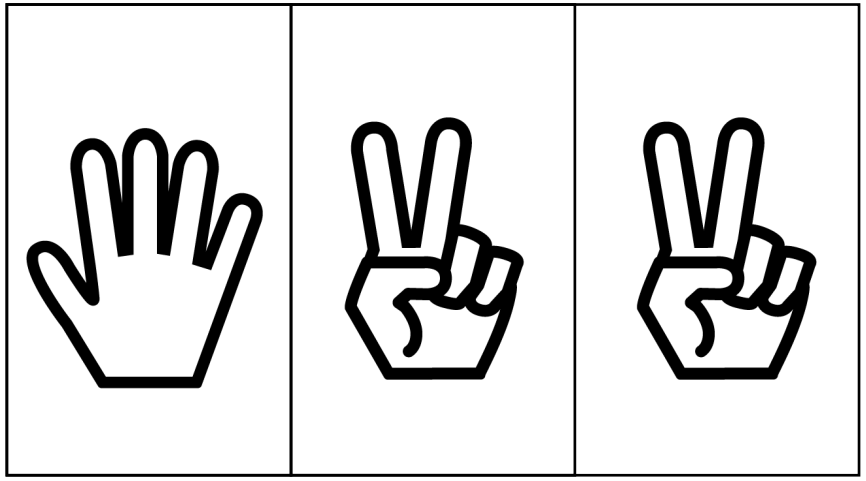

勝った方に丸をつけましょう。

©慶楓会 / 株式会社CH kids　本紙の複製、電子化、紙媒体や電子媒体への掲載、他者への譲渡、その他の頒布行為ならびに会員外の方の使用を固く禁じます。

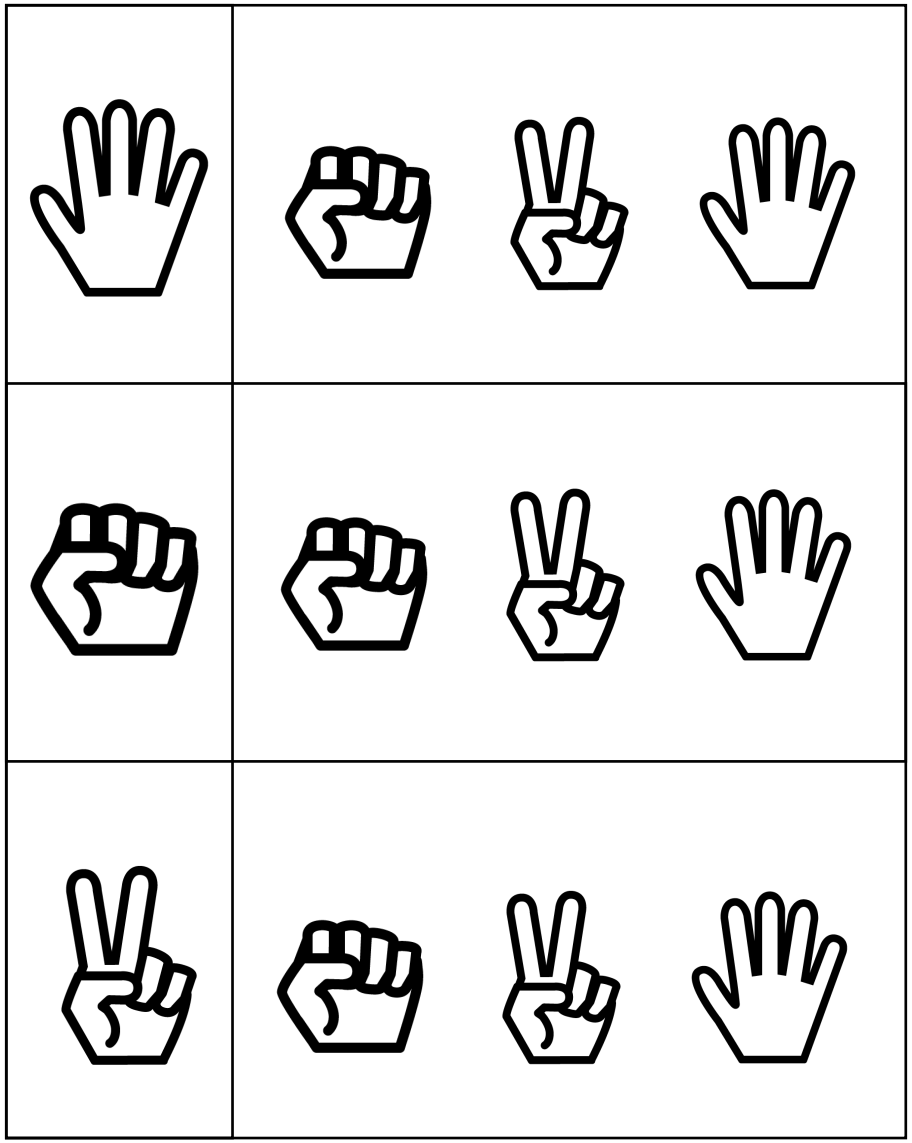

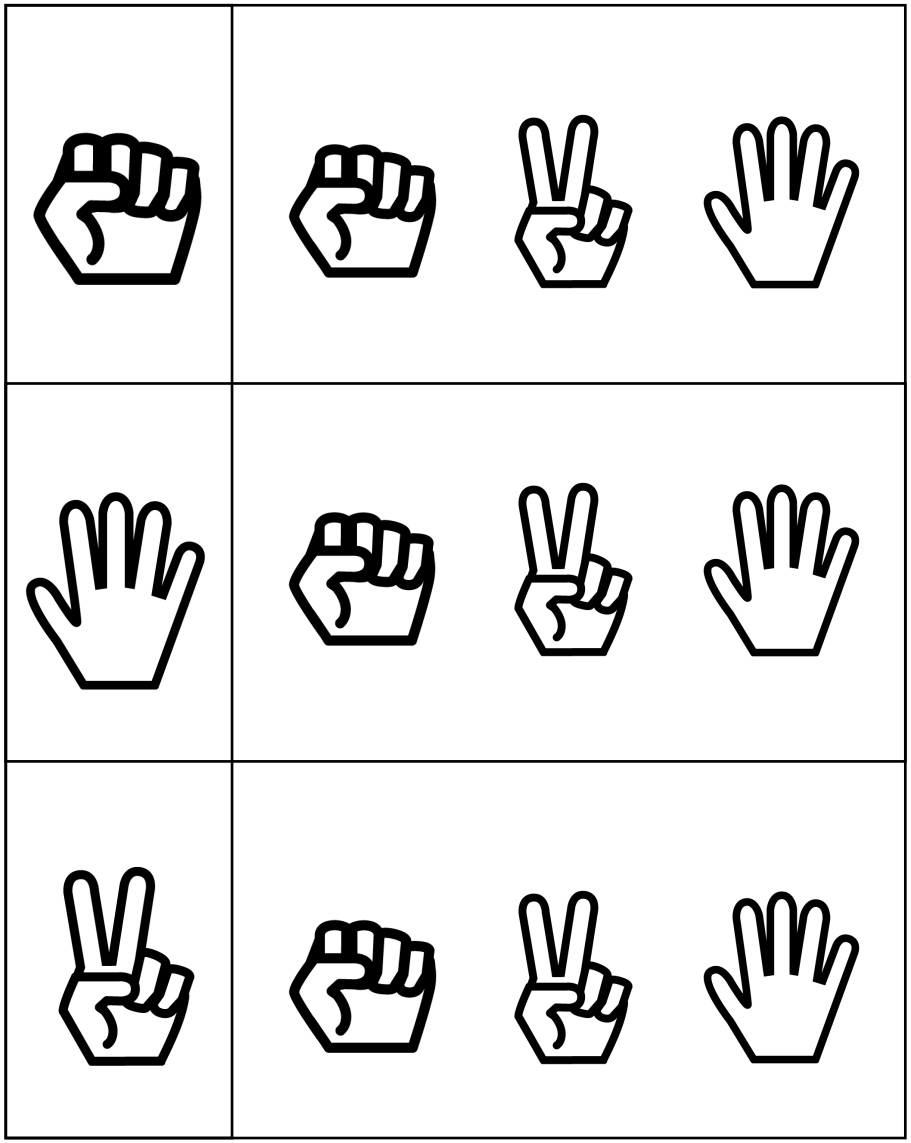

勝つ手に丸をつけましょう。負ける手に×をつけましょう。

小受C-5　じゃんけん　©慶楓会 / 株式会社CH kids　本紙の複製、電子化、紙媒体や電子媒体への掲載、他者への譲渡、その他の頒布行為ならびに会員外の方の使用を固く禁じます。

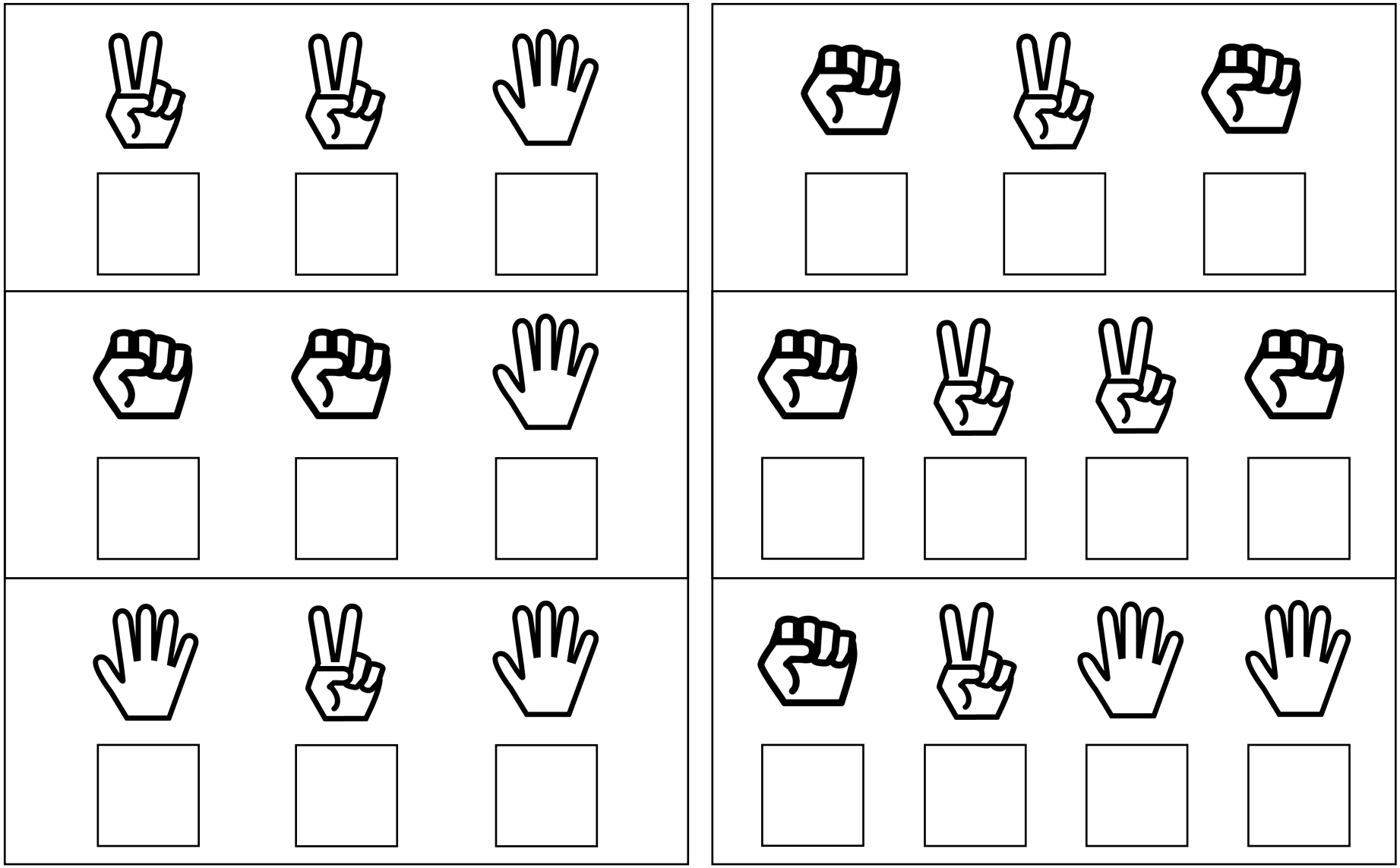

勝つ手の下のお部屋に丸を描きましょう。あいこの場合には、全部の手の下に三角を描きましょう。

©慶楓会 / 株式会社CH kids　本紙の複製、電子化、紙媒体や電子媒体への掲載、他者への譲渡、その他の頒布行為ならびに会員外の方の使用を固く禁じます。

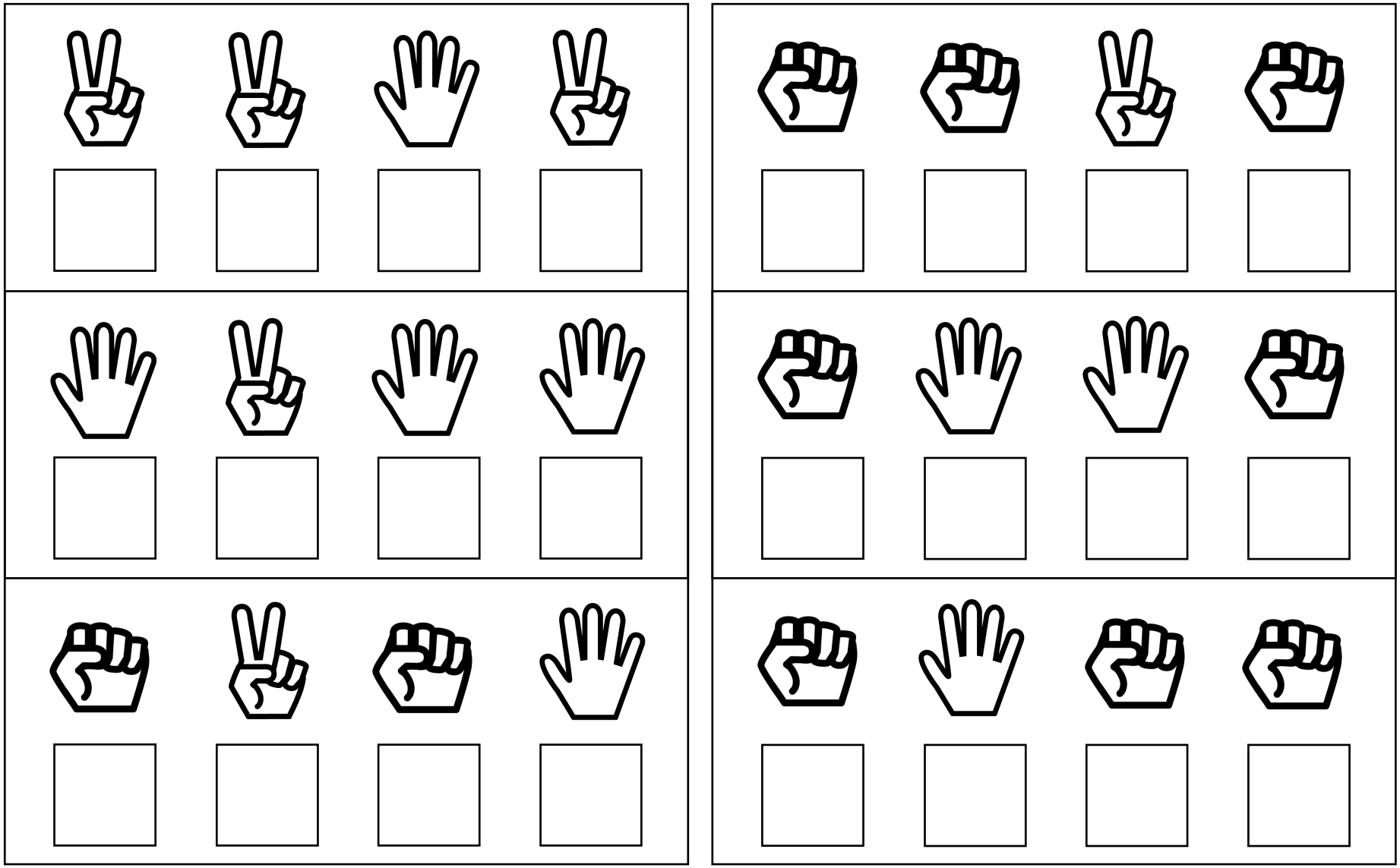

勝つ手の下のお部屋に丸を描きましょう。あいこの場合には、全部の手の下に三角を描きましょう。

©慶楓会 / 株式会社CH kids　本紙の複製、電子化、紙媒体や電子媒体への掲載、他者への譲渡、その他の頒布行為ならびに会員外の方の使用を固く禁じます。

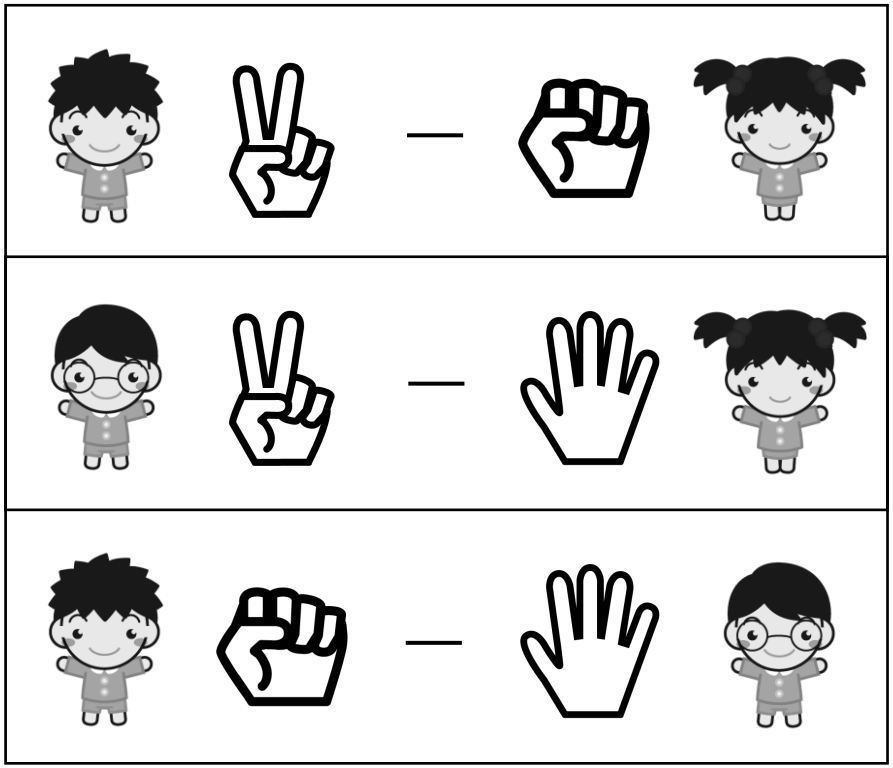

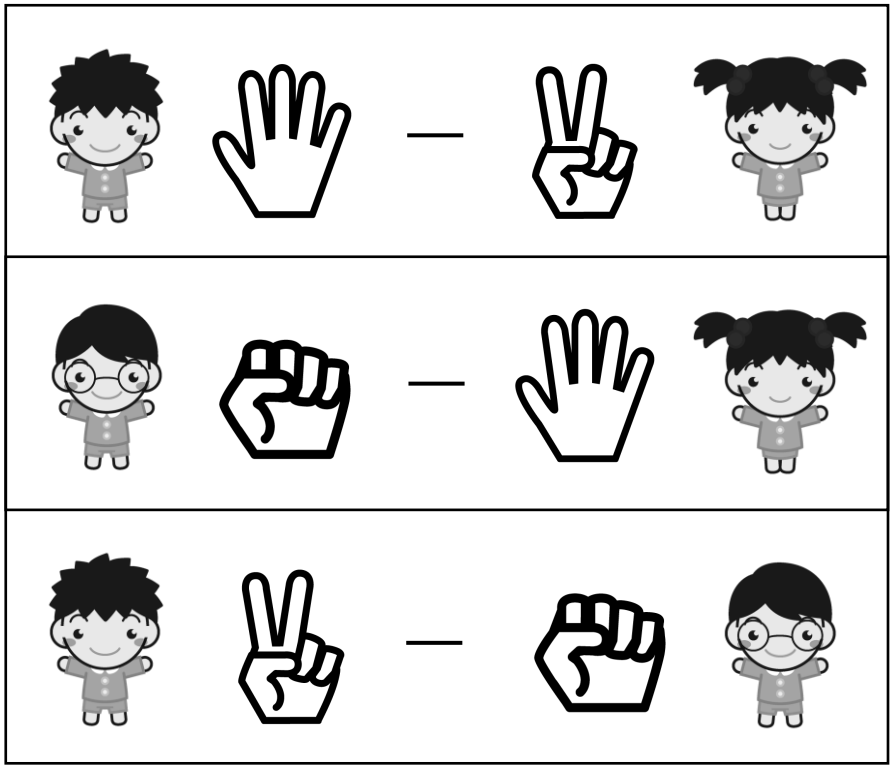

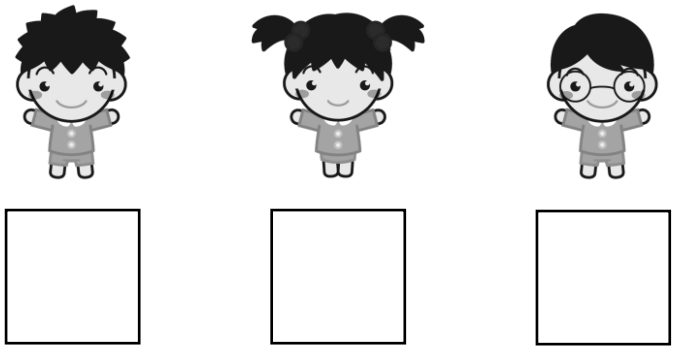

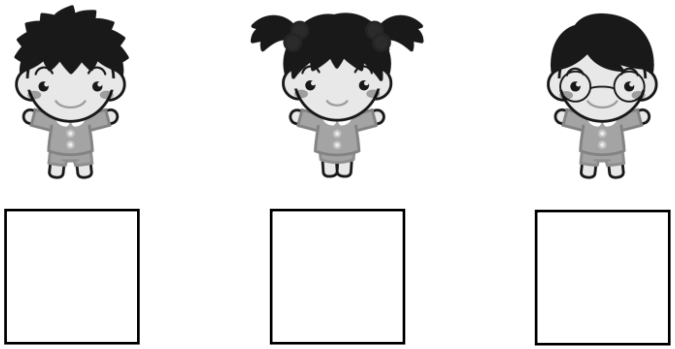

一番勝った人の下のお部屋に丸、二番目に三角、三番目に×を描きましょう。 勝ち順：左ⅢⅡⅠ／左ⅢⅠⅡ

©慶楓会 / 株式会社CH kids　本紙の複製、電子化、紙媒体や電子媒体への掲載、他者への譲渡、その他の頒布行為ならびに会員外の方の使用を固く禁じます。

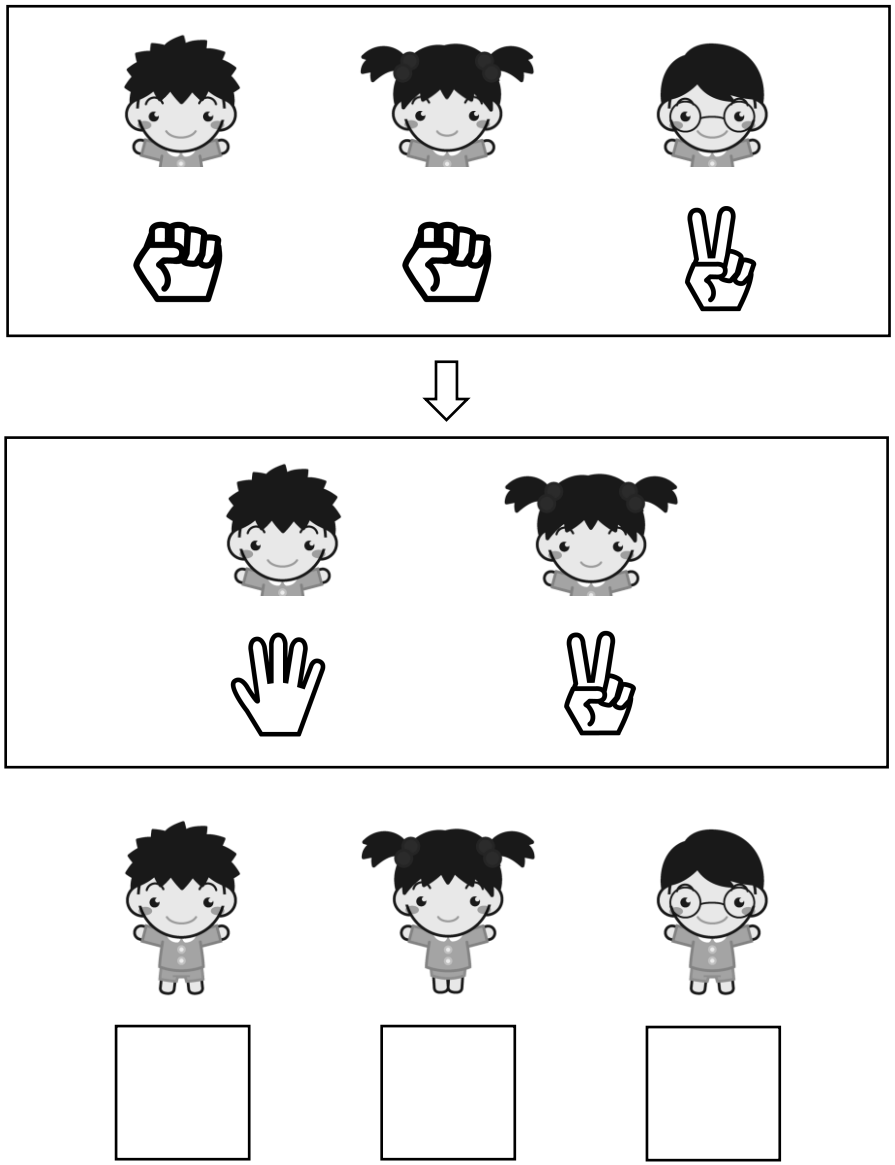

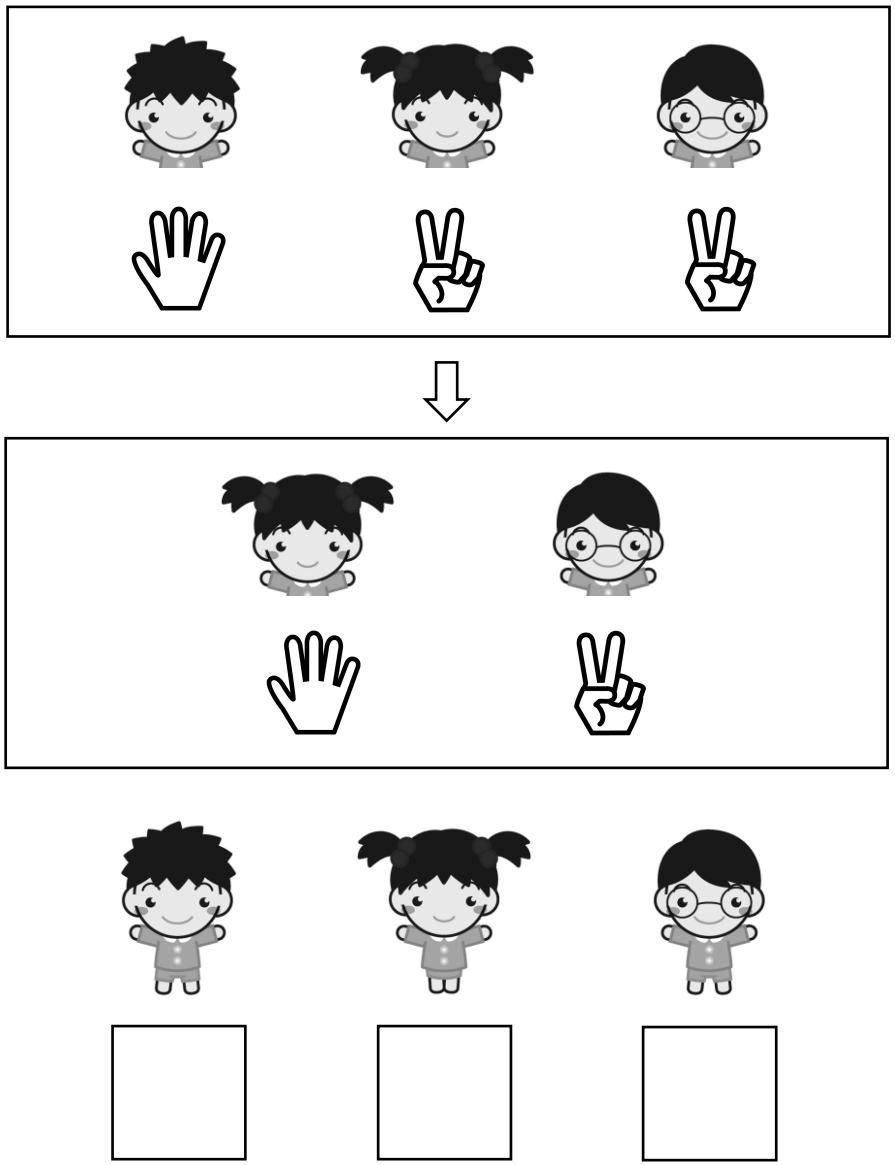

一番勝った人の下のお部屋に丸、二番目に三角、三番目に四角を描きましょう。 勝ち順：左Ⅱ Ⅰ Ⅲ／右Ⅲ Ⅱ Ⅰ

©慶楓会 / 株式会社CH kids　本紙の複製、電子化、紙媒体や電子媒体への掲載、他者への譲渡、その他の頒布行為ならびに会員外の方の使用を固く禁じます。

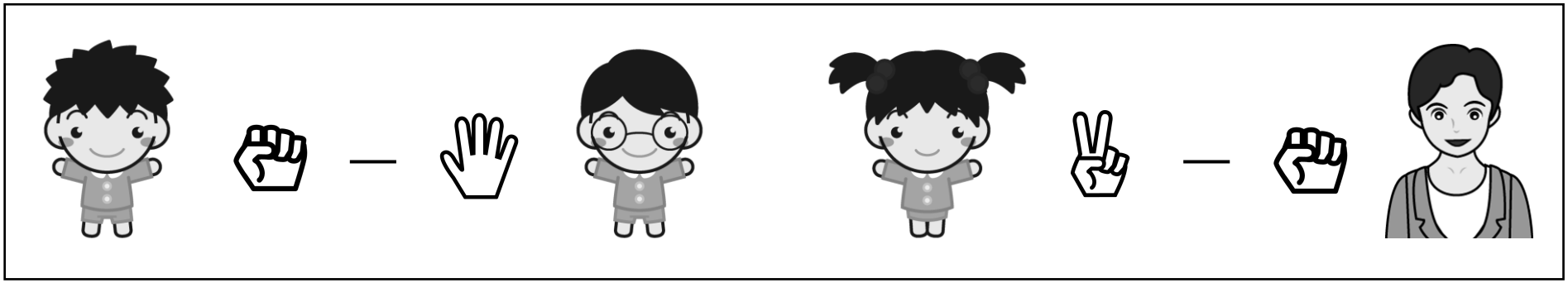

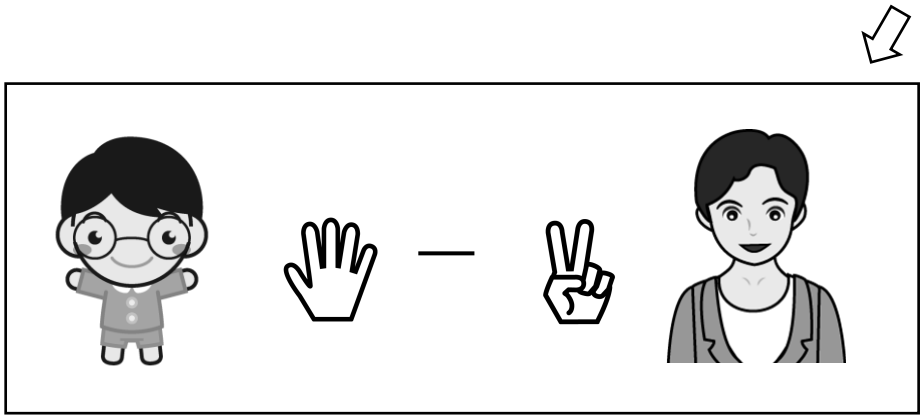

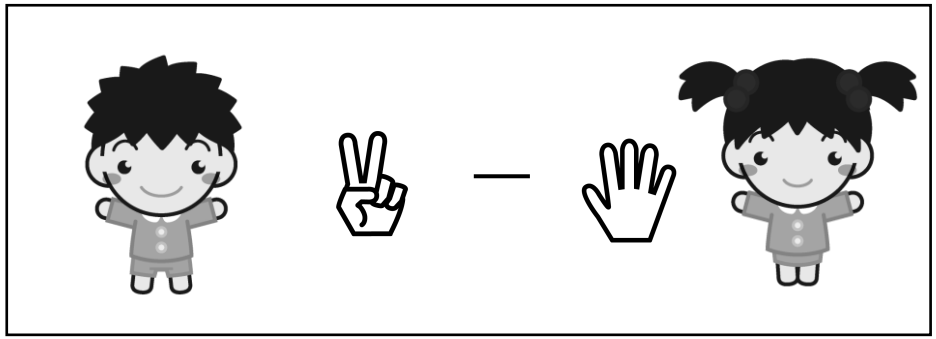

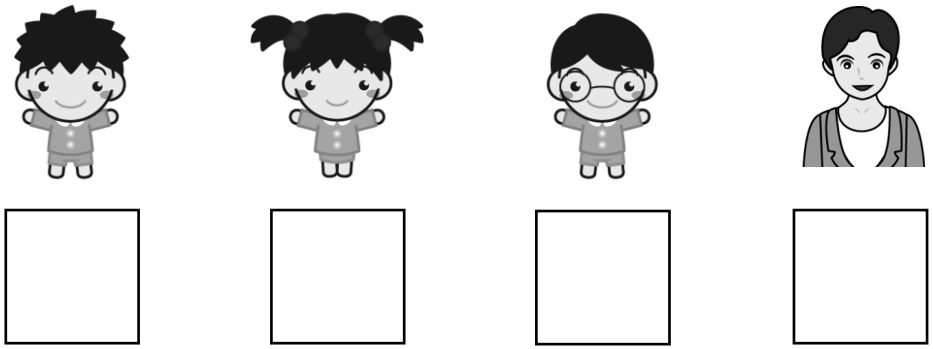

一番勝った人の下のお部屋に丸、二番目に三角、三番目に四角、四番目に×を描きましょう。 勝ち順：ⅢⅣⅡⅠ

©慶楓会 / 株式会社CH kids　本紙の複製、電子化、紙媒体や電子媒体への掲載、他者への譲渡、その他の頒布行為ならびに会員外の方の使用を固く禁じます。

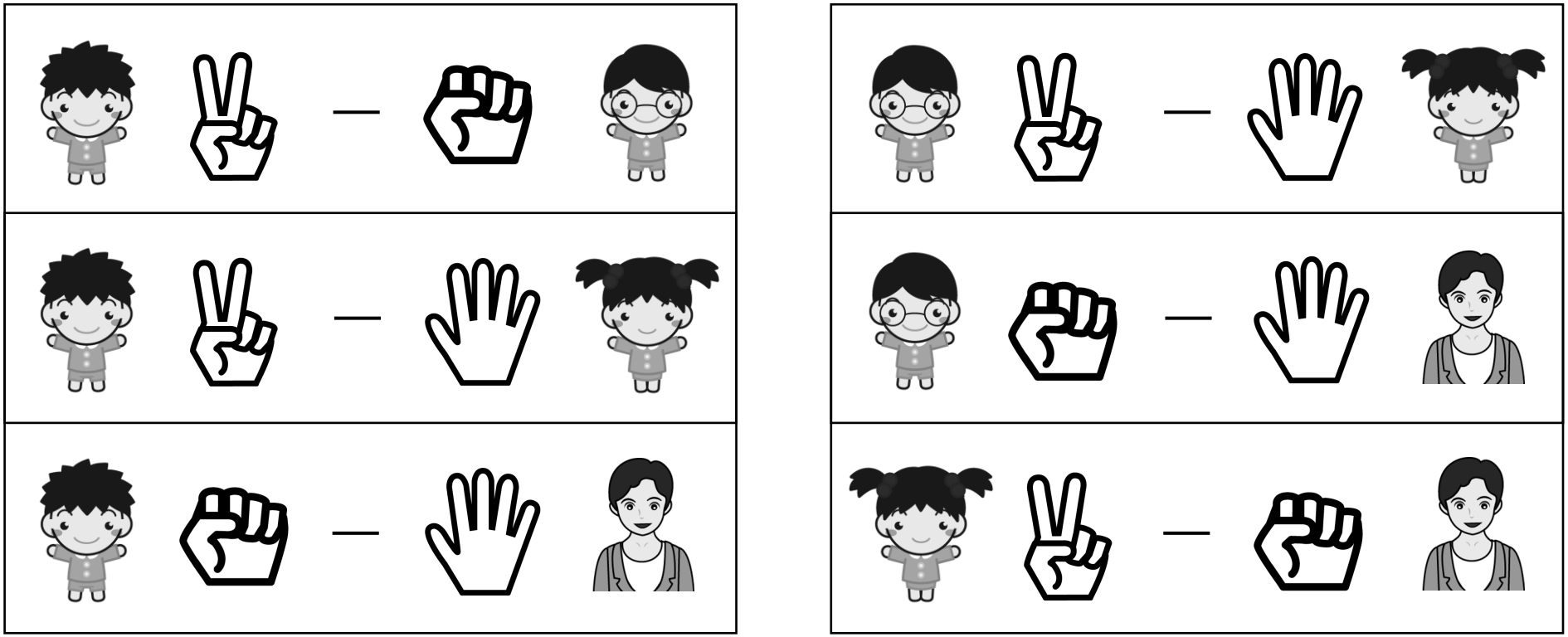

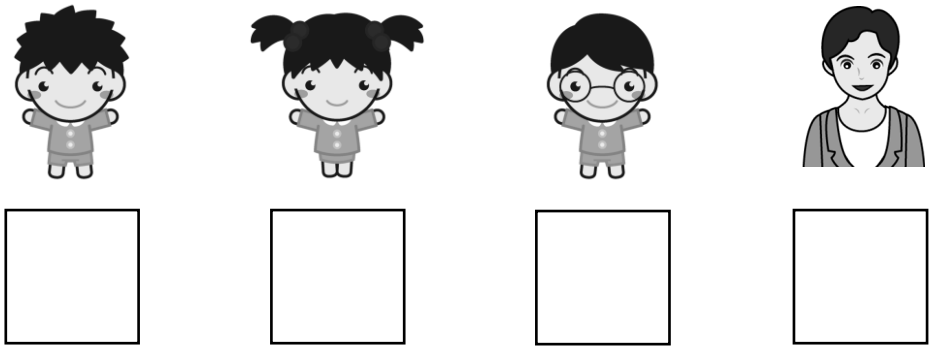

一番勝った人の下のお部屋に丸、二番目に三角、三番目に四角、四番目に×を描きましょう。 勝ち順：ⅢⅣⅡⅠ

©慶楓会 / 株式会社CH kids　本紙の複製、電子化、紙媒体や電子媒体への掲載、他者への譲渡、その他の頒布行為ならびに会員外の方の使用を固く禁じます。

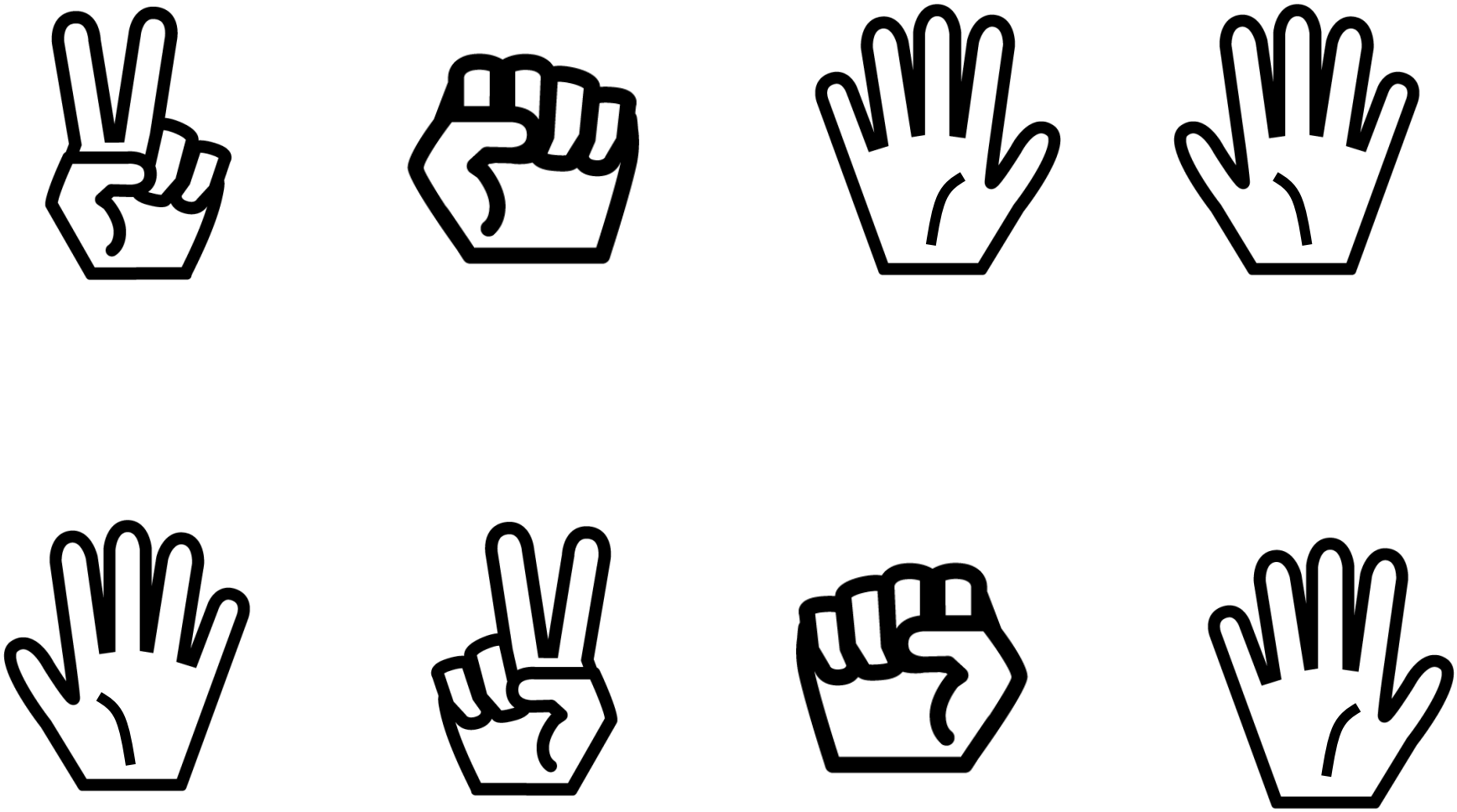

この中で、右手に丸をつけましょう。

©慶楓会 / 株式会社CH kids　本紙の複製、電子化、紙媒体や電子媒体への掲載、他者への譲渡、その他の頒布行為ならびに会員外の方の使用を固く禁じます。

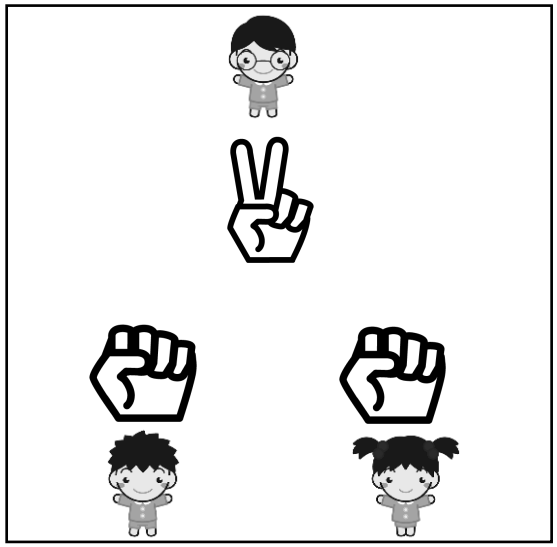

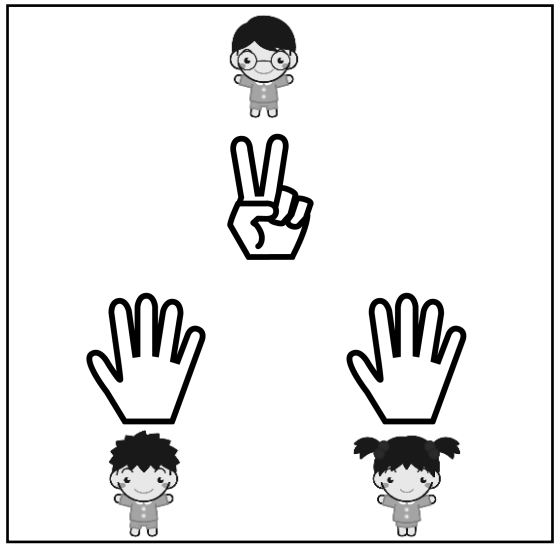

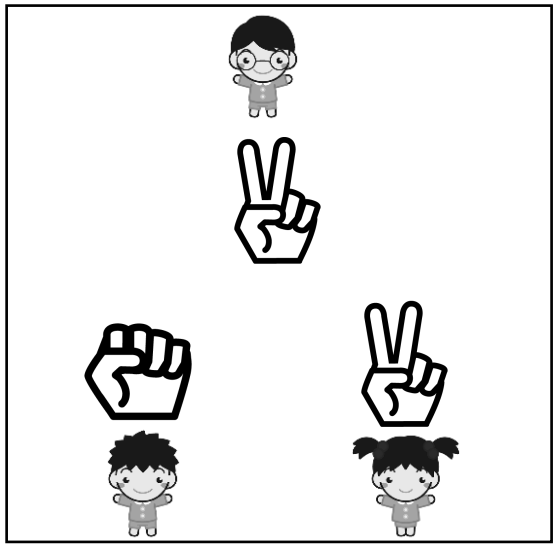

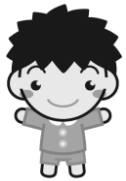

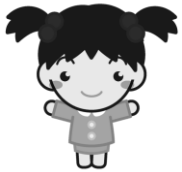

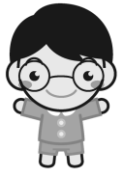

みんなで３回ジャンケンをすると、次の通りになりました。それぞれの子は、何回ずつ勝ちましたか。勝った数だけ、その子のお部屋に丸を描きましょう。１回も勝たなかった人には、何も描きません。ⅡＩＩ

©慶楓会 / 株式会社CH kids　本紙の複製、電子化、紙媒体や電子媒体への掲載、他者への譲渡、その他の頒布行為ならびに会員外の方の使用を固く禁じます。

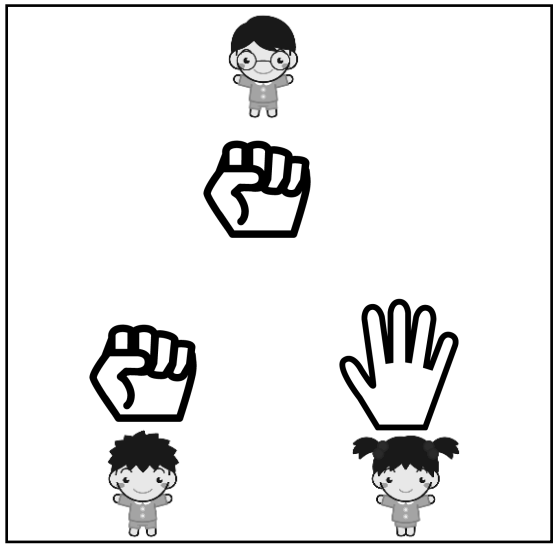

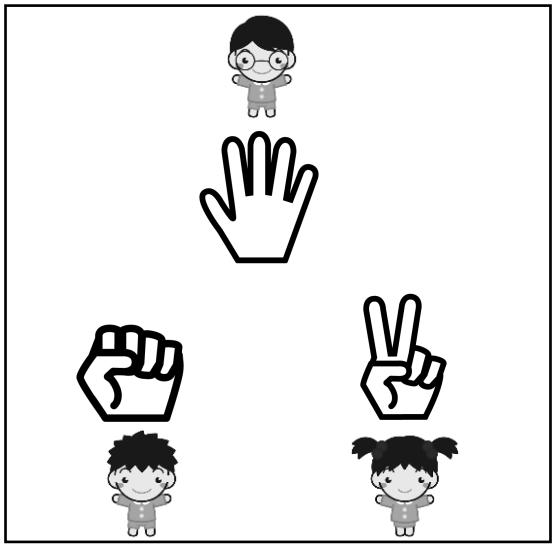

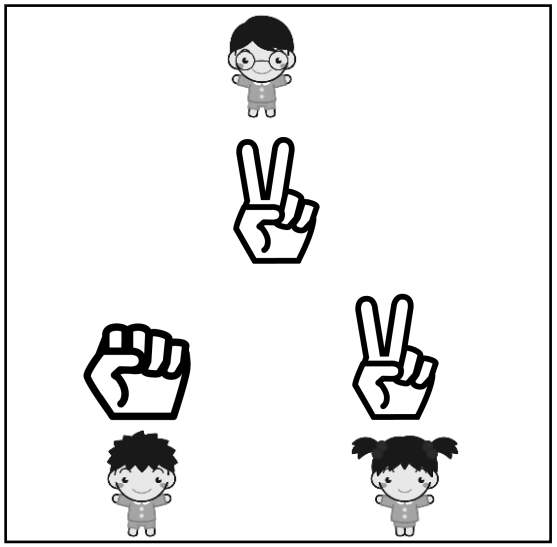

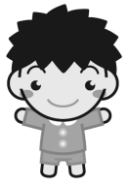

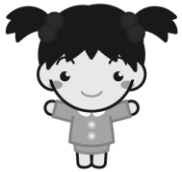

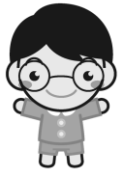

みんなで３回ジャンケンをすると、次の通りになりました。それぞれの子は、何回ずつ勝ちましたか。勝った数だけ、その子のお部屋に丸を描きましょう。１回も勝たなかった人には、何も描きません。ＩＩ０

©慶楓会 / 株式会社CH kids　本紙の複製、電子化、紙媒体や電子媒体への掲載、他者への譲渡、その他の頒布行為ならびに会員外の方の使用を固く禁じます。

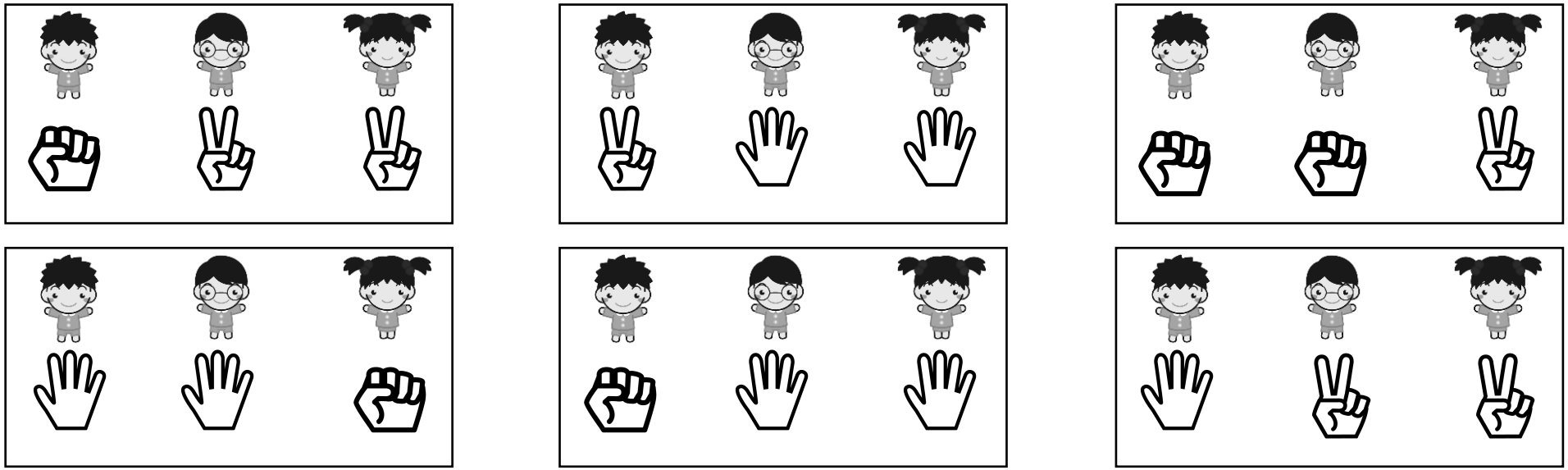

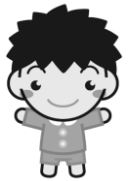

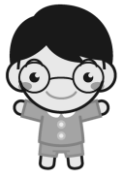

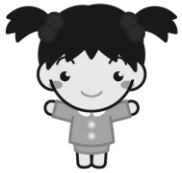

みんなで６回ジャンケンをすると、次の通りになりました。それぞれの子は、何回ずつ勝ちましたか。勝った数だけ、その子のお部屋に丸を描きましょう。１回も勝たなかった人には、何も描きません。ⅣⅣⅡ

©慶楓会 / 株式会社CH kids　本紙の複製、電子化、紙媒体や電子媒体への掲載、他者への譲渡、その他の頒布行為ならびに会員外の方の使用を固く禁じます。

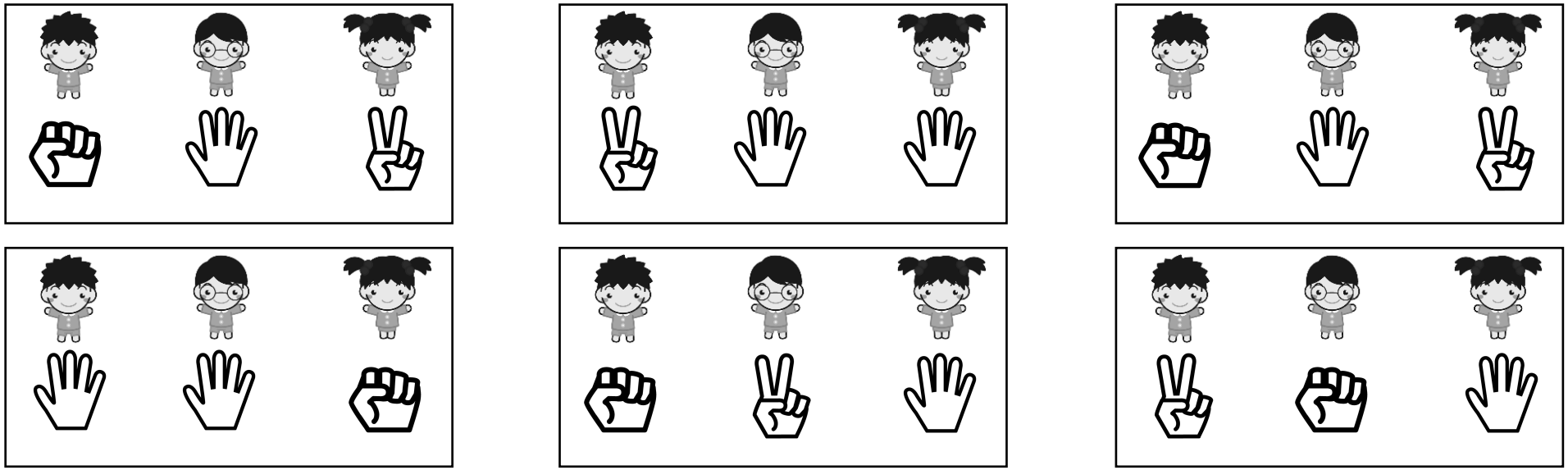

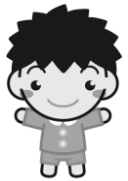

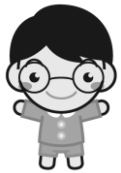

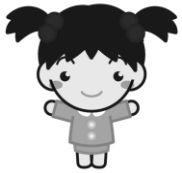

みんなで６回ジャンケンをすると、次の通りになりました。それぞれの子は、何回ずつ勝ちましたか。勝った数だけ、その子のお部屋に丸を描きましょう。１回も勝たなかった人には、何も描きません。ⅡＩ０

©慶楓会 / 株式会社CH kids　本紙の複製、電子化、紙媒体や電子媒体への掲載、他者への譲渡、その他の頒布行為ならびに会員外の方の使用を固く禁じます。

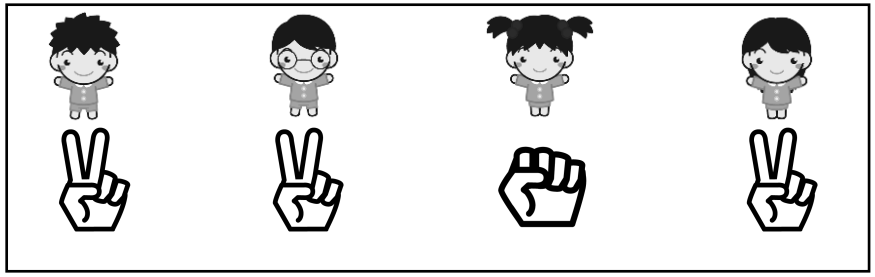

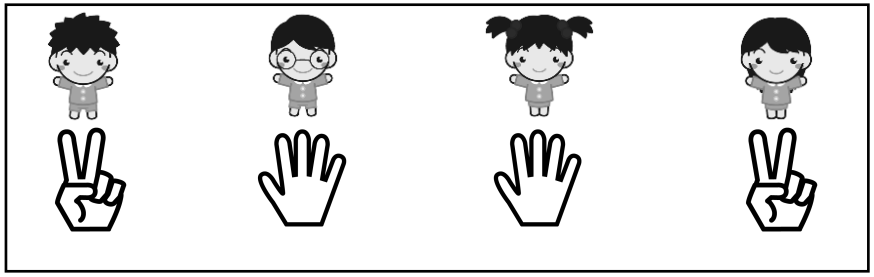

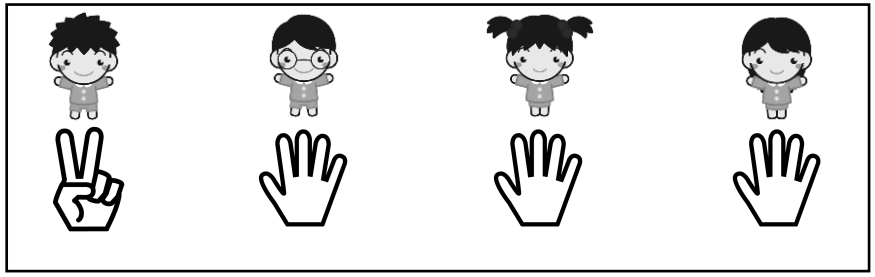

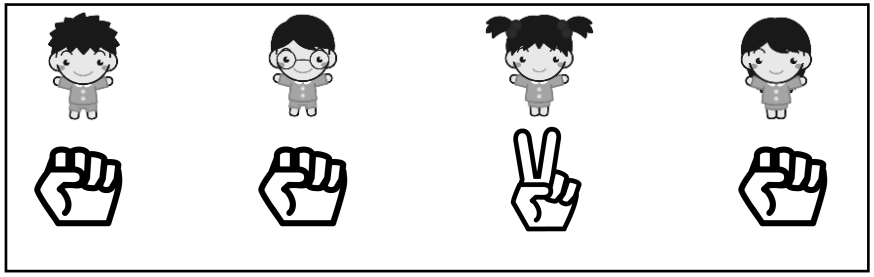

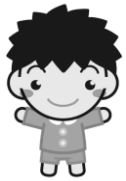

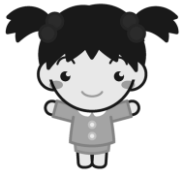

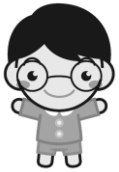

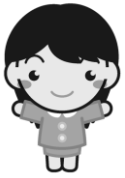

みんなで４回ジャンケンをすると、次の通りになりました。それぞれの子は、何回ずつ勝ちましたか。勝った数だけ、その子のお部屋に丸を描きましょう。１回も勝たなかった人には、何も描きません。ⅢⅠⅠⅡ

©慶楓会 / 株式会社CH kids　本紙の複製、電子化、紙媒体や電子媒体への掲載、他者への譲渡、その他の頒布行為ならびに会員外の方の使用を固く禁じます。

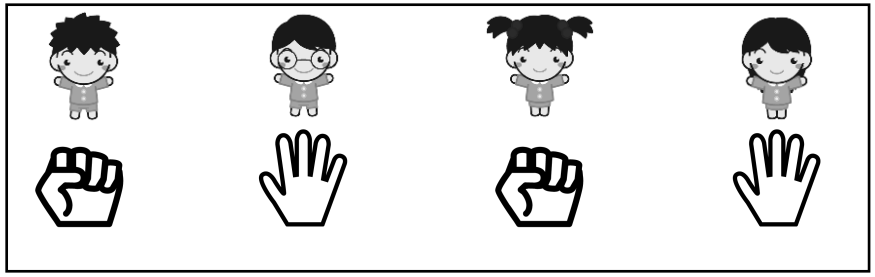

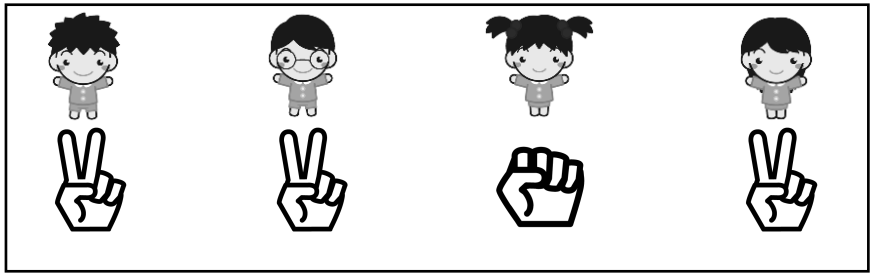

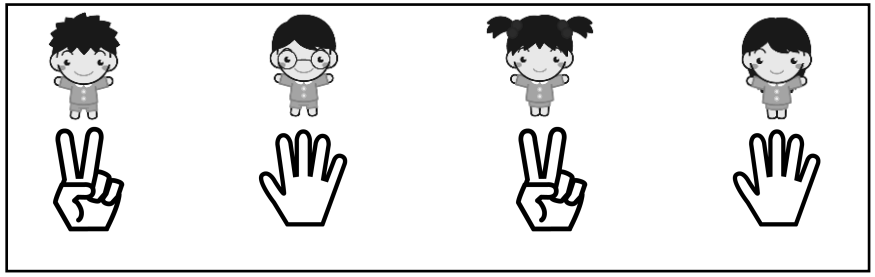

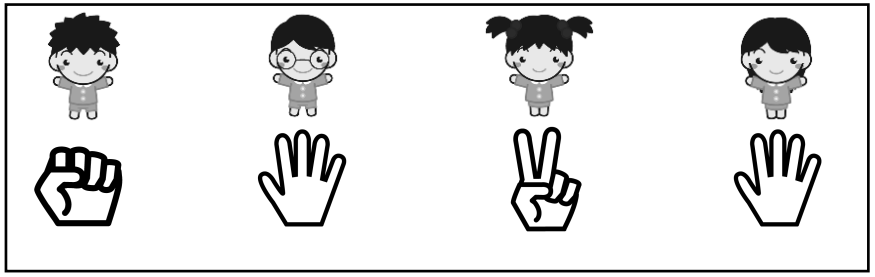

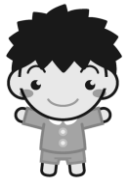

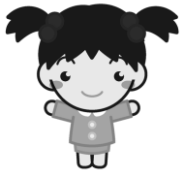

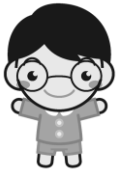

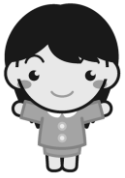

みんなで４回ジャンケンをすると、次の通りになりました。それぞれの子は、何回ずつ勝ちましたか。勝った数だけ、その子のお部屋に丸を描きましょう。１回も勝たなかった人には、何も描きません。ⅠⅠⅢⅠ

©慶楓会 / 株式会社CH kids　本紙の複製、電子化、紙媒体や電子媒体への掲載、他者への譲渡、その他の頒布行為ならびに会員外の方の使用を固く禁じます。

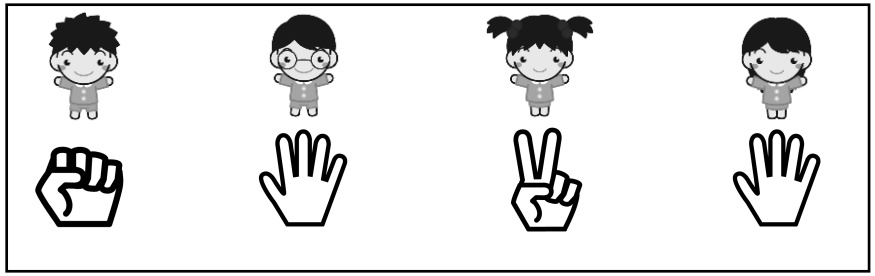

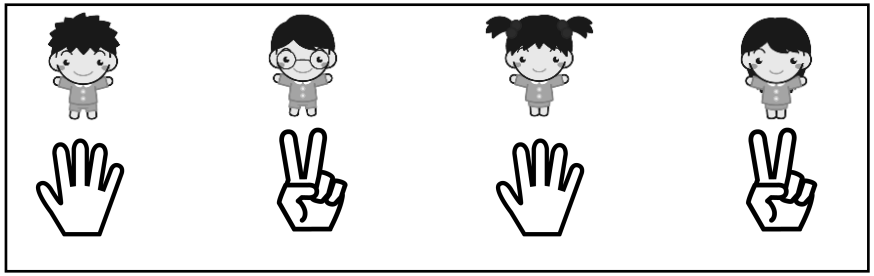

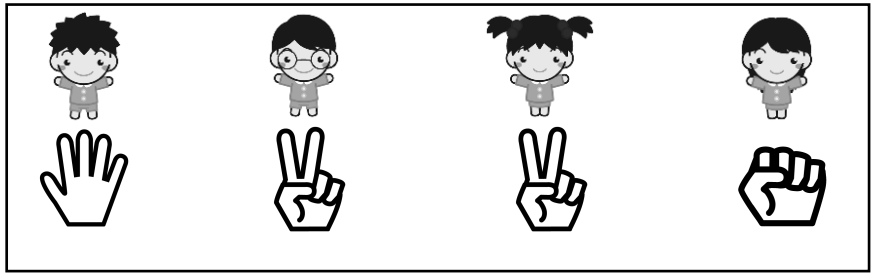

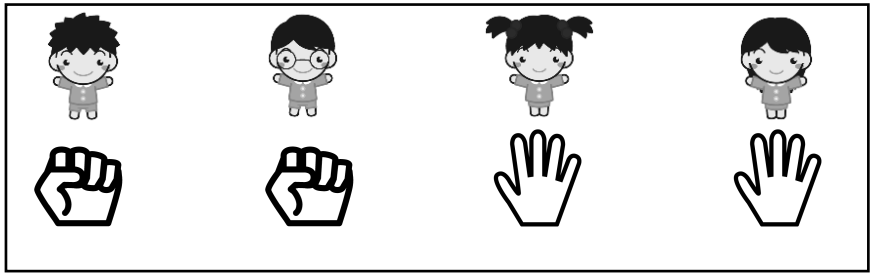

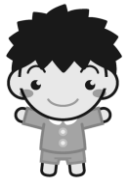

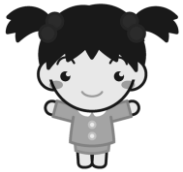

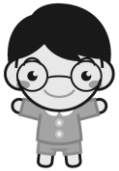

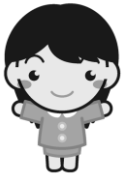

みんなで４回ジャンケンをすると、次の通りになりました。それぞれの子は、何回ずつ勝ちましたか。勝った数だけ、その子のお部屋に丸を描きましょう。１回も勝たなかった人には、何も描きません。0ⅠⅠⅡ

©慶楓会 / 株式会社CH kids　本紙の複製、電子化、紙媒体や電子媒体への掲載、他者への譲渡、その他の頒布行為ならびに会員外の方の使用を固く禁じます。

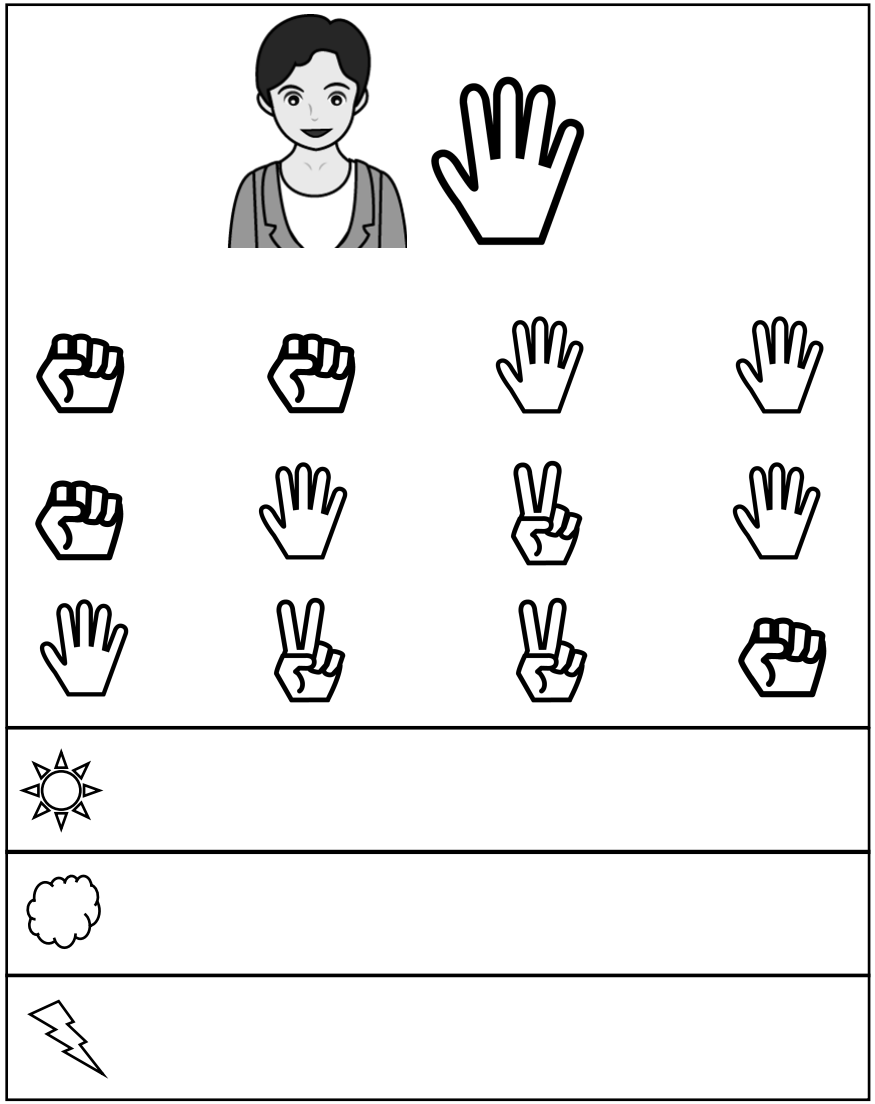

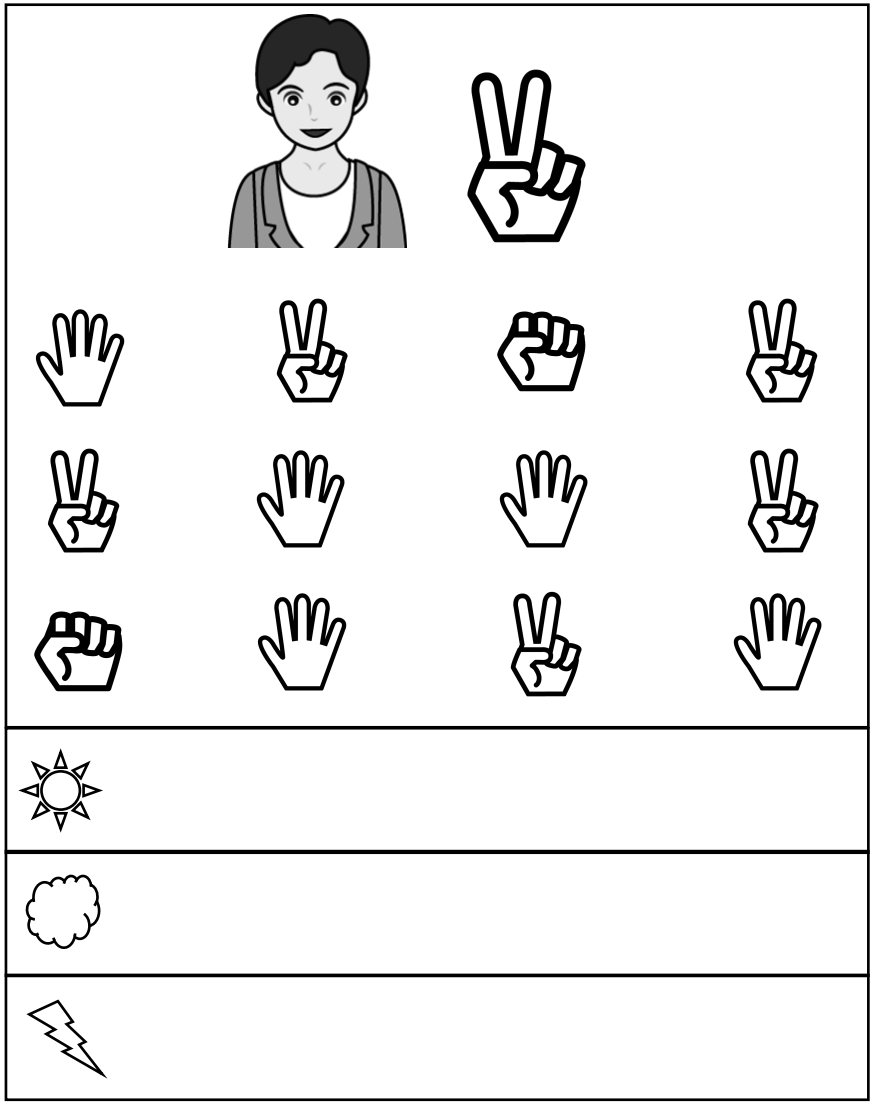

先生と子どもたちがじゃんけんをしています。先生に勝った人の数だけ丸を太陽のお部屋に、あいこの人の数だけ三角を雲のお部屋に、負けた人の数だけ×を雷のお部屋に描きましょう。Ⅲ▽Ⅳ／Ⅱ▽▽

©慶楓会 / 株式会社CH kids　本紙の複製、電子化、紙媒体や電子媒体への掲載、他者への譲渡、その他の頒布行為ならびに会員外の方の使用を固く禁じます。

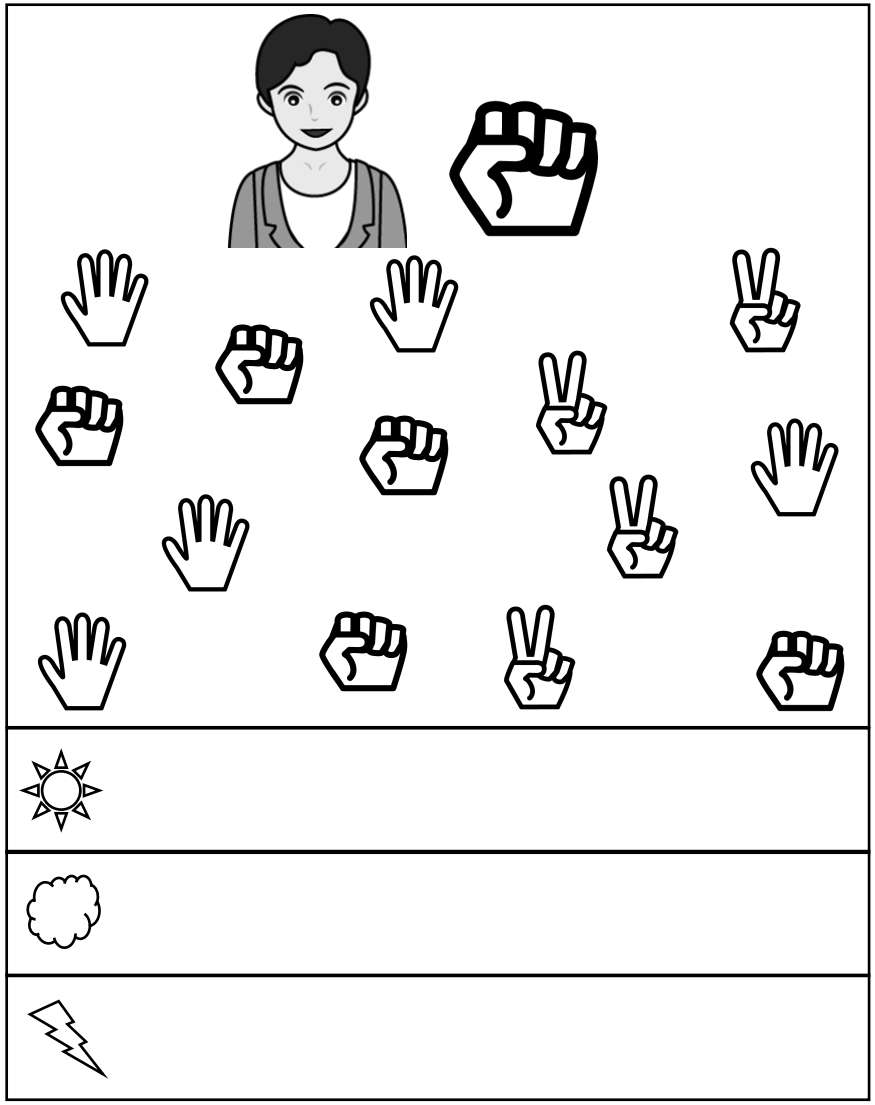

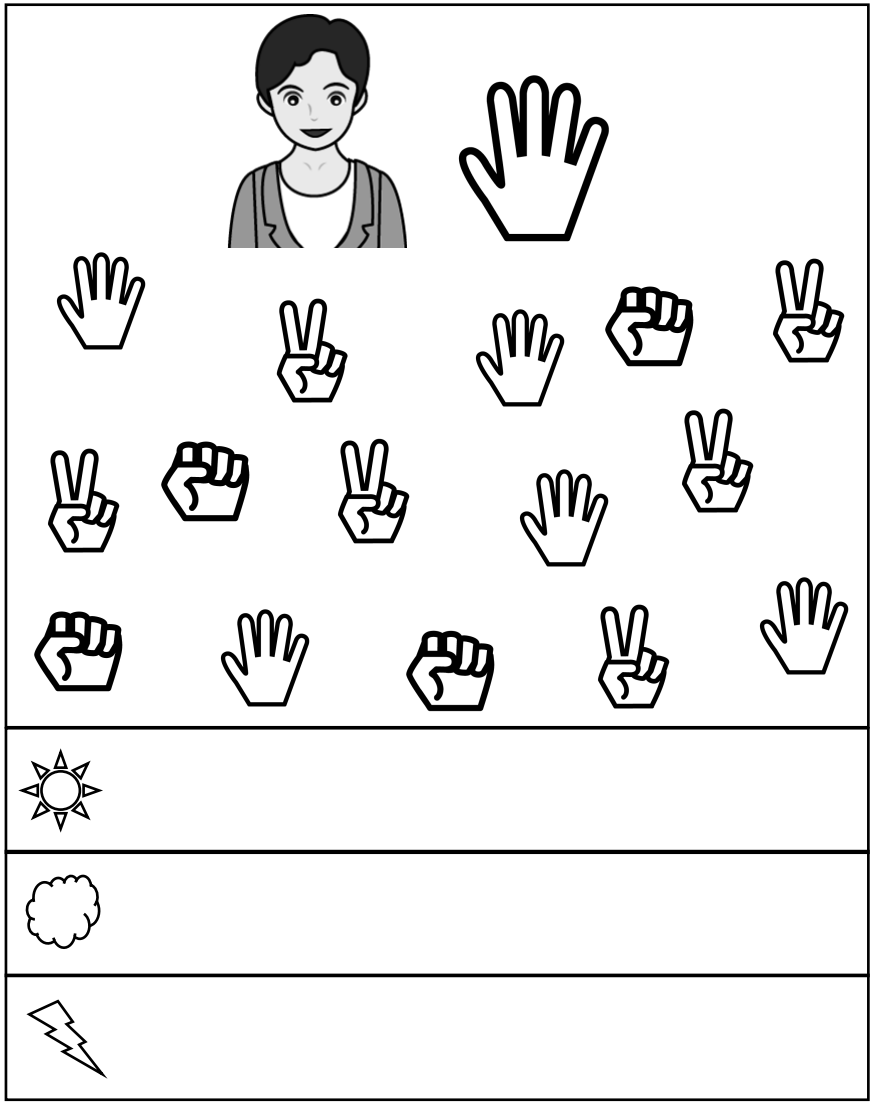

先生と子どもたちがじゃんけんをしています。先生に勝った人の数だけ丸を太陽のお部屋に、あいこの人の数だけ三角を雲のお部屋に、負けた人の数だけ×を雷のお部屋に描きましょう。ⅤⅤⅣ／ⅥⅤⅣ

©慶楓会 / 株式会社CH kids　本紙の複製、電子化、紙媒体や電子媒体への掲載、他者への譲渡、その他の頒布行為ならびに会員外の方の使用を固く禁じます。

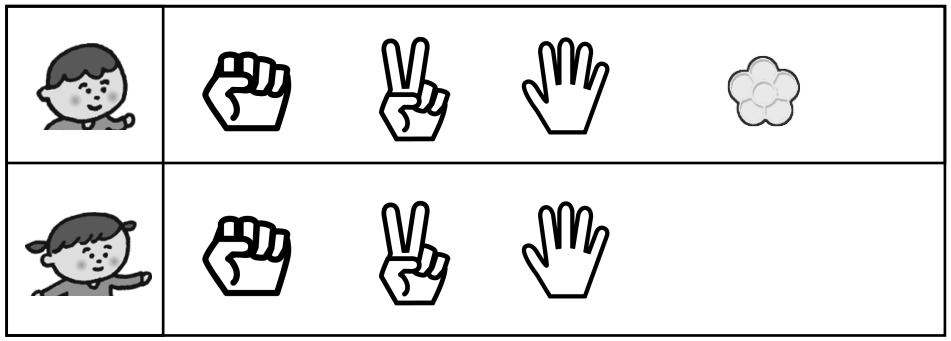

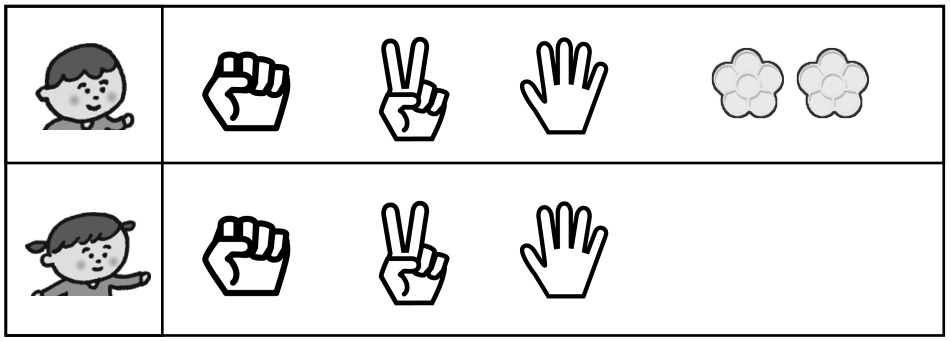

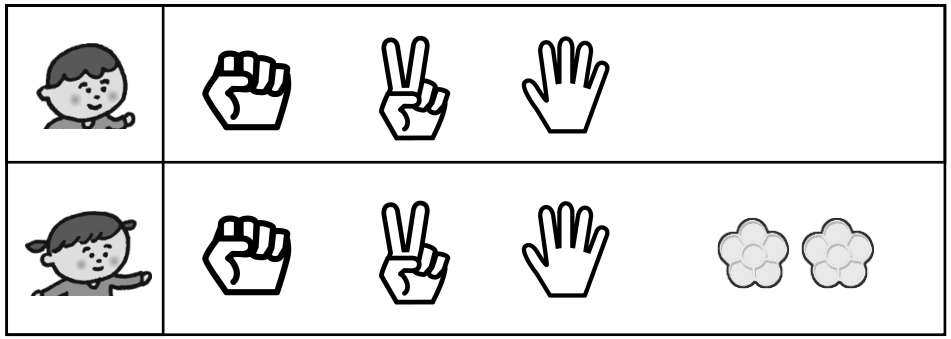

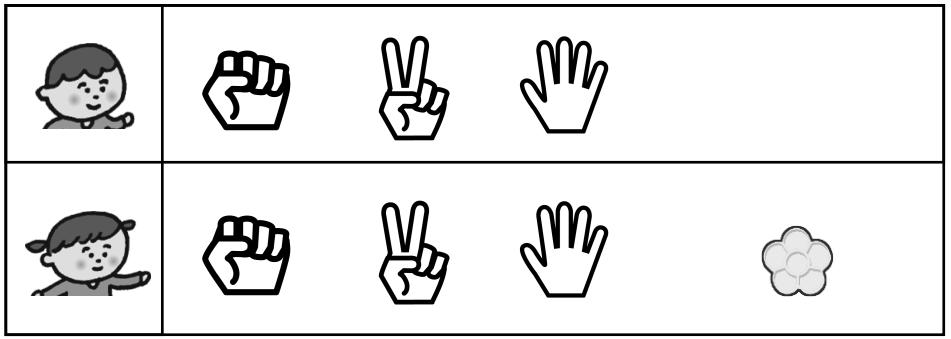

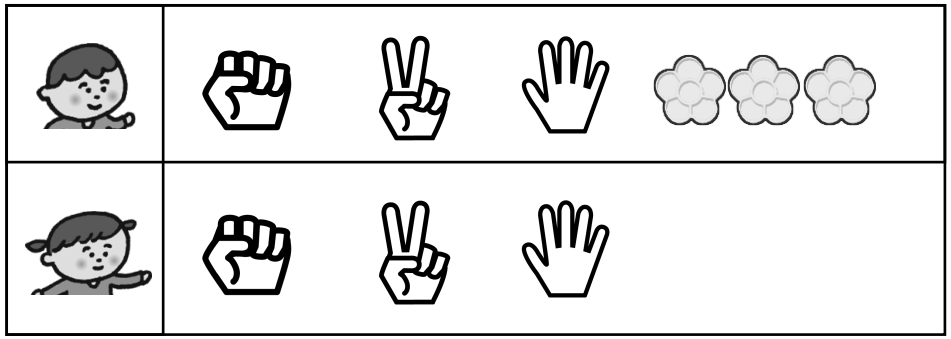

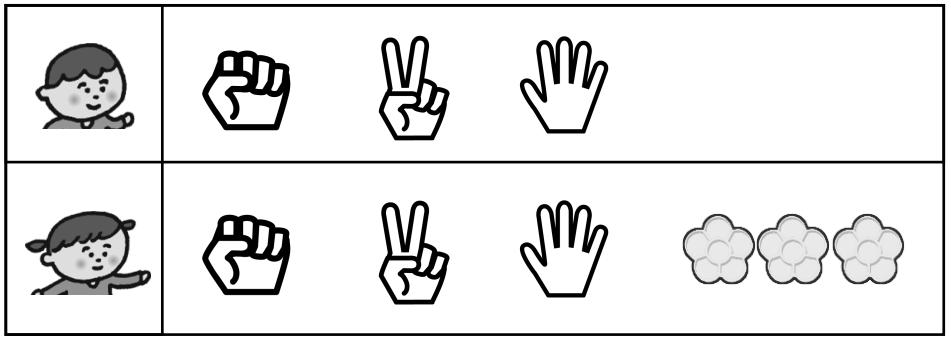

じゃんけんでグーで勝つと１つ、チョキで勝つと２つ、パーで勝つと３つ、おはじきをもらえます。もらったおはじきの数を見て、それぞれがどの手を出したのかを考え、その手に丸をつけましょう。

©慶楓会 / 株式会社CH kids　本紙の複製、電子化、紙媒体や電子媒体への掲載、他者への譲渡、その他の頒布行為ならびに会員外の方の使用を固く禁じます。

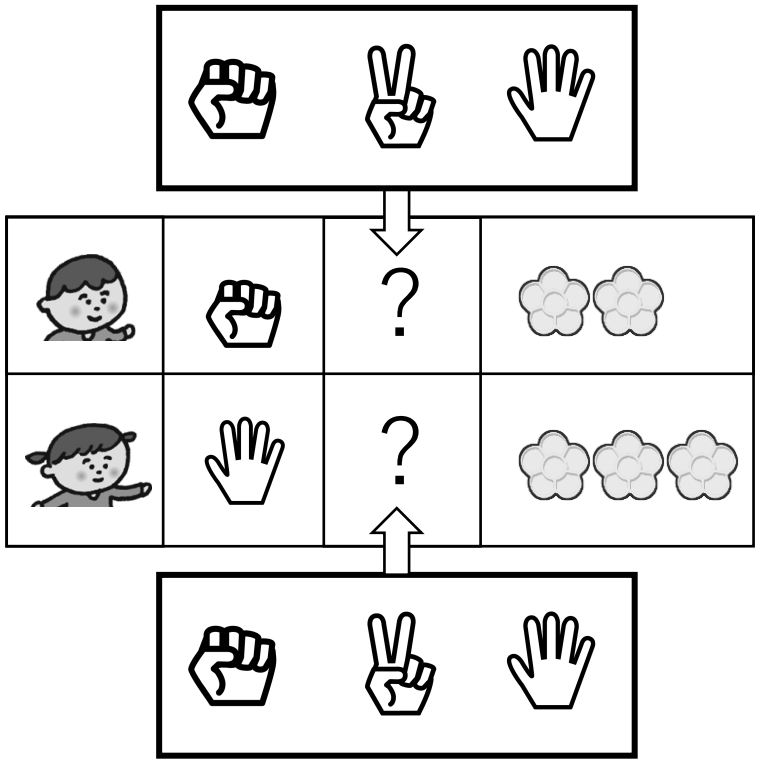

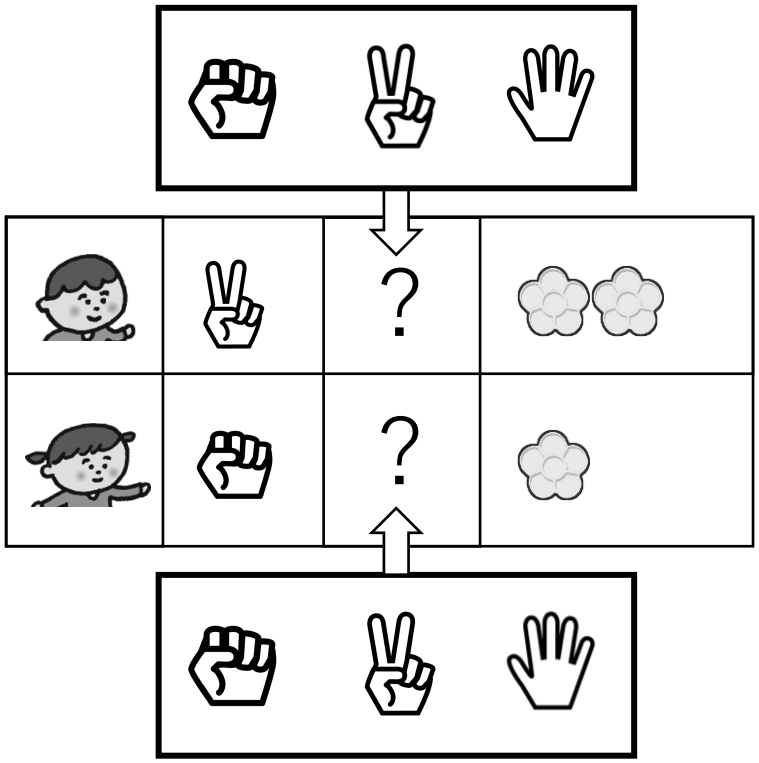

じゃんけんでグーで勝つと１つ、チョキで勝つと２つ、パーで勝つと３つ、おはじきをもらえます。もらったおはじきの数を見て、空いているところでは、それぞれがどの手を出したのかを考え、その手に丸をつけましょう。中右／中右

©慶楓会 / 株式会社CH kids　本紙の複製、電子化、紙媒体や電子媒体への掲載、他者への譲渡、その他の頒布行為ならびに会員外の方の使用を固く禁じます。

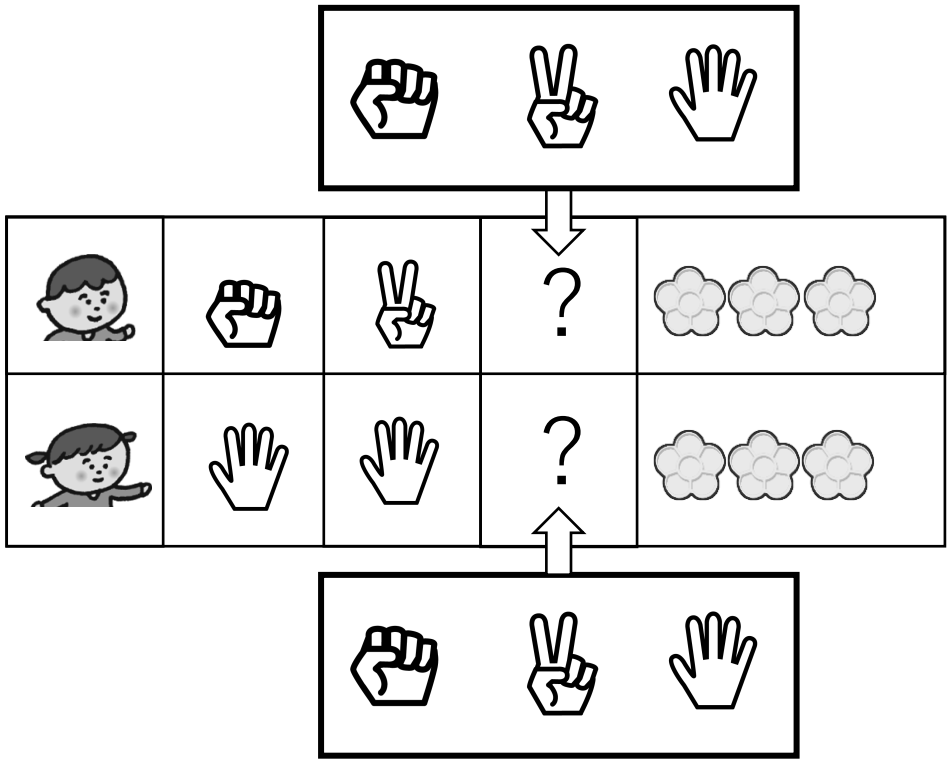

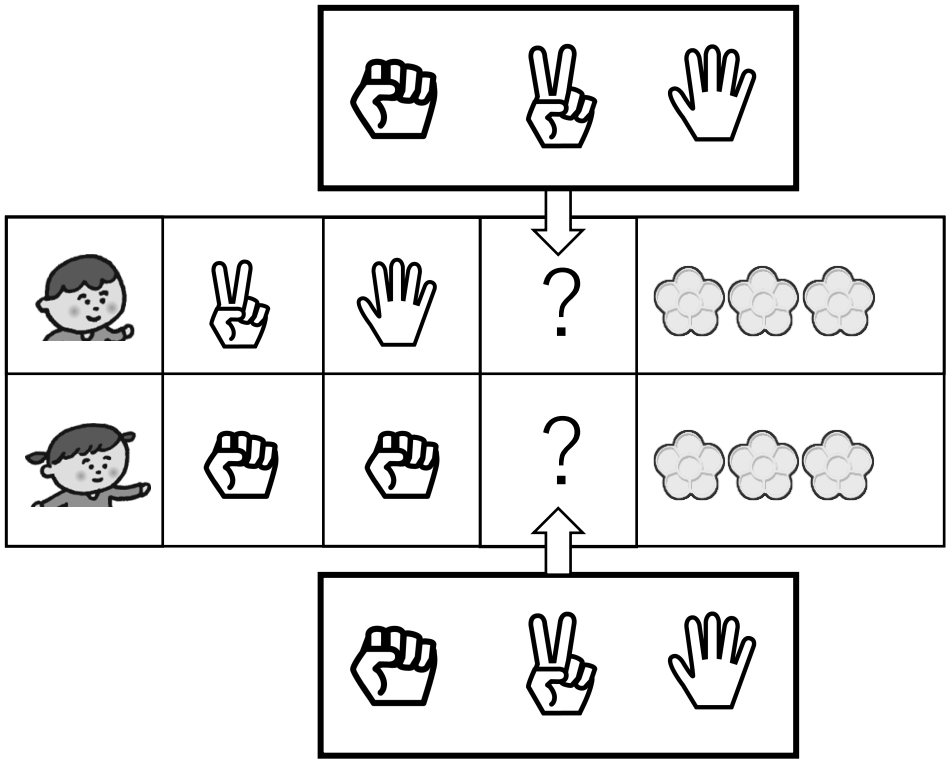

じゃんけんでグーで勝つと１つ、チョキで勝つと２つ、パーで勝つと３つ、おはじきをもらえます。もらったおはじきの数を見て、空いているところでは、それぞれがどのを出したのかを考え、その手に丸をつけましょう。左中／右中

©慶楓会 / 株式会社CH kids　本紙の複製、電子化、紙媒体や電子媒体への掲載、他者への譲渡、その他の頒布行為ならびに会員外の方の使用を固く禁じます。

三人でじゃんけんをしたら、勝った人が二人で、負けた人が一人になったそうです。太線の中で、残りの人は何の手を出したのでしょうか。残りの人が出した手の横に、丸を描きましょう。

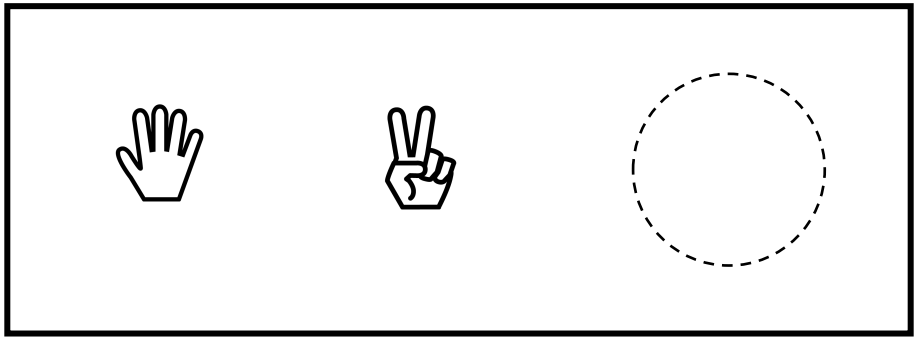

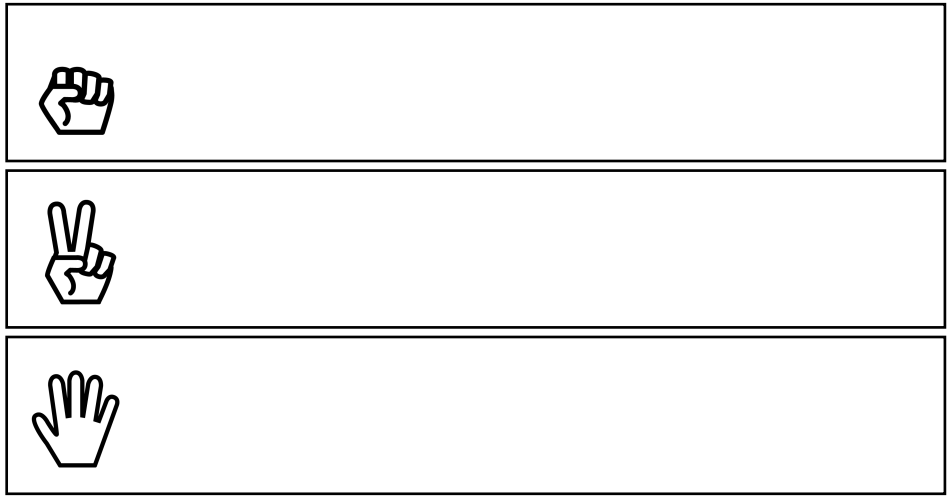

三人でじゃんけんをしたら、勝った人が一人で、負けた人が二人になったそうです。太線の中で、残りの人は何の手を出したのでしょうか。残りの人が出した手の横に、丸を描きましょう。

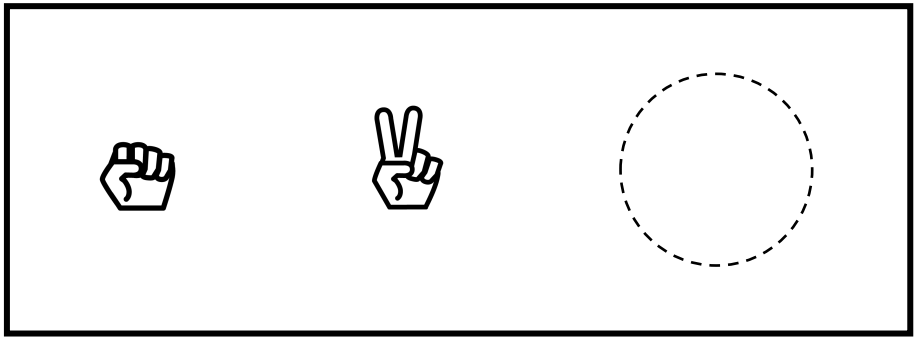

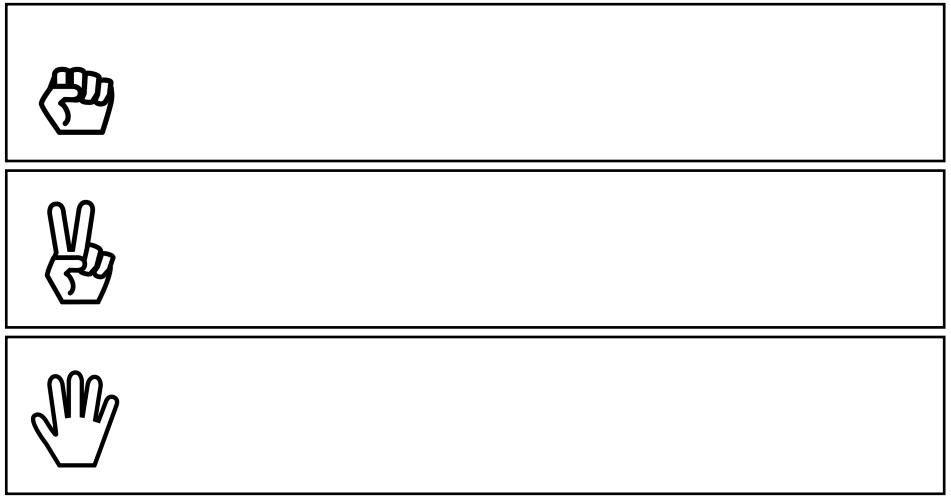

©慶楓会 / 株式会社CH kids　本紙の複製、電子化、紙媒体や電子媒体への掲載、他者への譲渡、その他の頒布行為ならびに会員外の方の使用を固く禁じます。

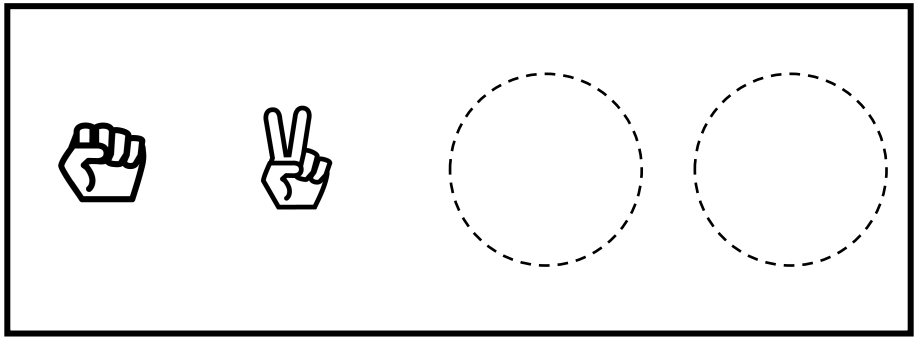

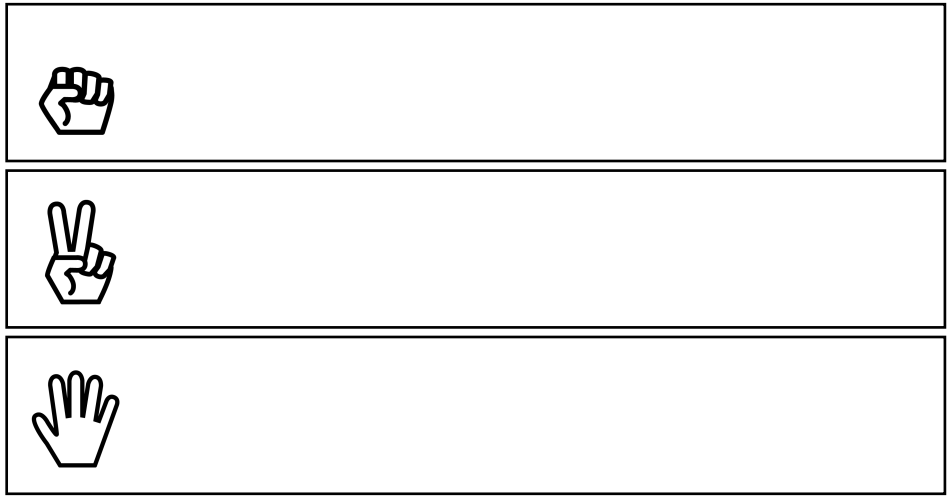

四人でじゃんけんをしたら、勝った人も負けた人も二人ずつになったそうです。太線の中で、残りの人は何の手を出したのでしょうか。残りの人が出した手の横に、出した数だけ、丸を描きましょう。

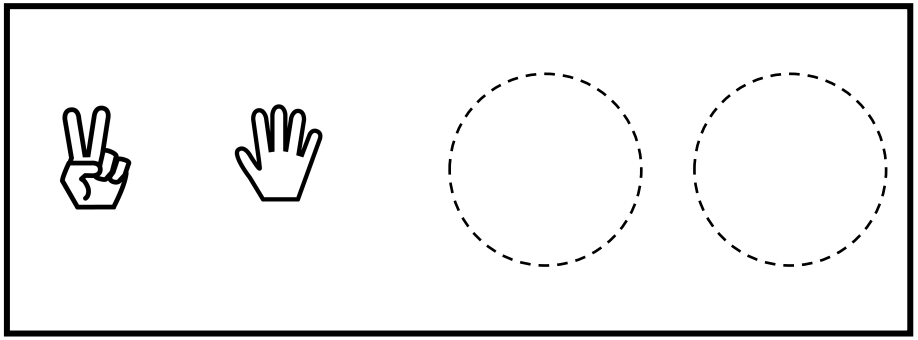

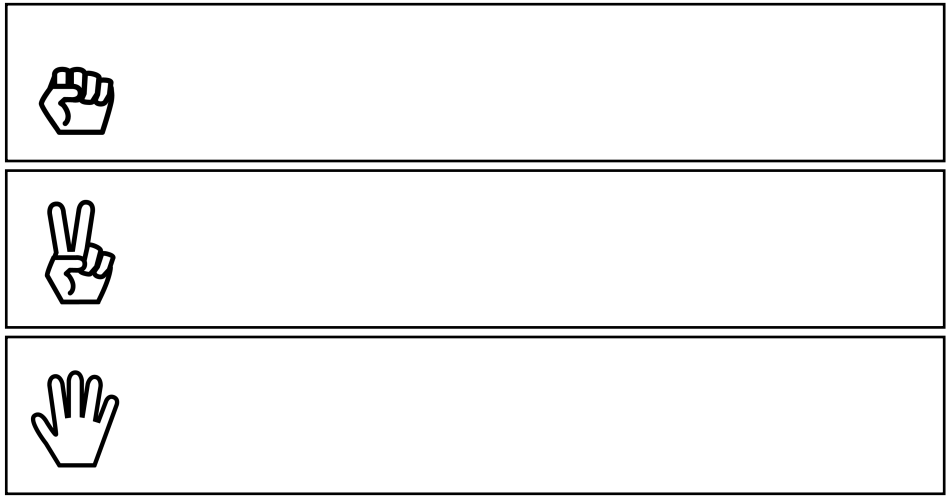

四人でじゃんけんをしたら、勝った人が三人で、負けた人が一人になったそうです。太線の中で、残りの人は何の手を出したのでしょうか。残りの人が出した手の横に、出した数だけ、丸を描きましょう。

©慶楓会 / 株式会社CH kids　本紙の複製、電子化、紙媒体や電子媒体への掲載、他者への譲渡、その他の頒布行為ならびに会員外の方の使用を固く禁じます。

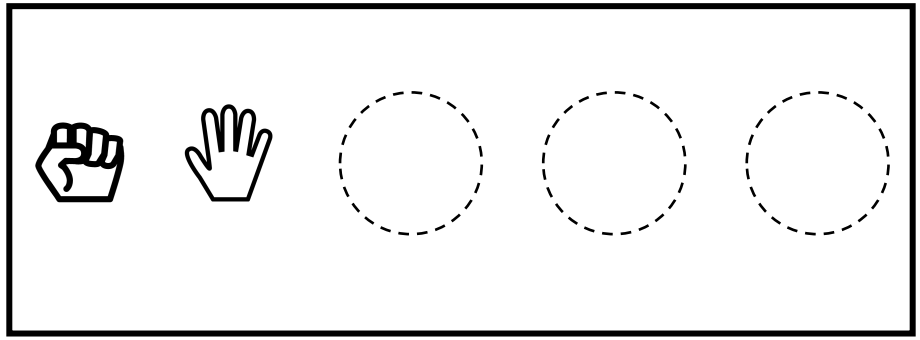

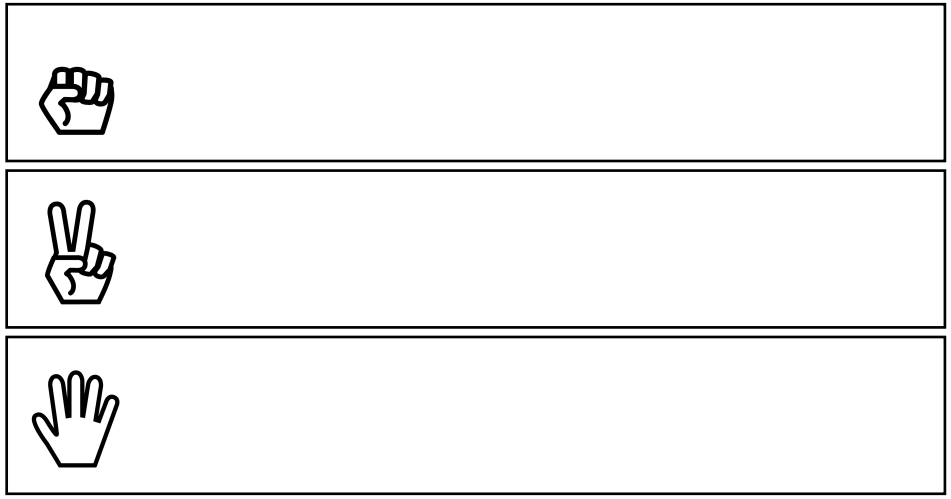

五人でじゃんけんをしたら、勝った人が三人で、負けた人が二人になったそうです。太線の中で、残りの人は何の手を出したのでしょうか。残りの人が出した手の横に、出した数だけ、丸を描きましょう。

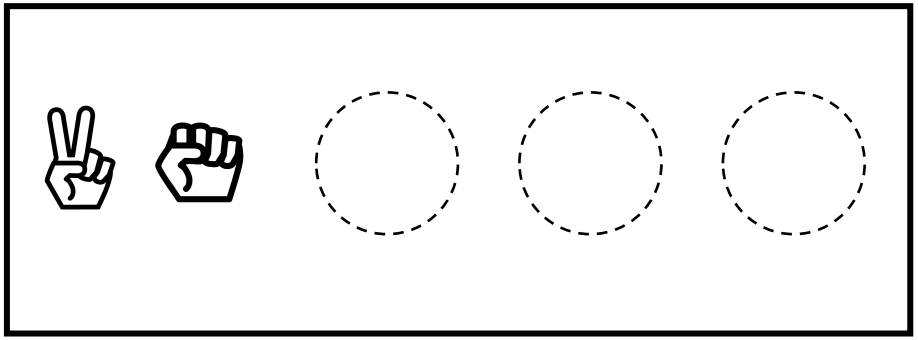

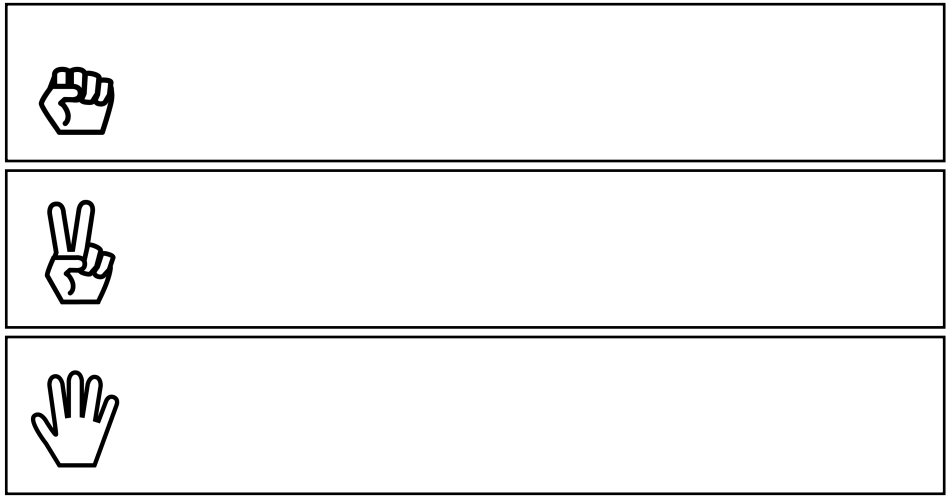

五人でじゃんけんをしたら、勝った人が四人で、負けた人が一人になったそうです。太線の中で、残りの人は何の手を出したのでしょうか。残りの人が出した手の横に、出した数だけ、丸を描きましょう。

©慶楓会 / 株式会社CH kids　本紙の複製、電子化、紙媒体や電子媒体への掲載、他者への譲渡、その他の頒布行為ならびに会員外の方の使用を固く禁じます。

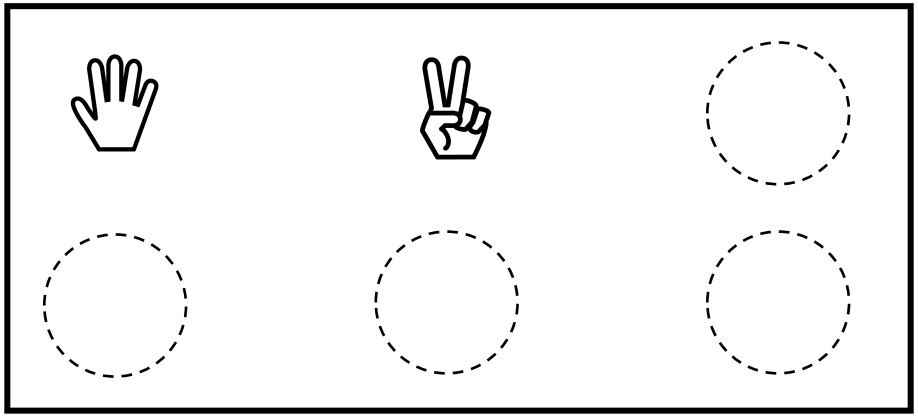

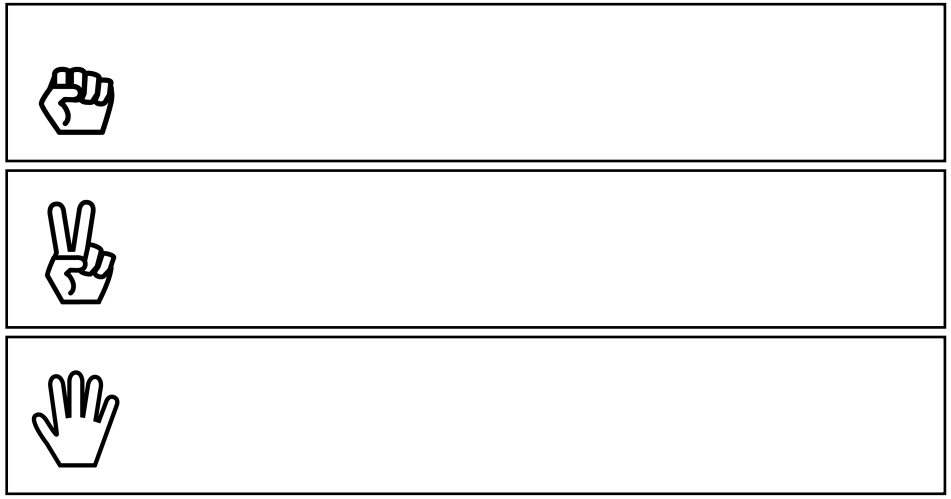

六人でじゃんけんをしたら、勝った人も負けた人も三人ずつになったそうです。太線の中で、残りの人は何の手を出したのでしょうか。残りの人が出した手の横に、出した数だけ、丸を描きましょう。

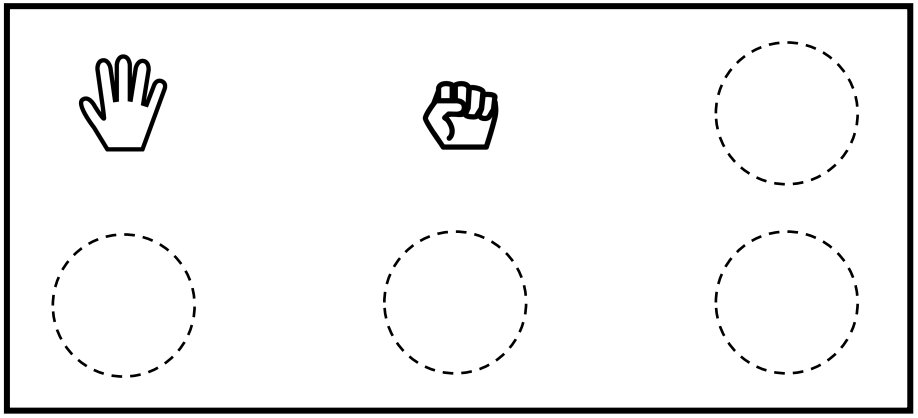

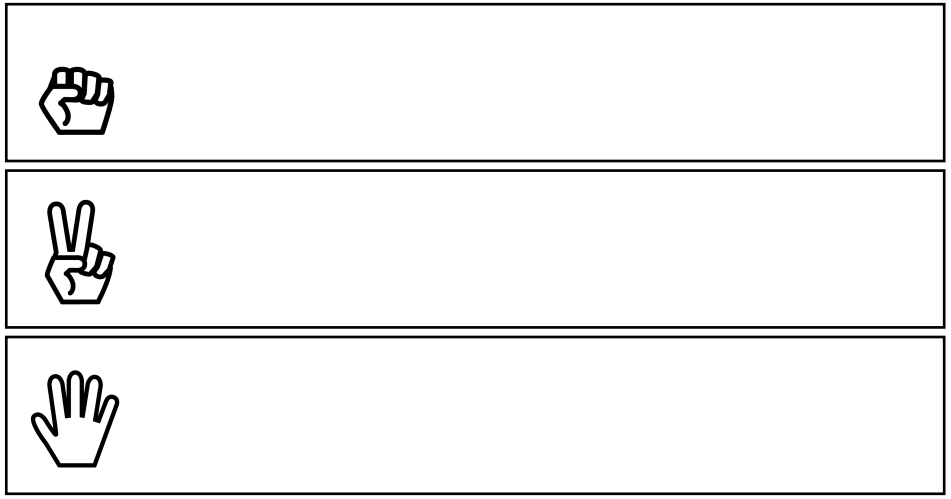

六人でじゃんけんをしたら、勝った人が四人で、負けた人が二人になったそうです。太線の中で、残りの人は何の手を出したのでしょうか。残りの人が出した手の横に、出した数だけ、丸を描きましょう。

©慶楓会 / 株式会社CH kids　本紙の複製、電子化、紙媒体や電子媒体への掲載、他者への譲渡、その他の頒布行為ならびに会員外の方の使用を固く禁じます。

三人でじゃんけんをしたら、あいこになったそうです。太線の中で、残りの人は何の手を出したのでしょうか。残りの人が出した手の横に、丸を描きましょう。

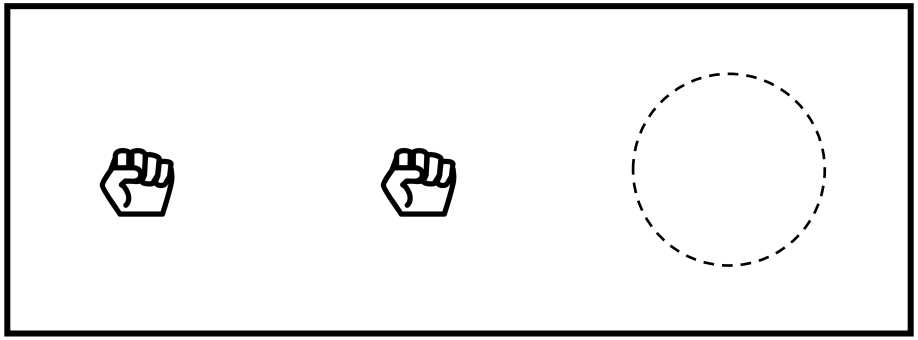

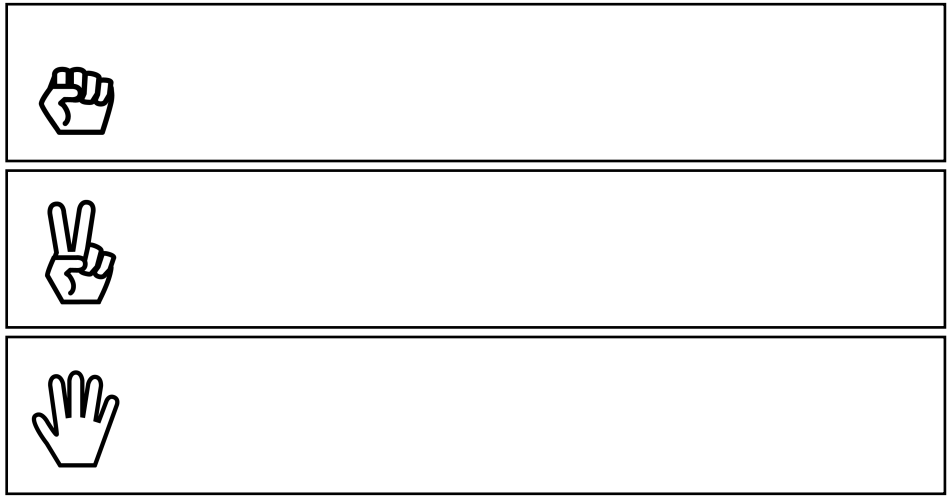

三人でじゃんけんをしたら、あいこになったそうです。太線の中で、残りの人は何の手を出したのでしょうか。残りの人が出した手の横に、丸を描きましょう。

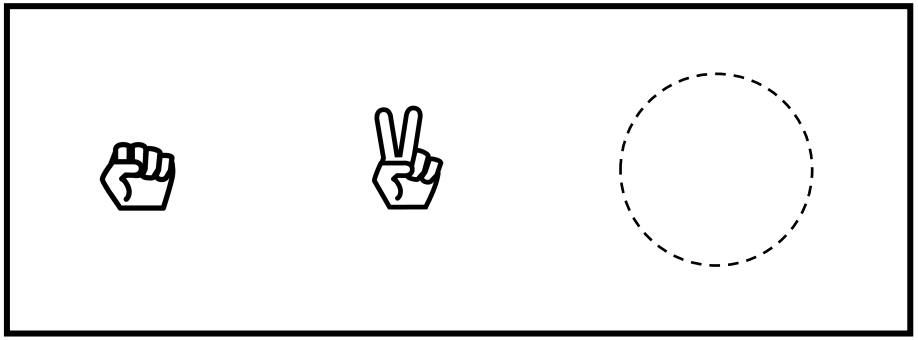

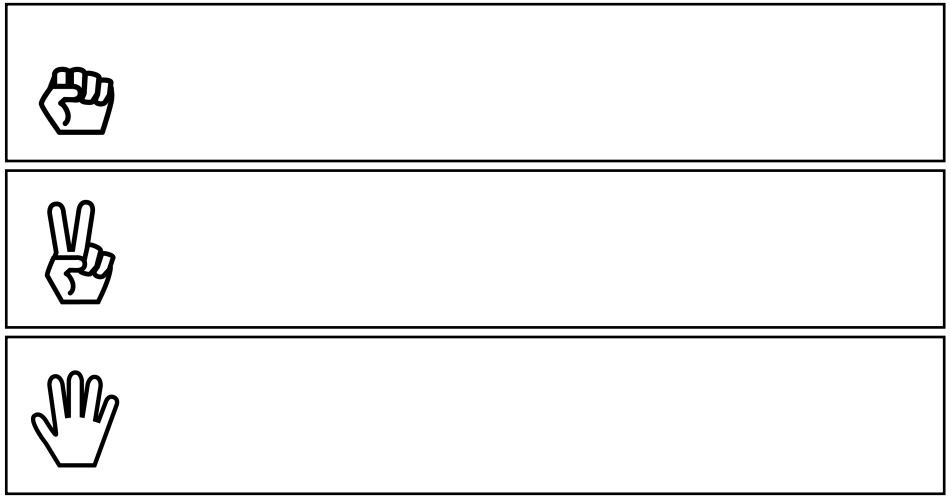

©慶楓会 / 株式会社CH kids　本紙の複製、電子化、紙媒体や電子媒体への掲載、他者への譲渡、その他の頒布行為ならびに会員外の方の使用を固く禁じます。

四人でじゃんけんをしたら、あいこになったそうです。太線の中で、残りの人は何の手を出したのでしょうか。残りの人が出した手の横に、丸を描きましょう。

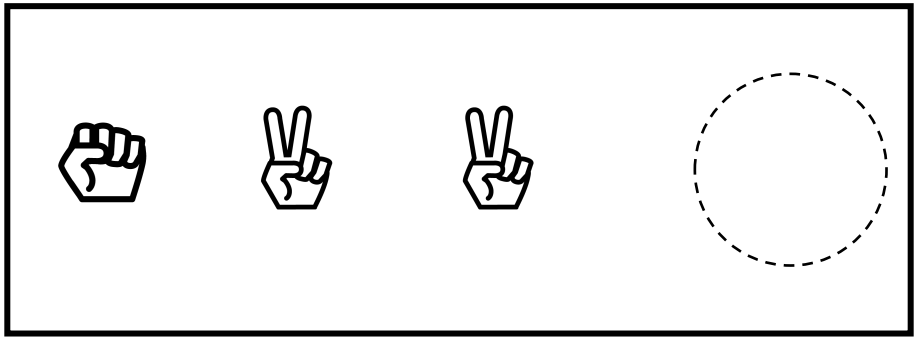

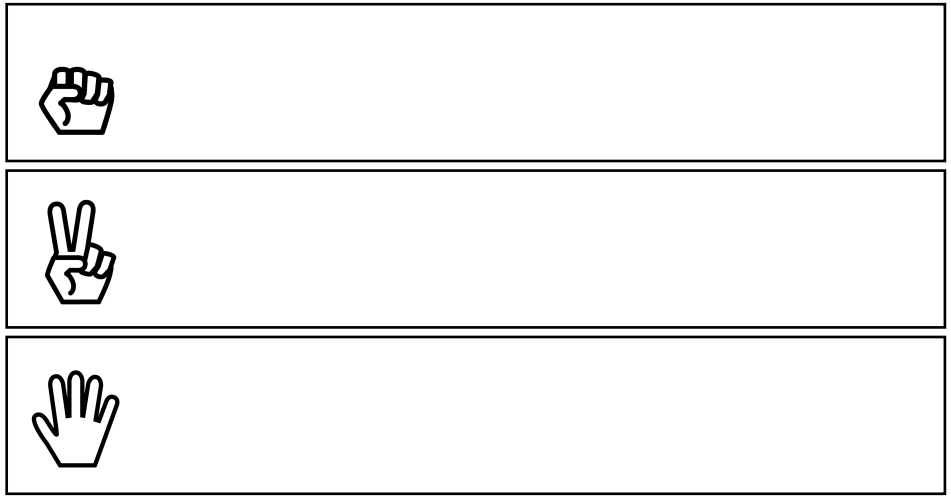

四人でじゃんけんをしたら、あいこになったそうです。太線の中で、残りの人は何の手を出したのでしょうか。残りの人が出した手の横に、丸を描きましょう。

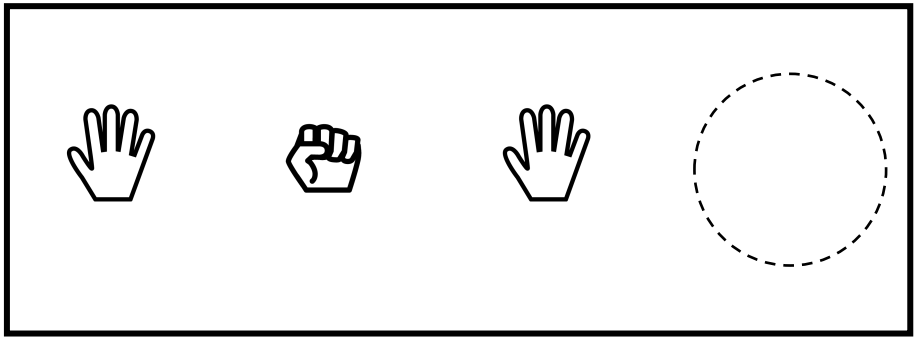

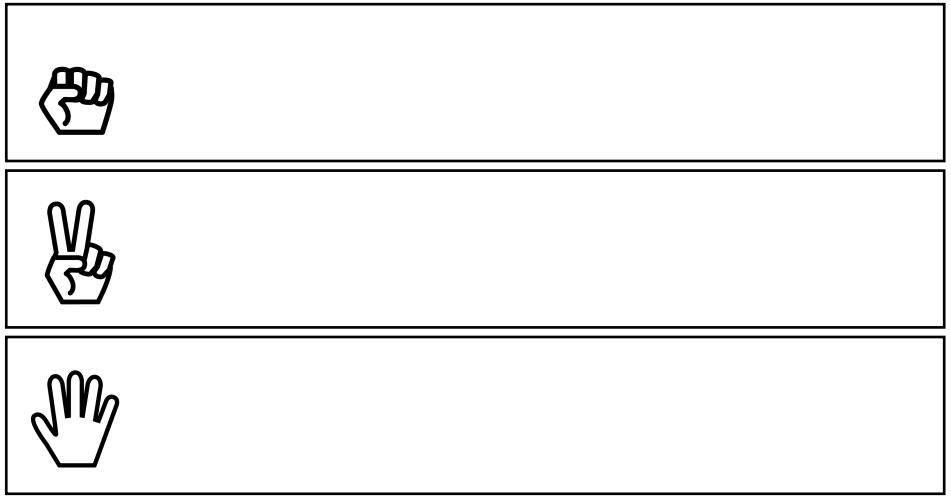

©慶楓会 / 株式会社CH kids　本紙の複製、電子化、紙媒体や電子媒体への掲載、他者への譲渡、その他の頒布行為ならびに会員外の方の使用を固く禁じます。

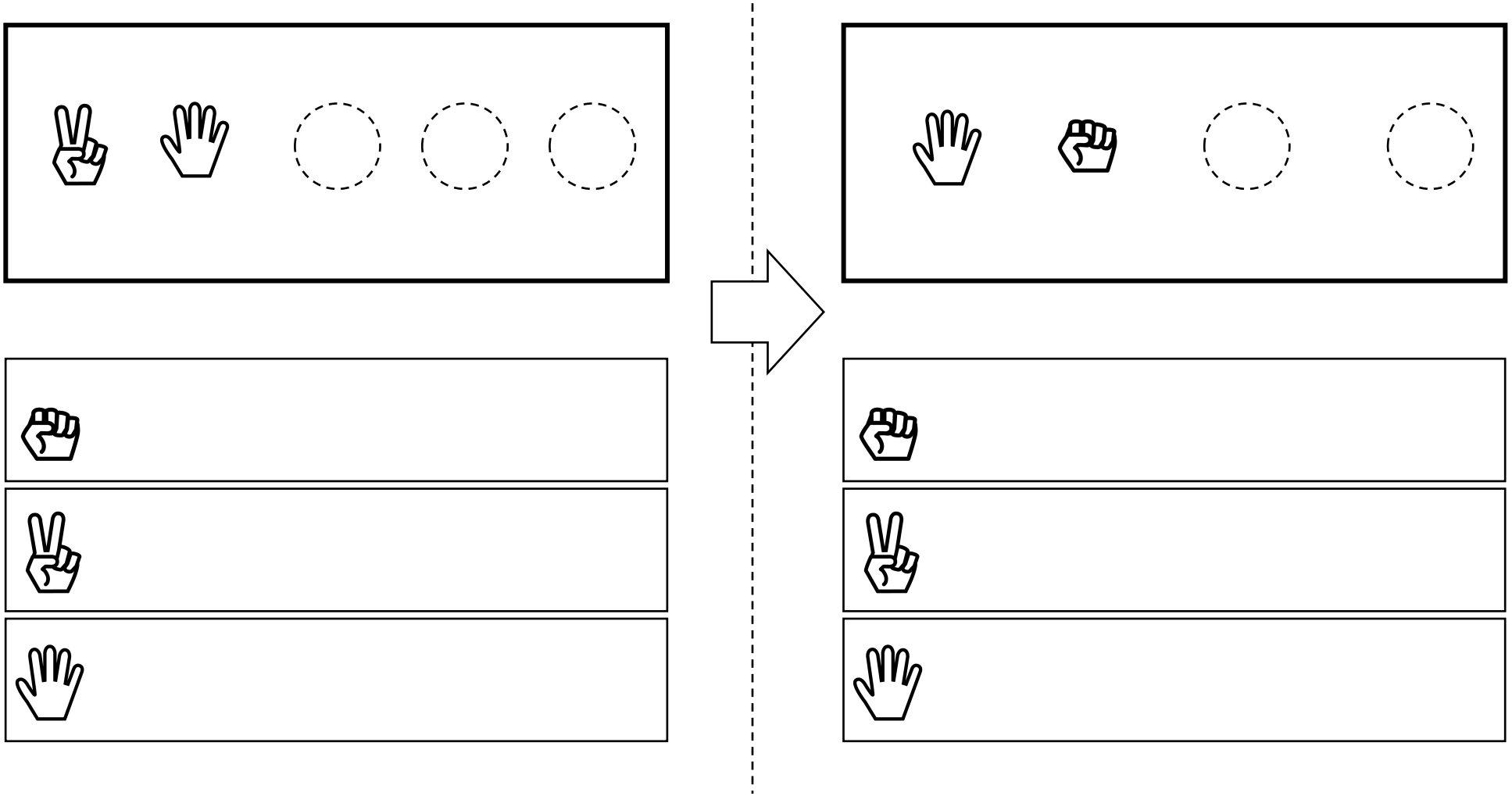

五人でじゃんけんをしたら、まず四人が勝ちました。その後、勝った人だけでじゃんけんをしたら、二人が勝ちました。はじめと、その後とで、太線の中で、残りの人は何の手を出したのでしょうか。残りの人が出した手の横に、出した数だけ、それぞれ丸を描きましょう。

©慶楓会 / 株式会社CH kids　本紙の複製、電子化、紙媒体や電子媒体への掲載、他者への譲渡、その他の頒布行為ならびに会員外の方の使用を固く禁じます。

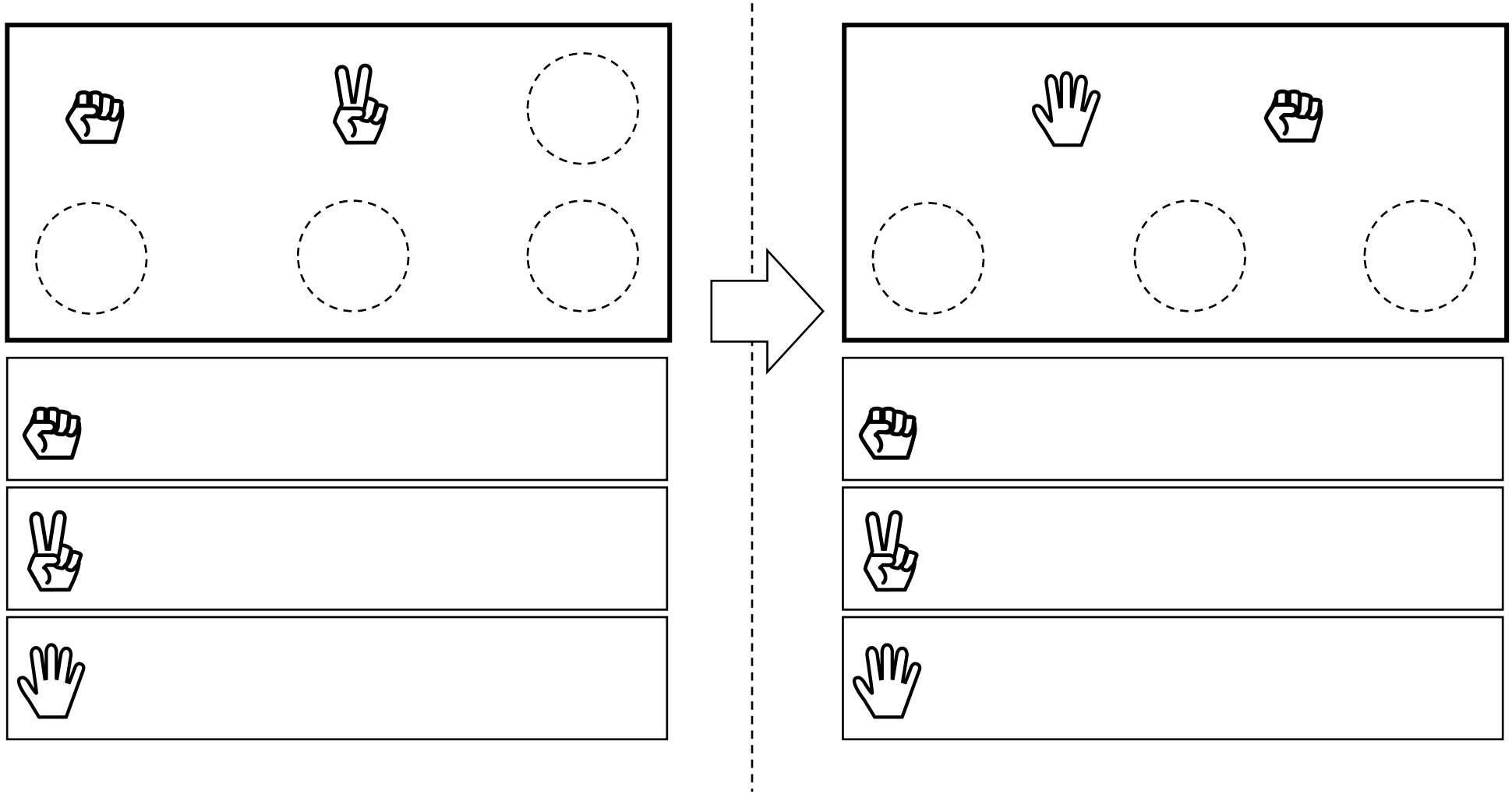

六人でじゃんけんをしたら、まず五人が勝ちました。その後、勝った人だけでじゃんけんをしたら、二人が勝ちました。はじめと、その後とで、太線の中で、残りの人は何の手を出したのでしょうか。残りの人が出した手の横に、出した数だけ、それぞれ丸を描きましょう。

©慶楓会 / 株式会社CH kids　本紙の複製、電子化、紙媒体や電子媒体への掲載、他者への譲渡、その他の頒布行為ならびに会員外の方の使用を固く禁じます。

三人でじゃんけんをしたら、勝った人が二人で、負けた人が一人になったそうです。太線の中で、残りの人は何の手を出したのでしょうか。残りの人が出した手の横に、丸を描きましょう。

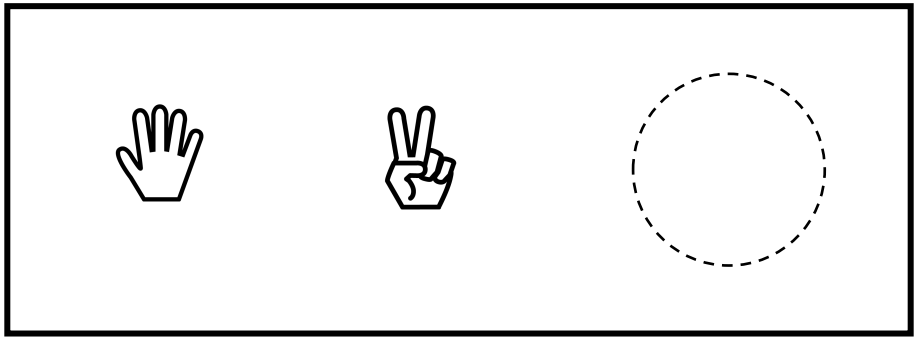

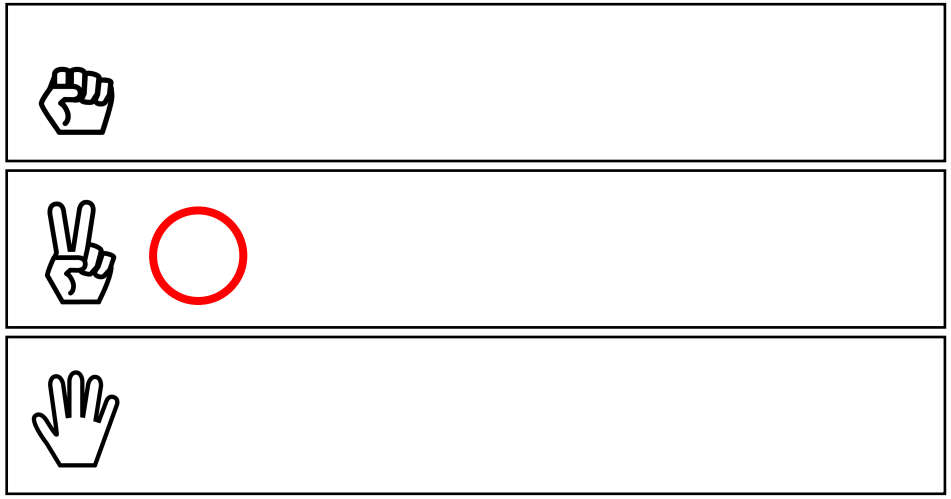

三人でじゃんけんをしたら、勝った人が一人で、負けた人が二人になったそうです。太線の中で、残りの人は何の手を出したのでしょうか。残りの人が出した手の横に、丸を描きましょう。

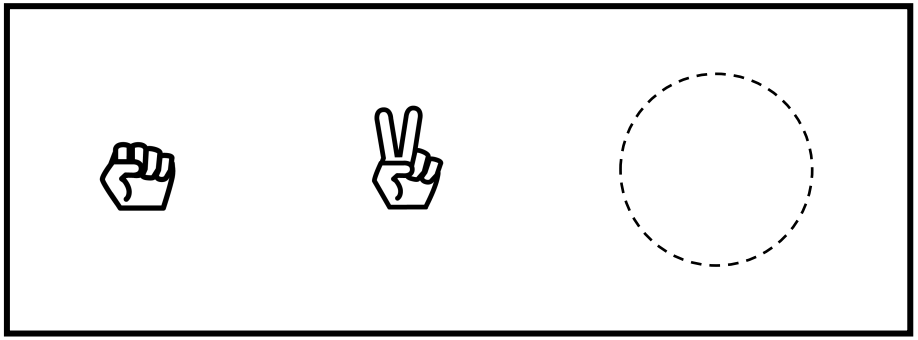

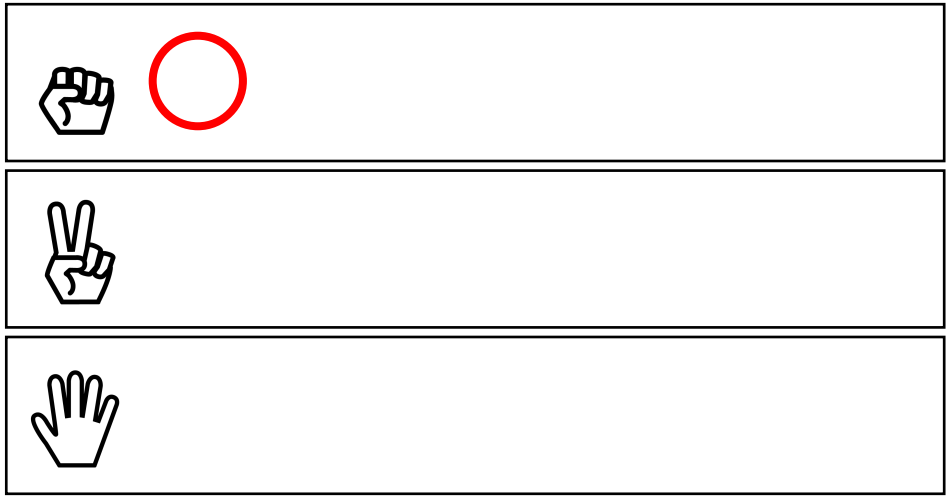

©慶楓会 / 株式会社CH kids　本紙の複製、電子化、紙媒体や電子媒体への掲載、他者への譲渡、その他の頒布行為ならびに会員外の方の使用を固く禁じます。

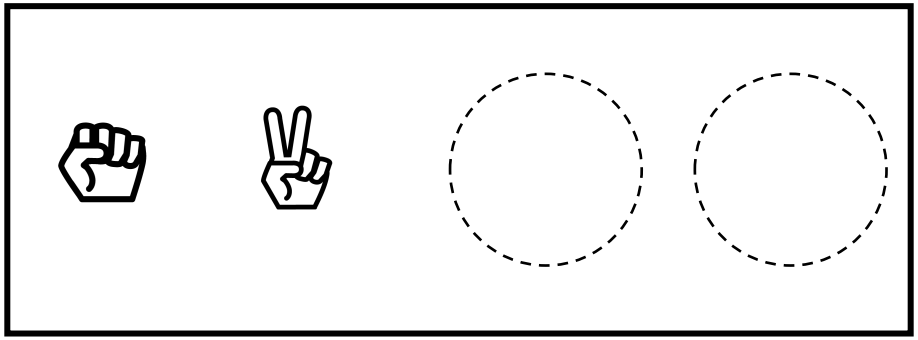

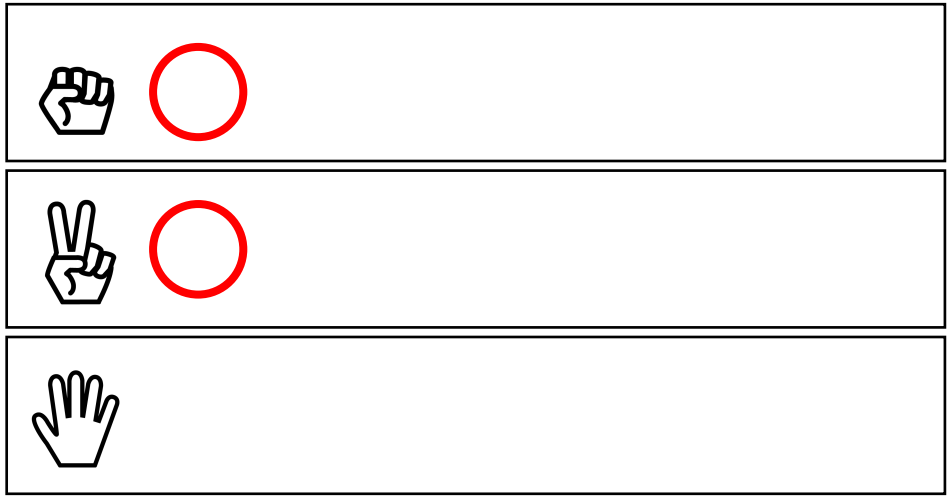

四人でじゃんけんをしたら、勝った人も負けた人も二人ずつになったそうです。太線の中で、残りの人は何の手を出したのでしょうか。残りの人が出した手の横に、出した数だけ、丸を描きましょう。

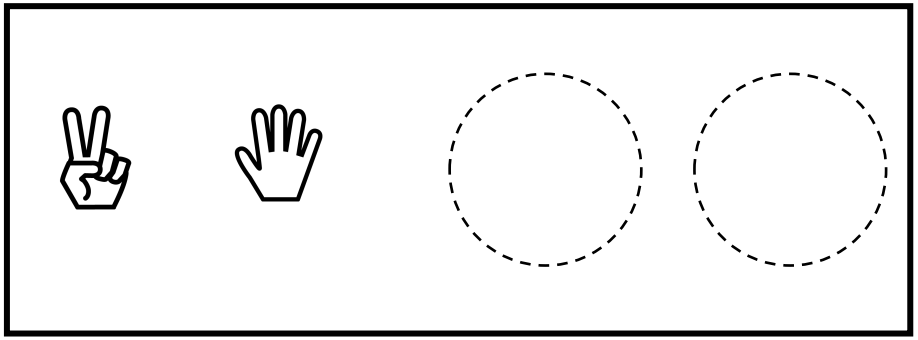

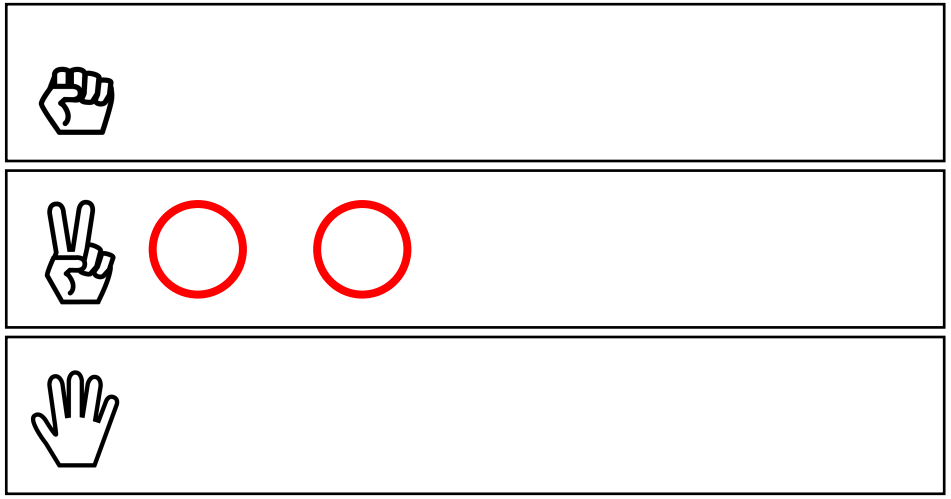

四人でじゃんけんをしたら、勝った人が三人で、負けた人が一人になったそうです。太線の中で、残りの人は何の手を出したのでしょうか。残りの人が出した手の横に、出した数だけ、丸を描きましょう。

©慶楓会 / 株式会社CH kids　本紙の複製、電子化、紙媒体や電子媒体への掲載、他者への譲渡、その他の頒布行為ならびに会員外の方の使用を固く禁じます。

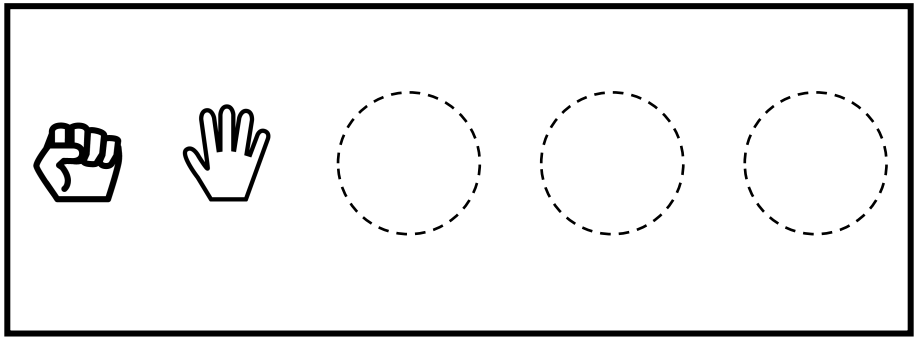

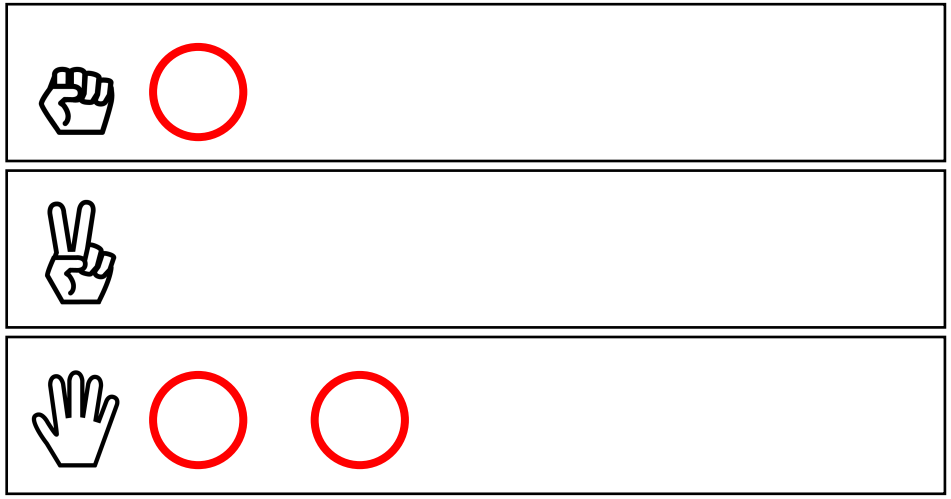

五人でじゃんけんをしたら、勝った人が三人で、負けた人が二人になったそうです。太線の中で、残りの人は何の手を出したのでしょうか。残りの人が出した手の横に、出した数だけ、丸を描きましょう。

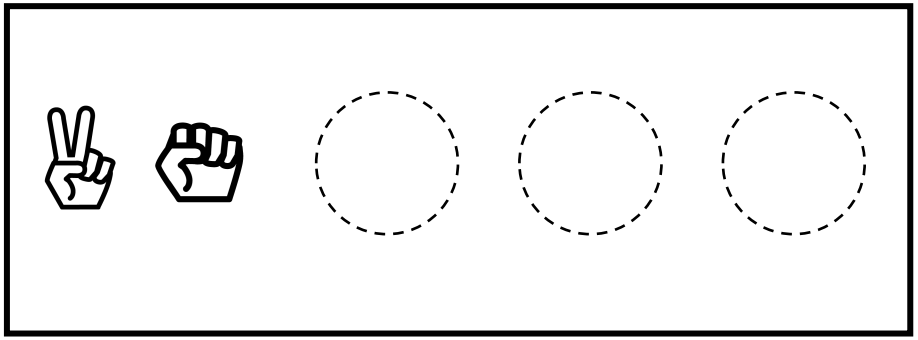

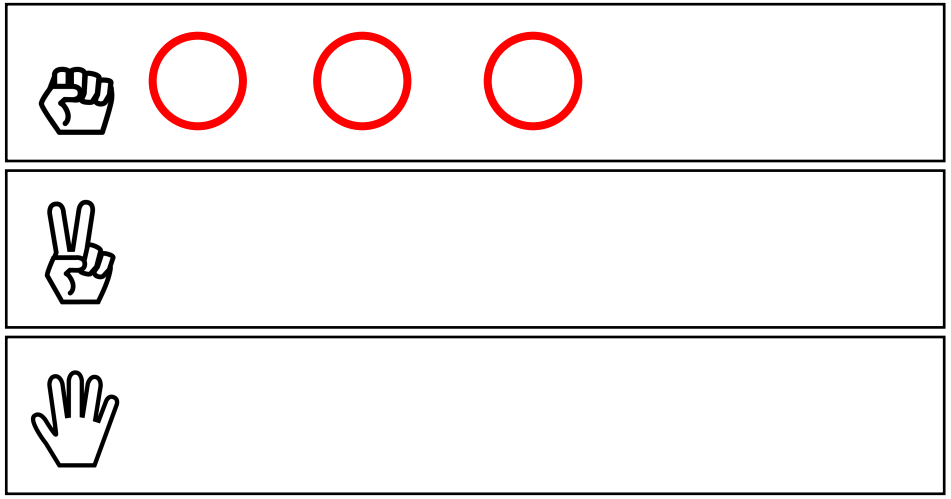

五人でじゃんけんをしたら、勝った人が四人で、負けた人が一人になったそうです。太線の中で、残りの人は何の手を出したのでしょうか。残りの人が出した手の横に、出した数だけ、丸を描きましょう。

©慶楓会 / 株式会社CH kids　本紙の複製、電子化、紙媒体や電子媒体への掲載、他者への譲渡、その他の頒布行為ならびに会員外の方の使用を固く禁じます。

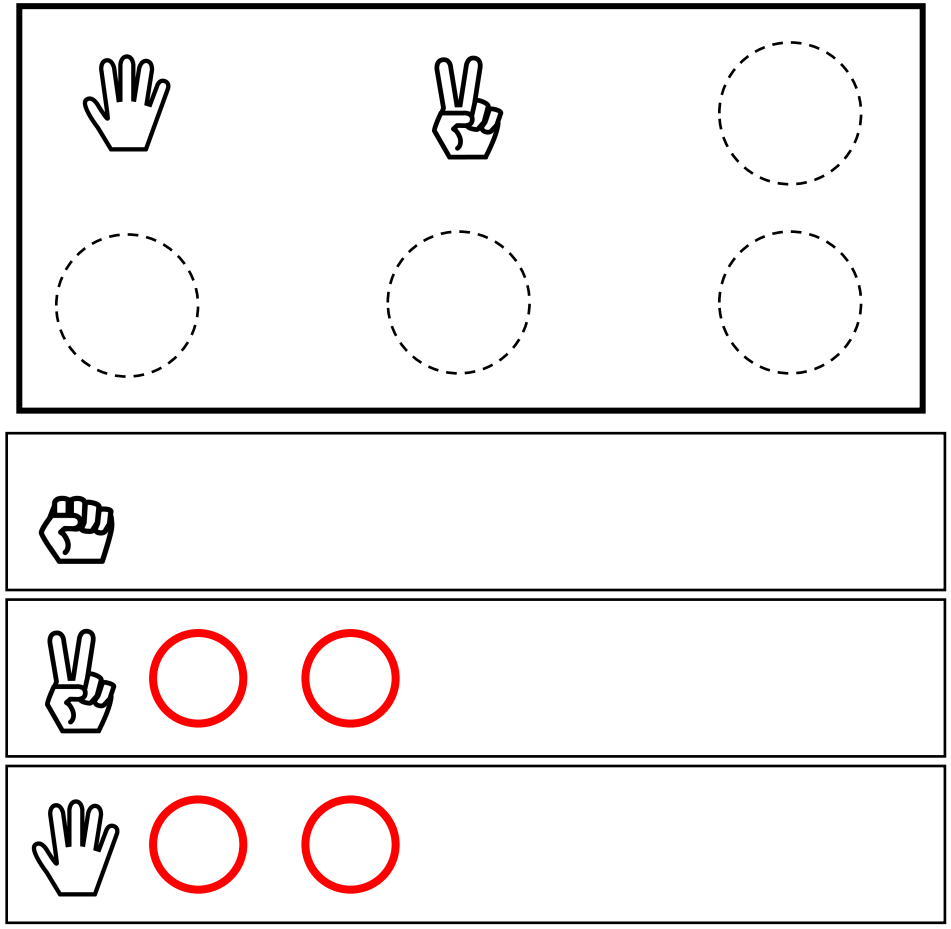

六人でじゃんけんをしたら、勝った人も負けた人も三人ずつになったそうです。太線の中で、残りの人は何の手を出したのでしょうか。残りの人が出した手の横に、出した数だけ、丸を描きましょう。

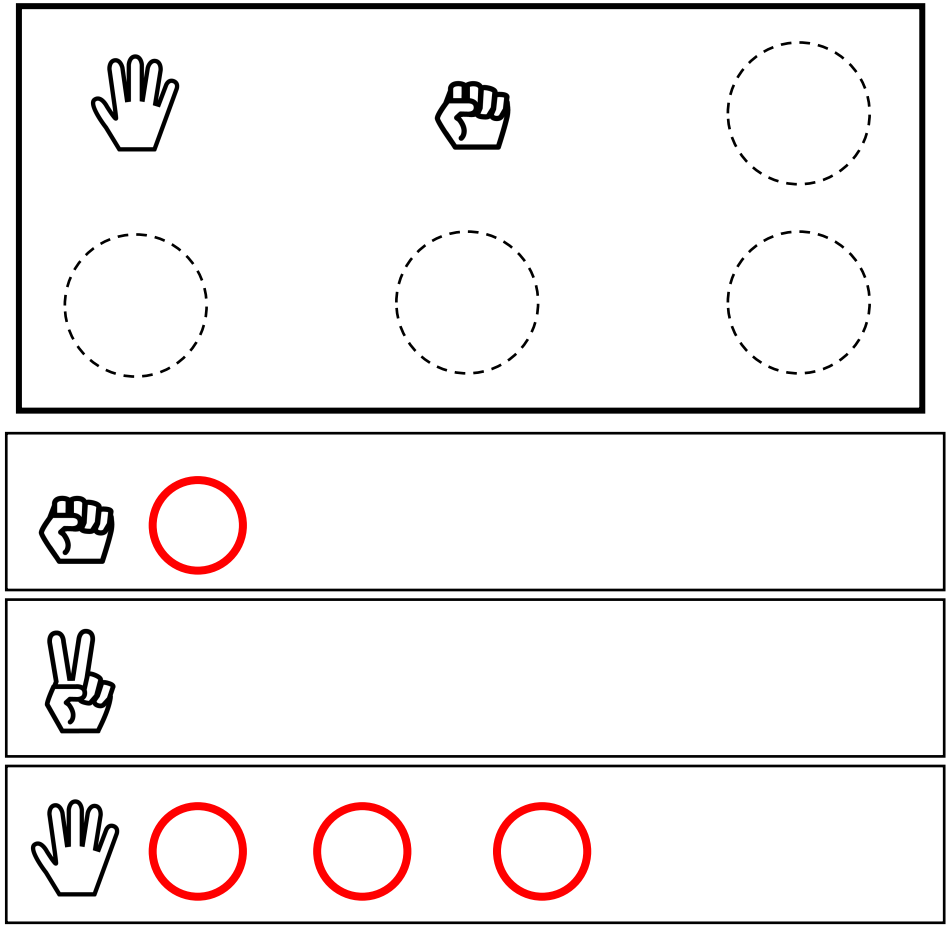

六人でじゃんけんをしたら、勝った人が四人で、負けた人が二人になったそうです。太線の中で、残りの人は何の手を出したのでしょうか。残りの人が出した手の横に、出した数だけ、丸を描きましょう。

©慶楓会 / 株式会社CH kids　本紙の複製、電子化、紙媒体や電子媒体への掲載、他者への譲渡、その他の頒布行為ならびに会員外の方の使用を固く禁じます。

三人でじゃんけんをしたら、あいこになったそうです。太線の中で、残りの人は何の手を出したのでしょうか。残りの人が出した手の横に、丸を描きましょう。

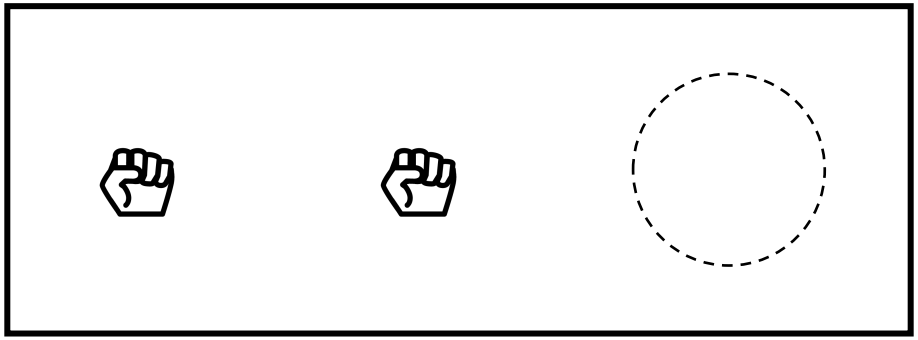

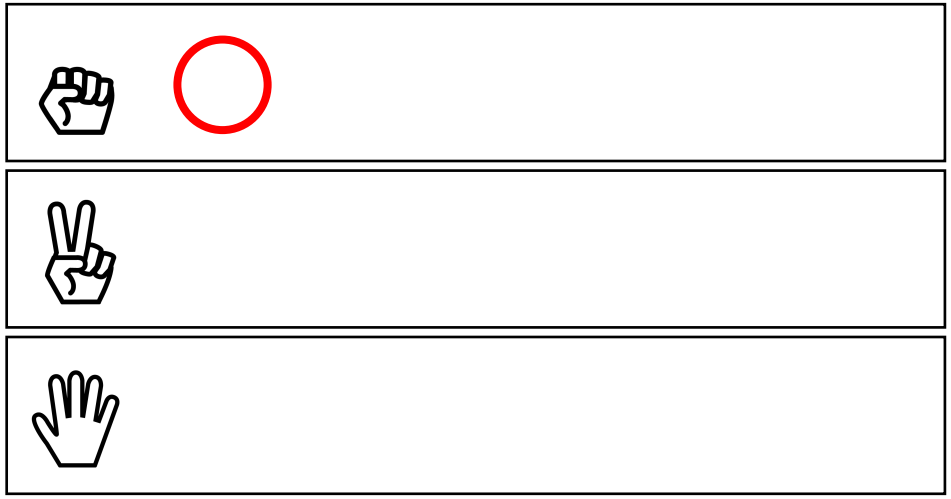

三人でじゃんけんをしたら、あいこになったそうです。太線の中で、残りの人は何の手を出したのでしょうか。残りの人が出した手の横に、丸を描きましょう。

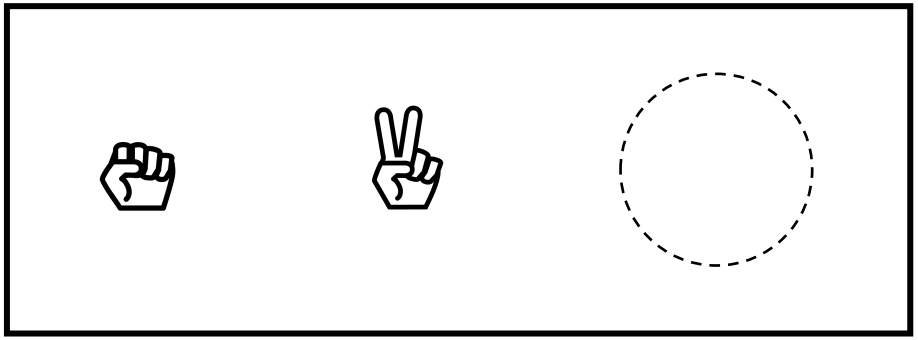

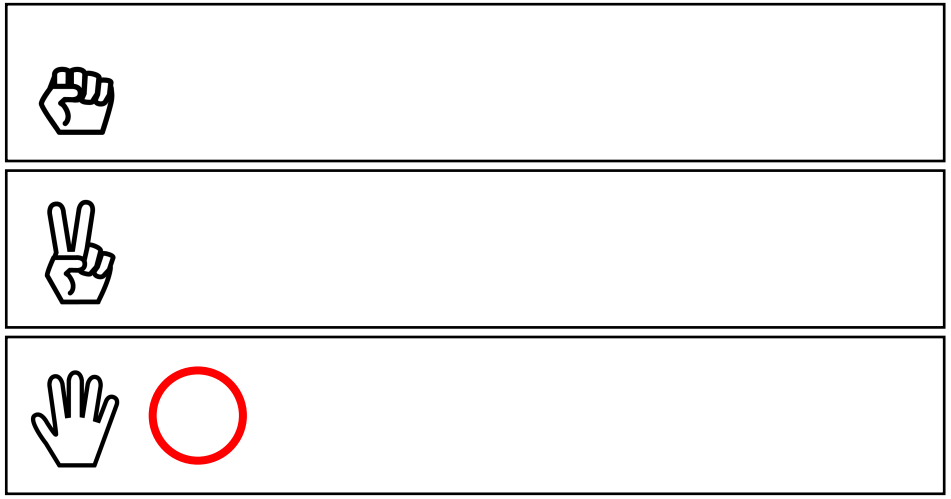

©慶楓会 / 株式会社CH kids　本紙の複製、電子化、紙媒体や電子媒体への掲載、他者への譲渡、その他の頒布行為ならびに会員外の方の使用を固く禁じます。

四人でじゃんけんをしたら、あいこになったそうです。太線の中で、残りの人は何の手を出したのでしょうか。残りの人が出した手の横に、丸を描きましょう。

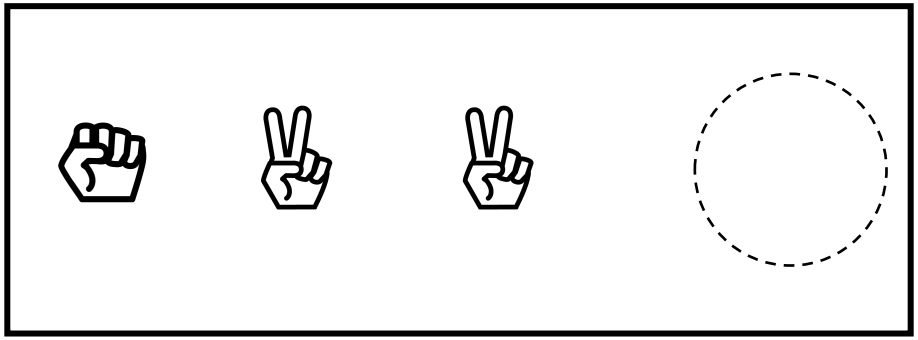

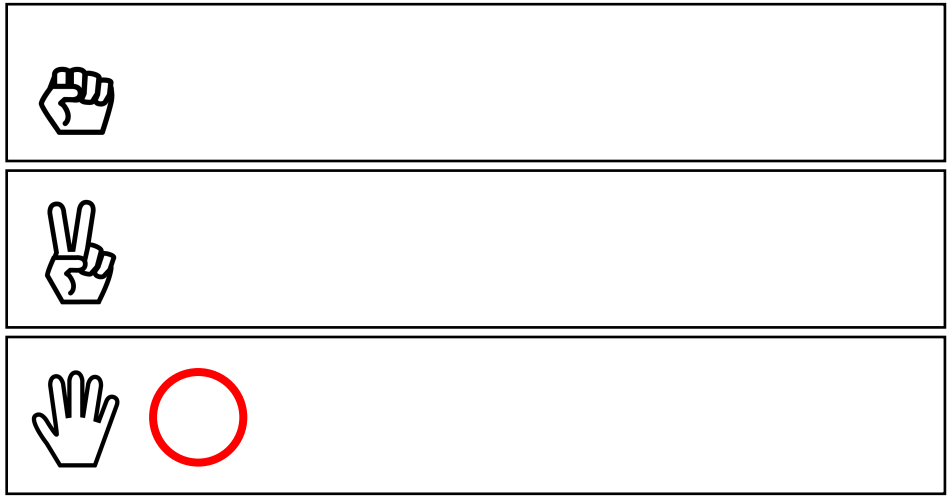

四人でじゃんけんをしたら、あいこになったそうです。太線の中で、残りの人は何の手を出したのでしょうか。残りの人が出した手の横に、丸を描きましょう。

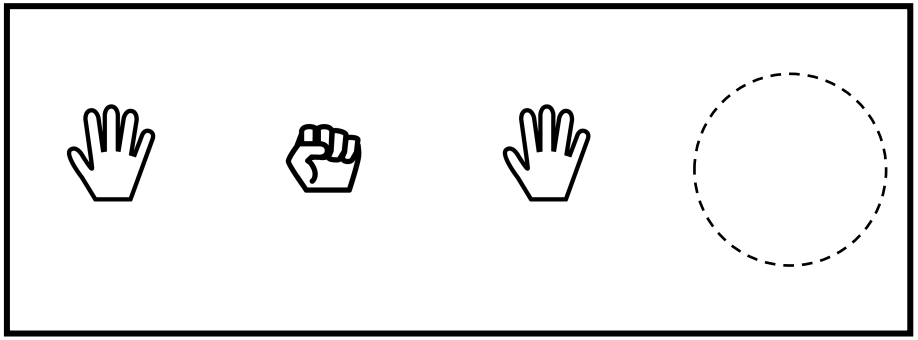

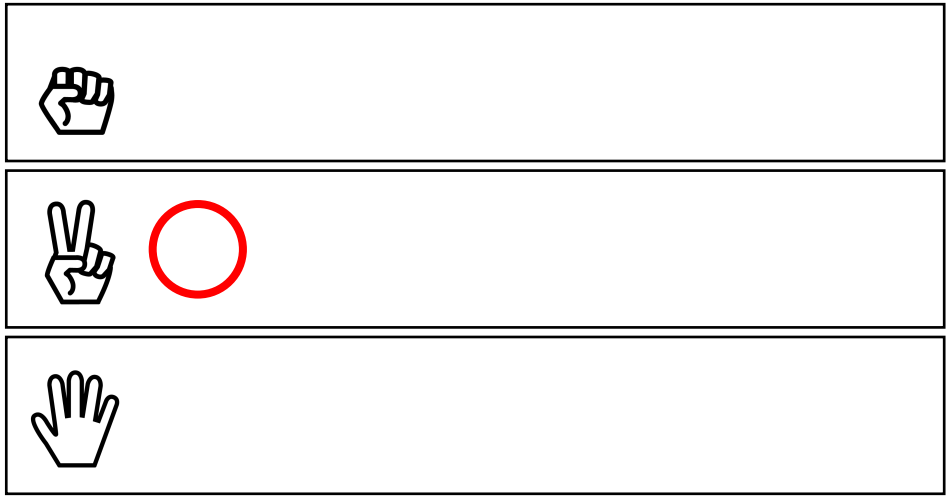

©慶楓会 / 株式会社CH kids　本紙の複製、電子化、紙媒体や電子媒体への掲載、他者への譲渡、その他の頒布行為ならびに会員外の方の使用を固く禁じます。

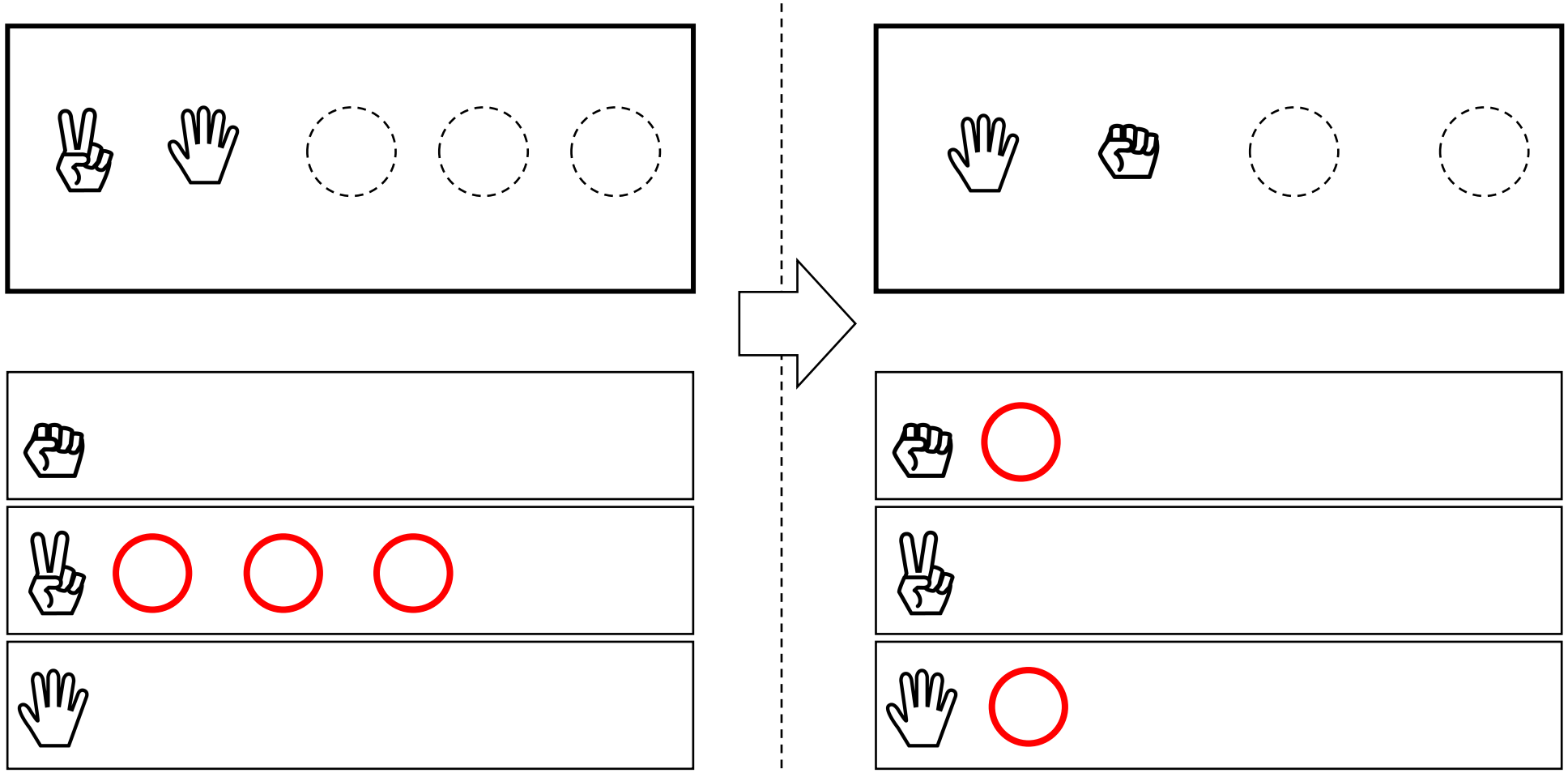

五人でじゃんけんをしたら、まず四人が勝ちました。その後、勝った人だけでじゃんけんをしたら、二人が勝ちました。はじめと、その後とで、太線の中で、残りの人は何の手を出したのでしょうか。残りの人が出した手の横に、出した数だけ、それぞれ丸を描きましょう。

©慶楓会 / 株式会社CH kids　本紙の複製、電子化、紙媒体や電子媒体への掲載、他者への譲渡、その他の頒布行為ならびに会員外の方の使用を固く禁じます。

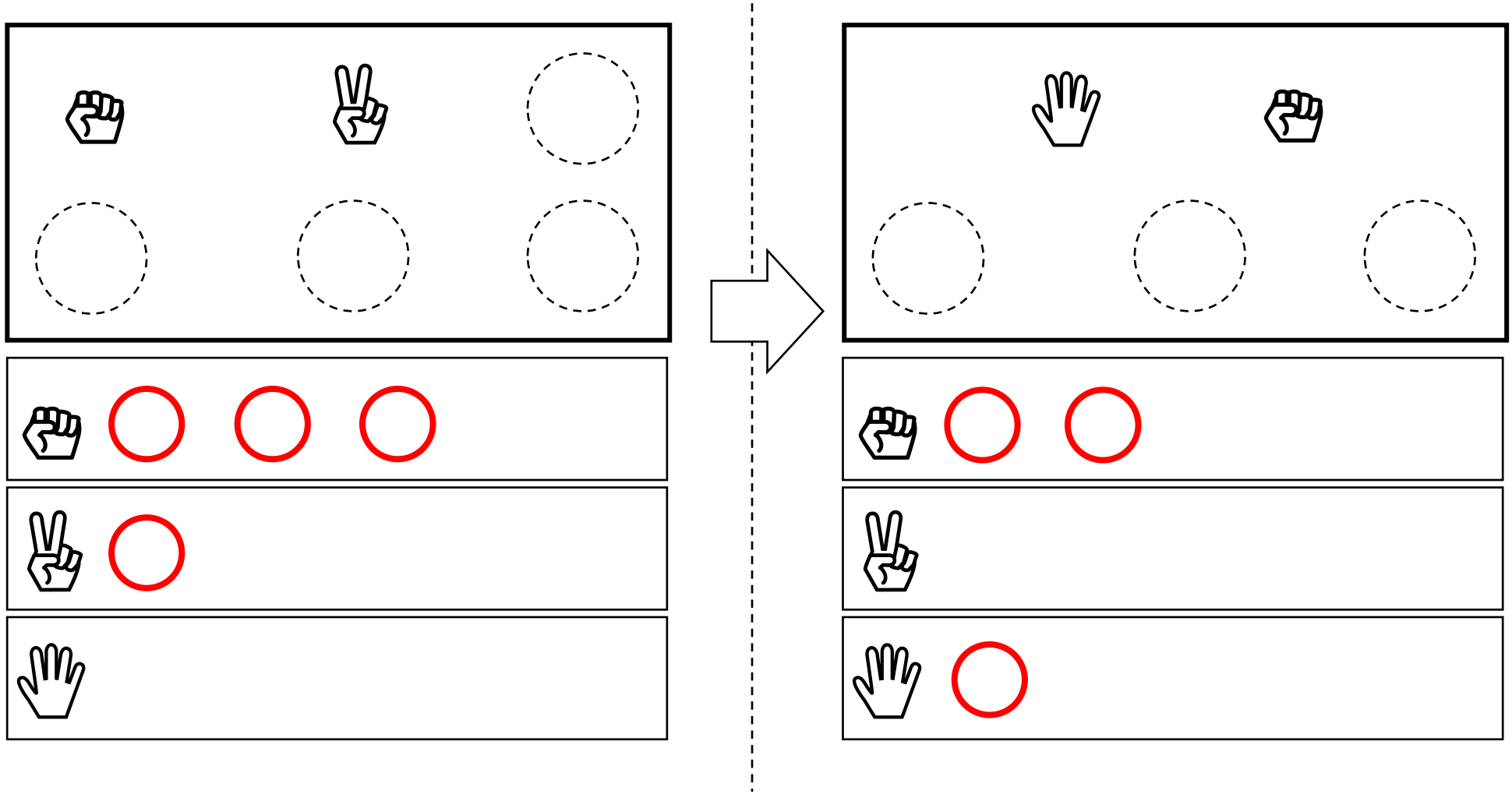

六人でじゃんけんをしたら、まず五人が勝ちました。その後、勝った人だけでじゃんけんをしたら、二人が勝ちました。はじめと、その後とで、太線の中で、残りの人は何の手を出したのでしょうか。残りの人が出した手の横に、出した数だけ、それぞれ丸を描きましょう。

©慶楓会 / 株式会社CH kids　本紙の複製、電子化、紙媒体や電子媒体への掲載、他者への譲渡、その他の頒布行為ならびに会員外の方の使用を固く禁じます。

解答

8　じゃんけん

©慶楓会 / 株式会社CH kids　本紙の複製、電子化、紙媒体や電子媒体への掲載、他者への譲渡、その他の頒布行為ならびに会員外の方の使用を固く禁じます。

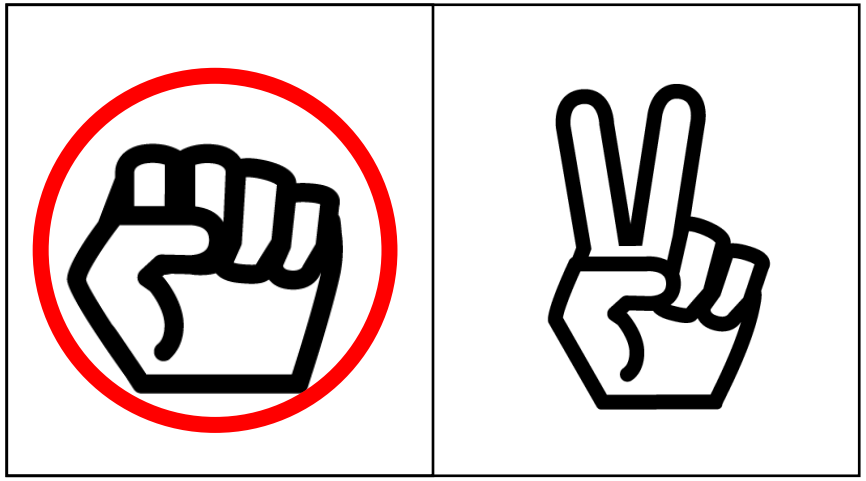

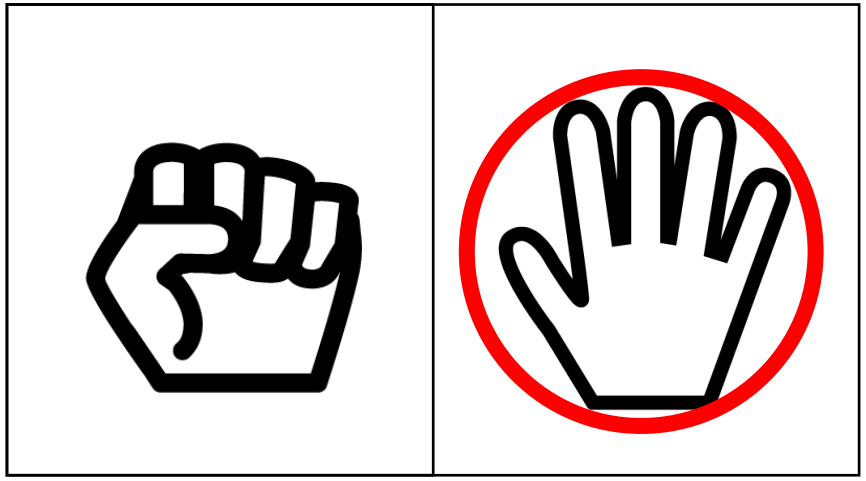

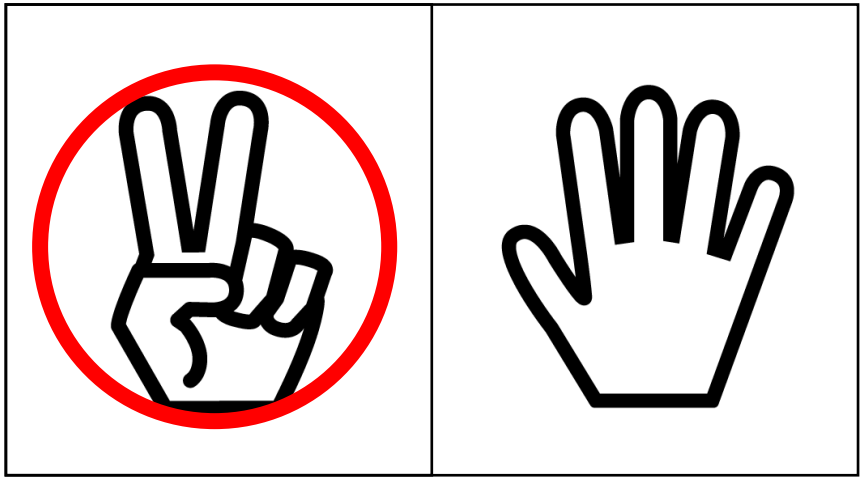

勝った方に丸をつけましょう。

©慶楓会 / 株式会社CH kids　本紙の複製、電子化、紙媒体や電子媒体への掲載、他者への譲渡、その他の頒布行為ならびに会員外の方の使用を固く禁じます。

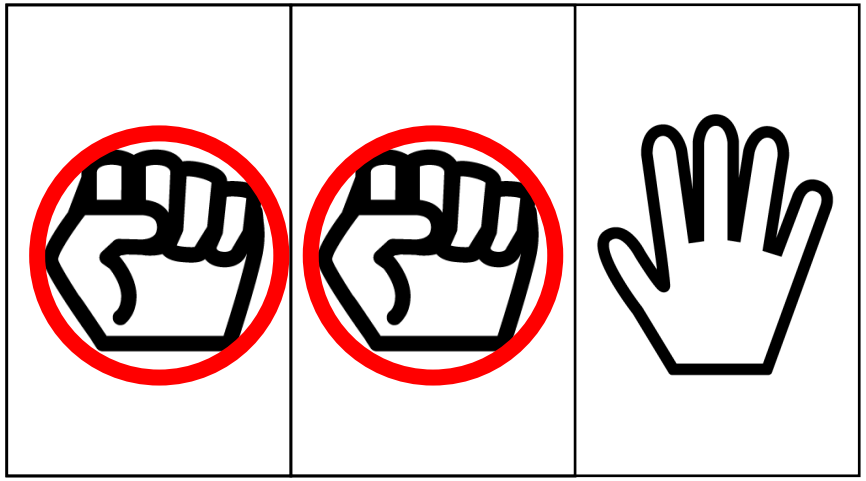

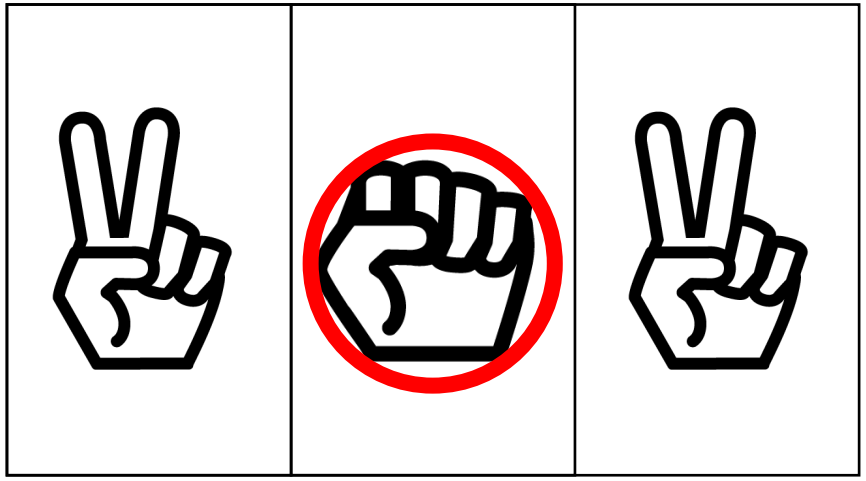

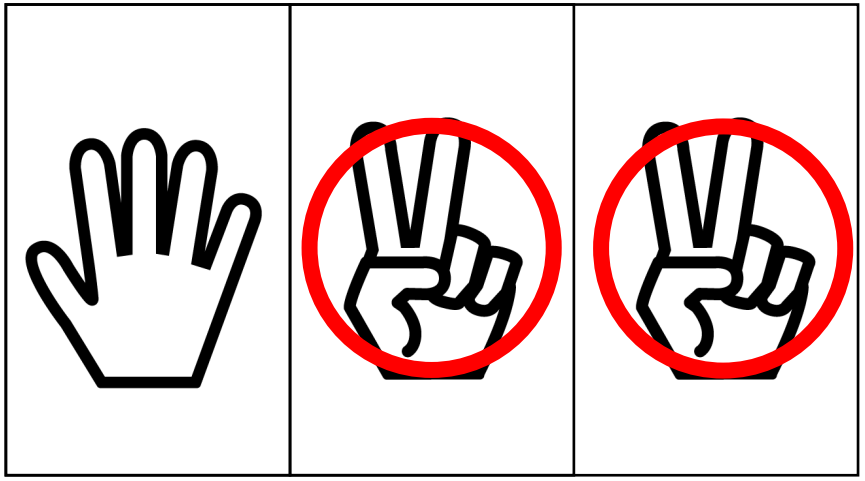

勝った方に丸をつけましょう。

©慶楓会 / 株式会社CH kids　本紙の複製、電子化、紙媒体や電子媒体への掲載、他者への譲渡、その他の頒布行為ならびに会員外の方の使用を固く禁じます。

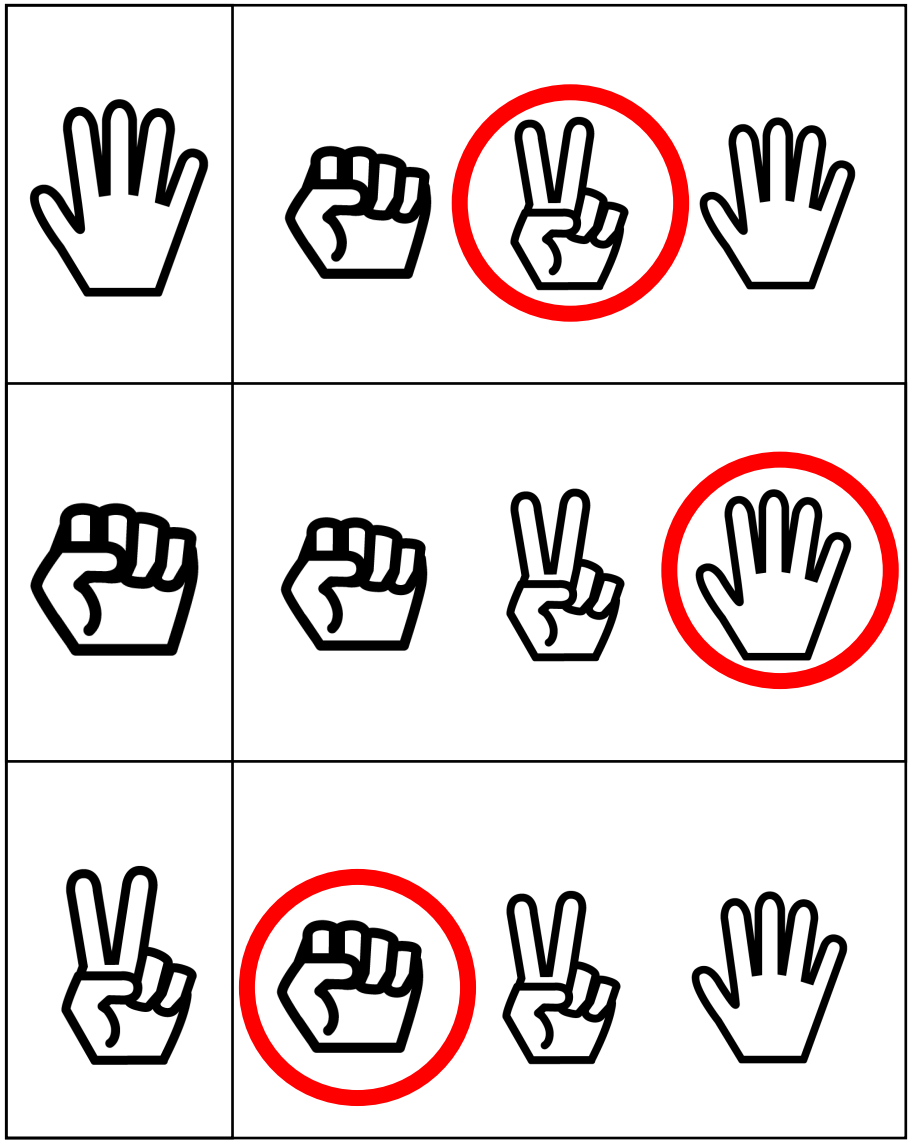

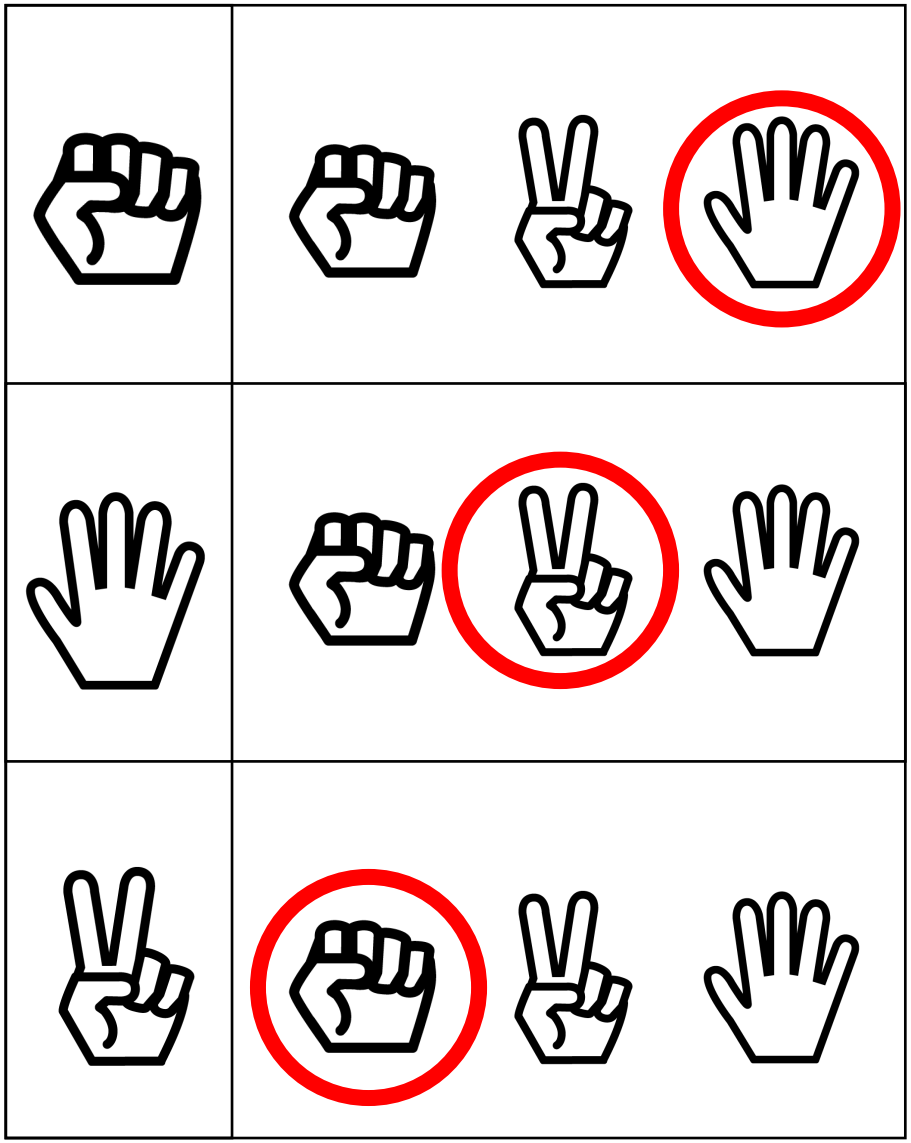

勝つ手に丸をつけましょう。負ける手に×をつけましょう。

©慶楓会 / 株式会社CH kids　本紙の複製、電子化、紙媒体や電子媒体への掲載、他者への譲渡、その他の頒布行為ならびに会員外の方の使用を固く禁じます。

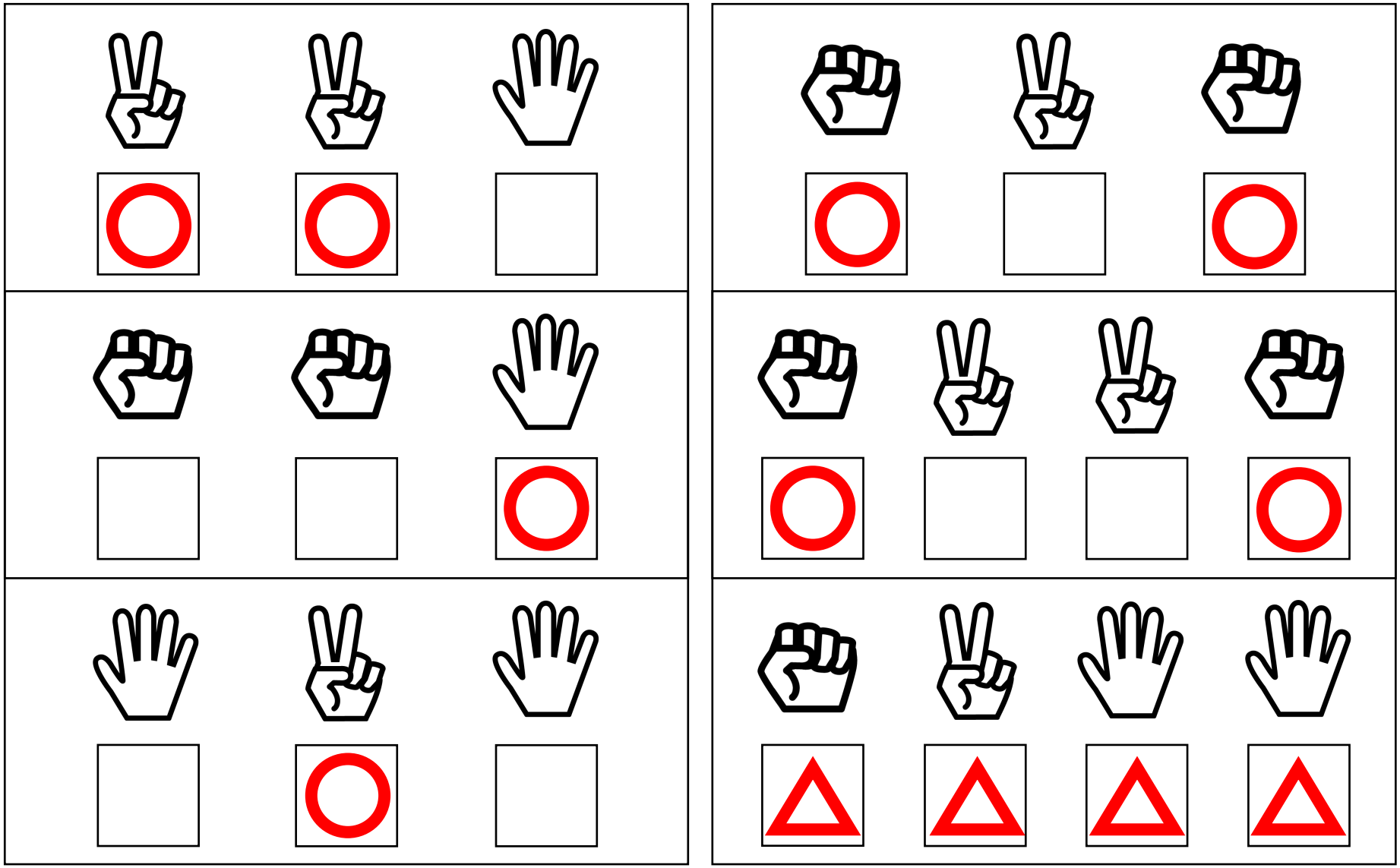

勝つ手の下のお部屋に丸を描きましょう。あいこの場合には、全部の手の下に三角を描きましょう。

©慶楓会 / 株式会社CH kids　本紙の複製、電子化、紙媒体や電子媒体への掲載、他者への譲渡、その他の頒布行為ならびに会員外の方の使用を固く禁じます。

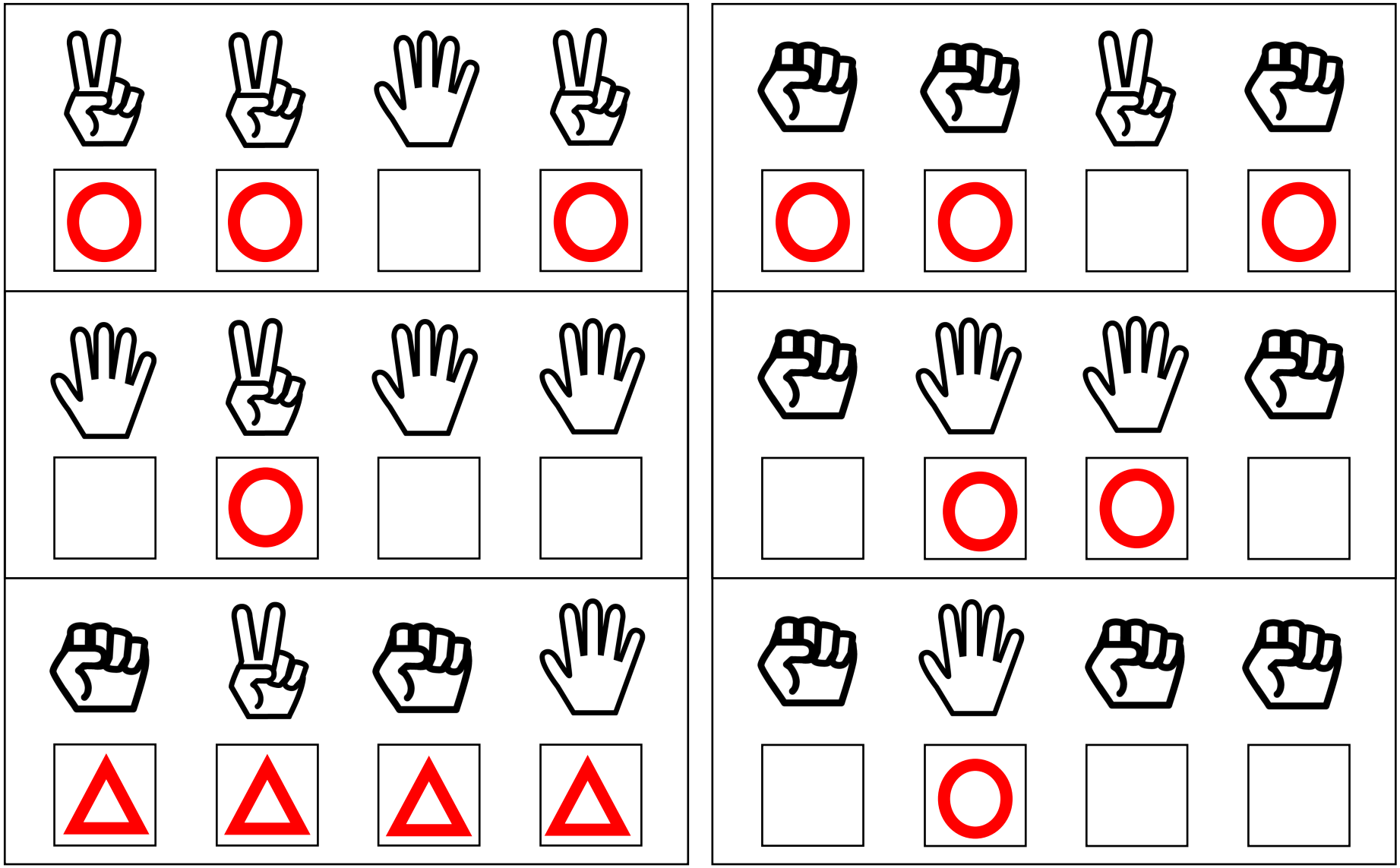

勝つ手の下のお部屋に丸を描きましょう。あいこの場合には、全部の手の下に三角を描きましょう。

©慶楓会 / 株式会社CH kids　本紙の複製、電子化、紙媒体や電子媒体への掲載、他者への譲渡、その他の頒布行為ならびに会員外の方の使用を固く禁じます。

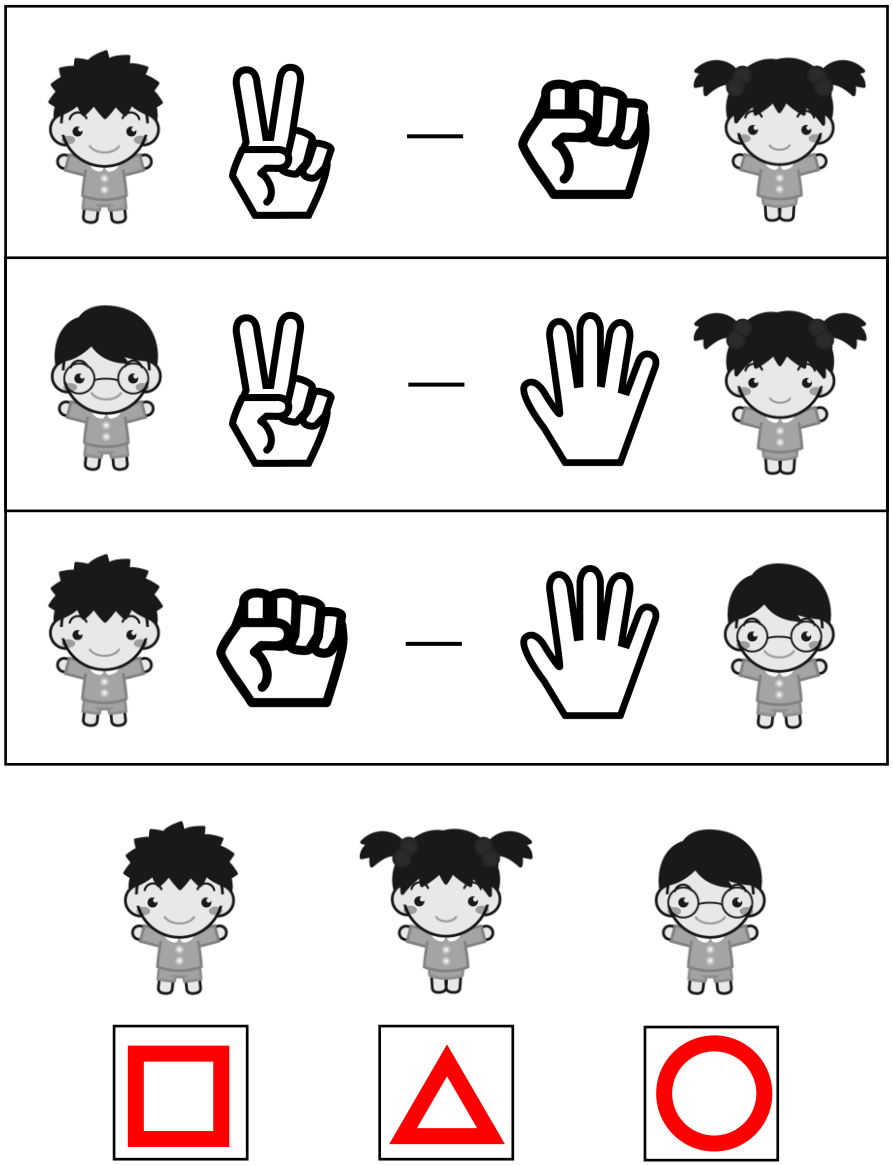

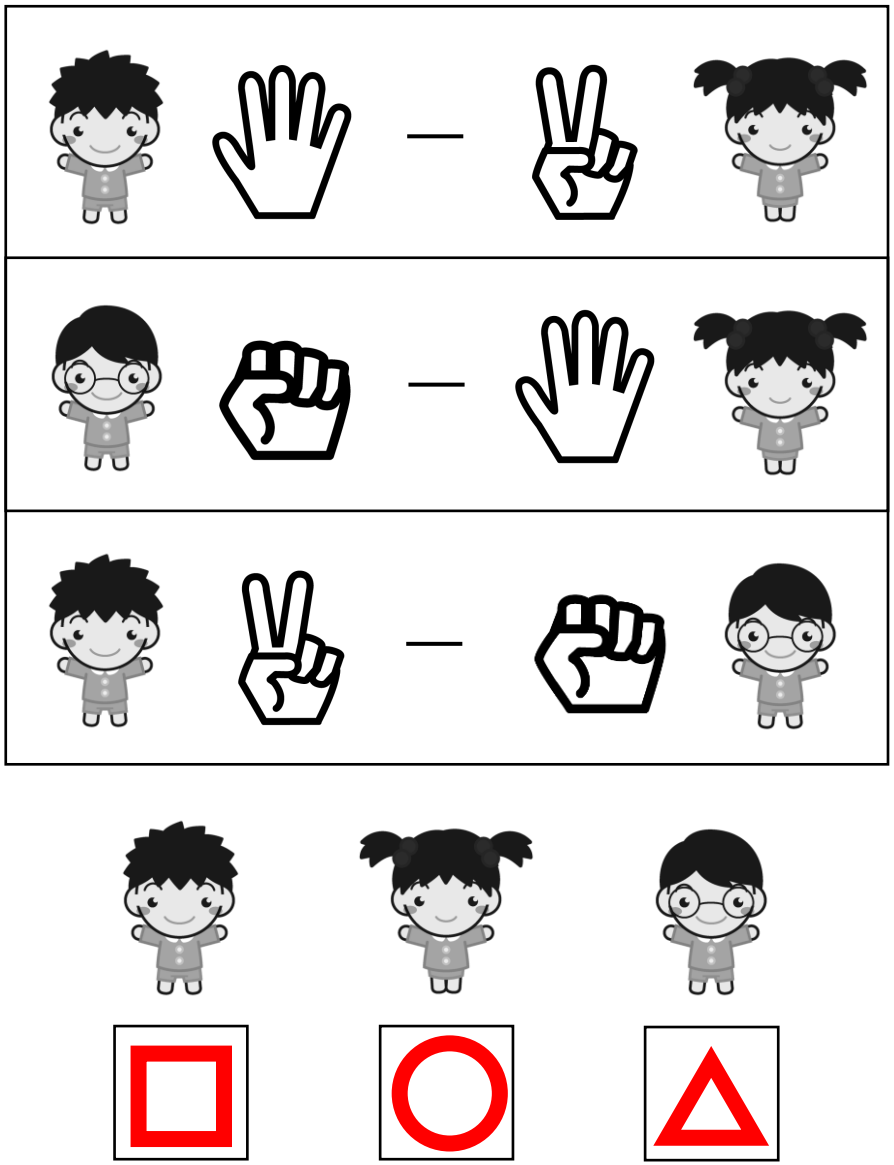

一番勝った人の下のお部屋に丸、二番目に三角、三番目を描きましょう。 勝ち順：左Ⅲ Ⅱ Ⅰ／左Ⅲ Ⅰ Ⅱ

©慶楓会 / 株式会社CH kids　本紙の複製、電子化、紙媒体や電子媒体への掲載、他者への譲渡、その他の頒布行為ならびに会員外の方の使用を固く禁じます。

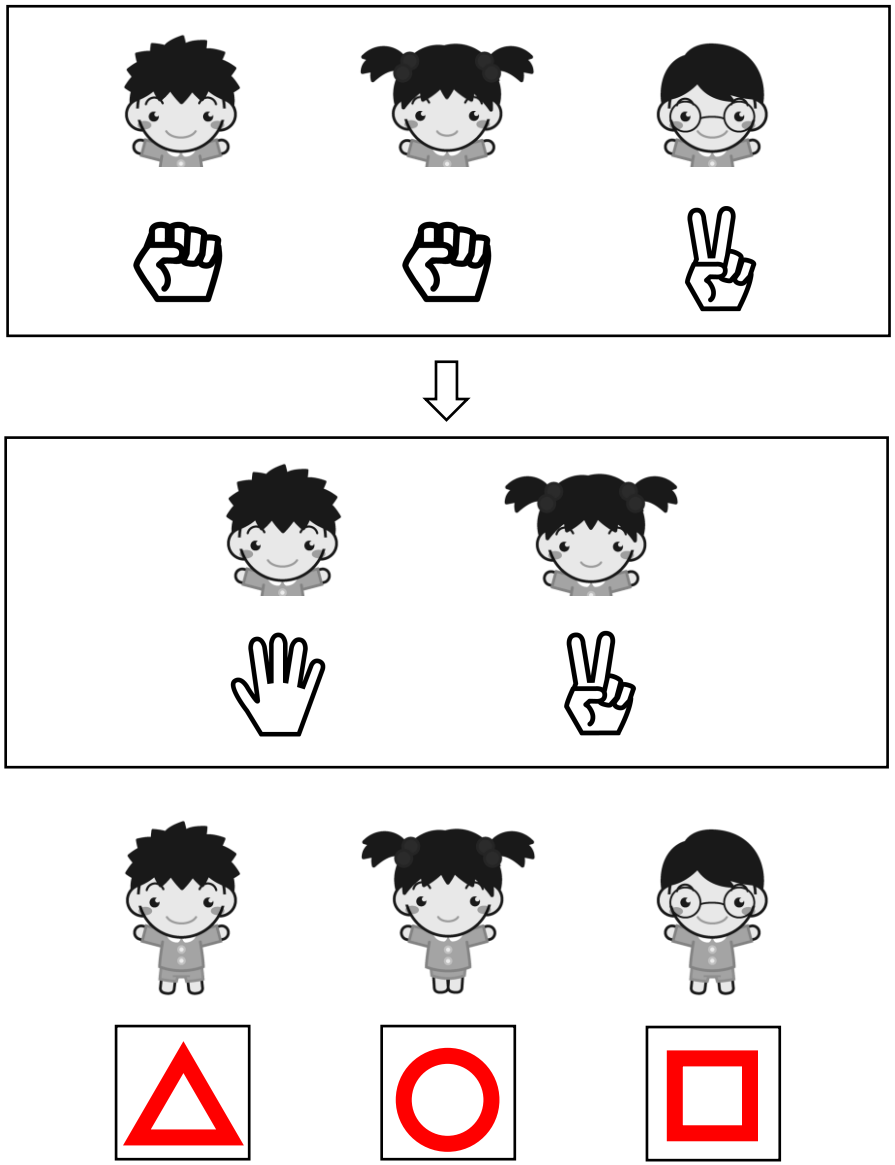

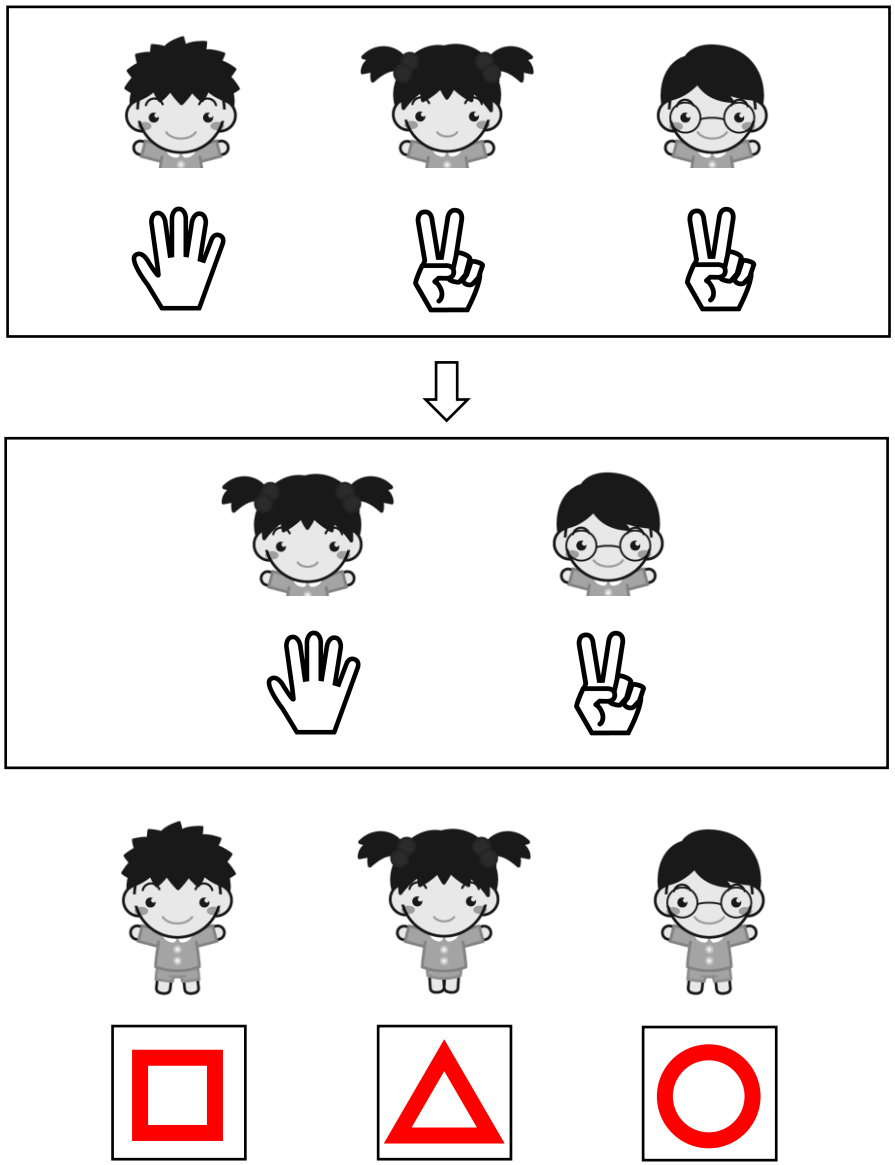

一番勝った人の下のお部屋に丸、二番目に三角、三番目に四角を描きましょう。 勝ち順：左Ⅱ Ⅰ Ⅲ／右Ⅲ Ⅱ Ⅰ

©慶楓会 / 株式会社CH kids　本紙の複製、電子化、紙媒体や電子媒体への掲載、他者への譲渡、その他の頒布行為ならびに会員外の方の使用を固く禁じます。

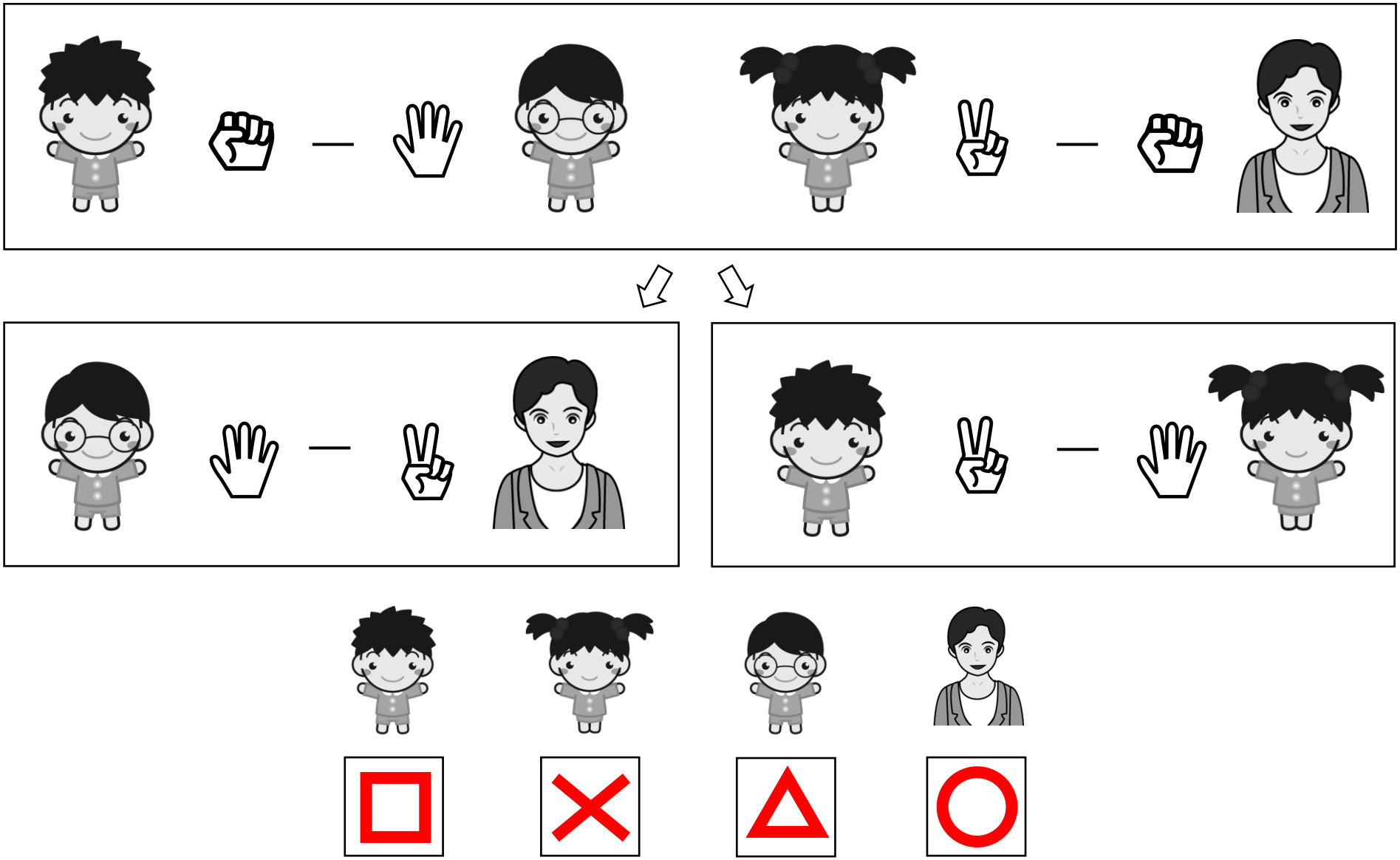

一番勝った人の下のお部屋に丸、二番目に三角、三番目に四角、四番目に×を描きましょう。 勝ち順：Ⅲ Ⅳ Ⅱ Ⅰ

©慶楓会 / 株式会社CH kids　本紙の複製、電子化、紙媒体や電子媒体への掲載、他者への譲渡、その他の頒布行為ならびに会員外の方の使用を固く禁じます。

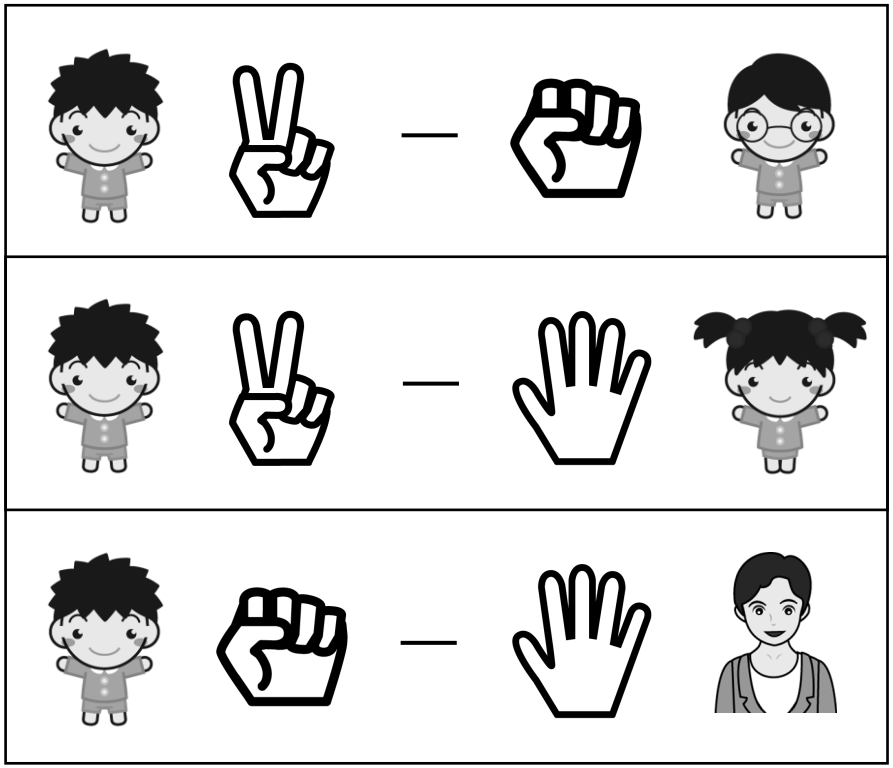

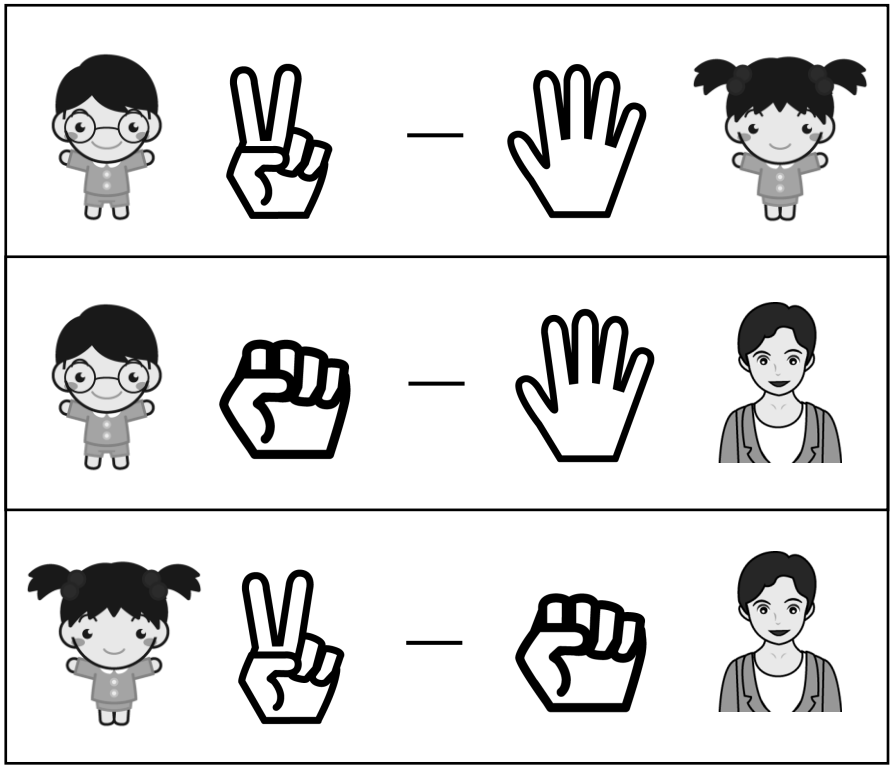

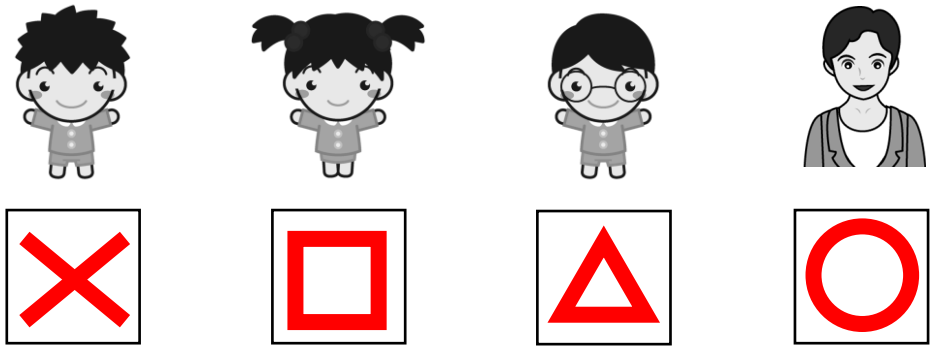

一番勝った人の下のお部屋に丸、二番目に三角、三番目に四角、四番目に×を描きましょう。 勝ち順：ⅢⅣⅡⅠ

©慶楓会 / 株式会社CH kids　本紙の複製、電子化、紙媒体や電子媒体への掲載、他者への譲渡、その他の頒布行為ならびに会員外の方の使用を固く禁じます。

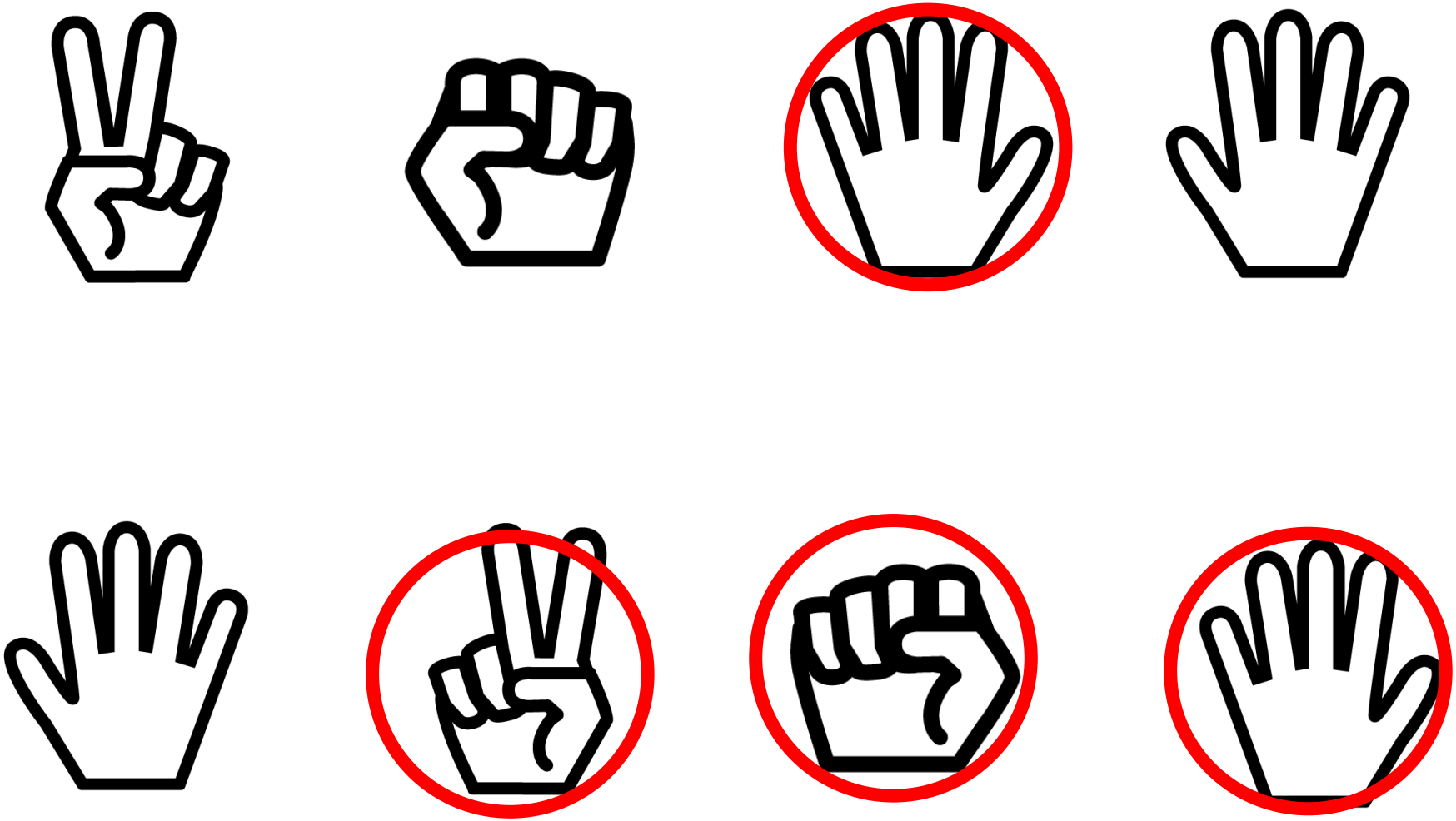

この中で、右手に丸をつけましょう。

©慶楓会 / 株式会社CH kids　本紙の複製、電子化、紙媒体や電子媒体への掲載、他者への譲渡、その他の頒布行為ならびに会員外の方の使用を固く禁じます。