# 等分

（３３　等分）


©慶楓会 / 株式会社CH kids　本紙の複製、電子化、紙媒体や電子媒体への掲載、他者への譲渡、その他の頒布行為ならびに会員外の方の使用を固く禁じます。

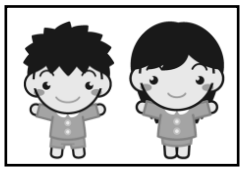

下の形を子供達二人に、同じ大きさで分けてあげるには、どのように切ったらよいでしょうか。線を描きましょう。

©慶楓会 / 株式会社CH kids　本紙の複製、電子化、紙媒体や電子媒体への掲載、他者への譲渡、その他の頒布行為ならびに会員外の方の使用を固く禁じます。

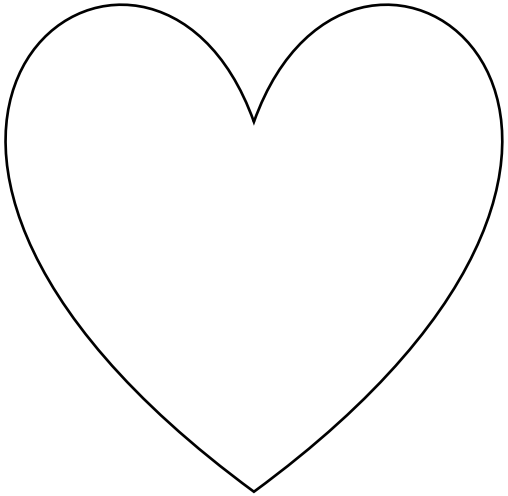

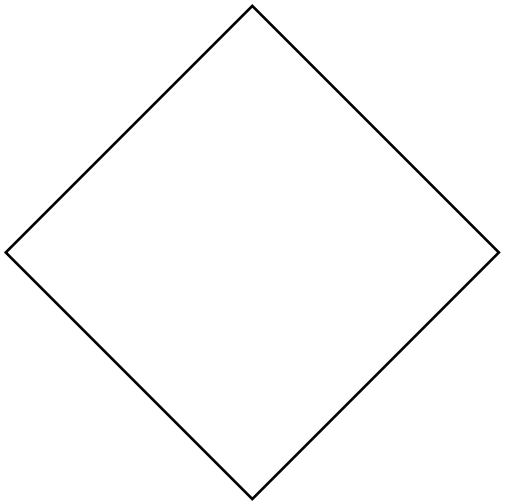

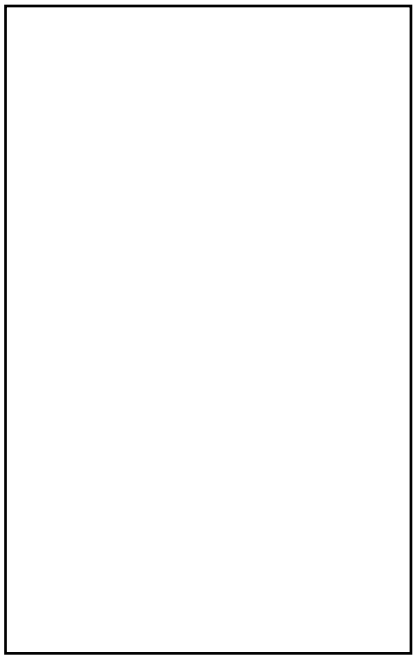

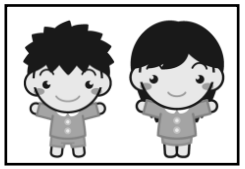

下の形を子供達二人に、同じ大きさで分けてあげるには、どのように切ったらよいでしょうか。線を描きましょう。

©慶楓会 / 株式会社CH kids　本紙の複製、電子化、紙媒体や電子媒体への掲載、他者への譲渡、その他の頒布行為ならびに会員外の方の使用を固く禁じます。

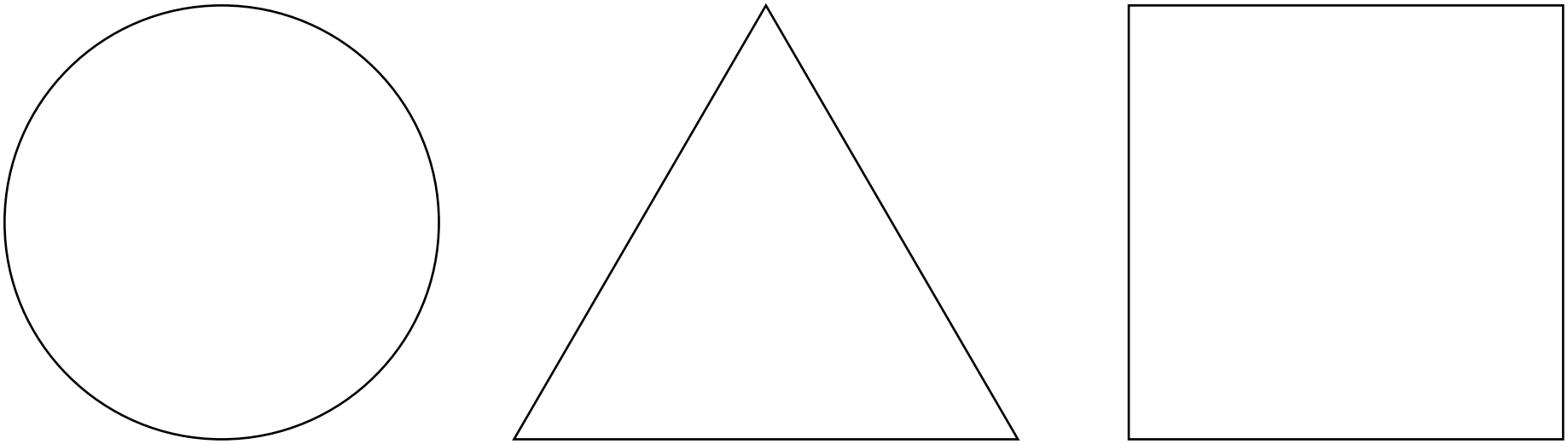

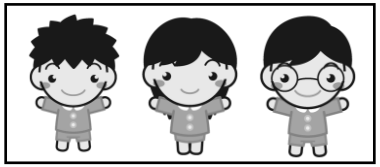

下の形を子供達三人に、同じ大きさで分けてあげるには、どのように切ったらよいでしょうか。線を描きましょう。

©慶楓会 / 株式会社CH kids　本紙の複製、電子化、紙媒体や電子媒体への掲載、他者への譲渡、その他の頒布行為ならびに会員外の方の使用を固く禁じます。

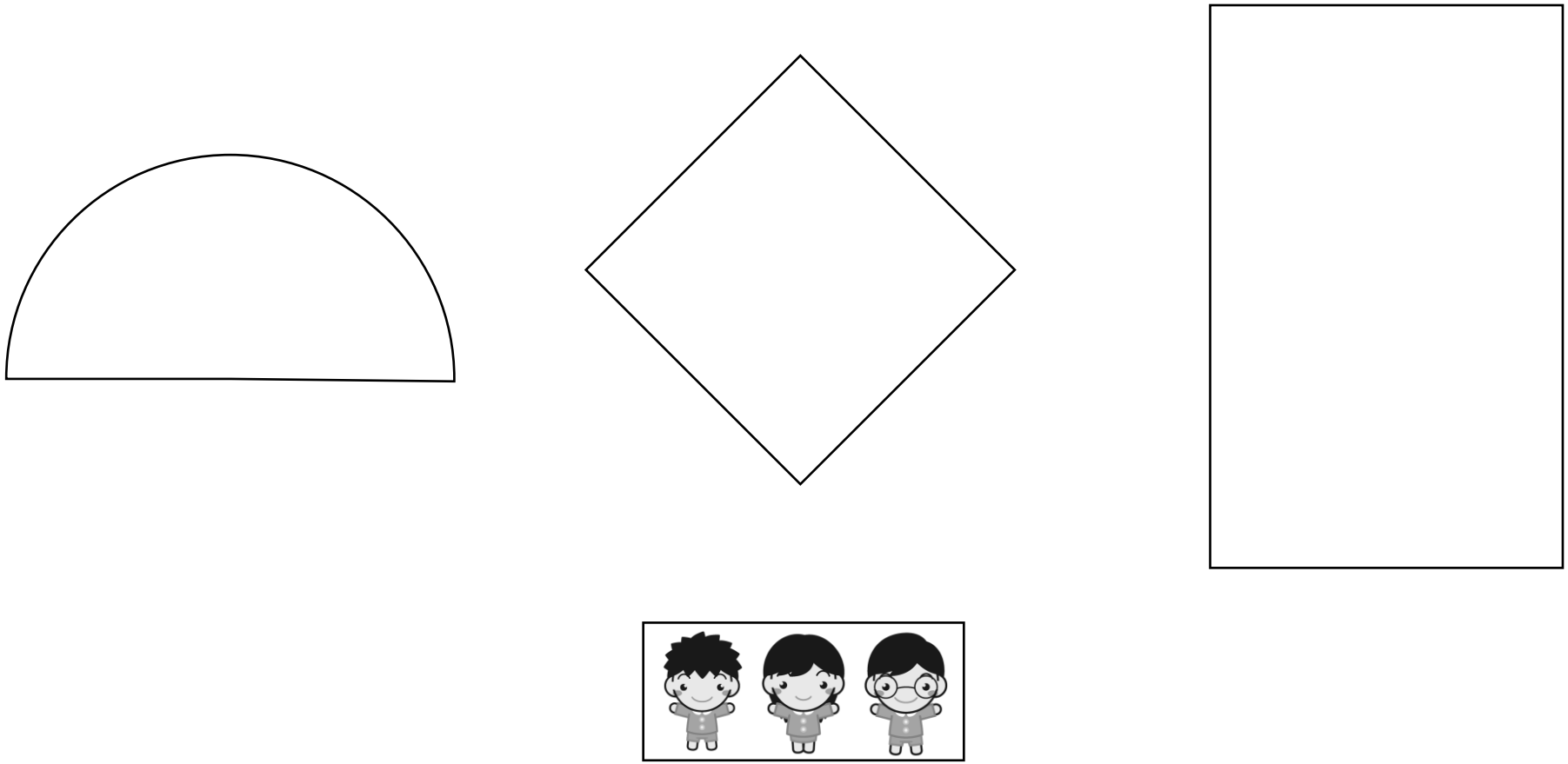

下の形を子供達三人に、同じ大きさで分けてあげるには、どのように切ったらよいでしょうか。線を描きましょう。

©慶楓会 / 株式会社CH kids　本紙の複製、電子化、紙媒体や電子媒体への掲載、他者への譲渡、その他の頒布行為ならびに会員外の方の使用を固く禁じます。

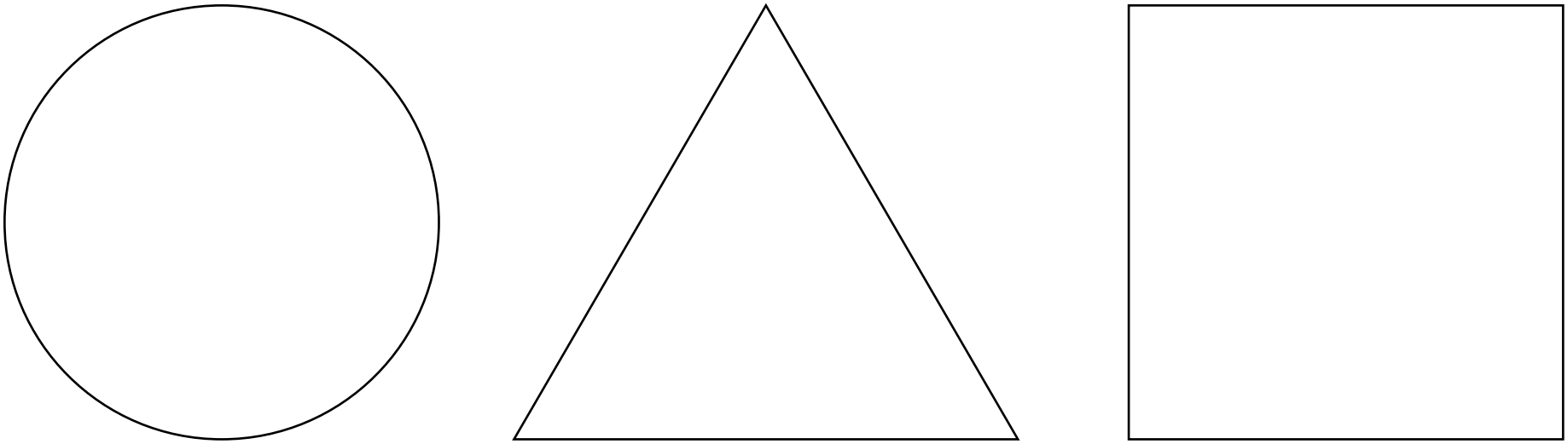

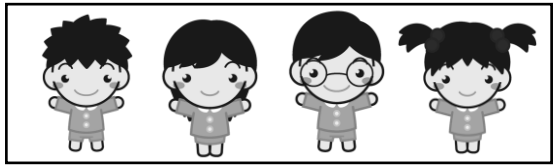

下の形を子供達四人に、同じ大きさで分けてあげるには、どのように切ったらよいでしょうか。線を描きましょう。

©慶楓会 / 株式会社CH kids　本紙の複製、電子化、紙媒体や電子媒体への掲載、他者への譲渡、その他の頒布行為ならびに会員外の方の使用を固く禁じます。

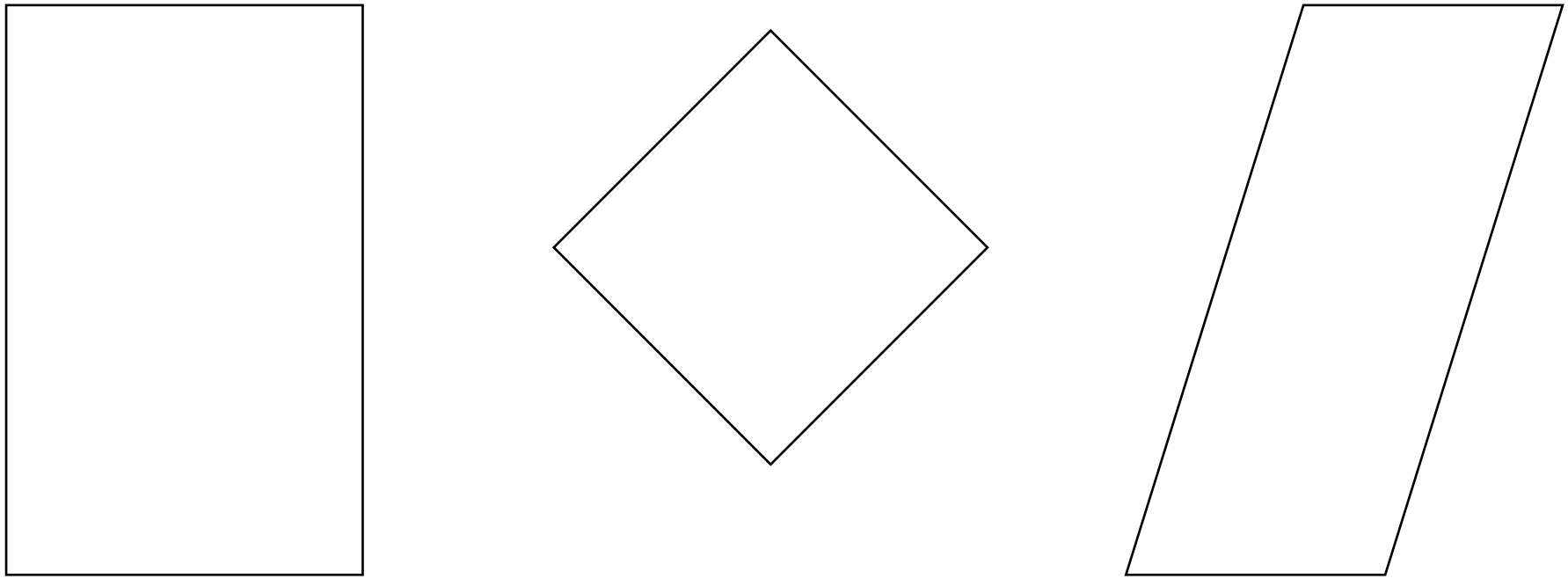

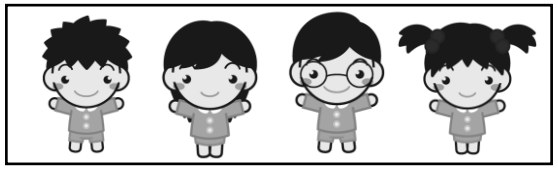

下の形を子供達四人に、同じ大きさで分けてあげるには、どのように切ったらよいでしょうか。線を描きましょう。

©慶楓会 / 株式会社CH kids　本紙の複製、電子化、紙媒体や電子媒体への掲載、他者への譲渡、その他の頒布行為ならびに会員外の方の使用を固く禁じます。

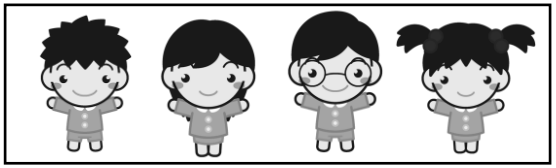

下の形を子供達四人に、同じ大きさで分けてあげるには、どのように切ったらよいでしょうか。線を描きましょう。

©慶楓会 / 株式会社CH kids　本紙の複製、電子化、紙媒体や電子媒体への掲載、他者への譲渡、その他の頒布行為ならびに会員外の方の使用を固く禁じます。

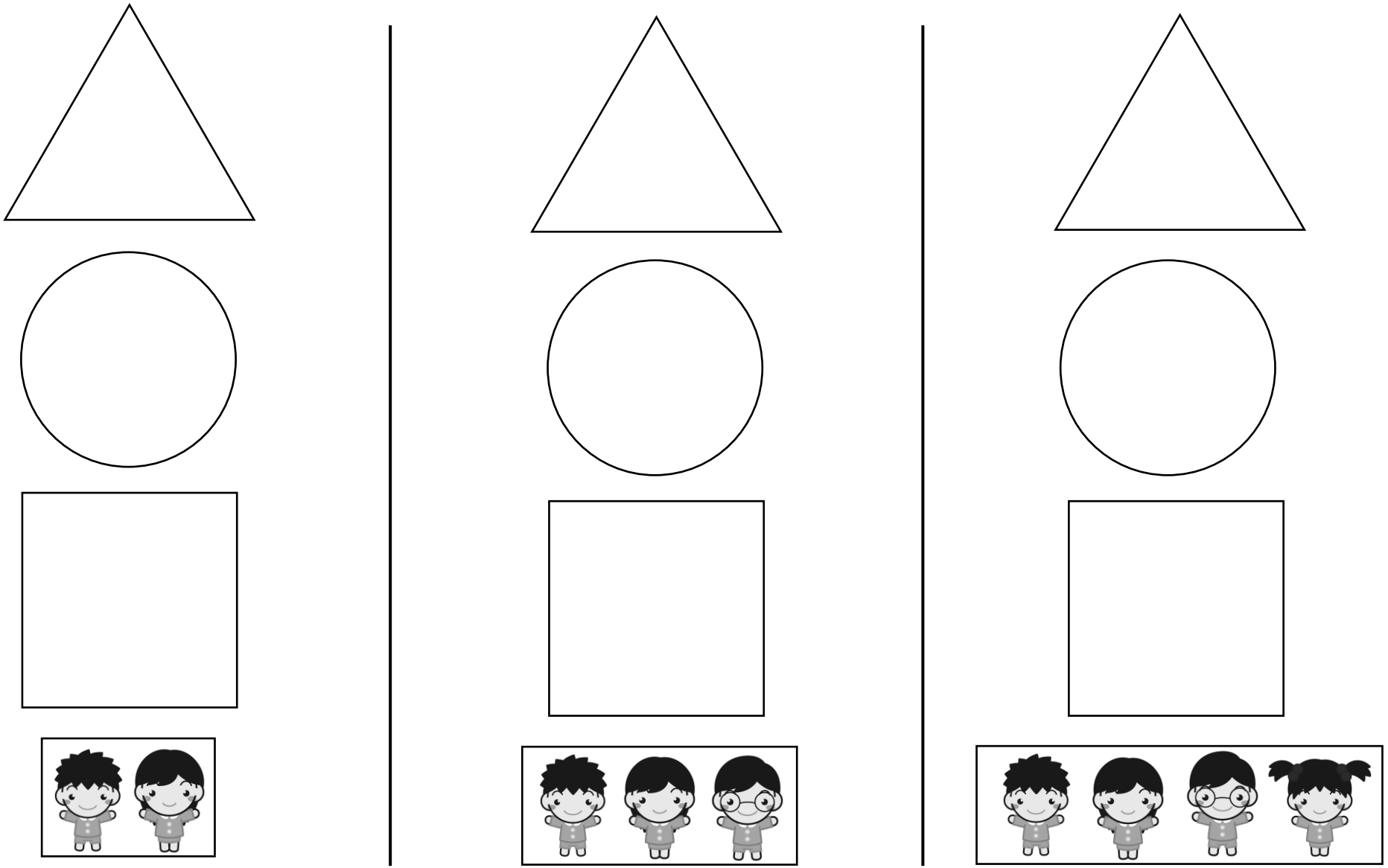

下の形を子供達に、同じ大きさで分けてあげるには、どのように切ったらよいでしょうか。線を描きましょう。

©慶楓会 / 株式会社CH kids　本紙の複製、電子化、紙媒体や電子媒体への掲載、他者への譲渡、その他の頒布行為ならびに会員外の方の使用を固く禁じます。

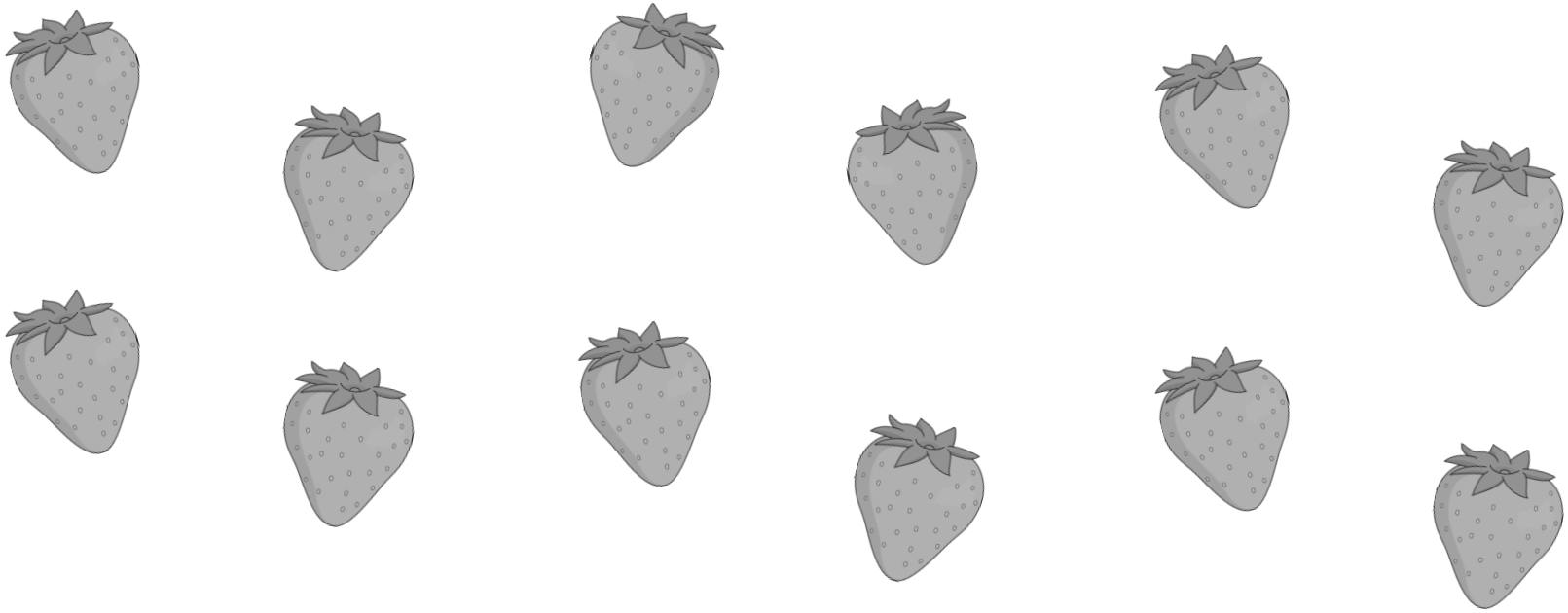

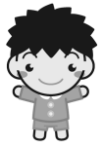

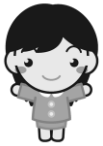

いちごを子供達二人に、同じ数ずつ分けてあげるには、いくつずつに分けたら良いでしょうか。その数だけ、それぞれの人の横のお部屋に丸を描きましょう。

©慶楓会 / 株式会社CH kids　本紙の複製、電子化、紙媒体や電子媒体への掲載、他者への譲渡、その他の頒布行為ならびに会員外の方の使用を固く禁じます。

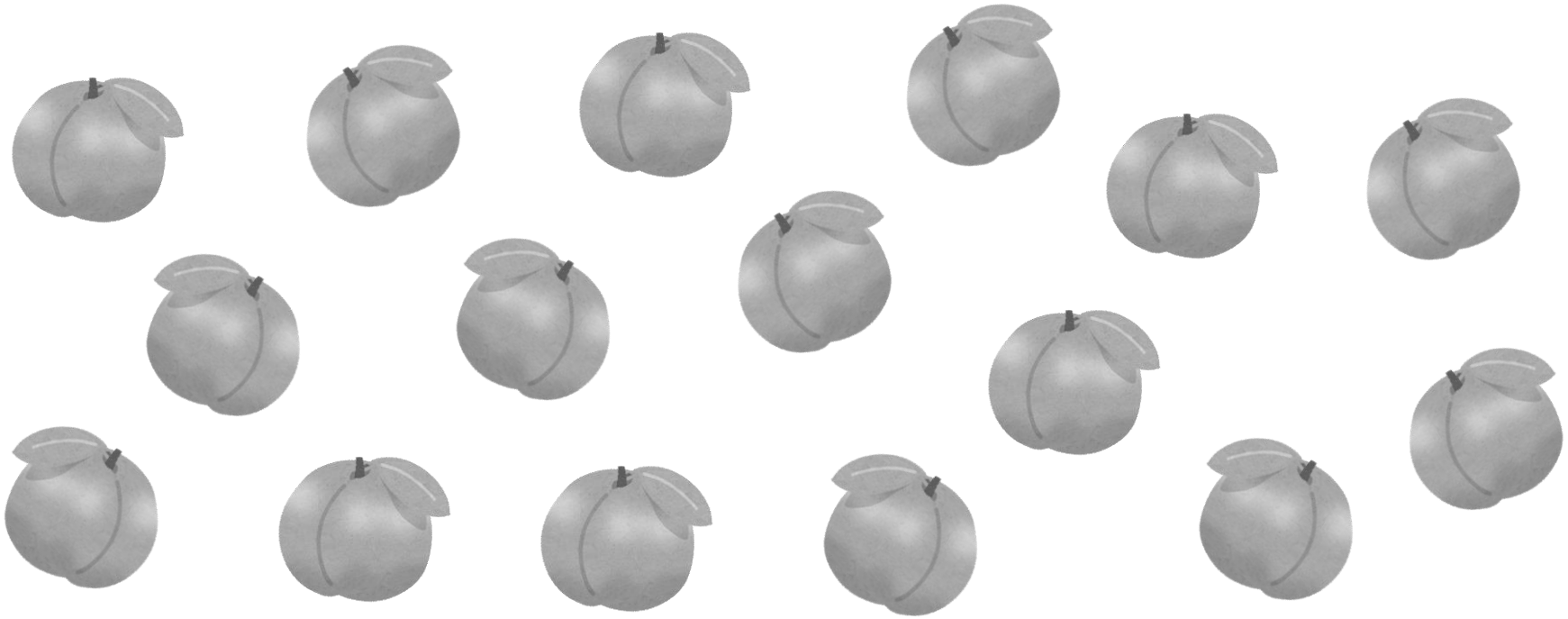

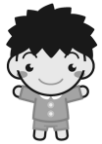

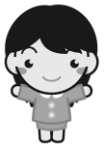

桃を子供達二人に、同じ数ずつ分けてあげるには、いくつずつに分けたら良いでしょうか。その数だけ、それぞれの人の横のお部屋に丸を描きましょう。

©慶楓会 / 株式会社CH kids　本紙の複製、電子化、紙媒体や電子媒体への掲載、他者への譲渡、その他の頒布行為ならびに会員外の方の使用を固く禁じます。

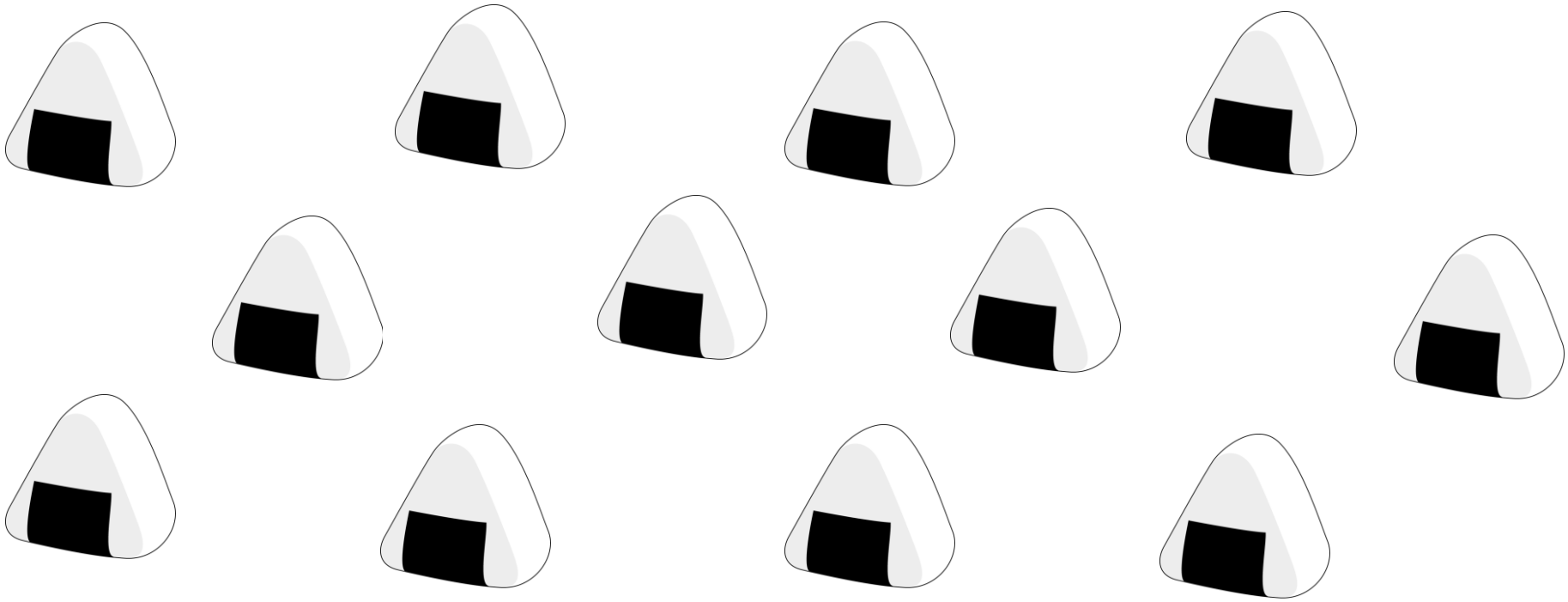

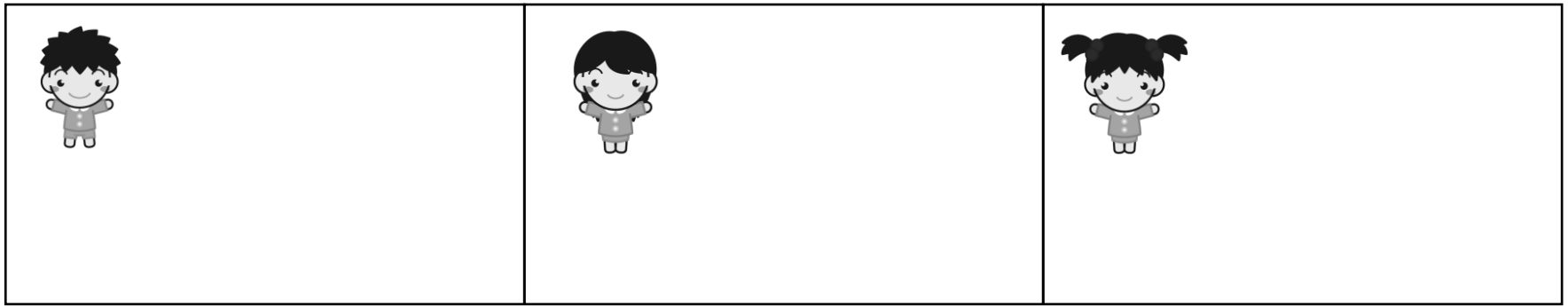

おにぎりを子供達三人に、同じ数ずつ分けてあげるには、いくつずつに分けたら良いでしょうか。その数だけ、それぞれの人の横のお部屋に丸を描きましょう。

©慶楓会 / 株式会社CH kids　本紙の複製、電子化、紙媒体や電子媒体への掲載、他者への譲渡、その他の頒布行為ならびに会員外の方の使用を固く禁じます。

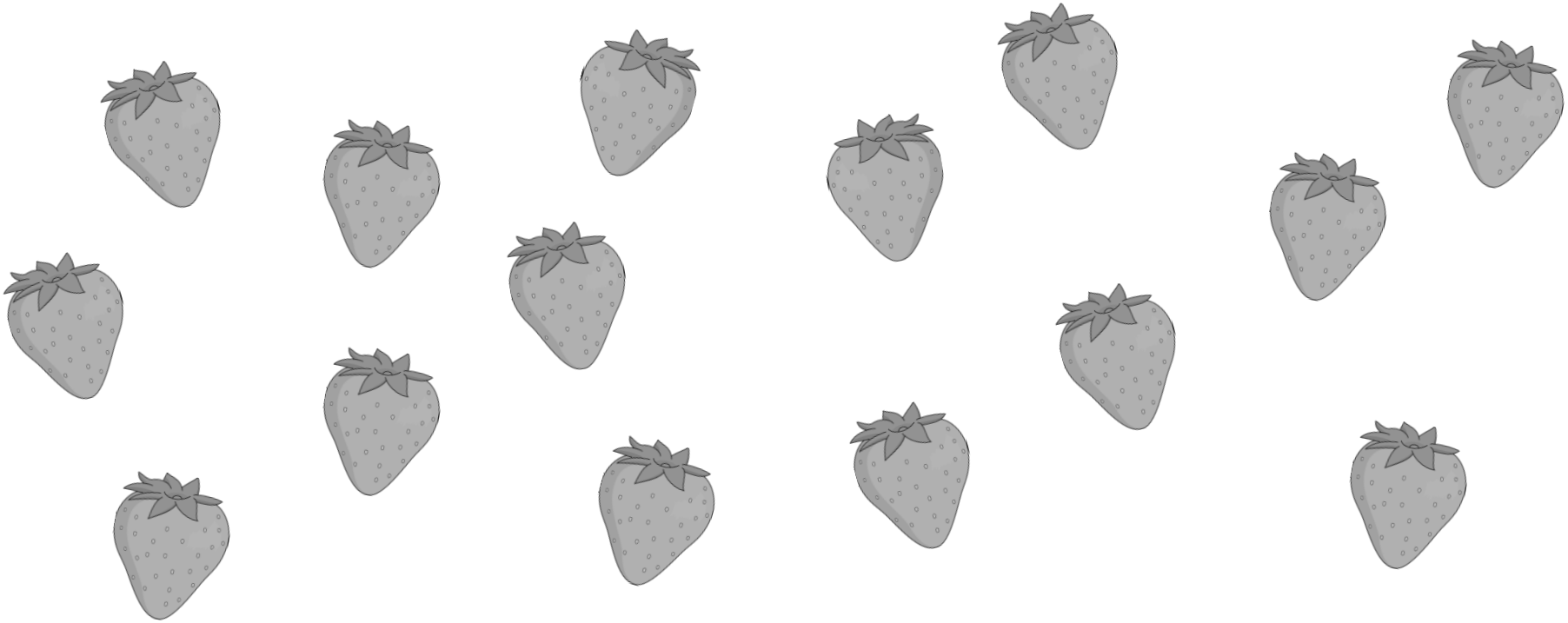

いちごを子供達三人に、同じ数ずつ分けてあげるには、いくつずつに分けたら良いでしょうか。その数だけ、それぞれの人の横のお部屋に丸を描きましょう。

©慶楓会 / 株式会社CH kids　本紙の複製、電子化、紙媒体や電子媒体への掲載、他者への譲渡、その他の頒布行為ならびに会員外の方の使用を固く禁じます。

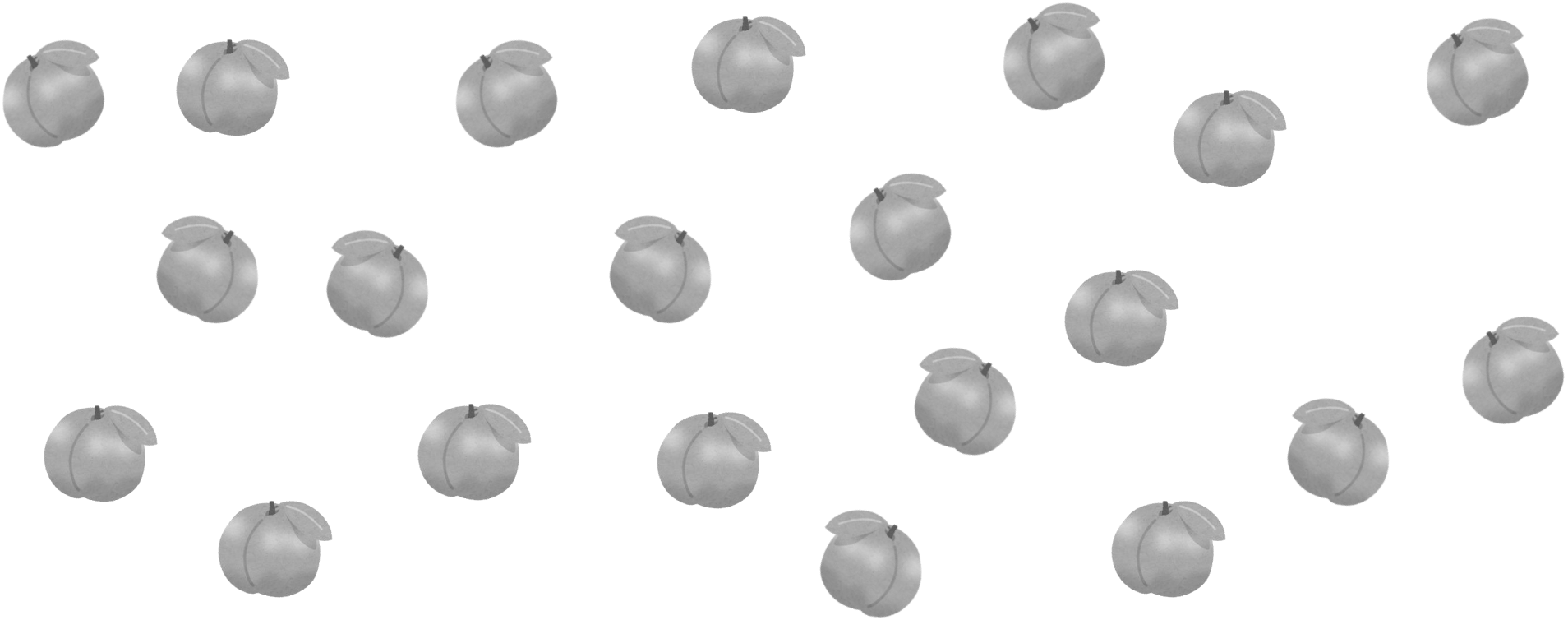

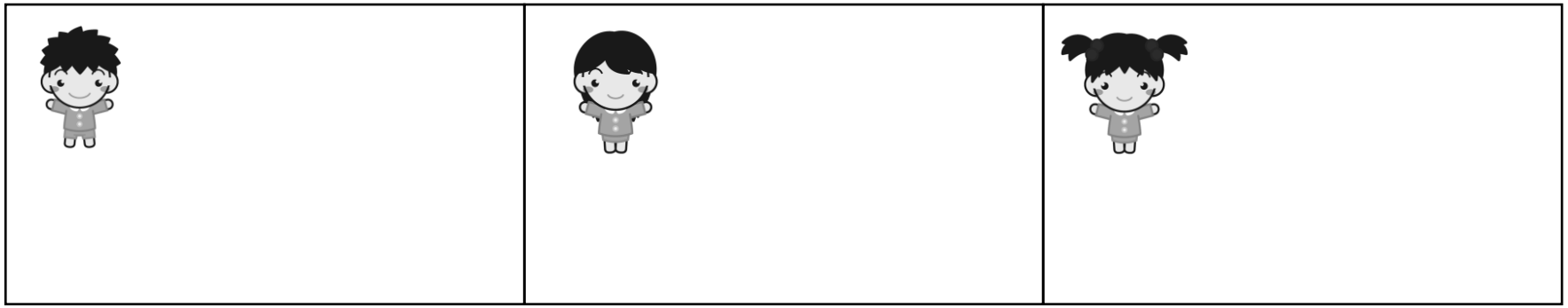

桃を子供達三人に、同じ数ずつ分けてあげるには、いくつずつに分けたら良いでしょうか。その数だけ、それぞれの人の横のお部屋に丸を描きましょう。

©慶楓会 / 株式会社CH kids　本紙の複製、電子化、紙媒体や電子媒体への掲載、他者への譲渡、その他の頒布行為ならびに会員外の方の使用を固く禁じます。

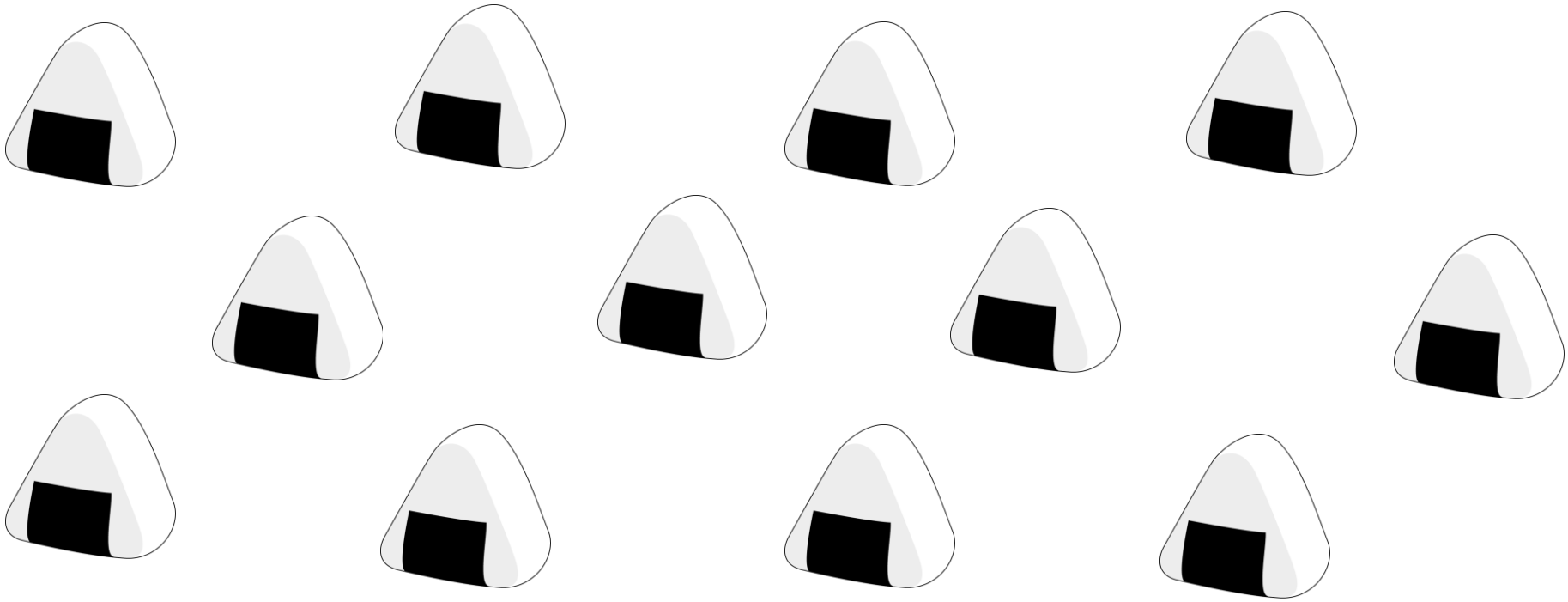

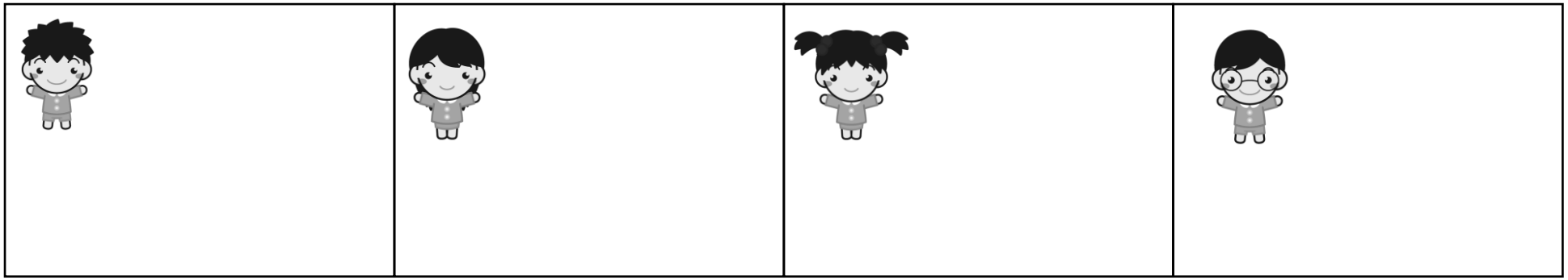

おにぎりを子供達四人に、同じ数ずつ分けてあげるには、いくつずつに分けたら良いでしょうか。その数だけ、それぞれの人の横のお部屋に丸を描きましょう。

©慶楓会 / 株式会社CH kids　本紙の複製、電子化、紙媒体や電子媒体への掲載、他者への譲渡、その他の頒布行為ならびに会員外の方の使用を固く禁じます。

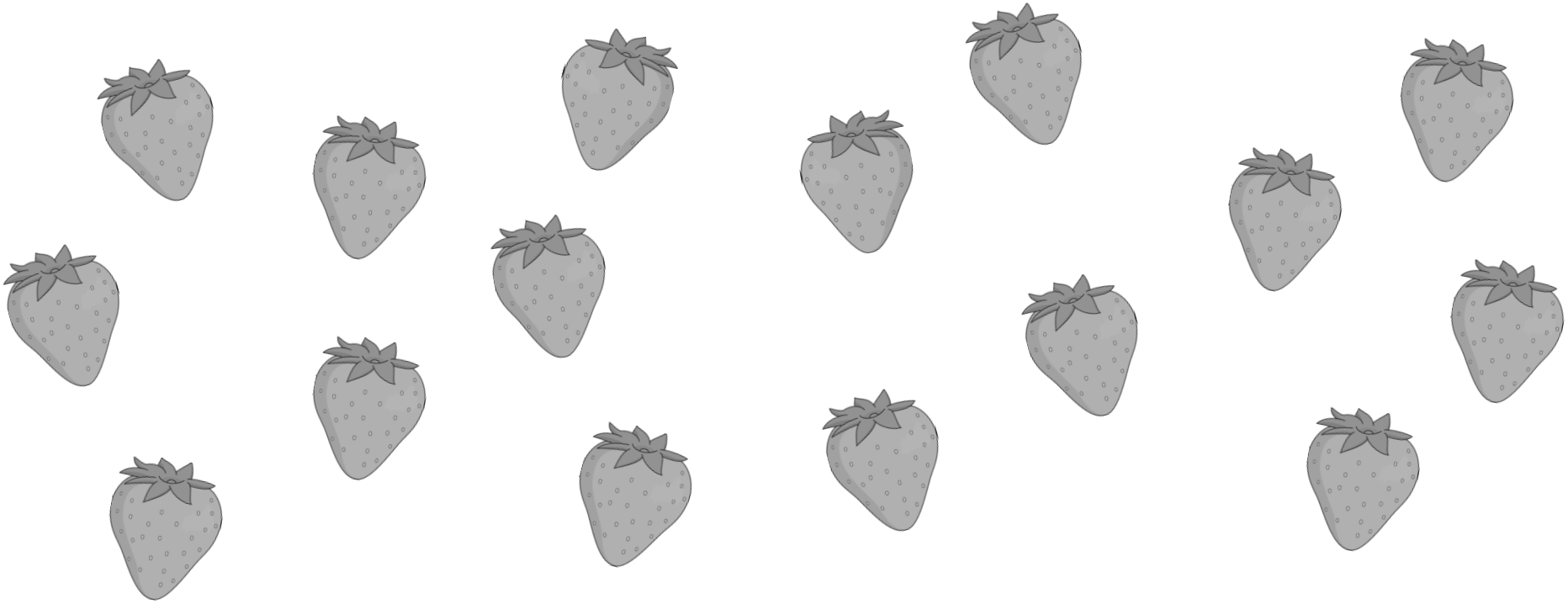

いちごを子供達四人に、同じ数ずつ分けてあげるには、いくつずつに分けたら良いでしょうか。その数だけ、それぞれの人の横のお部屋に丸を描きましょう。

©慶楓会 / 株式会社CH kids　本紙の複製、電子化、紙媒体や電子媒体への掲載、他者への譲渡、その他の頒布行為ならびに会員外の方の使用を固く禁じます。

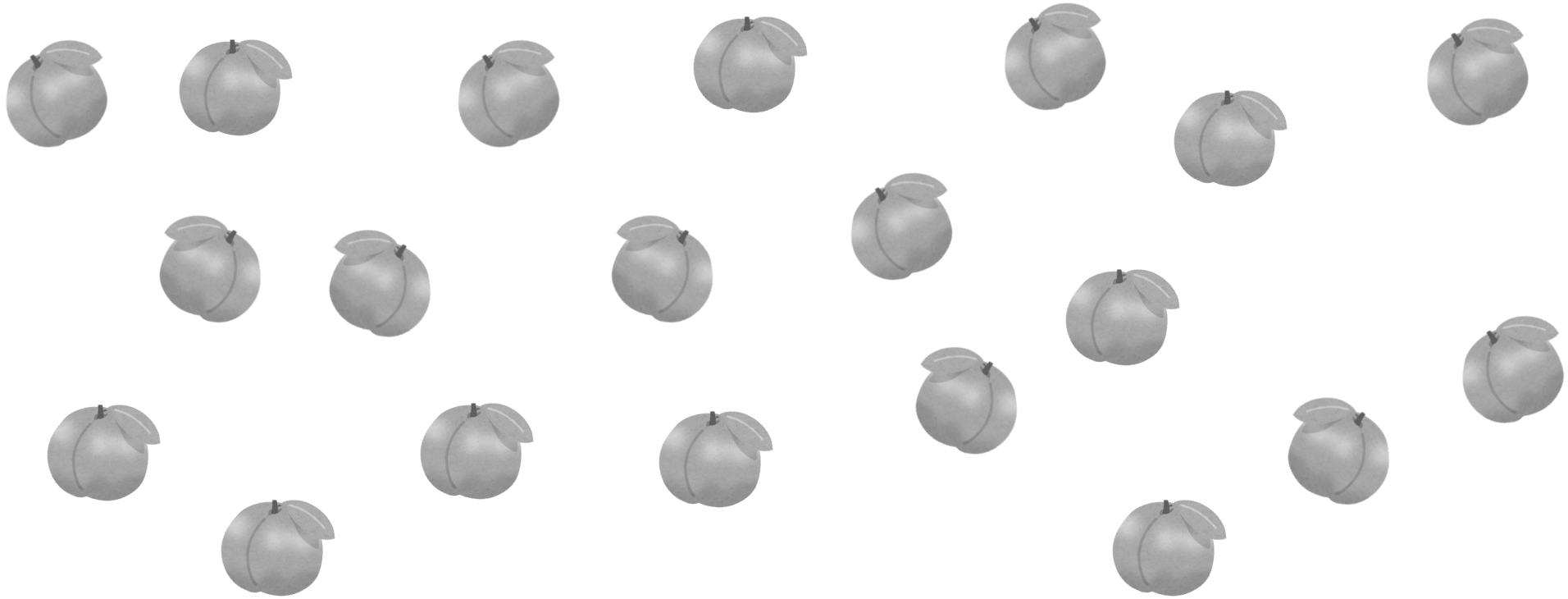

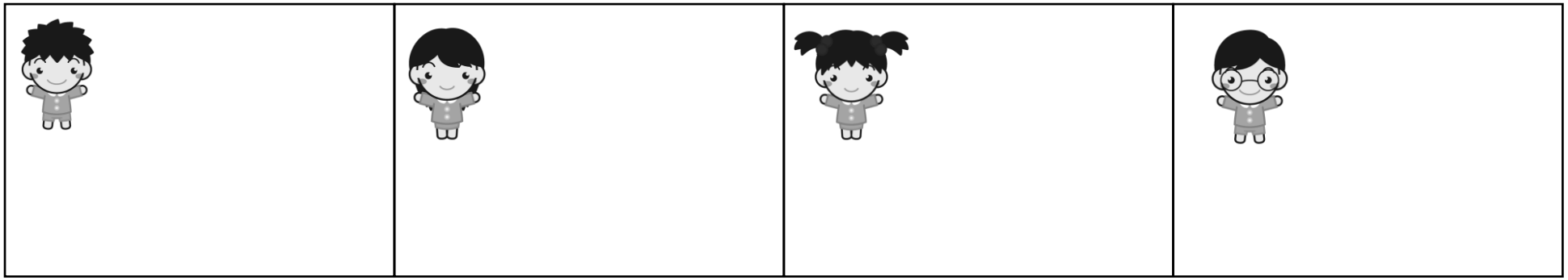

桃を子供達四人に、同じ数ずつ分けてあげるには、いくつずつに分けたら良いでしょうか。その数だけ、それぞれの人の横のお部屋に丸を描きましょう。

©慶楓会 / 株式会社CH kids　本紙の複製、電子化、紙媒体や電子媒体への掲載、他者への譲渡、その他の頒布行為ならびに会員外の方の使用を固く禁じます。

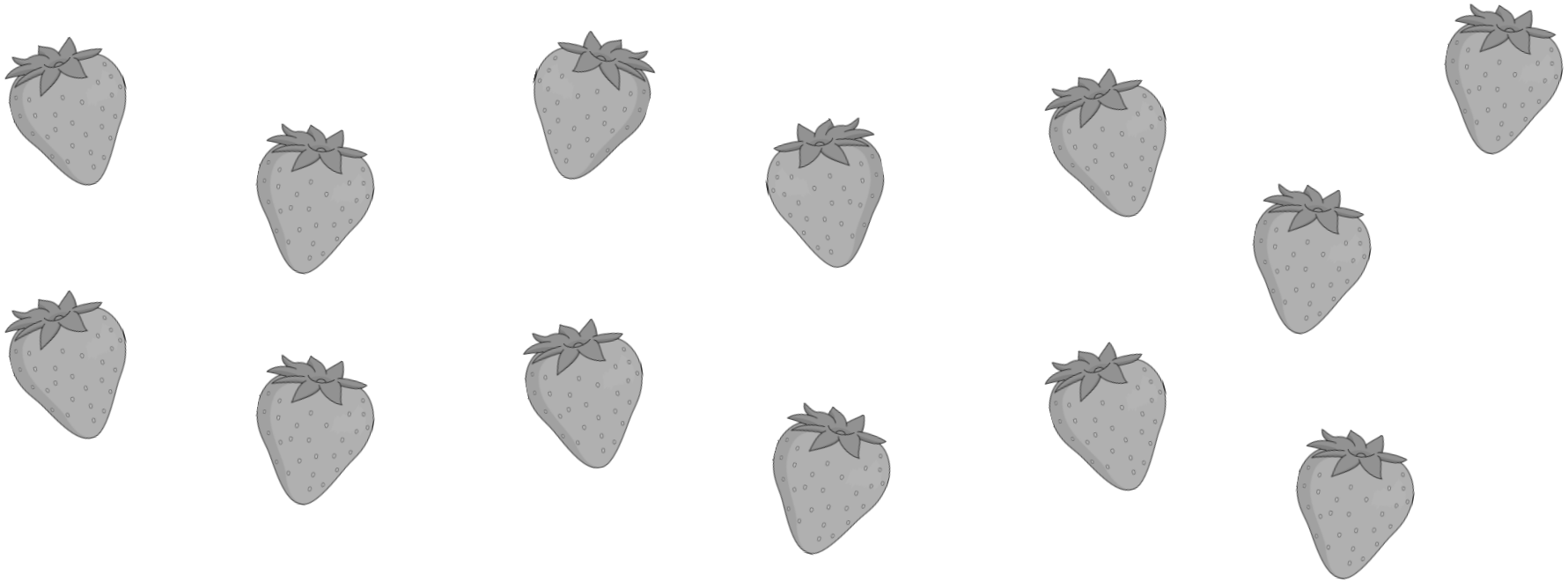

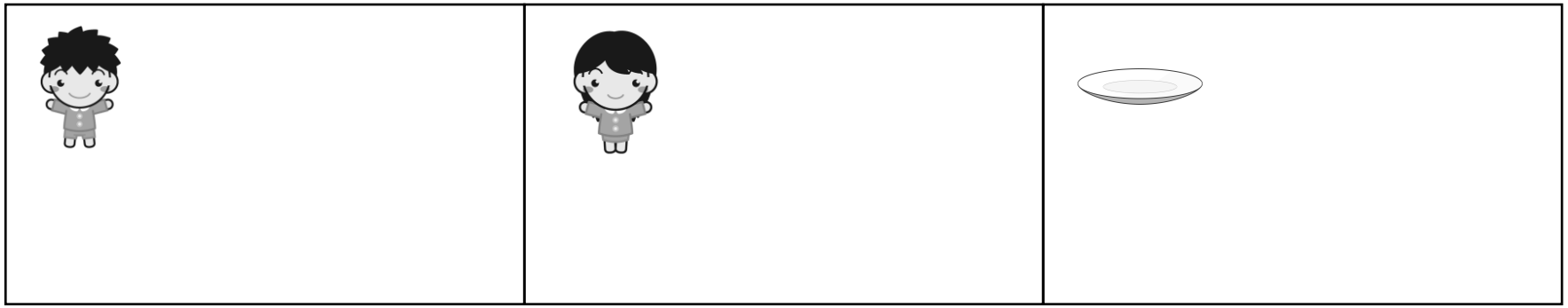

いちごを子供達二人に、同じ数ずつ分けてあげるには、いくつずつに分けたら良いでしょうか。その数だけ、それぞれの人の横のお部屋に丸を描きましょう。余りがある時には、余る数だけお皿のお部屋にバツを書きましょう。

©慶楓会 / 株式会社CH kids　本紙の複製、電子化、紙媒体や電子媒体への掲載、他者への譲渡、その他の頒布行為ならびに会員外の方の使用を固く禁じます。

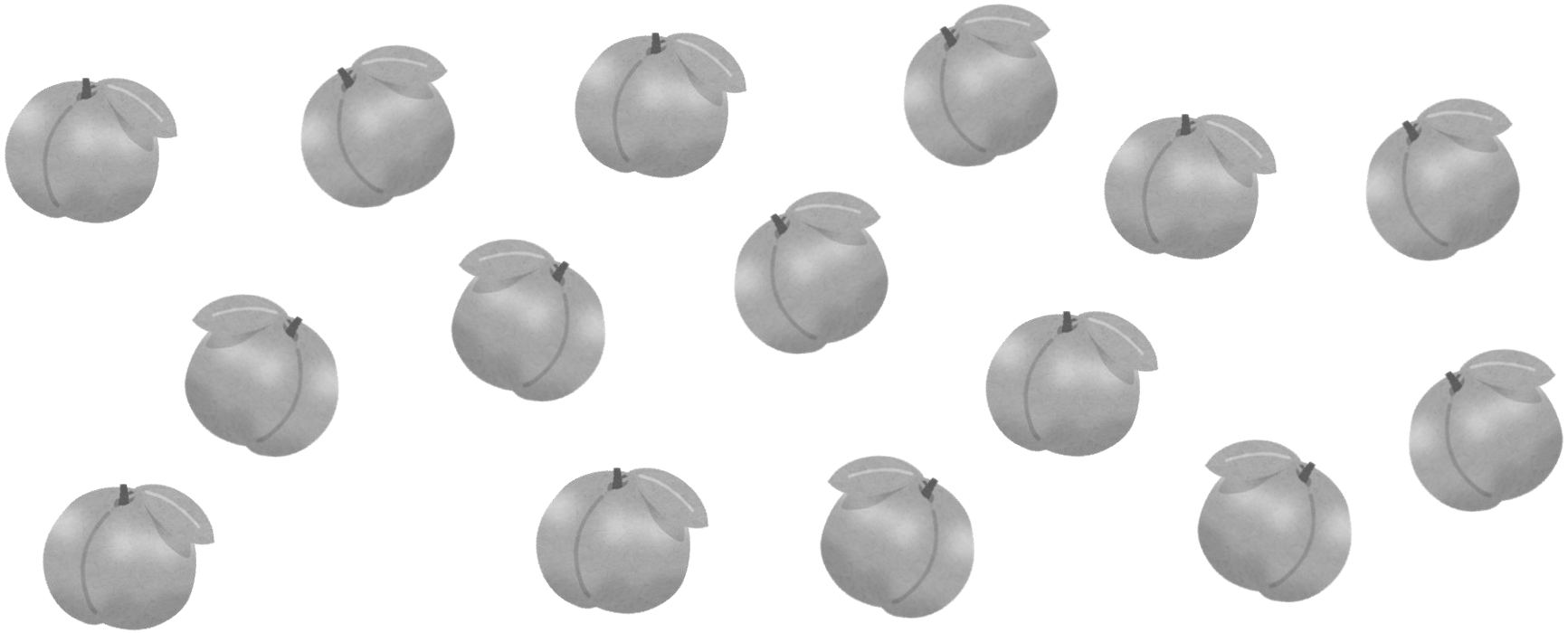

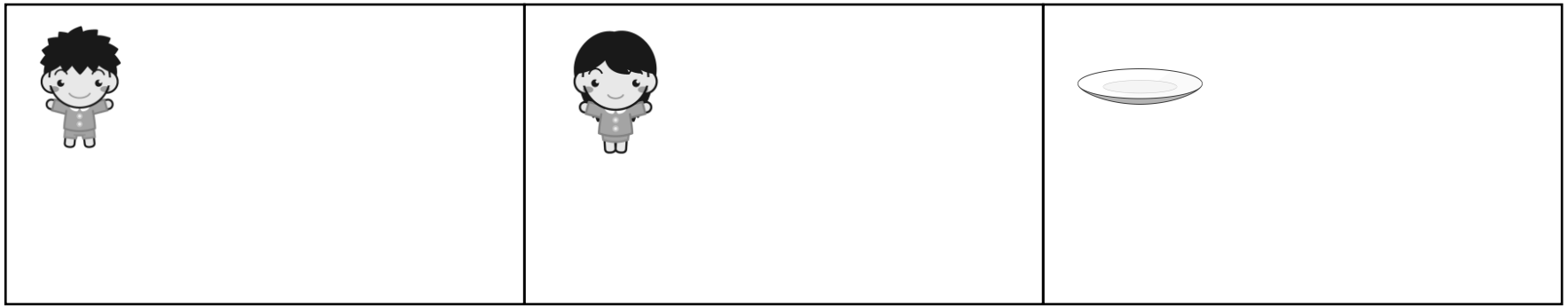

桃を子供達二人に、同じ数ずつ分けてあげるには、いくつずつに分けたら良いでしょうか。その数だけ、それぞれの人の横のお部屋に丸を描きましょう。余りがある時には、余る数だけお皿のお部屋にバツを書きましょう。

©慶楓会 / 株式会社CH kids　本紙の複製、電子化、紙媒体や電子媒体への掲載、他者への譲渡、その他の頒布行為ならびに会員外の方の使用を固く禁じます。

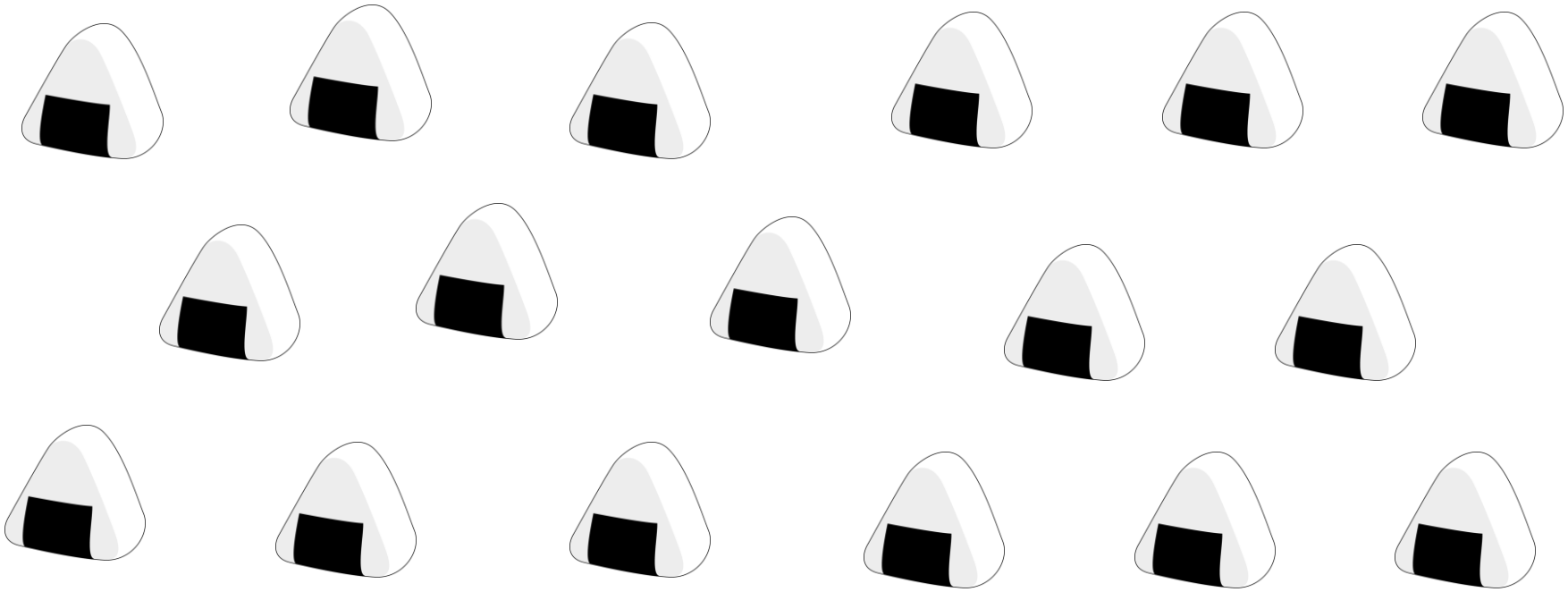

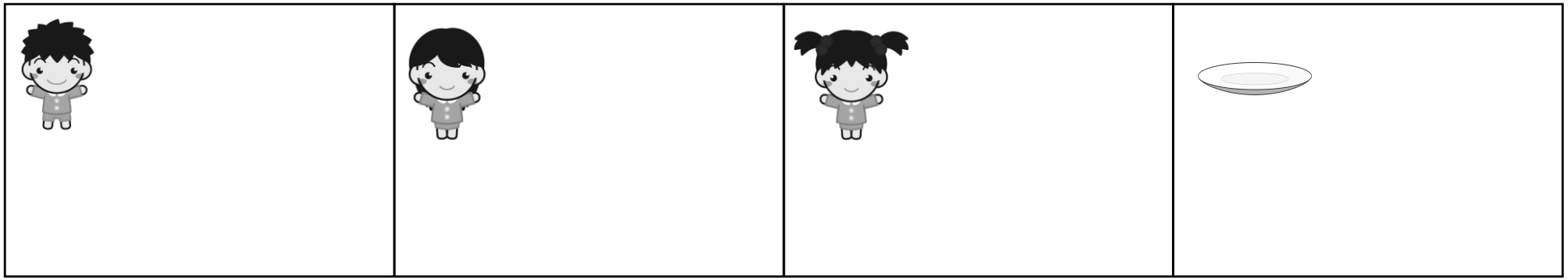

おにぎりを子供達三人に、同じ数ずつ分けてあげるには、いくつずつに分けたら良いでしょうか。その数だけ、それぞれの人の横のお部屋に丸を描きましょう。余りがある時には、余る数だけお皿のお部屋にバツを書きましょう。

©慶楓会 / 株式会社CH kids　本紙の複製、電子化、紙媒体や電子媒体への掲載、他者への譲渡、その他の頒布行為ならびに会員外の方の使用を固く禁じます。

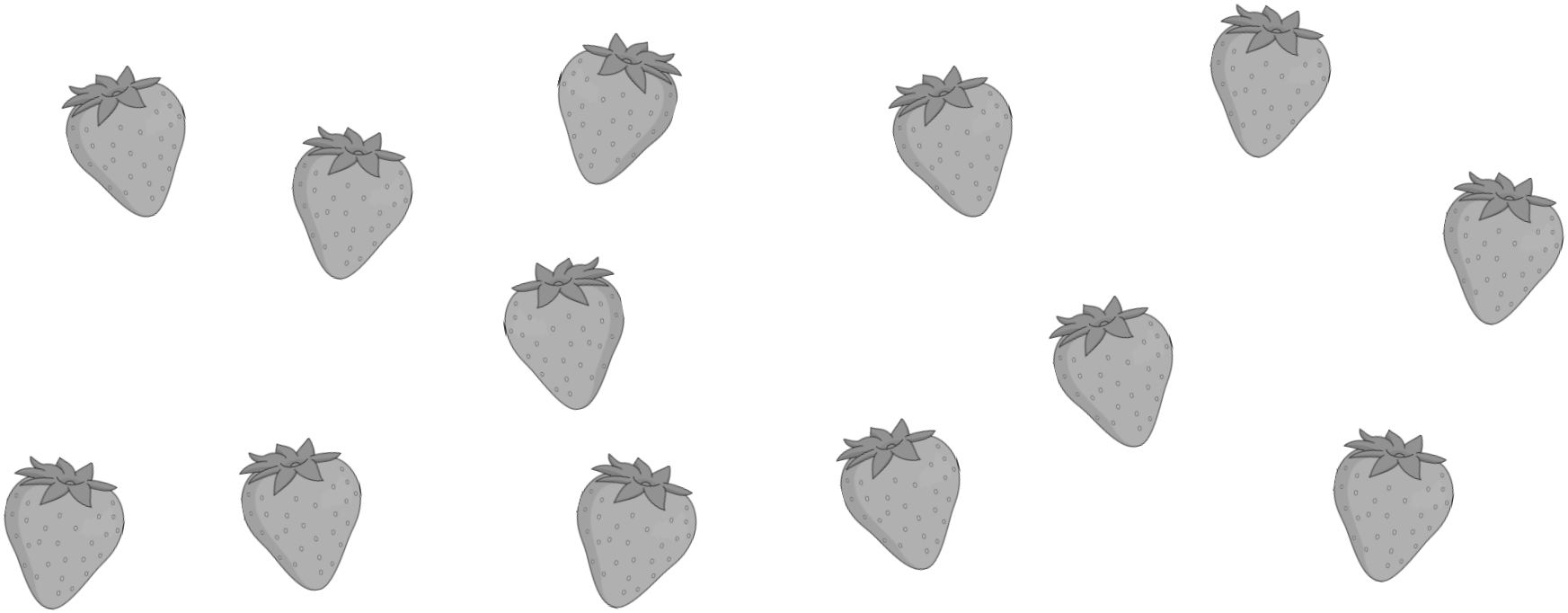

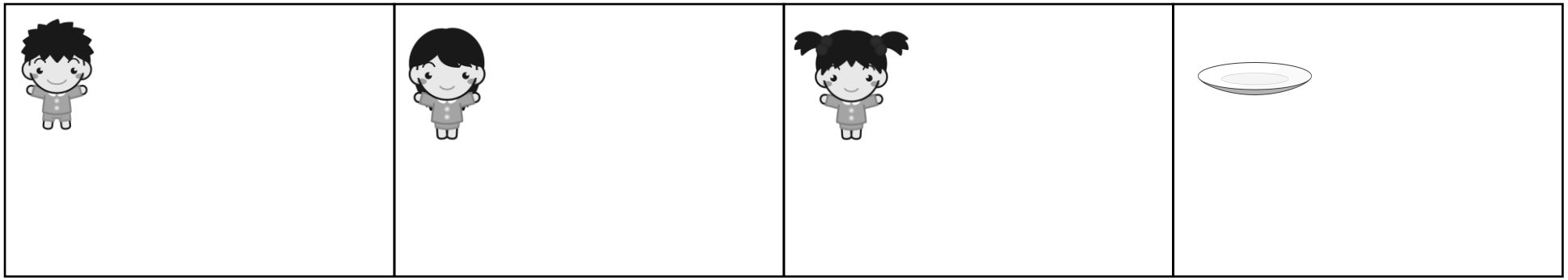

いちごを子供達三人に、同じ数ずつ分けてあげるには、いくつずつに分けたら良いでしょうか。その数だけ、それぞれの人の横のお部屋に丸を描きましょう。余りがある時には、余る数だけお皿のお部屋にバツを書きましょう。

©慶楓会 / 株式会社CH kids　本紙の複製、電子化、紙媒体や電子媒体への掲載、他者への譲渡、その他の頒布行為ならびに会員外の方の使用を固く禁じます。

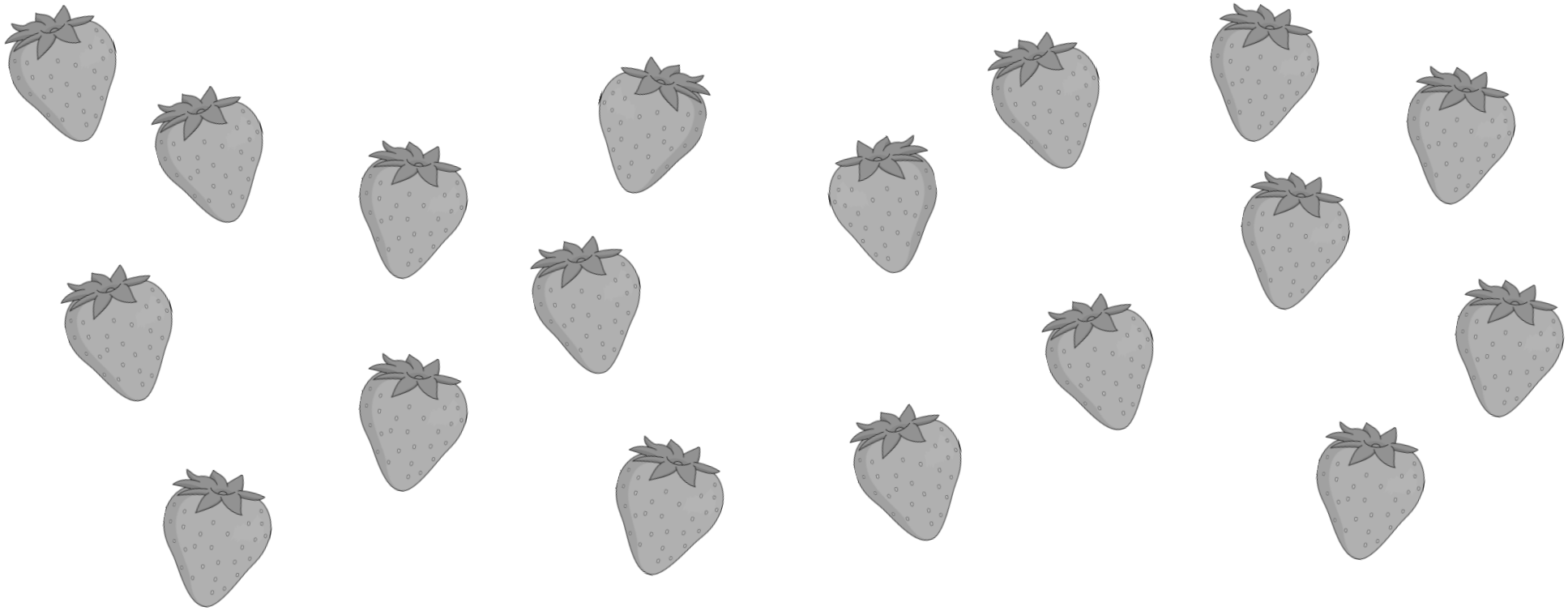

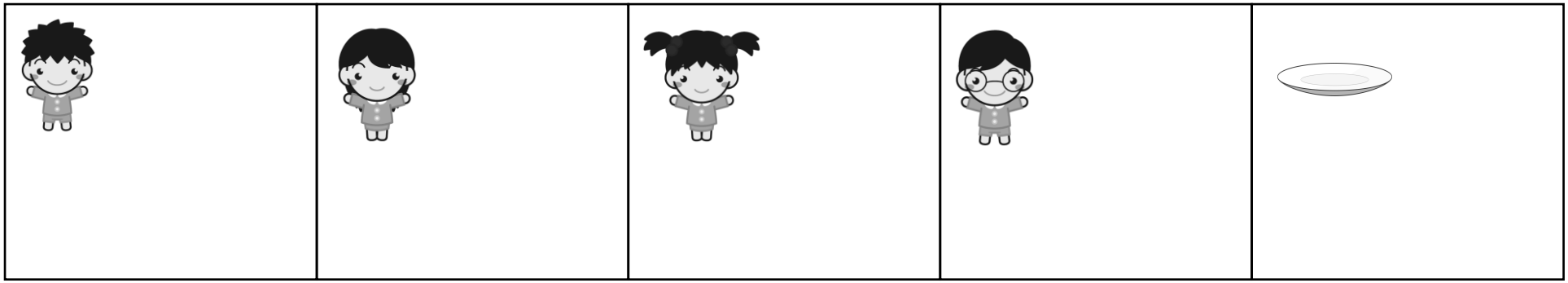

いちごを子供達四人に、同じ数ずつ分けてあげるには、いくつずつに分けたら良いでしょうか。その数だけ、それぞれの人の横のお部屋に丸を描きましょう。余りがある時には、余る数だけお皿のお部屋にバツを書きましょう。

©慶楓会 / 株式会社CH kids　本紙の複製、電子化、紙媒体や電子媒体への掲載、他者への譲渡、その他の頒布行為ならびに会員外の方の使用を固く禁じます。

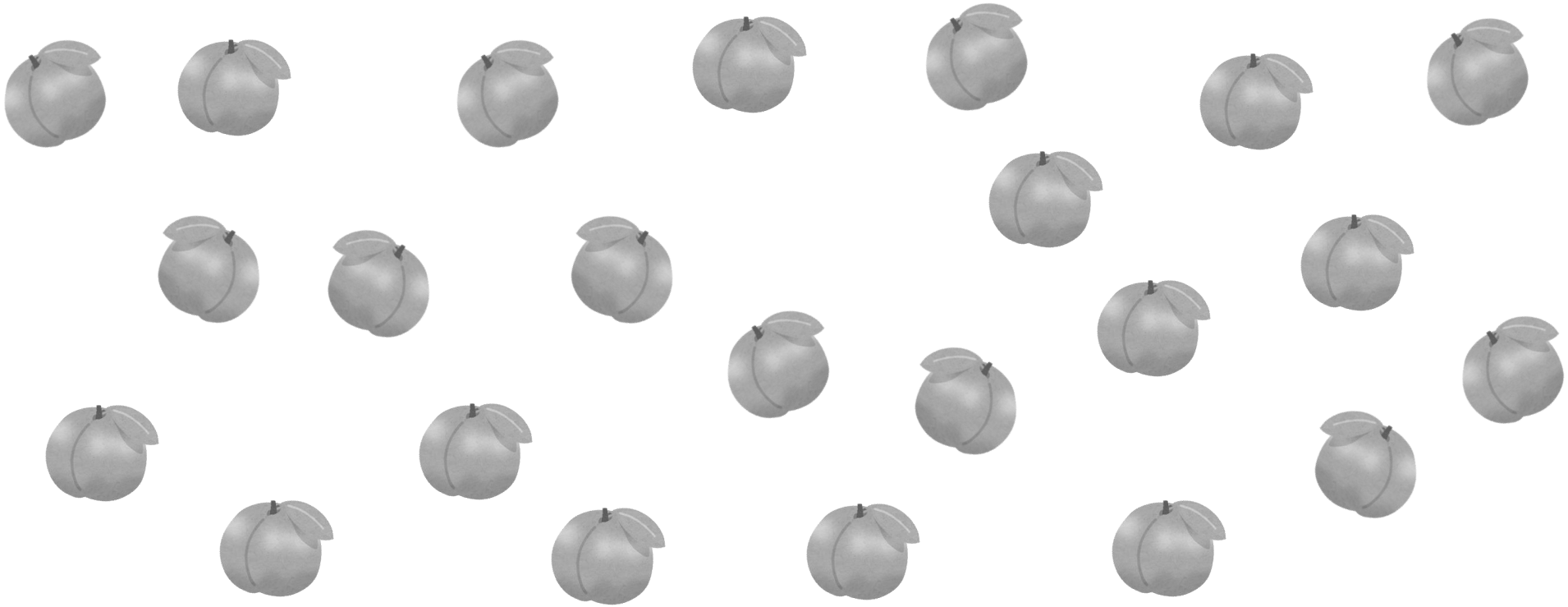

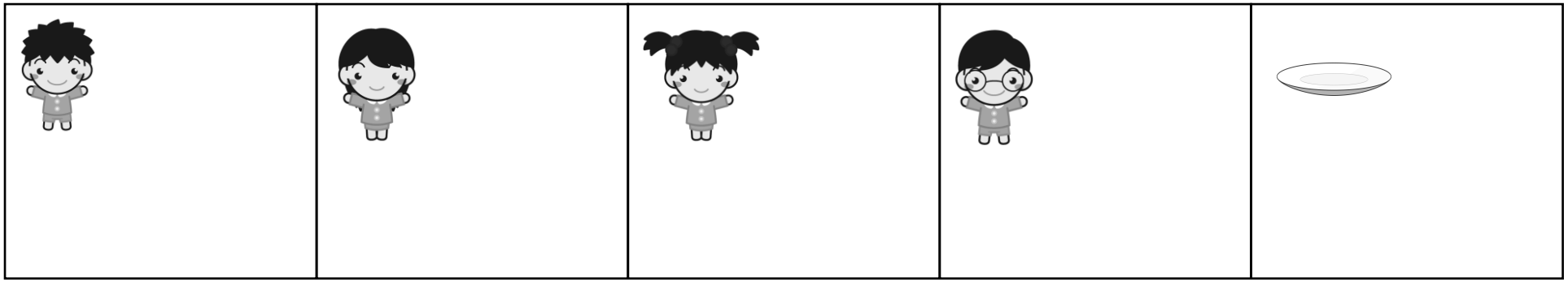

桃を子供達四人に、同じ数ずつ分けてあげるには、いくつずつに分けたら良いでしょうか。その数だけ、それぞれの人の横のお部屋に丸を描きましょう。余りがある時には、余る数だけお皿のお部屋にバツを書きましょう。

©慶楓会 / 株式会社CH kids　本紙の複製、電子化、紙媒体や電子媒体への掲載、他者への譲渡、その他の頒布行為ならびに会員外の方の使用を固く禁じます。

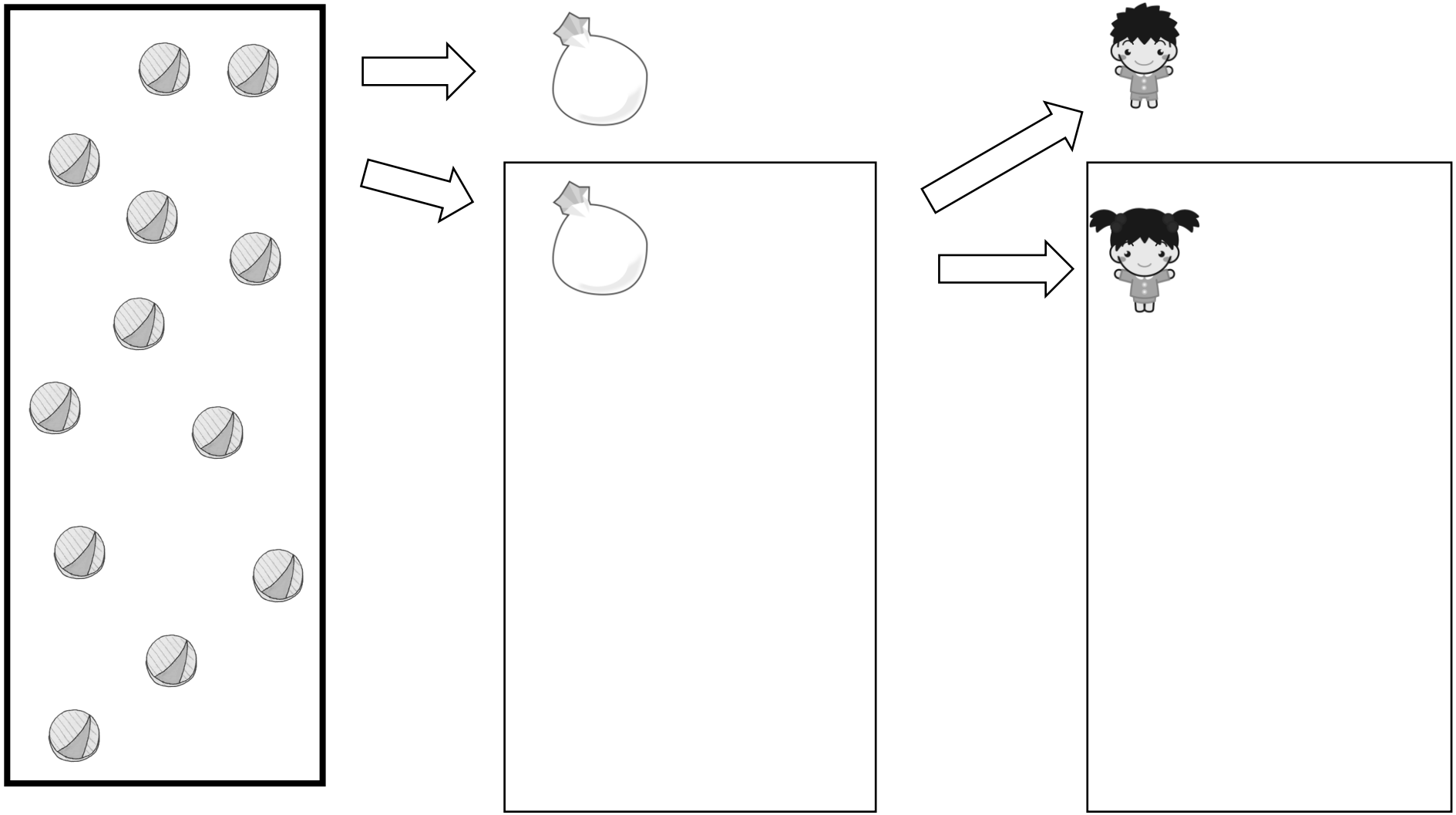

おはじきを２つの袋に同じ数ずつ分けると、一つの袋にはいくつ入れたら良いでしょうか。その数だけ袋のお部屋に丸を描きましょう。また、分け終わった後の一つの袋の中に入っているおはじきを、２人の子供たちで同じ数ずつ分けると、一人はいくつもらえますか。その数だけ、子どものお部屋に三角を描きましょう。

©慶楓会 / 株式会社CH kids　本紙の複製、電子化、紙媒体や電子媒体への掲載、他者への譲渡、その他の頒布行為ならびに会員外の方の使用を固く禁じます。

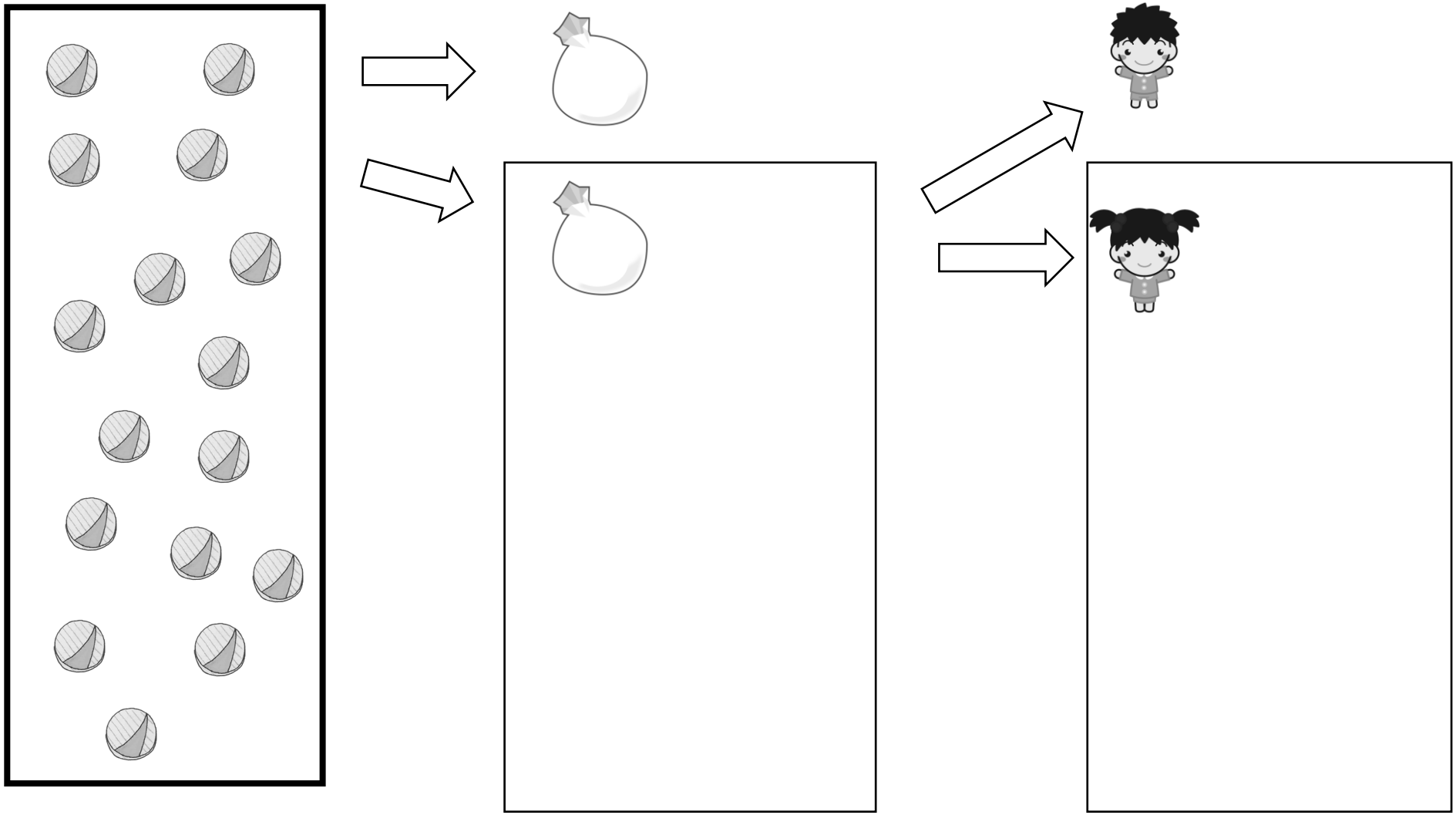

おはじきを２つの袋に同じ数ずつ分けると、一つの袋にはいくつ入れたら良いでしょうか。その数だけ袋のお部屋に丸を描きましょう。また、分け終わった後の一つの袋の中に入っているおはじきを、２人の子供たちで同じ数ずつ分けると、一人はいくつもらえますか。その数だけ、子どものお部屋に三角を描きましょう。

©慶楓会 / 株式会社CH kids　本紙の複製、電子化、紙媒体や電子媒体への掲載、他者への譲渡、その他の頒布行為ならびに会員外の方の使用を固く禁じます。

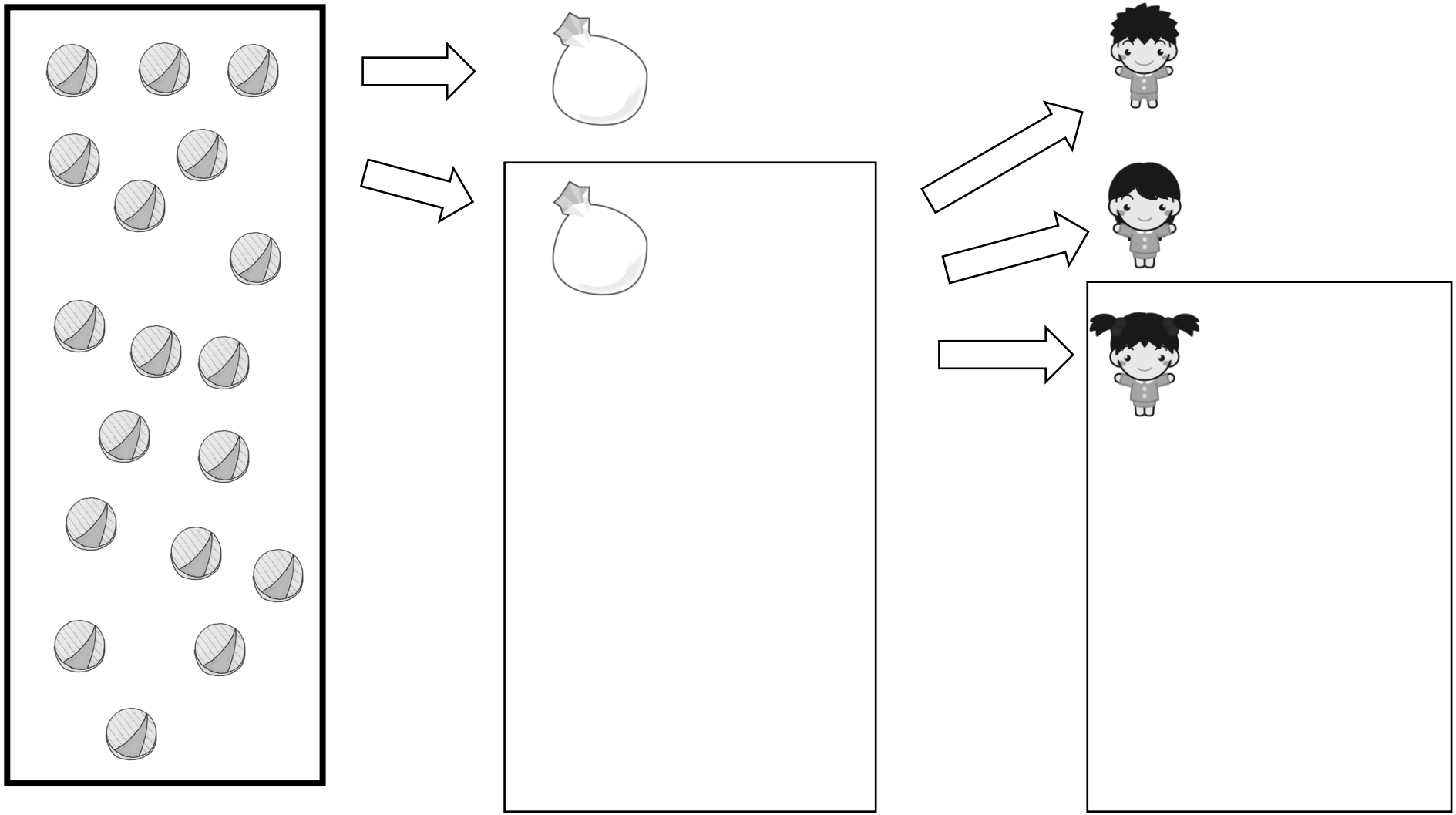

おはじきを２つの袋に同じ数ずつ分けると、一つの袋にはいくつ入れたら良いでしょうか。その数だけ袋のお部屋に丸を描きましょう。また、分け終わった後の一つの袋の中に入っているおはじきを、３人の子供たちで同じ数ずつ分けると、一人はいくつもらえますか。その数だけ、子どものお部屋に三角を描きましょう。

©慶楓会 / 株式会社CH kids　本紙の複製、電子化、紙媒体や電子媒体への掲載、他者への譲渡、その他の頒布行為ならびに会員外の方の使用を固く禁じます。

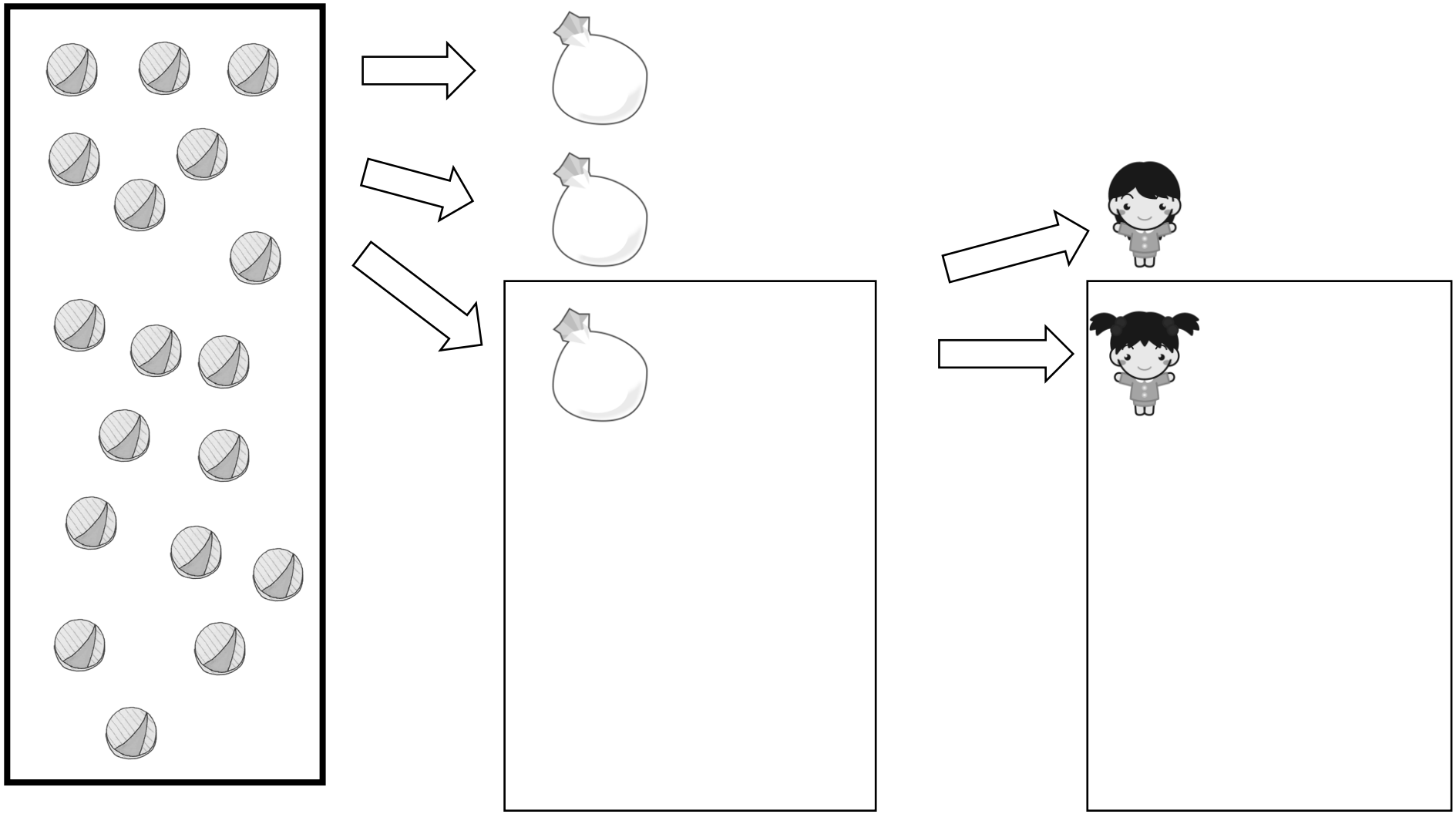

おはじきを３つの袋に同じ数ずつ分けると、一つの袋にはいくつ入れたら良いでしょうか。その数だけ袋のお部屋に丸を描きましょう。また、分け終わった後の一つの袋の中に入っているおはじきを、２人の子供たちで同じ数ずつ分けると、一人はいくつもらえますか。その数だけ、子どものお部屋に三角を描きましょう。

©慶楓会 / 株式会社CH kids　本紙の複製、電子化、紙媒体や電子媒体への掲載、他者への譲渡、その他の頒布行為ならびに会員外の方の使用を固く禁じます。

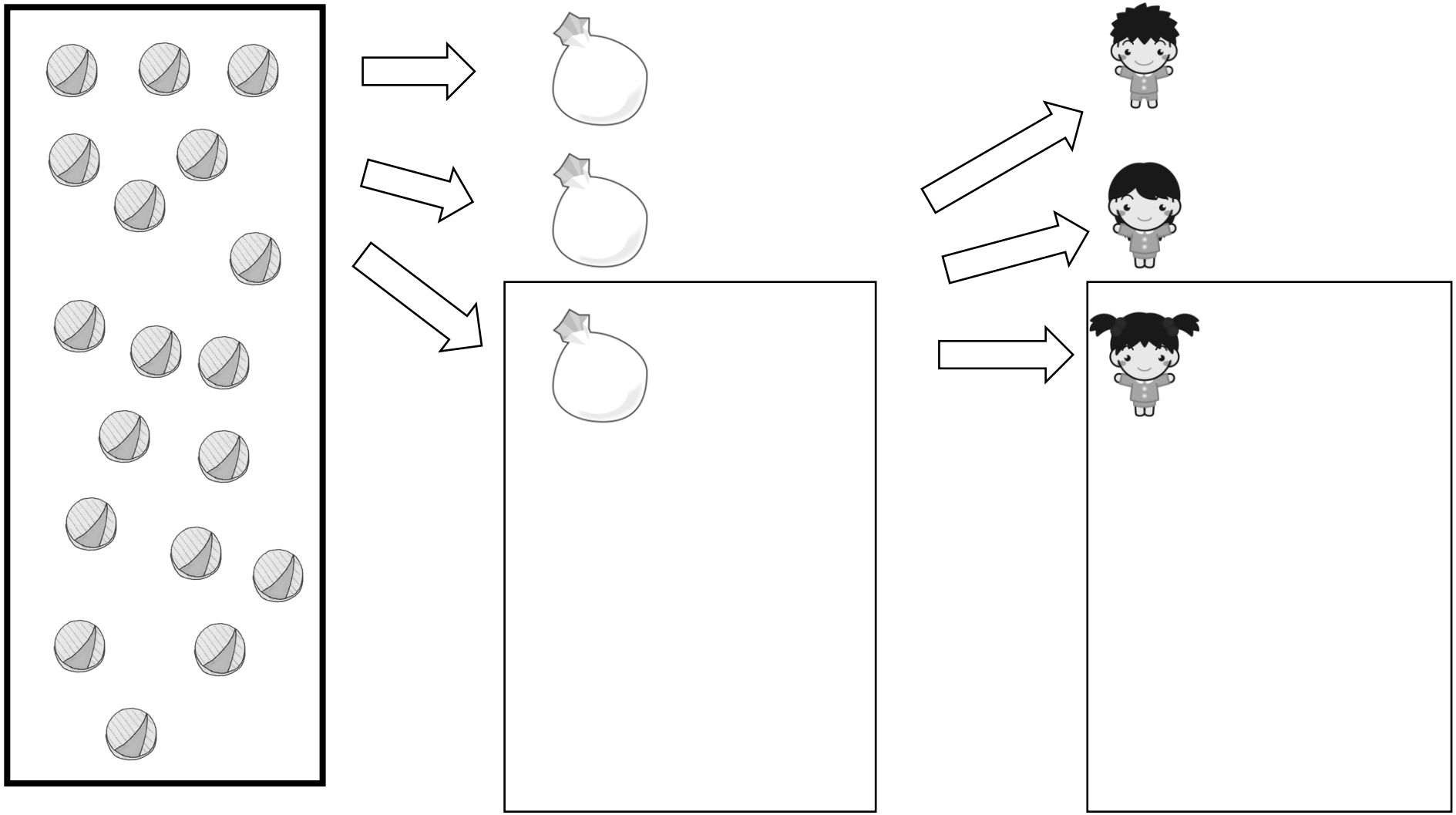

おはじきを３つの袋に同じ数ずつ分けると、一つの袋にはいくつ入れたら良いでしょうか。その数だけ袋のお部屋に丸を描きましょう。また、分け終わった後の一つの袋の中に入っているおはじきを、３人の子供たちで同じ数ずつ分けると、一人はいくつもらえますか。その数だけ、子どものお部屋に三角を描きましょう。

©慶楓会 / 株式会社CH kids　本紙の複製、電子化、紙媒体や電子媒体への掲載、他者への譲渡、その他の頒布行為ならびに会員外の方の使用を固く禁じます。

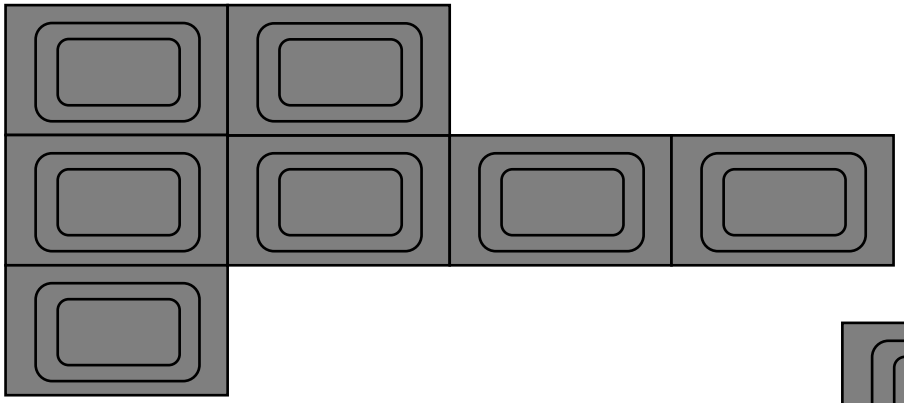

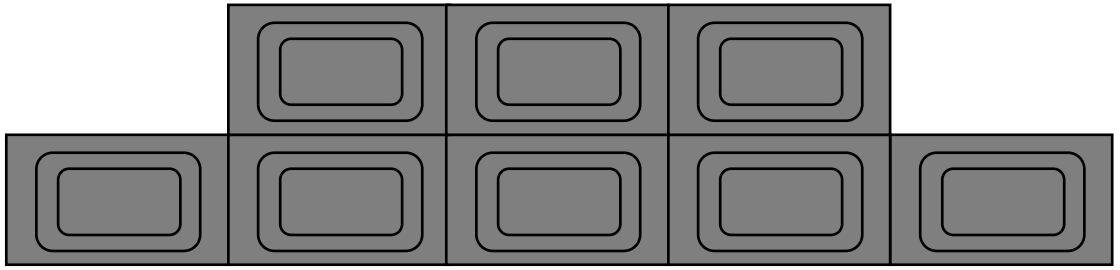

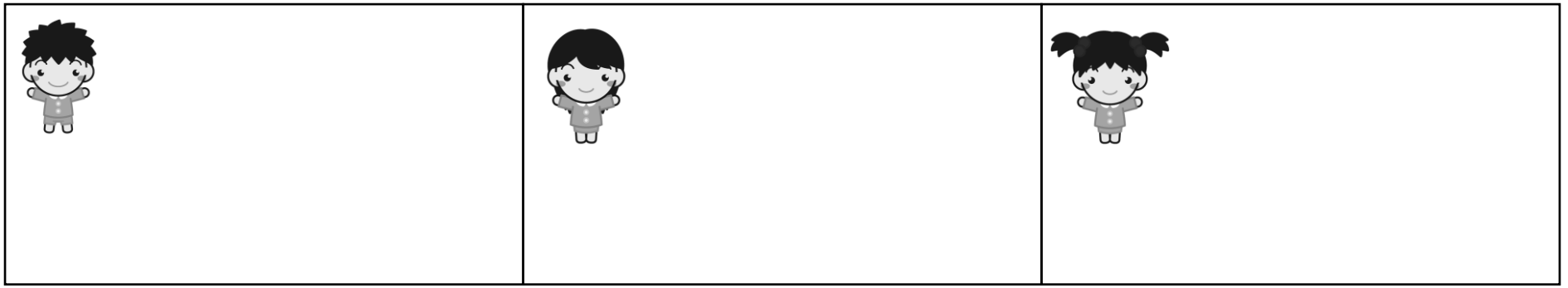

割って分けられるチョコレートが、少しずつ余っています。これを三人に同じ数ずつのかけらで分けると、一人いくつのかけらになりますか。その数だけ、それぞれ子どものお部屋に丸を描きましょう。

©慶楓会 / 株式会社CH kids　本紙の複製、電子化、紙媒体や電子媒体への掲載、他者への譲渡、その他の頒布行為ならびに会員外の方の使用を固く禁じます。

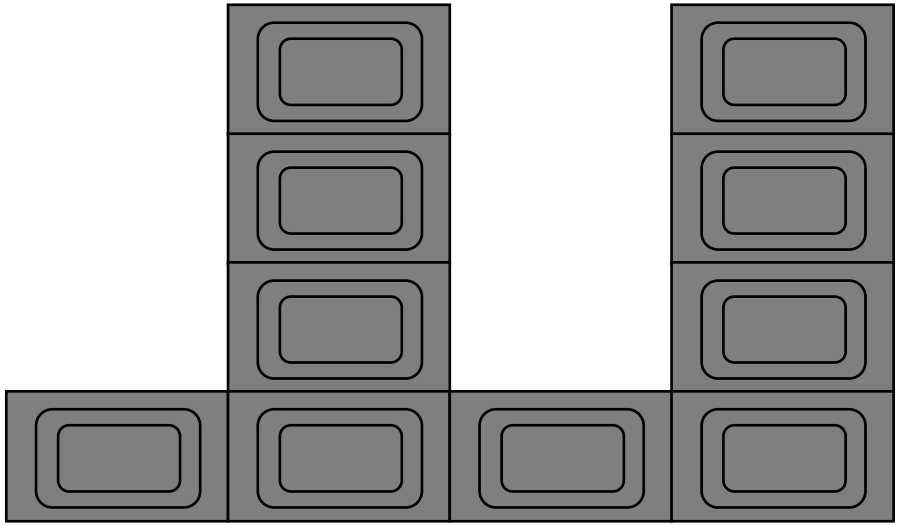

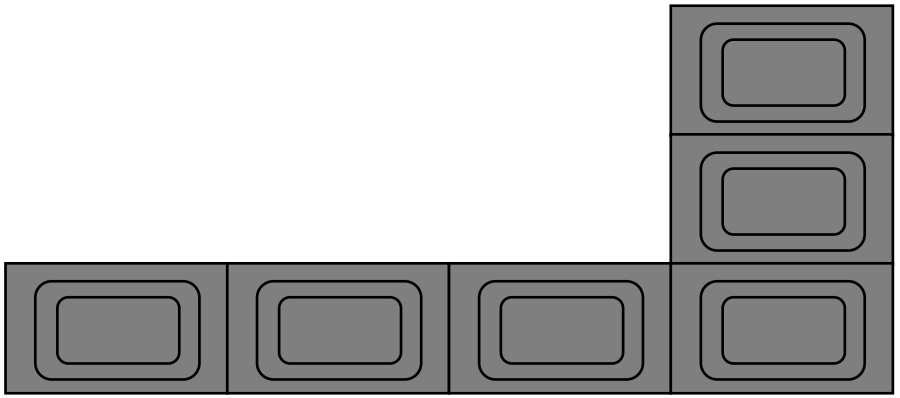

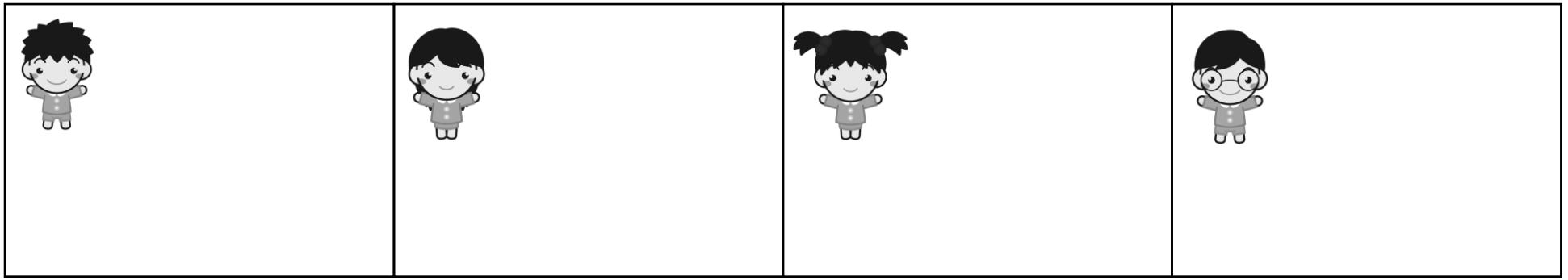

割って分けられるチョコレートが、少しずつ余っています。これを四人に同じ数ずつのかけらで分けると、一人いくつのかけらになりますか。その数だけ、それぞれ子どものお部屋に丸を描きましょう。

©慶楓会 / 株式会社CH kids　本紙の複製、電子化、紙媒体や電子媒体への掲載、他者への譲渡、その他の頒布行為ならびに会員外の方の使用を固く禁じます。

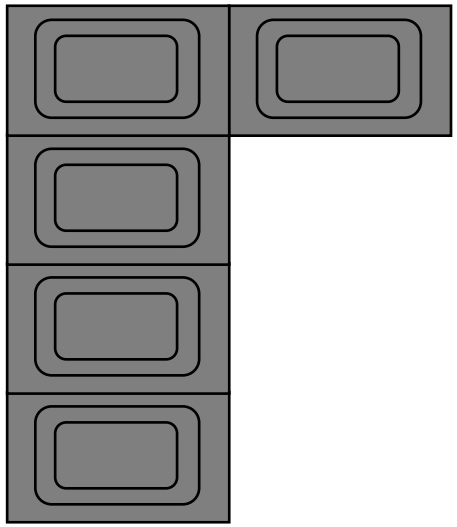

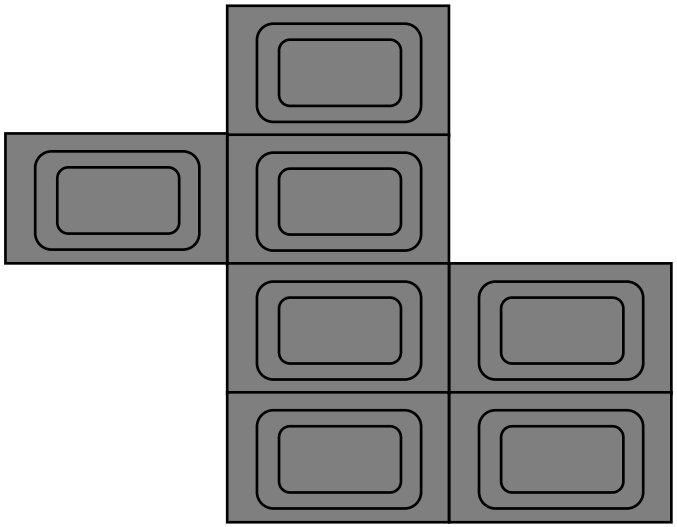

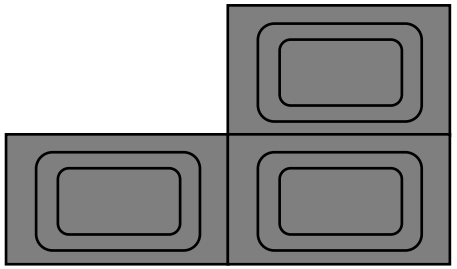

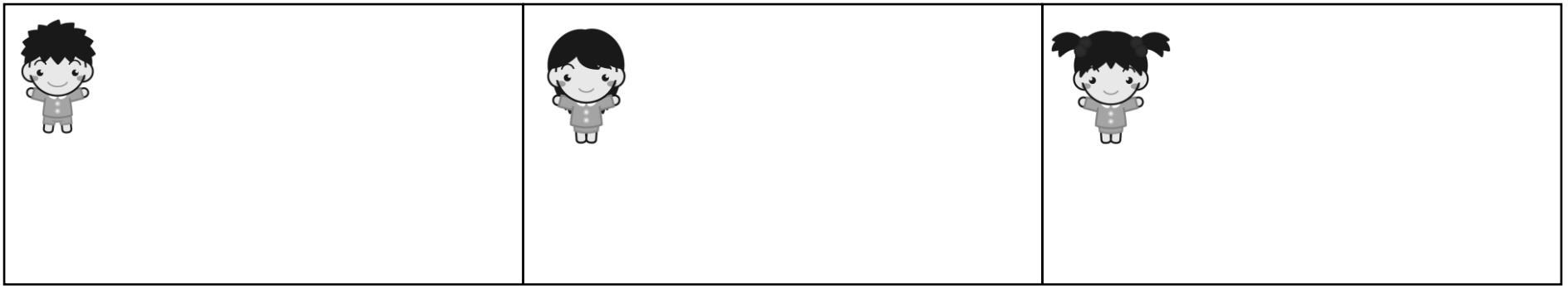

割って分けられるチョコレートが、少しずつ余っています。これを三人に同じ数ずつのかけらで分けると、一人いくつのかけらになりますか。その数だけ、それぞれ子どものお部屋に丸を描きましょう。

©慶楓会 / 株式会社CH kids　本紙の複製、電子化、紙媒体や電子媒体への掲載、他者への譲渡、その他の頒布行為ならびに会員外の方の使用を固く禁じます。

# 解答

３３　等分


©慶楓会 / 株式会社CH kids　本紙の複製、電子化、紙媒体や電子媒体への掲載、他者への譲渡、その他の頒布行為ならびに会員外の方の使用を固く禁じます。

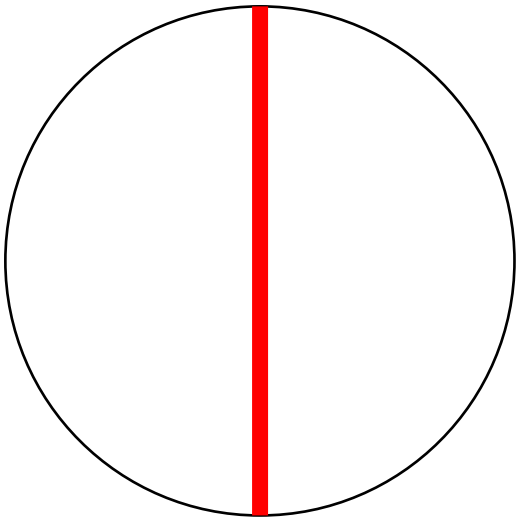

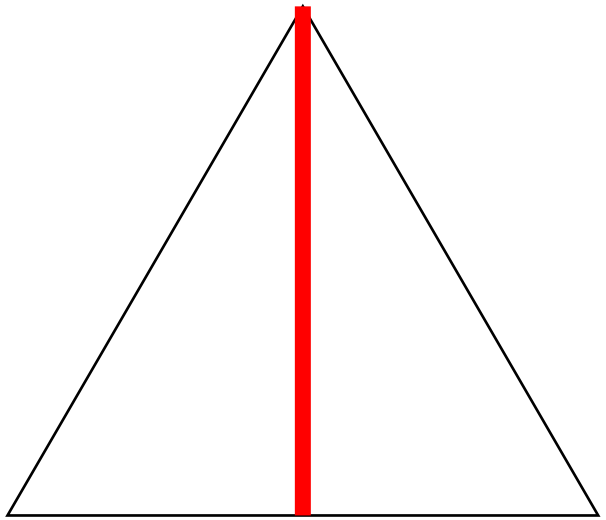

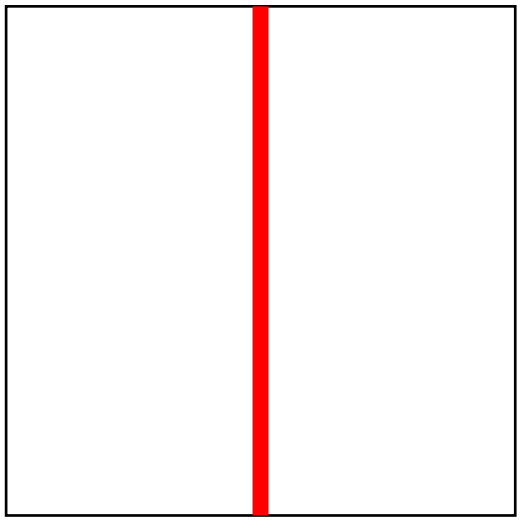

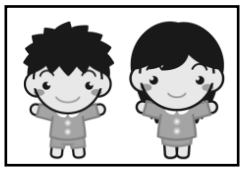

下の形を子供達二人に、同じ大きさで分けてあげるには、どのように切ったらよいでしょうか。線を描きましょう。

©慶楓会 / 株式会社CH kids　本紙の複製、電子化、紙媒体や電子媒体への掲載、他者への譲渡、その他の頒布行為ならびに会員外の方の使用を固く禁じます。

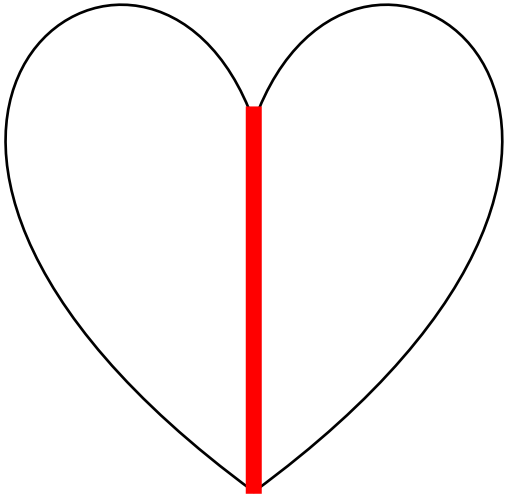

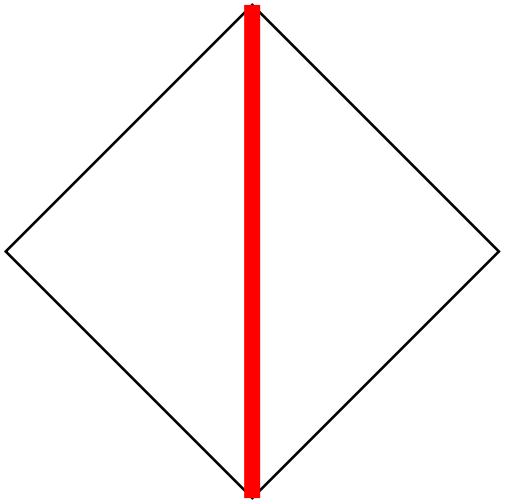

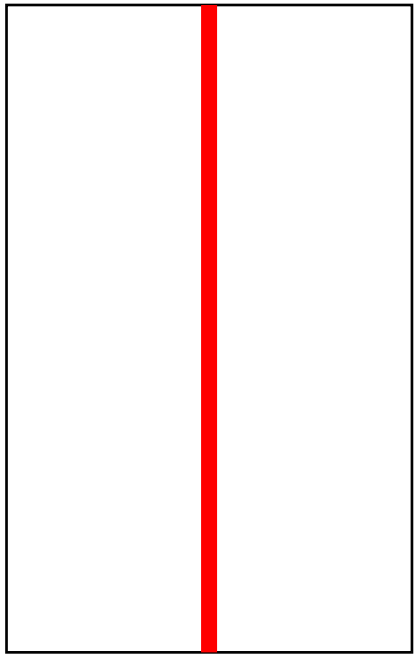

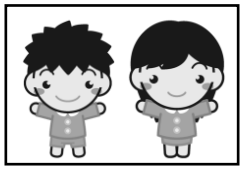

下の形を子供達二人に、同じ大きさで分けてあげるには、どのように切ったらよいでしょうか。線を描きましょう。

©慶楓会 / 株式会社CH kids　本紙の複製、電子化、紙媒体や電子媒体への掲載、他者への譲渡、その他の頒布行為ならびに会員外の方の使用を固く禁じます。

下の形を子供達三人に、同じ大きさで分けてあげるには、どのように切ったらよいでしょうか。線を描きましょう。

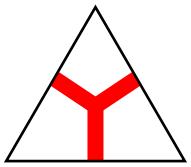

も可

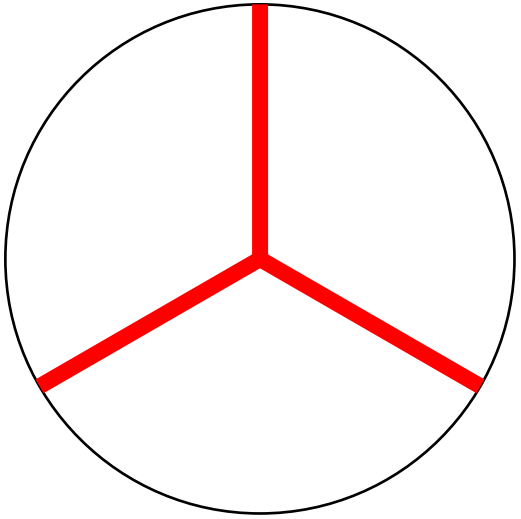

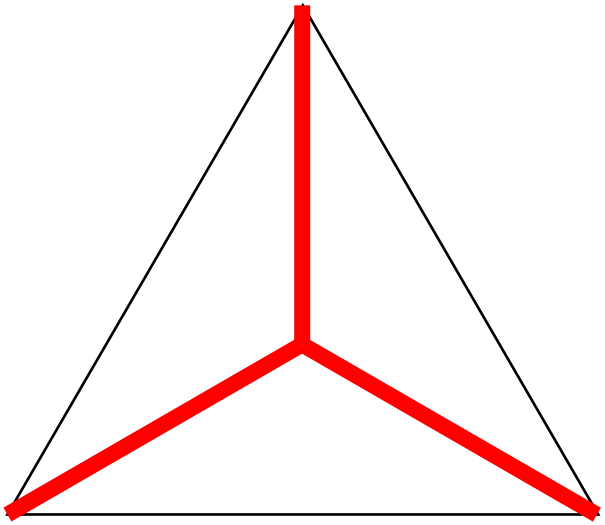

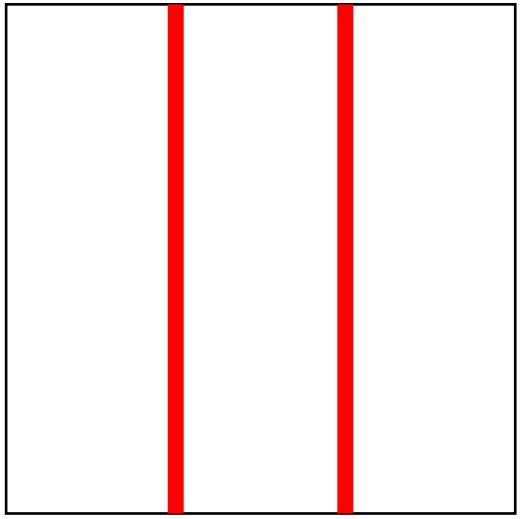

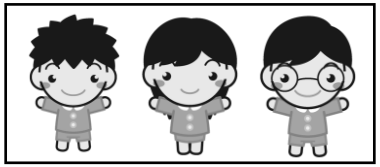

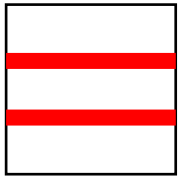

も可


©慶楓会 / 株式会社CH kids　本紙の複製、電子化、紙媒体や電子媒体への掲載、他者への譲渡、その他の頒布行為ならびに会員外の方の使用を固く禁じます。

下の形を子供達三人に、同じ大きさで分けてあげるには、どのように切ったらよいでしょうか。線を描きましょう。

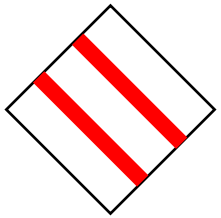

も可

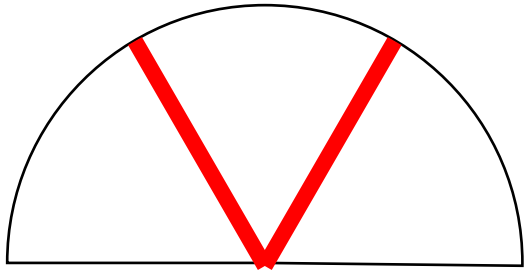

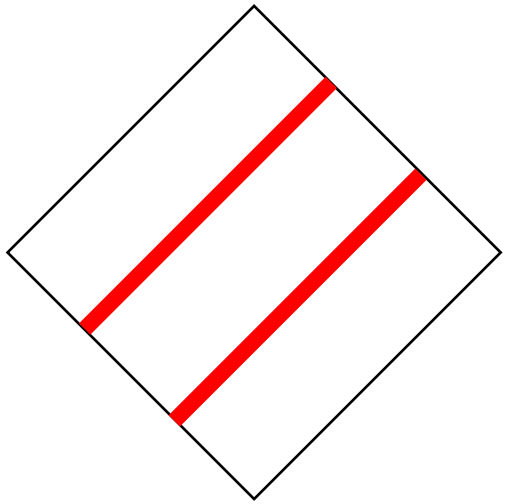

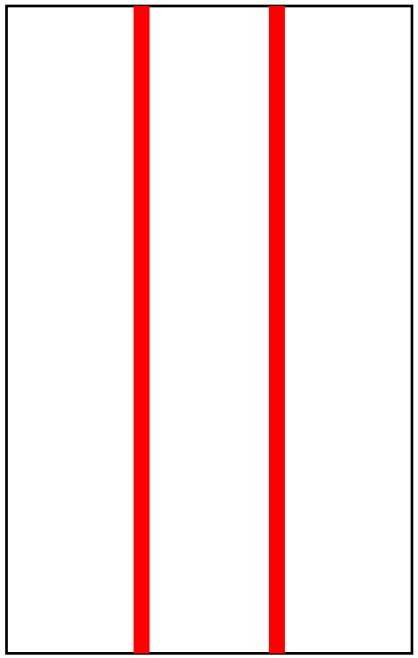

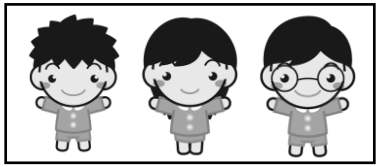

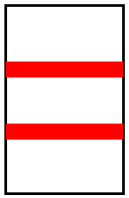

も可


©慶楓会 / 株式会社CH kids　本紙の複製、電子化、紙媒体や電子媒体への掲載、他者への譲渡、その他の頒布行為ならびに会員外の方の使用を固く禁じます。

下の形を子供達四人に、同じ大きさで分けてあげるには、どのように切ったらよいでしょうか。線を描きましょう。

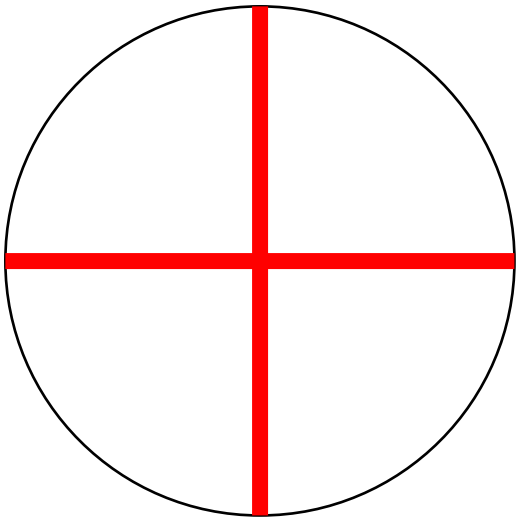

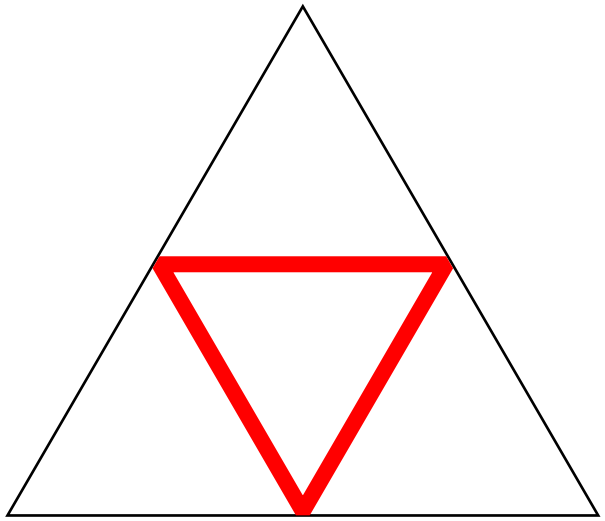

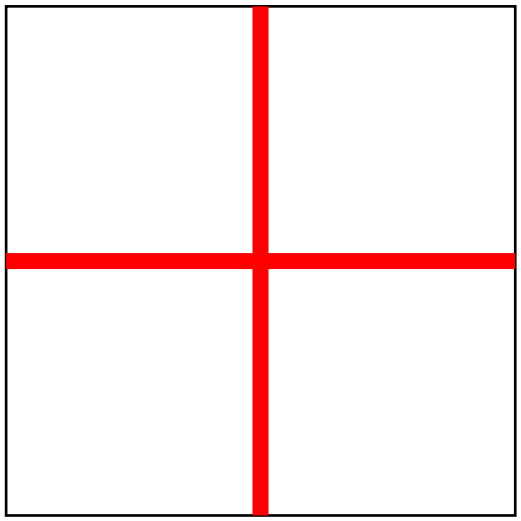

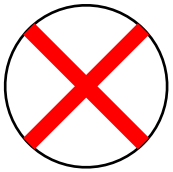

も可

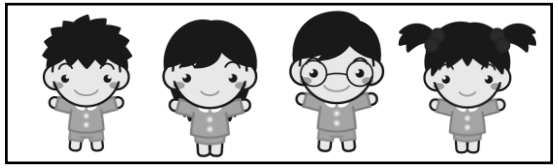

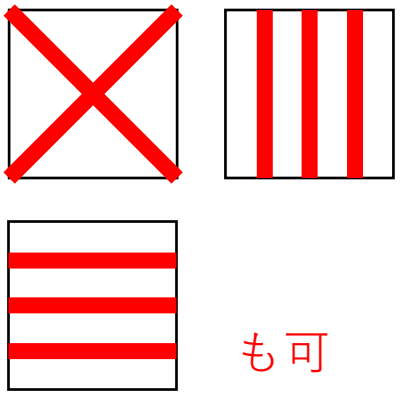

も可


©慶楓会 / 株式会社CH kids　本紙の複製、電子化、紙媒体や電子媒体への掲載、他者への譲渡、その他の頒布行為ならびに会員外の方の使用を固く禁じます。

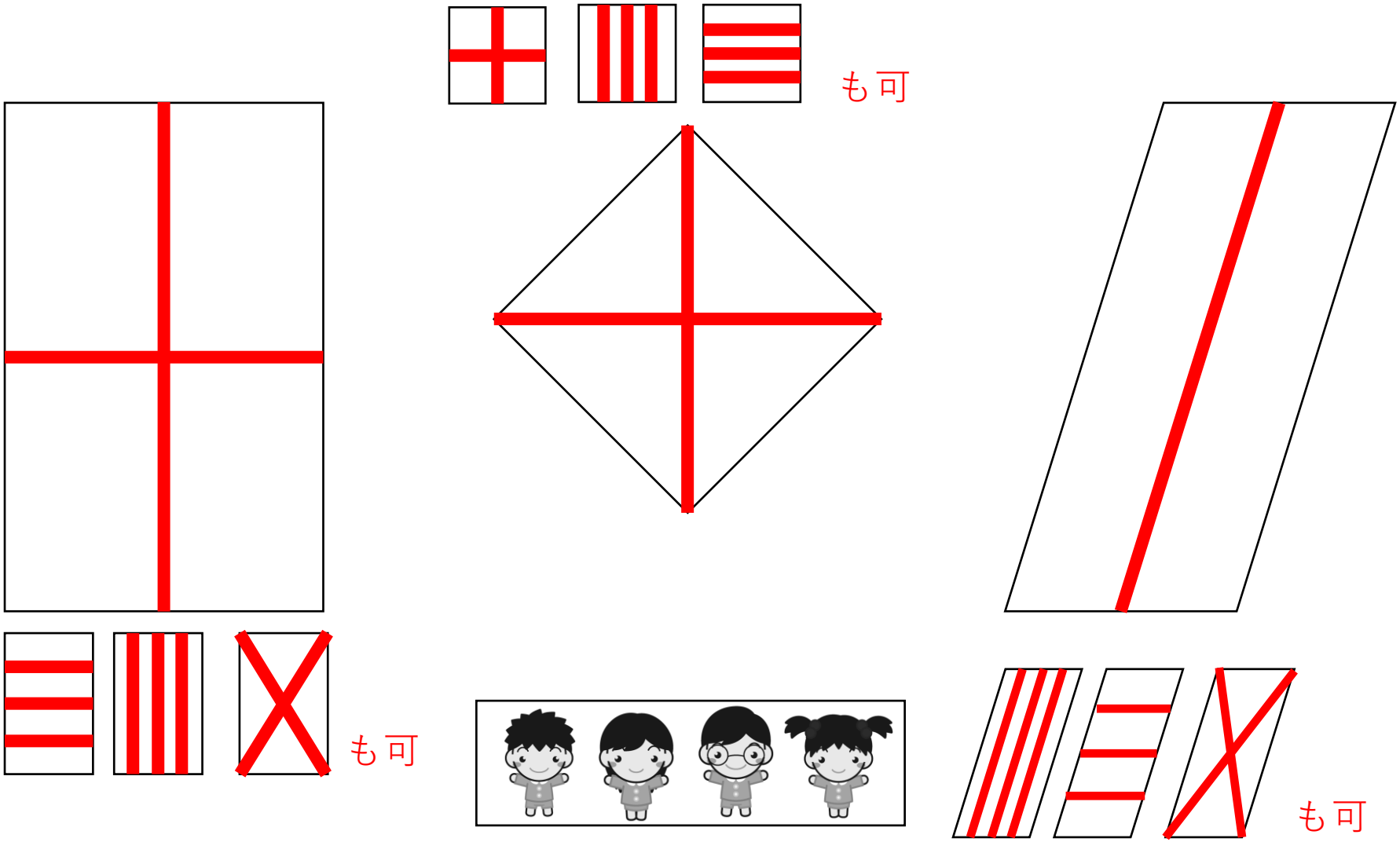

下の形を子供達四人に、同じ大きさで分けてあげるには、どのように切ったらよいでしょうか。線を描きましょう。

©慶楓会 / 株式会社CH kids　本紙の複製、電子化、紙媒体や電子媒体への掲載、他者への譲渡、その他の頒布行為ならびに会員外の方の使用を固く禁じます。

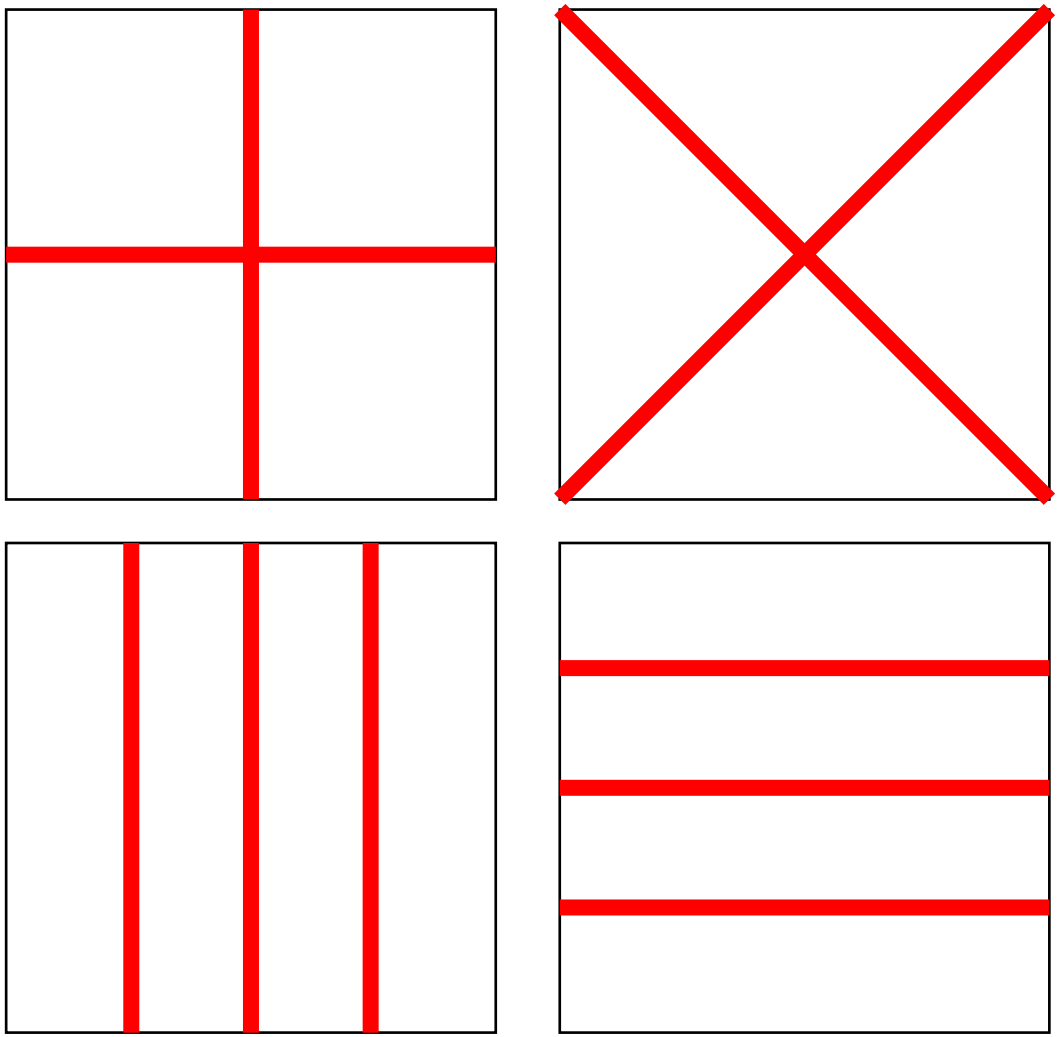

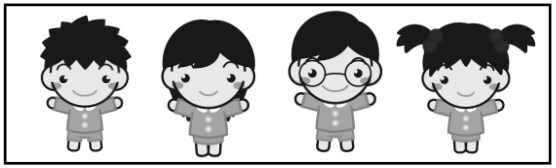

下の形を子供達四人に、同じ大きさで分けてあげるには、どのように切ったらよいでしょうか。線を描きましょう。

©慶楓会 / 株式会社CH kids　本紙の複製、電子化、紙媒体や電子媒体への掲載、他者への譲渡、その他の頒布行為ならびに会員外の方の使用を固く禁じます。

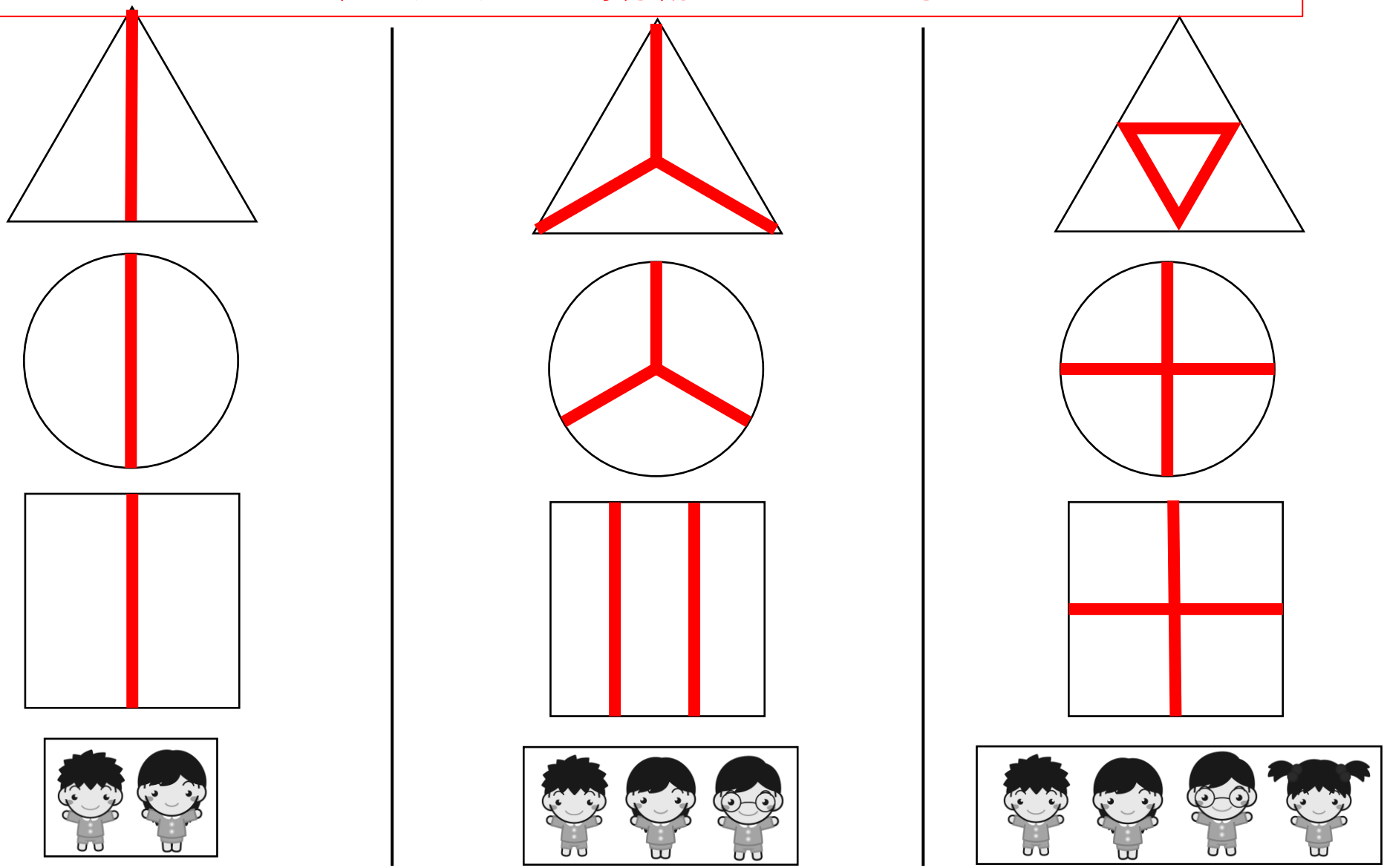

下の形を子供達に、同じ大きさで分けてあげるには、どのように切ったらよいでしょうか。線を描きましょう。

他の切り方でも等分割されていれば可

©慶楓会 / 株式会社CH kids　本紙の複製、電子化、紙媒体や電子媒体への掲載、他者への譲渡、その他の頒布行為ならびに会員外の方の使用を固く禁じます。

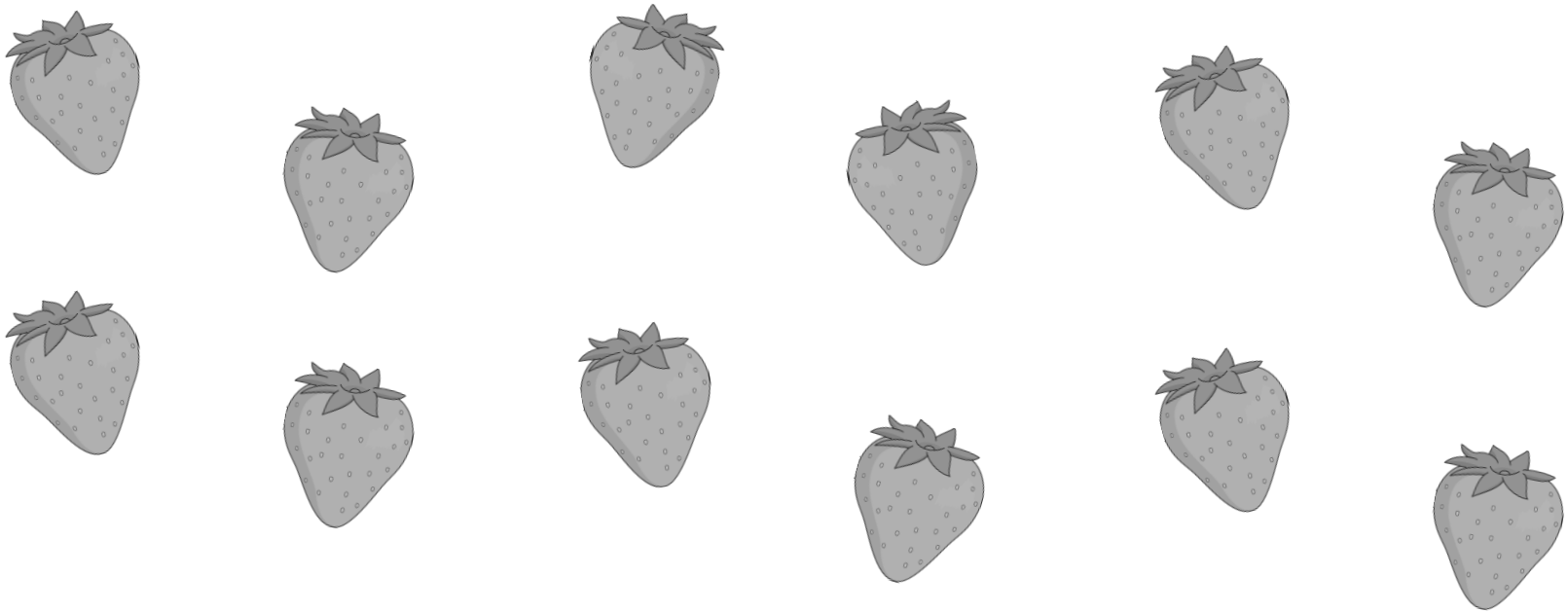

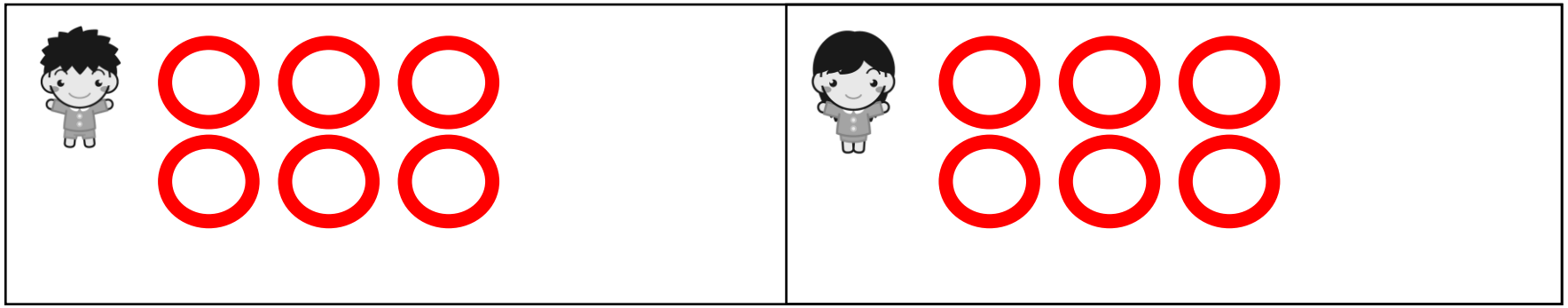

いちごを子供達二人に、同じ数ずつ分けてあげるには、いくつずつに分けたら良いでしょうか。その数だけ、それぞれの人の横のお部屋に丸を描きましょう。

©慶楓会 / 株式会社CH kids　本紙の複製、電子化、紙媒体や電子媒体への掲載、他者への譲渡、その他の頒布行為ならびに会員外の方の使用を固く禁じます。

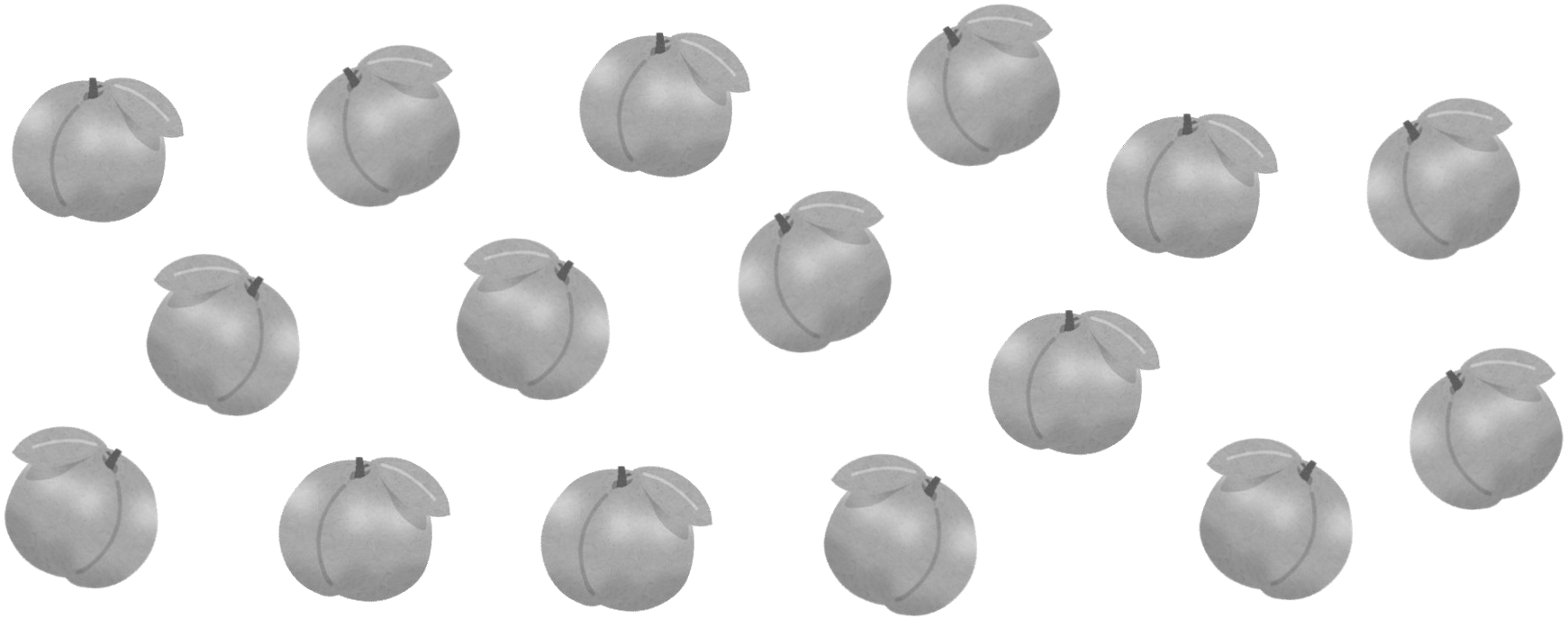

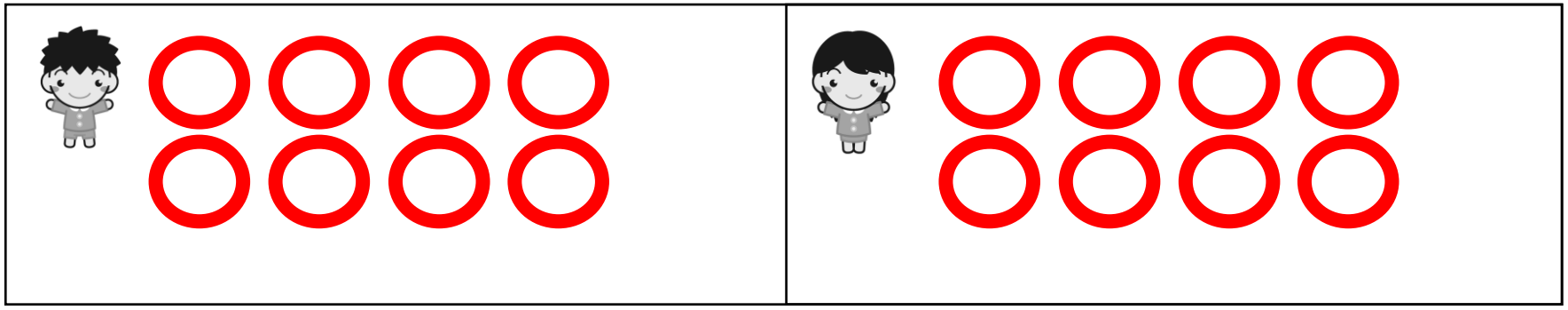

桃を子供達二人に、同じ数ずつ分けてあげるには、いくつずつに分けたら良いでしょうか。その数だけ、それぞれの人の横のお部屋に丸を描きましょう。

©慶楓会 / 株式会社CH kids　本紙の複製、電子化、紙媒体や電子媒体への掲載、他者への譲渡、その他の頒布行為ならびに会員外の方の使用を固く禁じます。

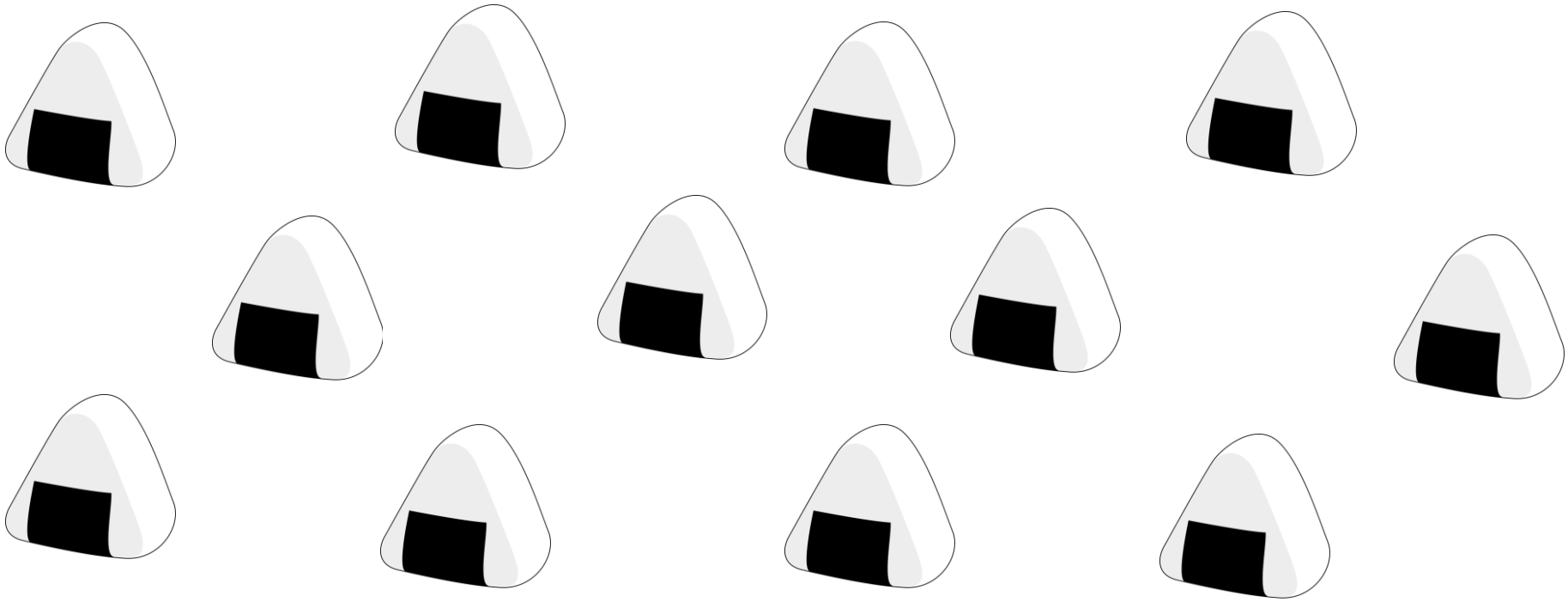

おにぎりを子供達三人に、同じ数ずつ分けてあげるには、いくつずつに分けたら良いでしょうか。その数だけ、それぞれの人の横のお部屋に丸を描きましょう。

©慶楓会 / 株式会社CH kids　本紙の複製、電子化、紙媒体や電子媒体への掲載、他者への譲渡、その他の頒布行為ならびに会員外の方の使用を固く禁じます。

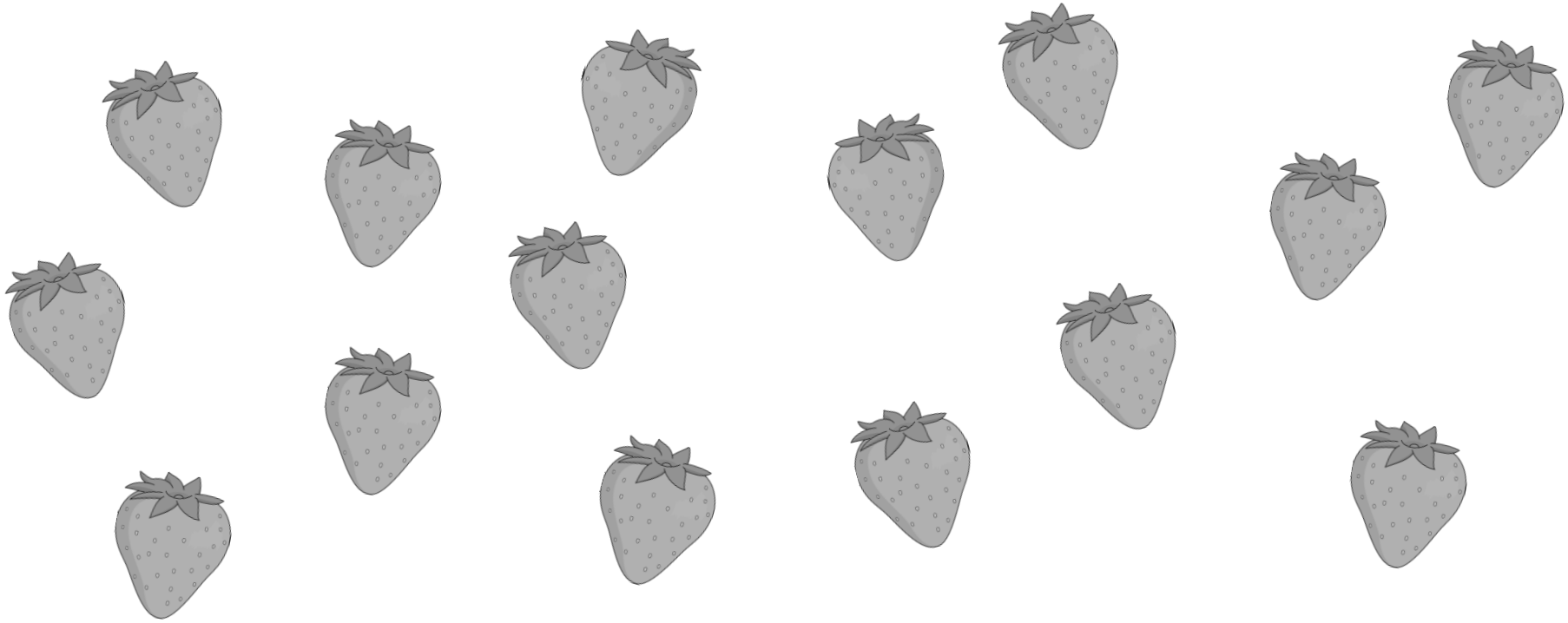

いちごを子供達三人に、同じ数ずつ分けてあげるには、いくつずつに分けたら良いでしょうか。その数だけ、それぞれの人の横のお部屋に丸を描きましょう。

©慶楓会 / 株式会社CH kids　本紙の複製、電子化、紙媒体や電子媒体への掲載、他者への譲渡、その他の頒布行為ならびに会員外の方の使用を固く禁じます。

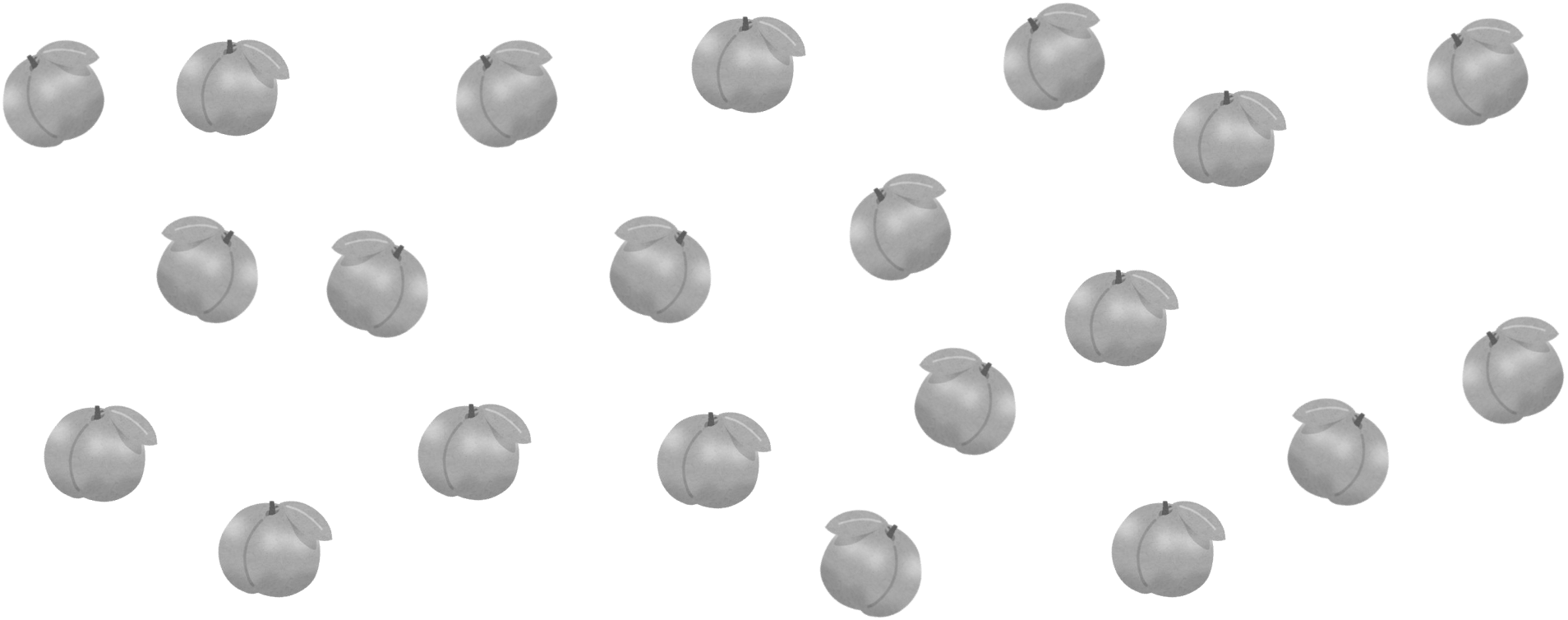

桃を子供達三人に、同じ数ずつ分けてあげるには、いくつずつに分けたら良いでしょうか。その数だけ、それぞれの人の横のお部屋に丸を描きましょう。 21÷3=7

| | | |
|---|---|---|
| ○○○○○<br>○○ | ○○○○○<br>○○ | ○○○○○<br>○○ |


©慶楓会 / 株式会社CH kids　本紙の複製、電子化、紙媒体や電子媒体への掲載、他者への譲渡、その他の頒布行為ならびに会員外の方の使用を固く禁じます。

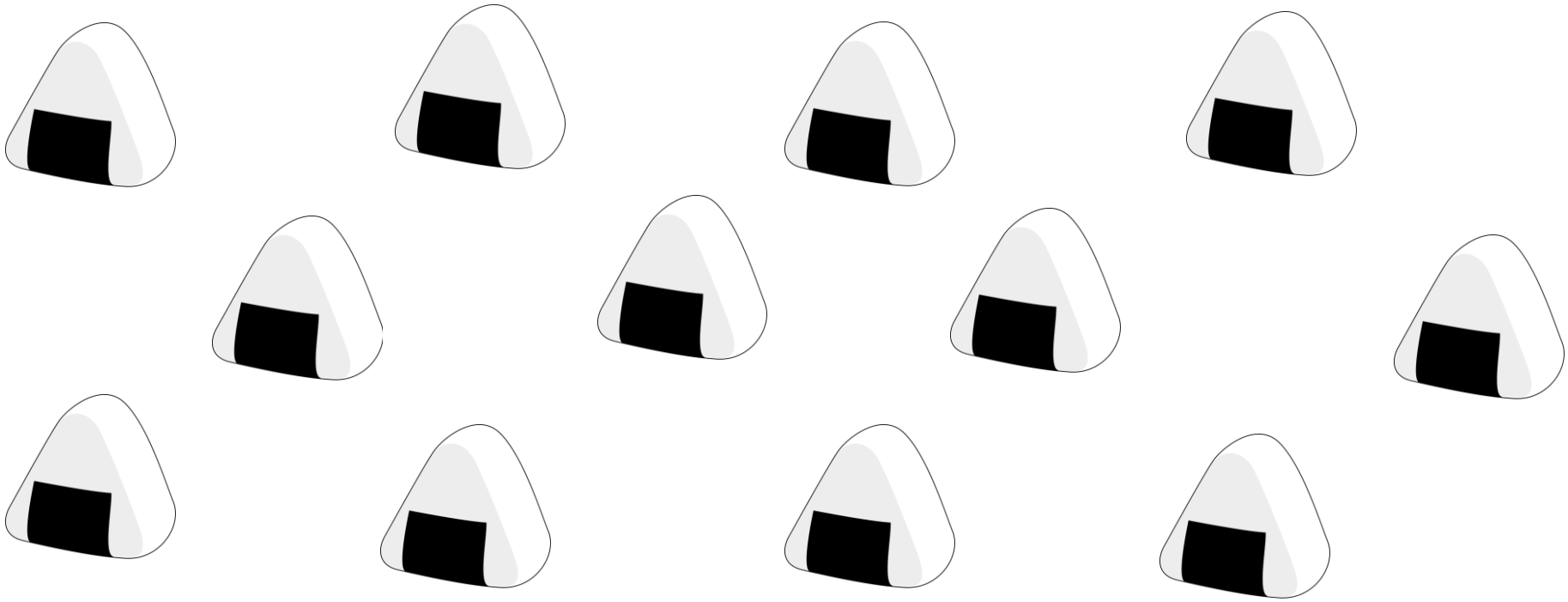

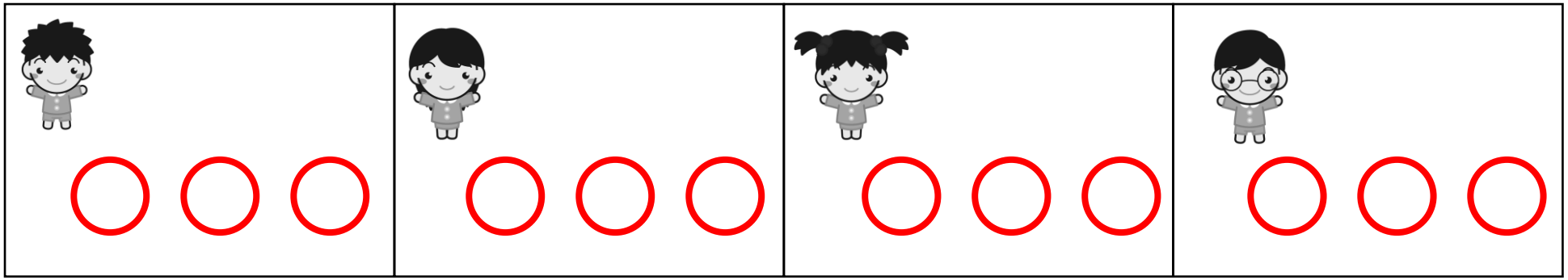

おにぎりを子供達四人に、同じ数ずつ分けてあげるには、いくつずつに分けたら良いでしょうか。その数だけ、それぞれの人の横のお部屋に丸を描きましょう。 12÷4=3

©慶楓会 / 株式会社CH kids　本紙の複製、電子化、紙媒体や電子媒体への掲載、他者への譲渡、その他の頒布行為ならびに会員外の方の使用を固く禁じます。

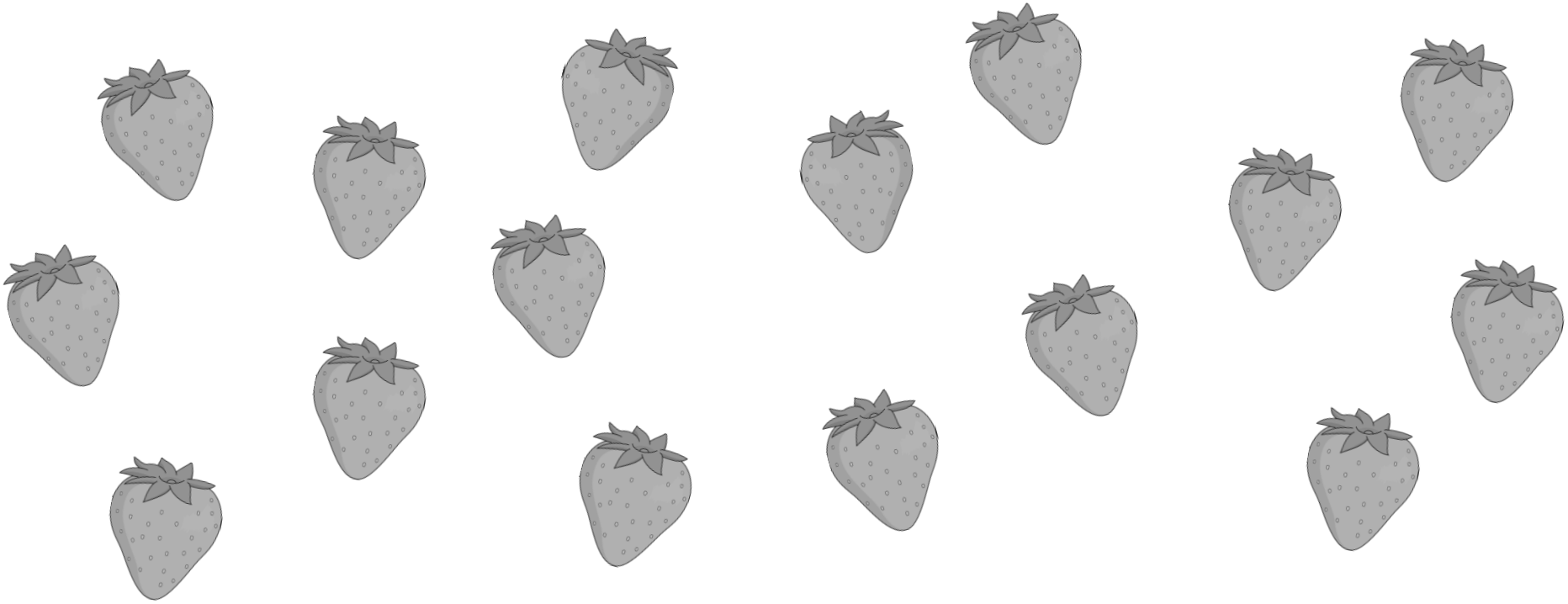

いちごを子供達四人に、同じ数ずつ分けてあげるには、いくつずつに分けたら良いでしょうか。その数だけ、それぞれの人の横のお部屋に丸を描きましょう。16÷4=4

©慶楓会 / 株式会社CH kids　本紙の複製、電子化、紙媒体や電子媒体への掲載、他者への譲渡、その他の頒布行為ならびに会員外の方の使用を固く禁じます。

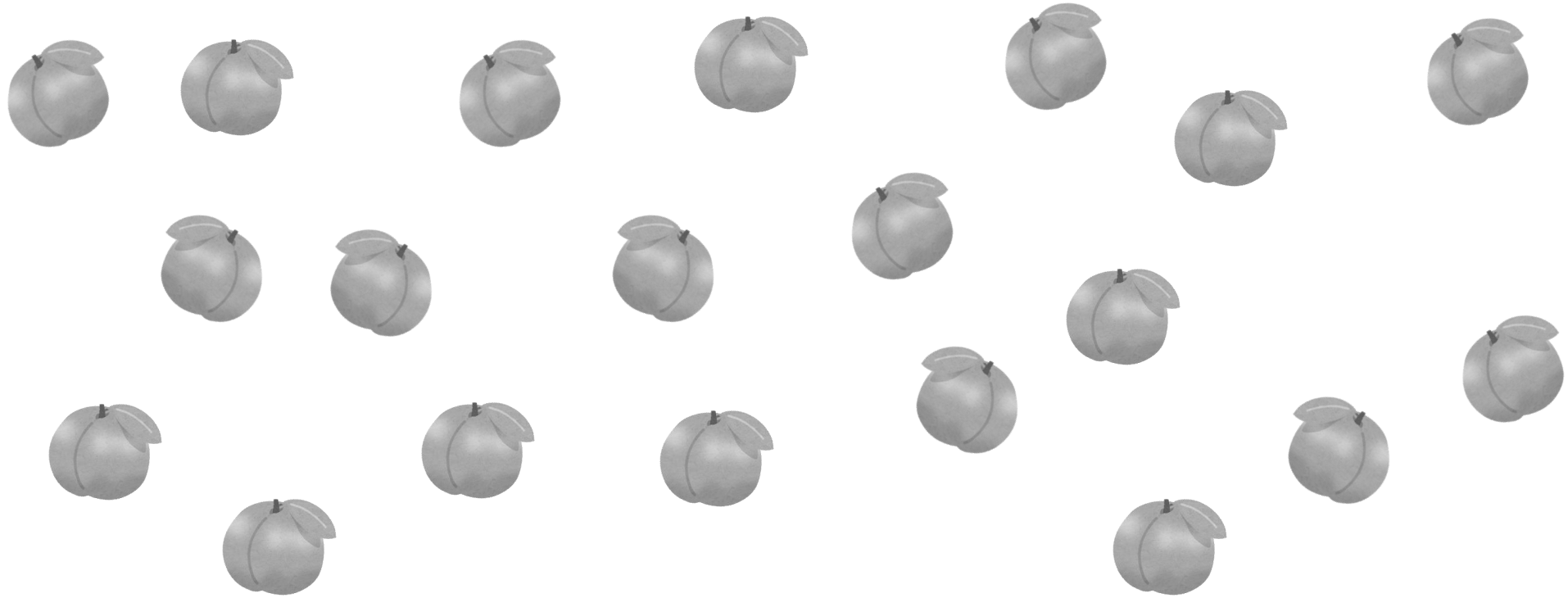

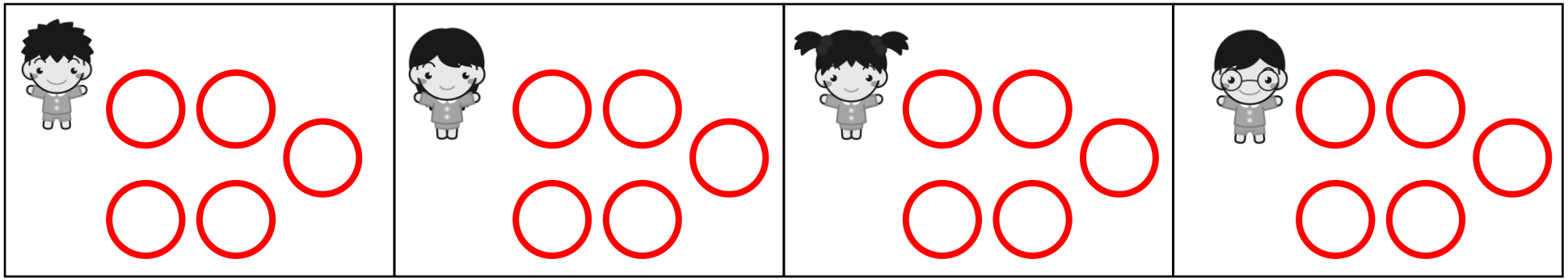

桃を子供達四人に、同じ数ずつ分けてあげるには、いくつずつに分けたら良いでしょうか。その数だけ、それぞれの人の横のお部屋に丸を描きましょう。 20÷4=5

©慶楓会 / 株式会社CH kids　本紙の複製、電子化、紙媒体や電子媒体への掲載、他者への譲渡、その他の頒布行為ならびに会員外の方の使用を固く禁じます。

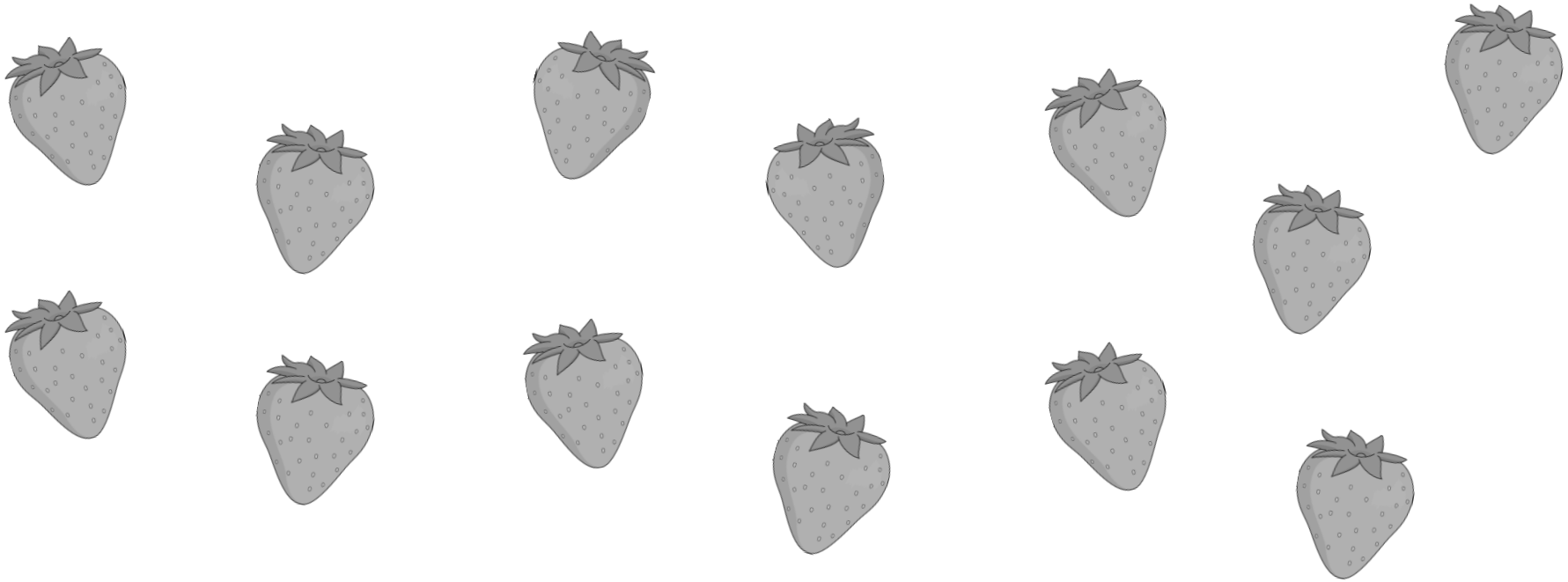

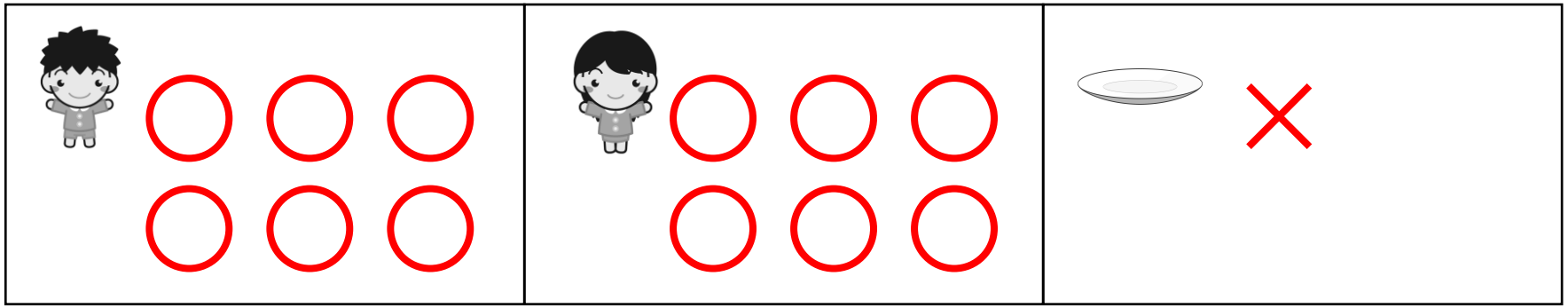

いちごを子供達二人に、同じ数ずつ分けてあげるには、いくつずつに分けたら良いでしょうか。その数だけ、それぞれの人の横のお部屋に丸を描きましょう。余りがある時には、余る数だけお皿のお部屋にバツを書きましょう。

13÷2=6…1

©慶楓会 / 株式会社CH kids　本紙の複製、電子化、紙媒体や電子媒体への掲載、他者への譲渡、その他の頒布行為ならびに会員外の方の使用を固く禁じます。

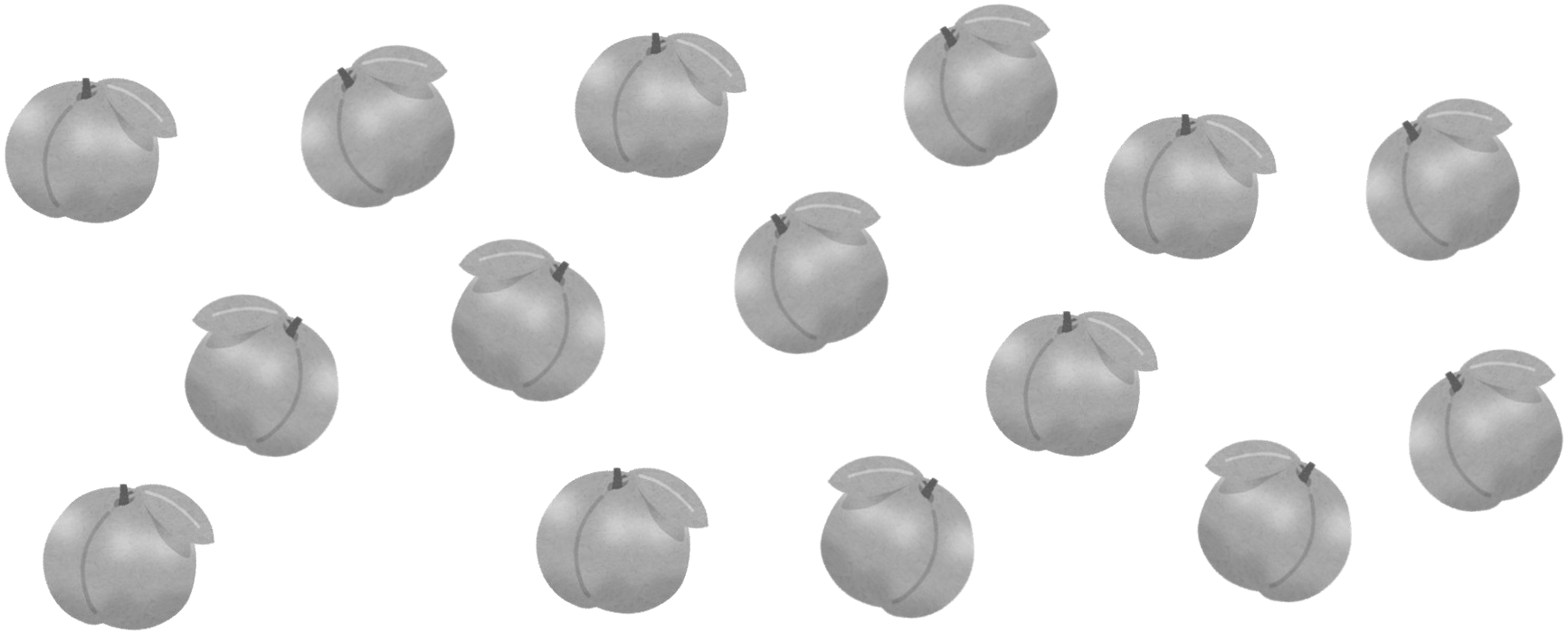

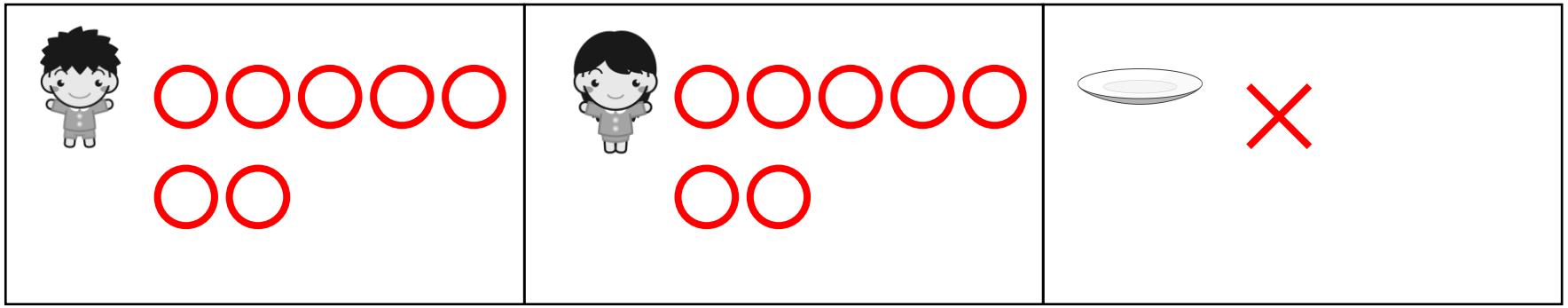

桃を子供達二人に、同じ数ずつ分けてあげるには、いくつずつに分けたら良いでしょうか。その数だけ、それぞれの人の横のお部屋に丸を描きましょう。余りがある時には、余る数だけお皿のお部屋にバツを書きましょう。 15÷2=7…1

©慶楓会 / 株式会社CH kids　本紙の複製、電子化、紙媒体や電子媒体への掲載、他者への譲渡、その他の頒布行為ならびに会員外の方の使用を固く禁じます。

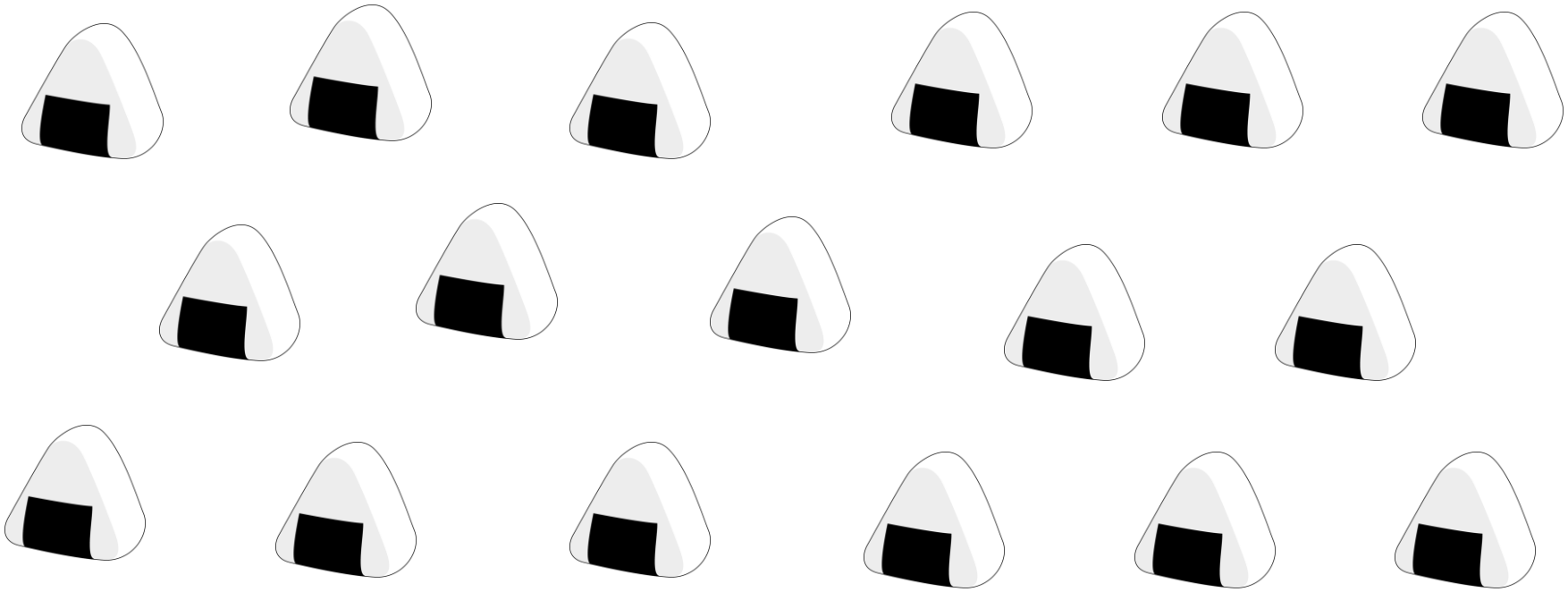

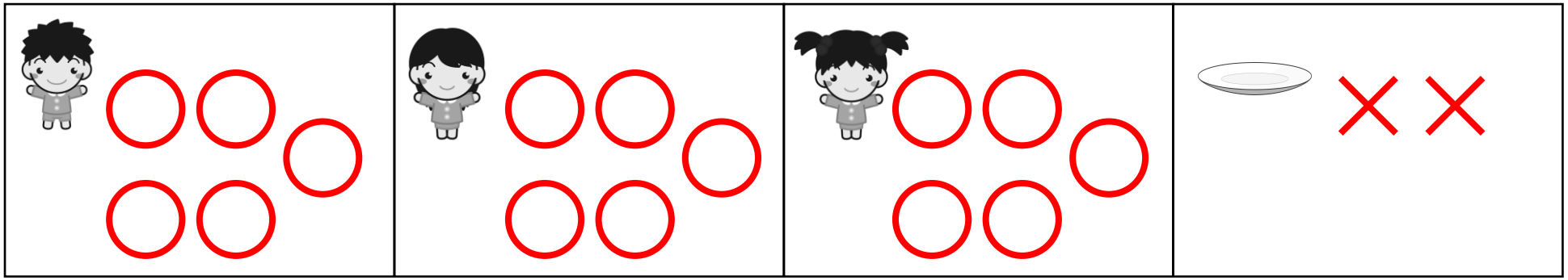

おにぎりを子供達三人に、同じ数ずつ分けてあげるには、いくつずつに分けたら良いでしょうか。その数だけ、それぞれの人の横のお部屋に丸を描きましょう。余りがある時には、余る数だけお皿のお部屋にバツを書きましょう。

17÷3=5…2

©慶楓会 / 株式会社CH kids　本紙の複製、電子化、紙媒体や電子媒体への掲載、他者への譲渡、その他の頒布行為ならびに会員外の方の使用を固く禁じます。

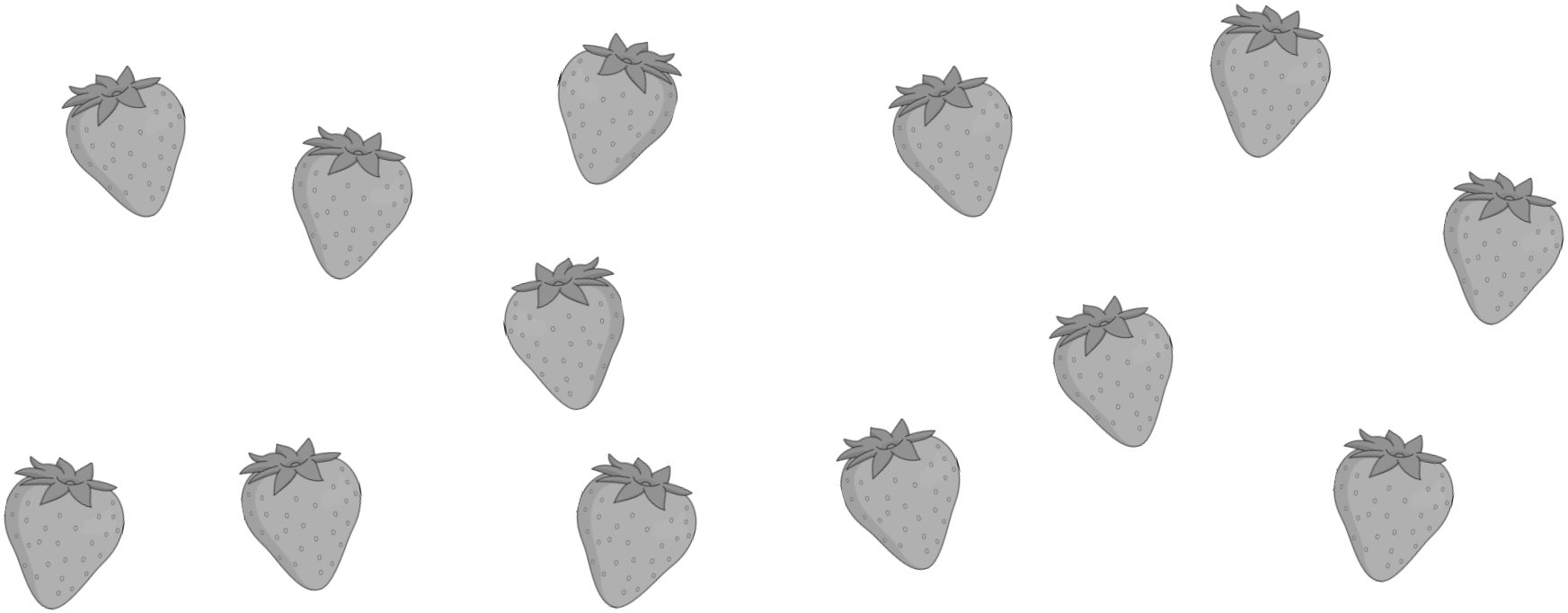

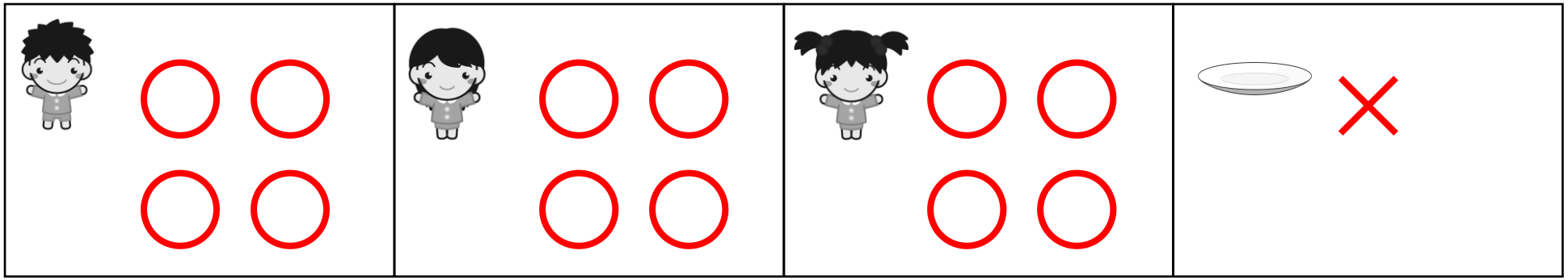

いちごを子供達三人に、同じ数ずつ分けてあげるには、いくつずつに分けたら良いでしょうか。その数だけ、それぞれの人の横のお部屋に丸を描きましょう。余りがある時には、余る数だけお皿のお部屋にバツを書きましょう。

13 ÷ 3=4…1

©慶楓会 / 株式会社CH kids　本紙の複製、電子化、紙媒体や電子媒体への掲載、他者への譲渡、その他の頒布行為ならびに会員外の方の使用を固く禁じます。

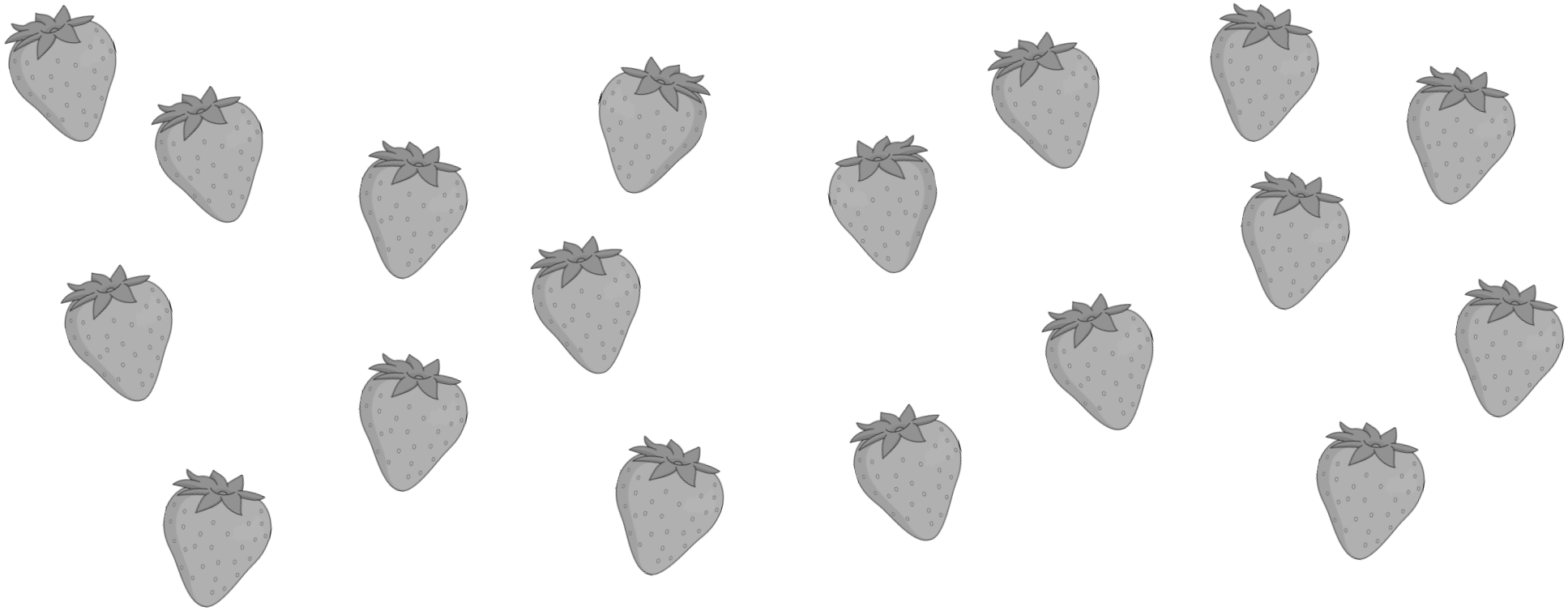

いちごを子供達四人に、同じ数ずつ分けてあげるには、いくつずつに分けたら良いでしょうか。その数だけ、それぞれの人の横のお部屋に丸を描きましょう。余りがある時には、余る数だけお皿のお部屋にバツを書きましょう。

18÷4=4…2

©慶楓会 / 株式会社CH kids　本紙の複製、電子化、紙媒体や電子媒体への掲載、他者への譲渡、その他の頒布行為ならびに会員外の方の使用を固く禁じます。

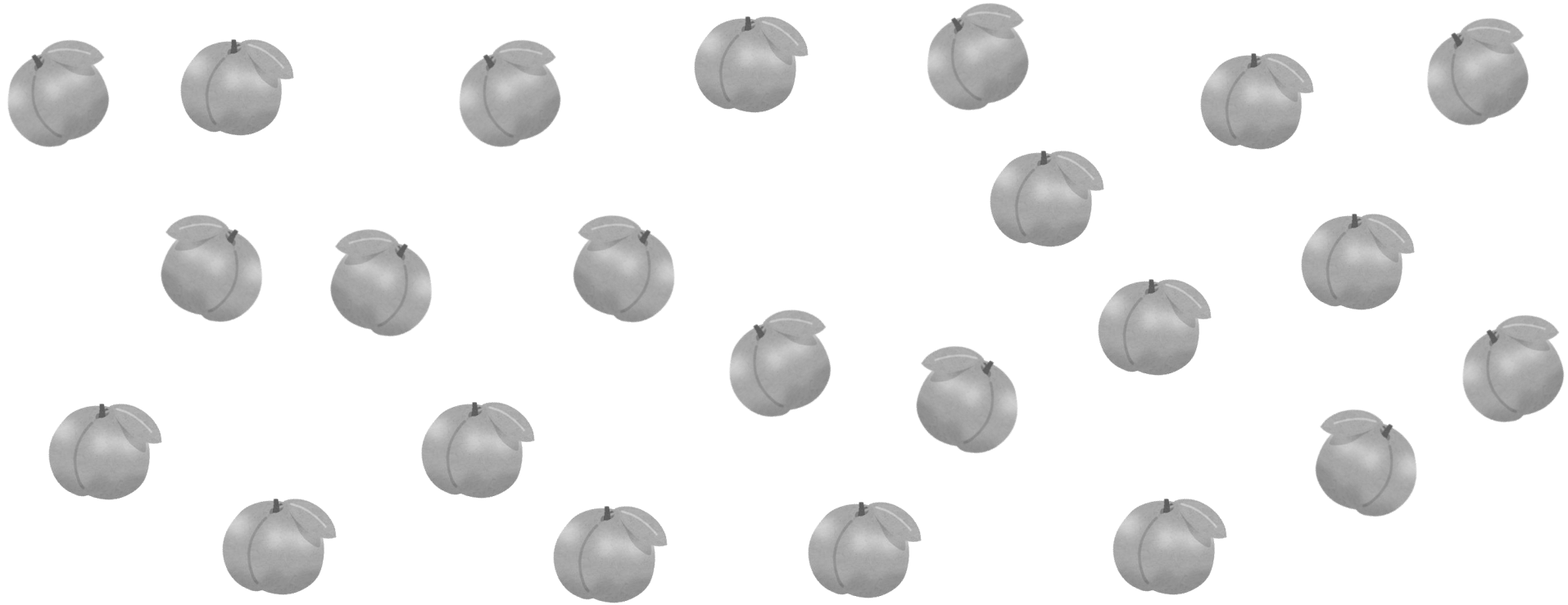

桃を子供達四人に、同じ数ずつ分けてあげるには、いくつずつに分けたら良いでしょうか。その数だけ、それぞれの人の横のお部屋に丸を描きましょう。余りがある時には、余る数だけお皿のお部屋にバツを書きましょう。 23÷4=5…3

©慶楓会 / 株式会社CH kids　本紙の複製、電子化、紙媒体や電子媒体への掲載、他者への譲渡、その他の頒布行為ならびに会員外の方の使用を固く禁じます。

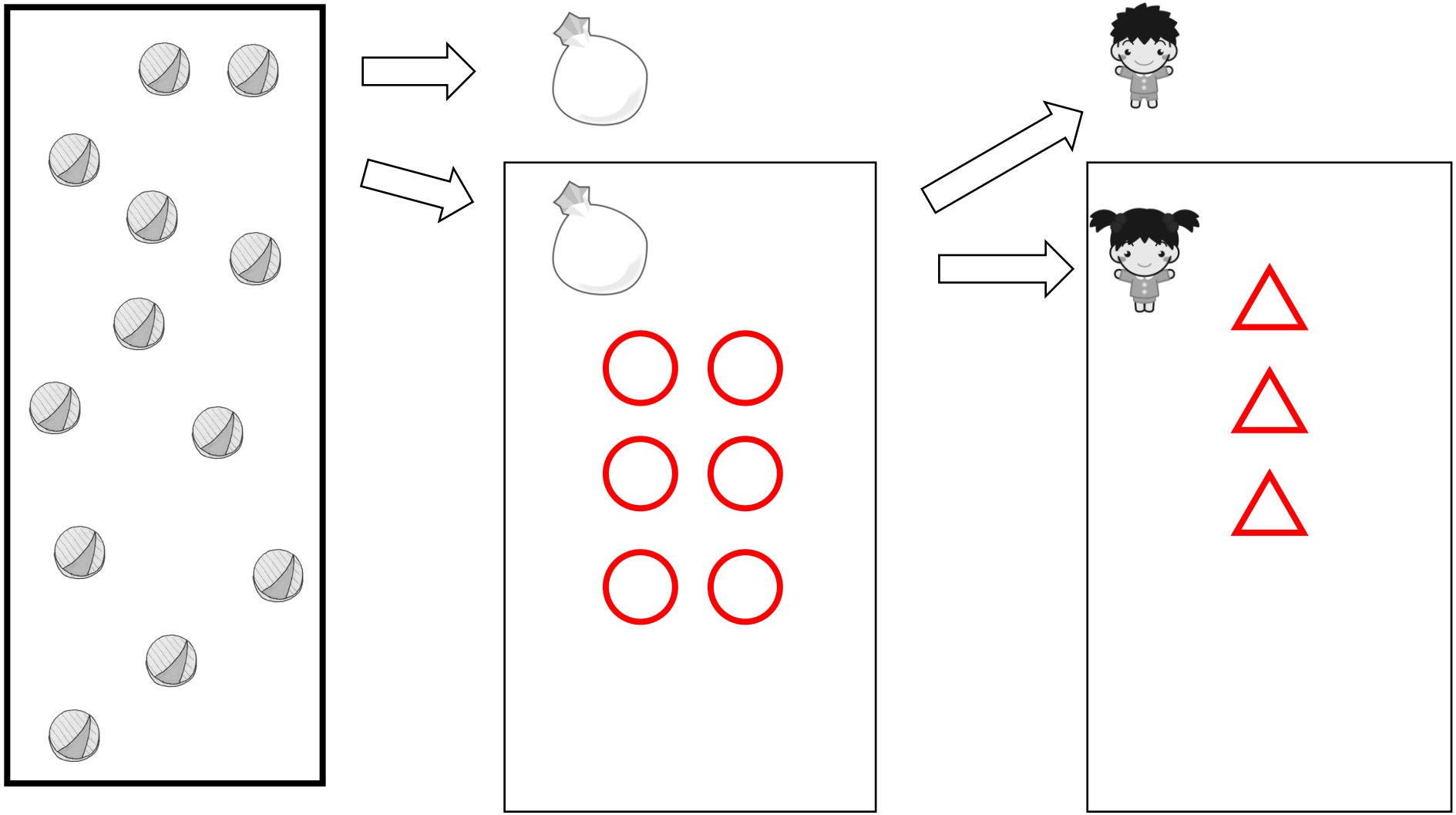

おはじきを２つの袋に同じ数ずつ分けると、一つの袋にはいくつ入れたら良いでしょうか。その数だけ袋のお部屋に丸を描きましょう。また、分け終わった後の一つの袋の中に入っているおはじきを、２人の子供たちで同じ数ずつ分けると、一人はいくつもらえますか。その数だけ、子どものお部屋に三角を描きましょう。12÷2=6 / 6÷2=3

©慶楓会 / 株式会社CH kids　本紙の複製、電子化、紙媒体や電子媒体への掲載、他者への譲渡、その他の頒布行為ならびに会員外の方の使用を固く禁じます。

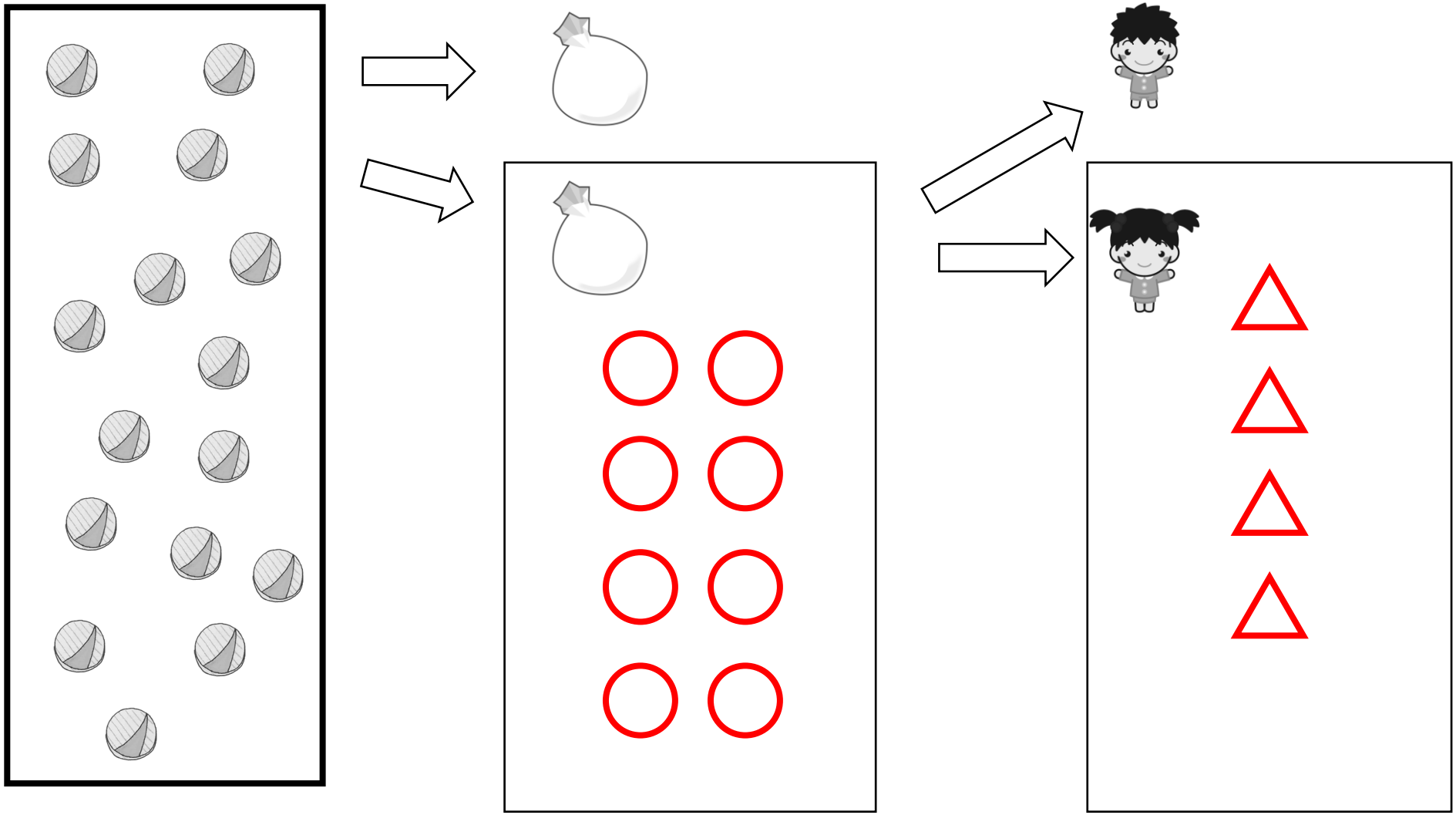

おはじきを２つの袋に同じ数ずつ分けると、一つの袋にはいくつ入れたら良いでしょうか。その数だけ袋のお部屋に丸を描きましょう。また、分け終わった後の一つの袋の中に入っているおはじきを、２人の子供たちで同じ数ずつ分けると、一人はいくつもらえますか。その数だけ、子どものお部屋に三角を描きましょう。16÷2=8 / 8÷2=4

©慶楓会 / 株式会社CH kids　本紙の複製、電子化、紙媒体や電子媒体への掲載、他者への譲渡、その他の頒布行為ならびに会員外の方の使用を固く禁じます。

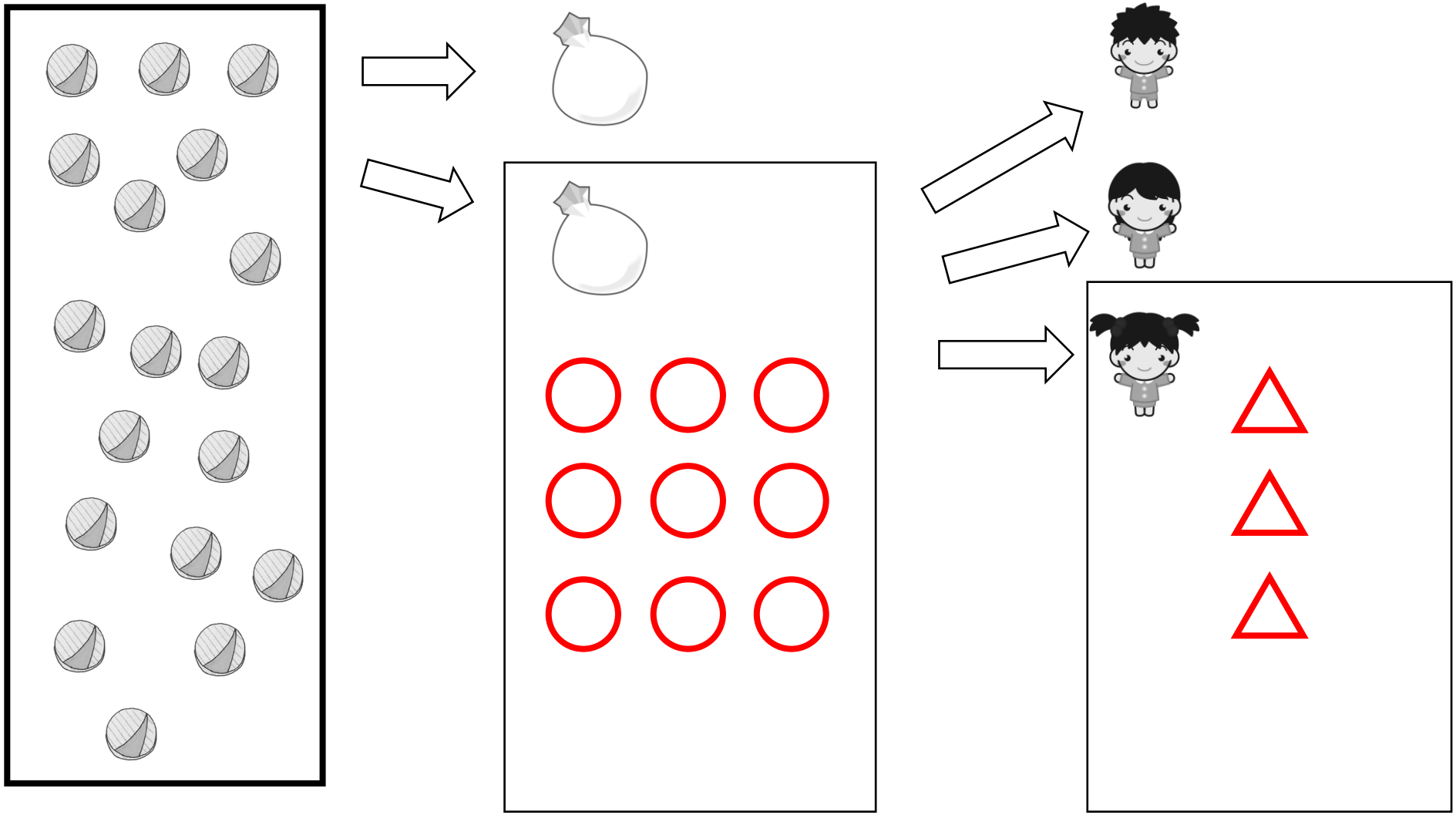

おはじきを２つの袋に同じ数ずつ分けると、一つの袋にはいくつ入れたら良いでしょうか。その数だけ袋のお部屋に丸を描きましょう。また、分け終わった後の一つの袋の中に入っているおはじきを、３人の子供たちで同じ数ずつ分けると、一人はいくつもらえますか。その数だけ、子どものお部屋に三角を描きましょう。18÷2=9 / 9÷3=3

©慶楓会 / 株式会社CH kids　本紙の複製、電子化、紙媒体や電子媒体への掲載、他者への譲渡、その他の頒布行為ならびに会員外の方の使用を固く禁じます。

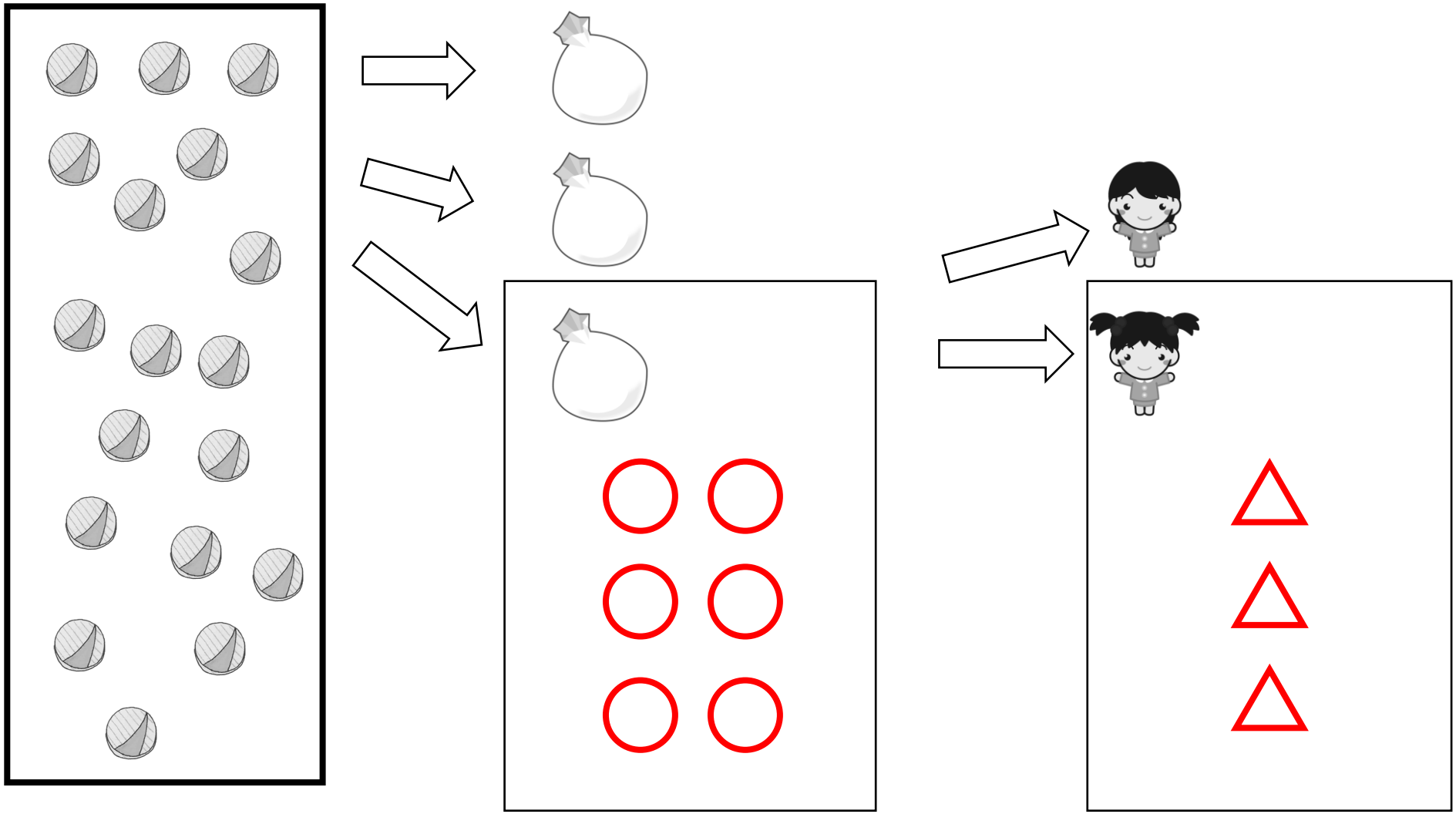

おはじきを３つの袋に同じ数ずつ分けると、一つの袋にはいくつ入れたら良いでしょうか。その数だけ袋のお部屋に丸を描きましょう。また、分け終わった後の一つの袋の中に入っているおはじきを、２人の子供たちで同じ数ずつ分けると、一人はいくつもらえますか。その数だけ、子どものお部屋に三角を描きましょう。18÷3=6 / 6÷2=3

©慶楓会 / 株式会社CH kids　本紙の複製、電子化、紙媒体や電子媒体への掲載、他者への譲渡、その他の頒布行為ならびに会員外の方の使用を固く禁じます。

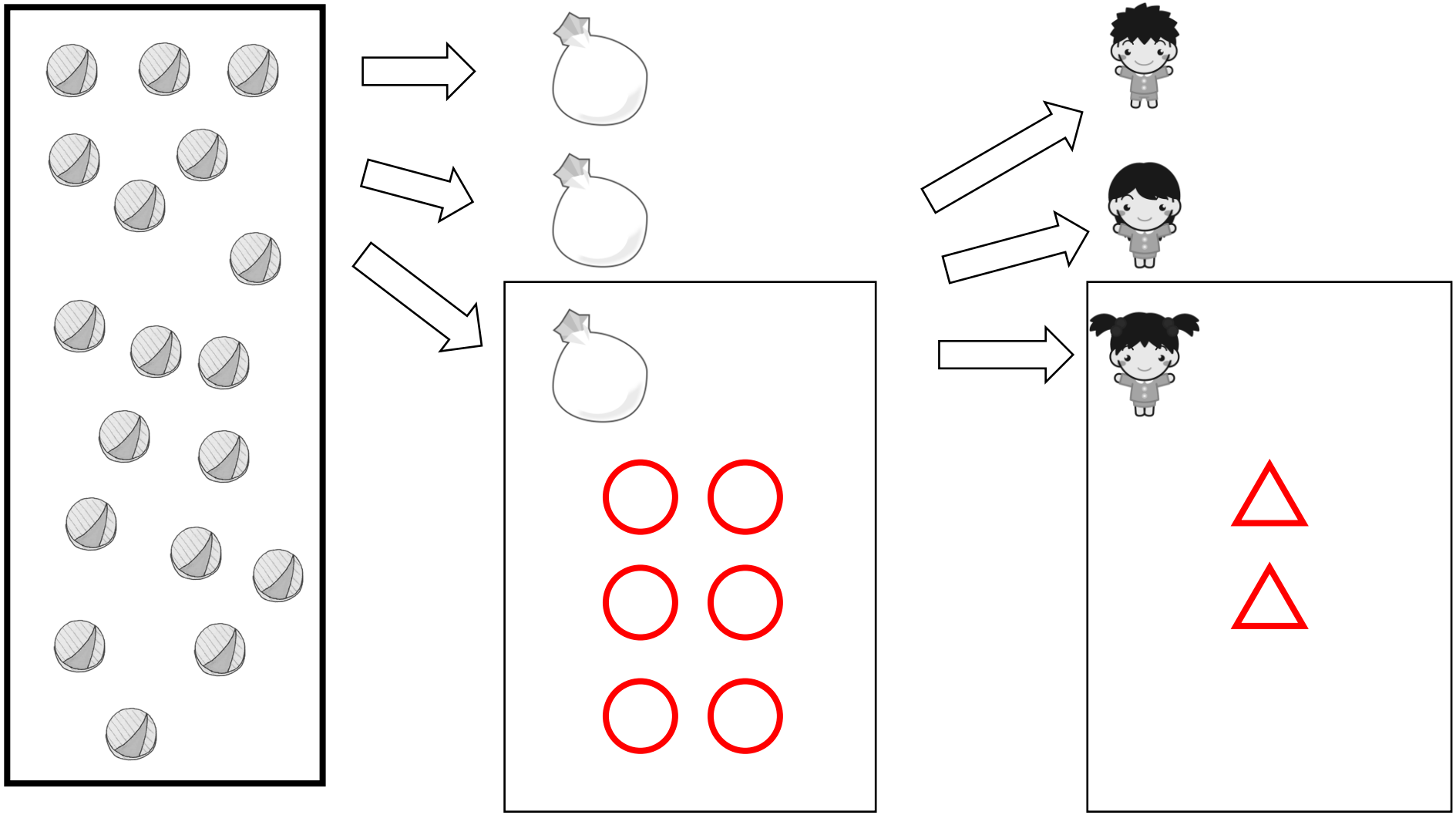

おはじきを３つの袋に同じ数ずつ分けると、一つの袋にはいくつ入れたら良いでしょうか。その数だけ袋のお部屋に丸を描きましょう。また、分け終わった後の一つの袋の中に入っているおはじきを、３人の子供たちで同じ数ずつ分けると、一人はいくつもらえますか。その数だけ、子どものお部屋に三角を描きましょう。18÷3=6 / 6÷3=2

©慶楓会 / 株式会社CH kids　本紙の複製、電子化、紙媒体や電子媒体への掲載、他者への譲渡、その他の頒布行為ならびに会員外の方の使用を固く禁じます。

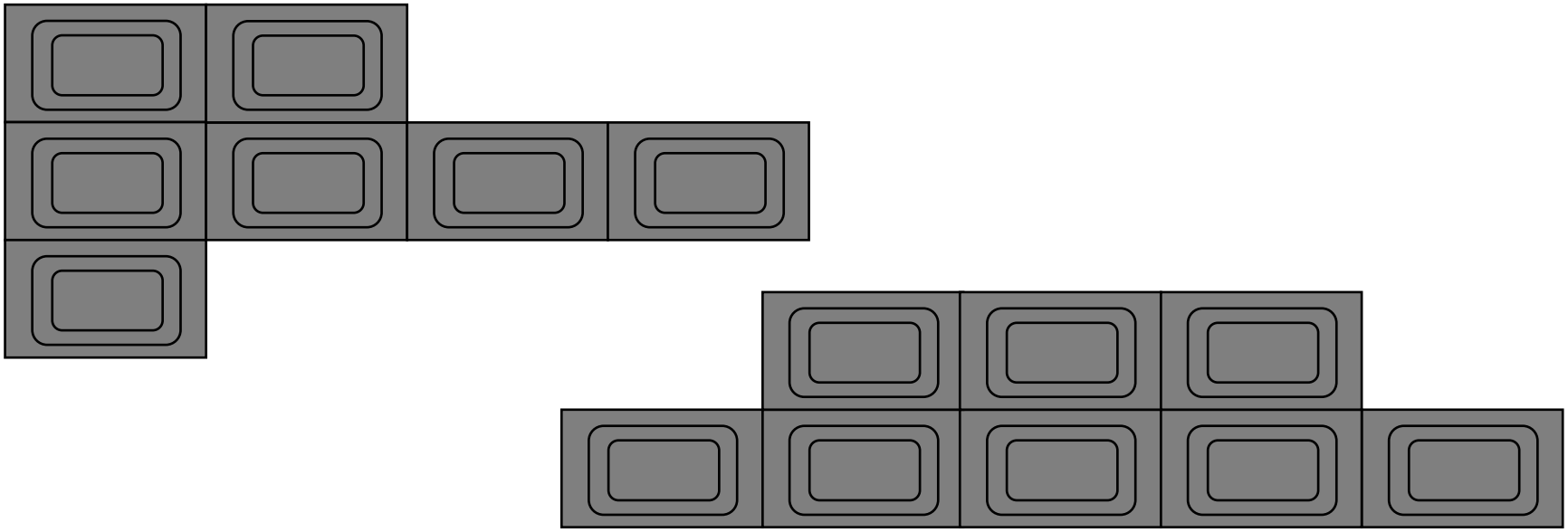

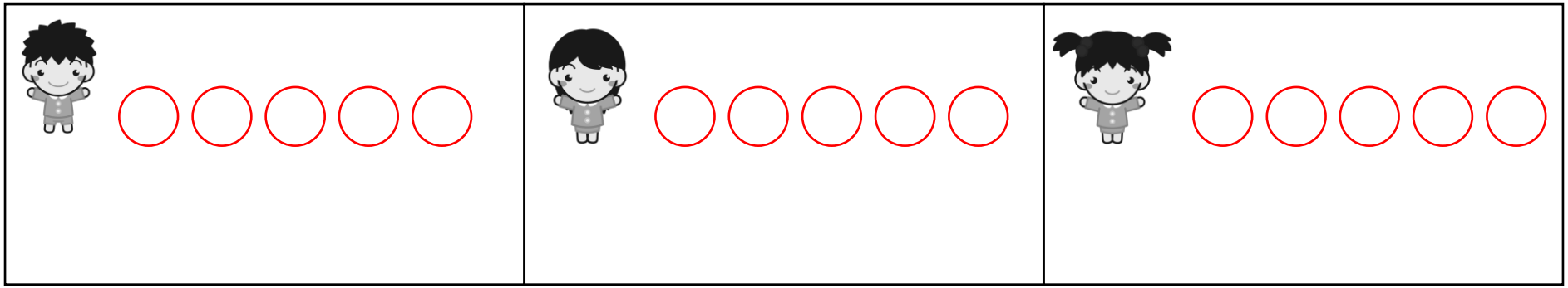

割って分けられるチョコレートが、少しずつ余っています。これを三人に同じ数ずつのかけらで分けると、一人いくつのかけらになりますか。その数だけ、それぞれ子どものお部屋に丸を描きましょう。

©慶楓会 / 株式会社CH kids　本紙の複製、電子化、紙媒体や電子媒体への掲載、他者への譲渡、その他の頒布行為ならびに会員外の方の使用を固く禁じます。

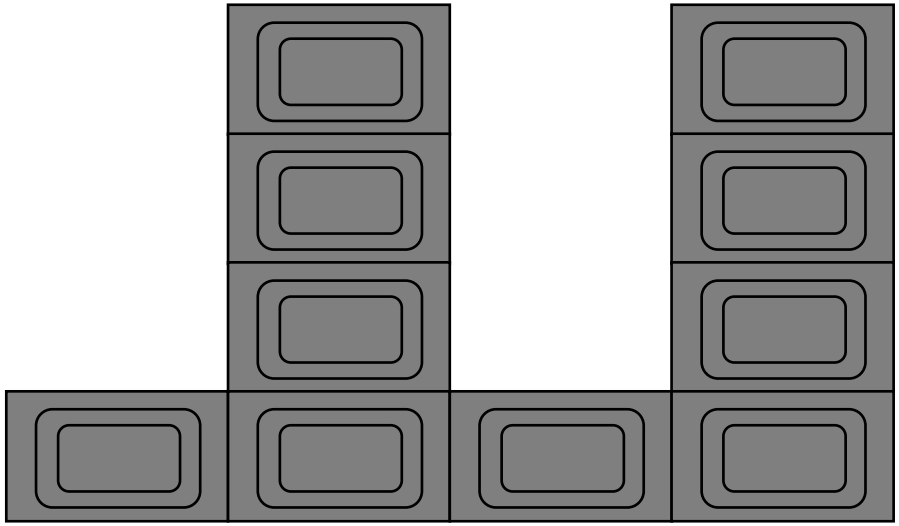

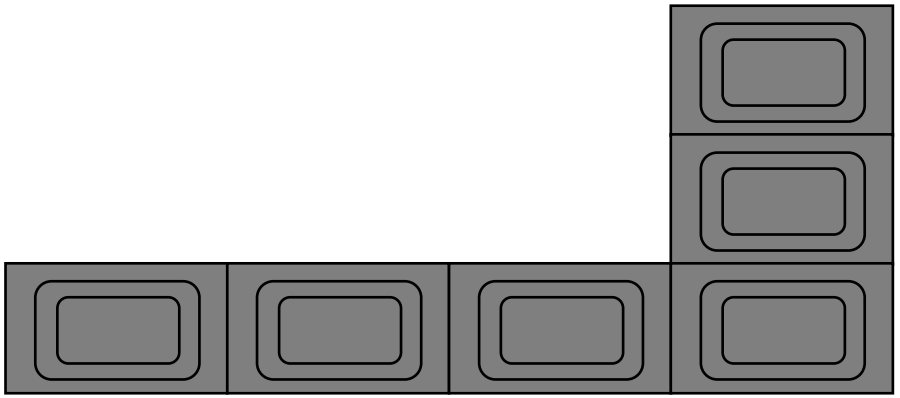

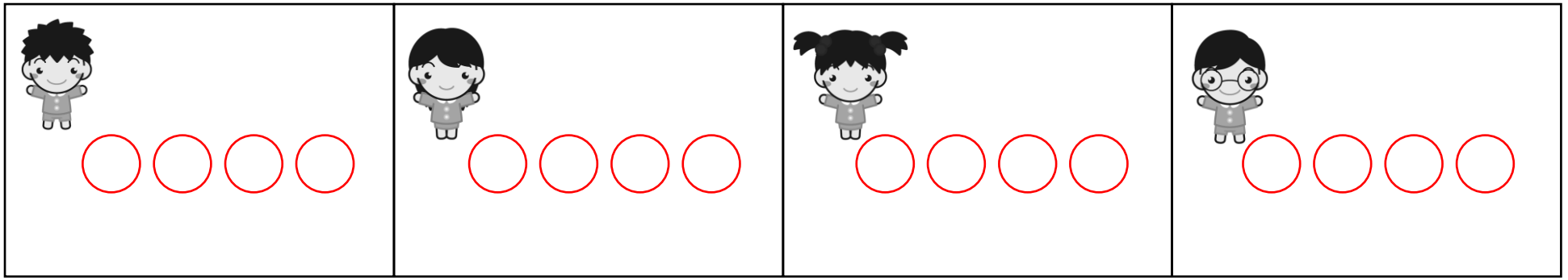

割って分けられるチョコレートが、少しずつ余っています。これを四人に同じ数ずつのかけらで分けると、一人いくつのかけらになりますか。その数だけ、それぞれ子どものお部屋に丸を描きましょう。

©慶楓会 / 株式会社CH kids　本紙の複製、電子化、紙媒体や電子媒体への掲載、他者への譲渡、その他の頒布行為ならびに会員外の方の使用を固く禁じます。

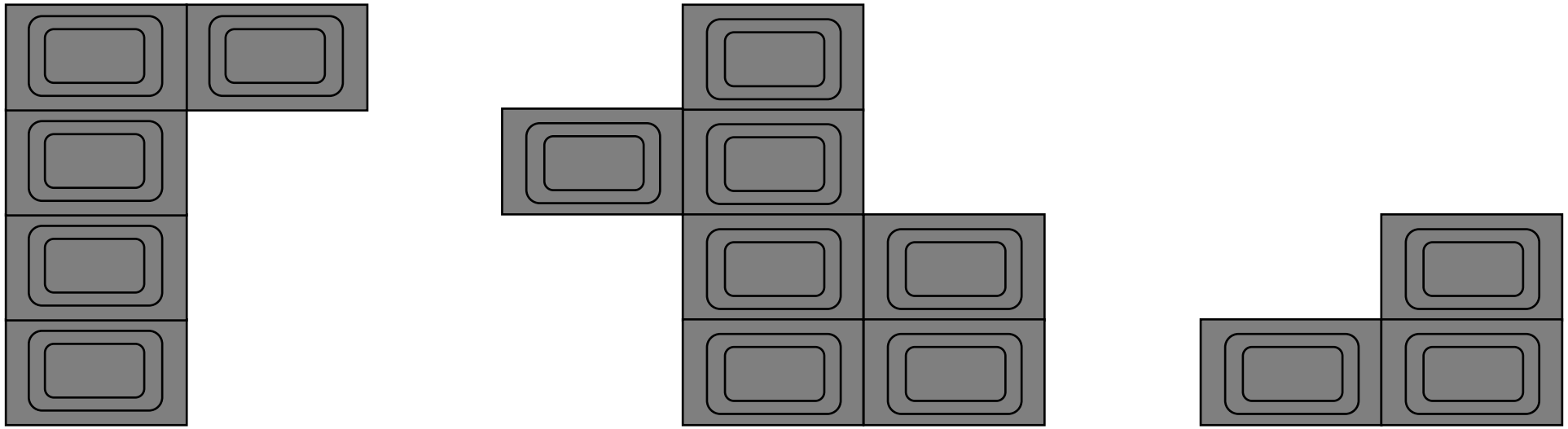

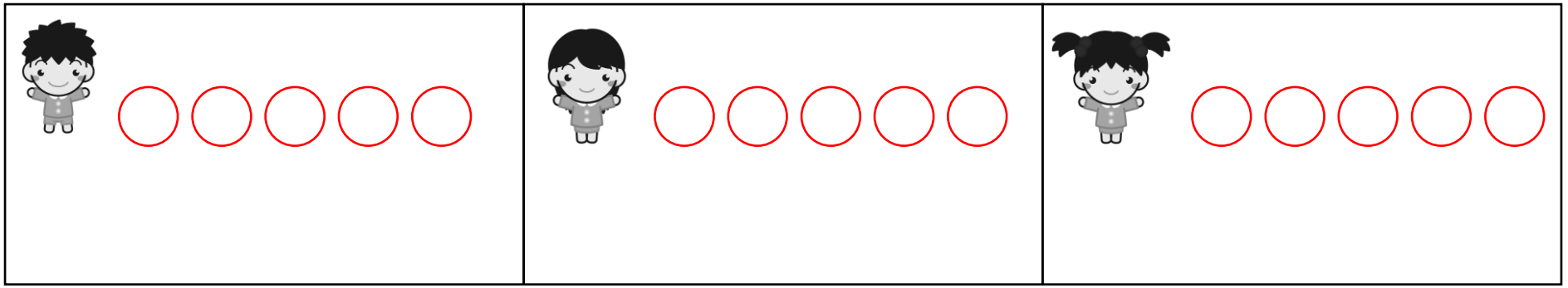

割って分けられるチョコレートが、少しずつ余っています。これを三人に同じ数ずつのかけらで分けると、一人いくつのかけらになりますか。その数だけ、それぞれ子どものお部屋に丸を描きましょう。

©慶楓会 / 株式会社CH kids　本紙の複製、電子化、紙媒体や電子媒体への掲載、他者への譲渡、その他の頒布行為ならびに会員外の方の使用を固く禁じます。