分類計数２

（１７　分類計数２）

©慶楓会 / 株式会社CH kids　本紙の複製、電子化、紙媒体や電子媒体への掲載、他者への譲渡、その他の頒布行為ならびに会員外の方の使用を固く禁じます。

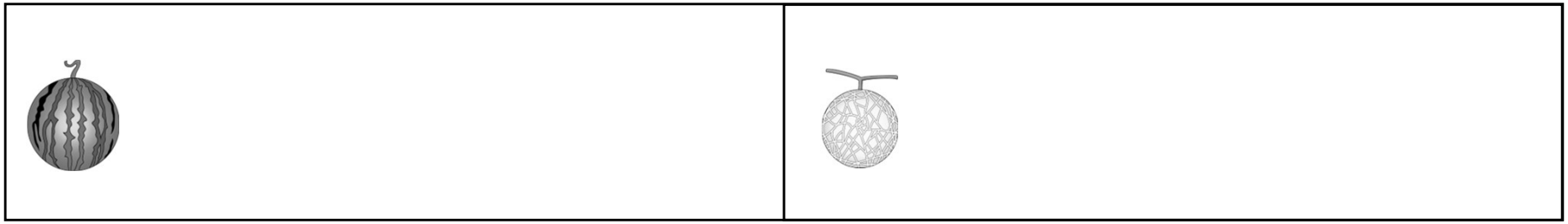

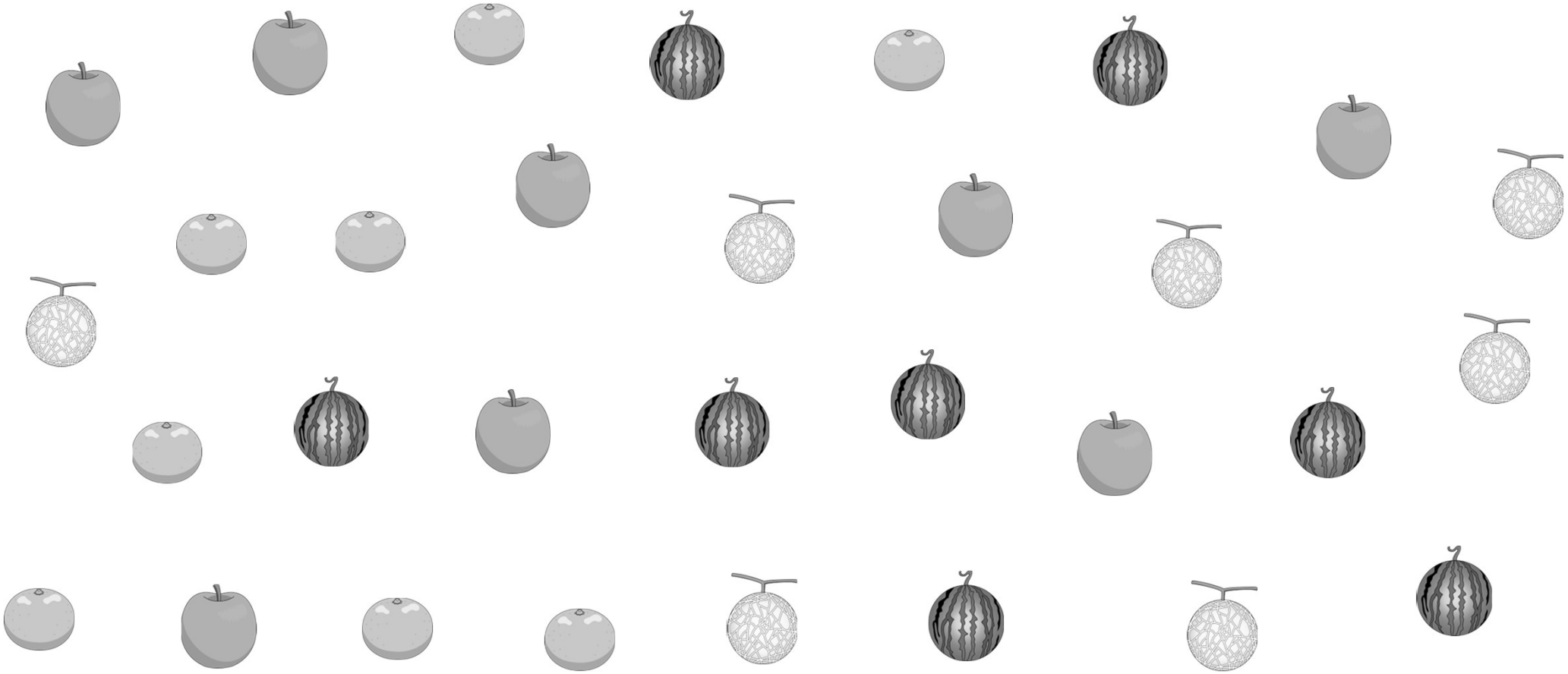

ここにある果物の中で、スイカの数とメロンの数を数えて、それぞれ上のお部屋の中に、その数だけ丸を描きましょう。

©慶楓会 / 株式会社CH kids　本紙の複製、電子化、紙媒体や電子媒体への掲載、他者への譲渡、その他の頒布行為ならびに会員外の方の使用を固く禁じます。

ここにあるものの数を数えて、上のお部屋の中に、それぞれその数だけ丸を描きましょう。

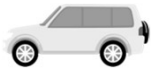	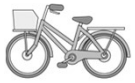	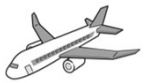

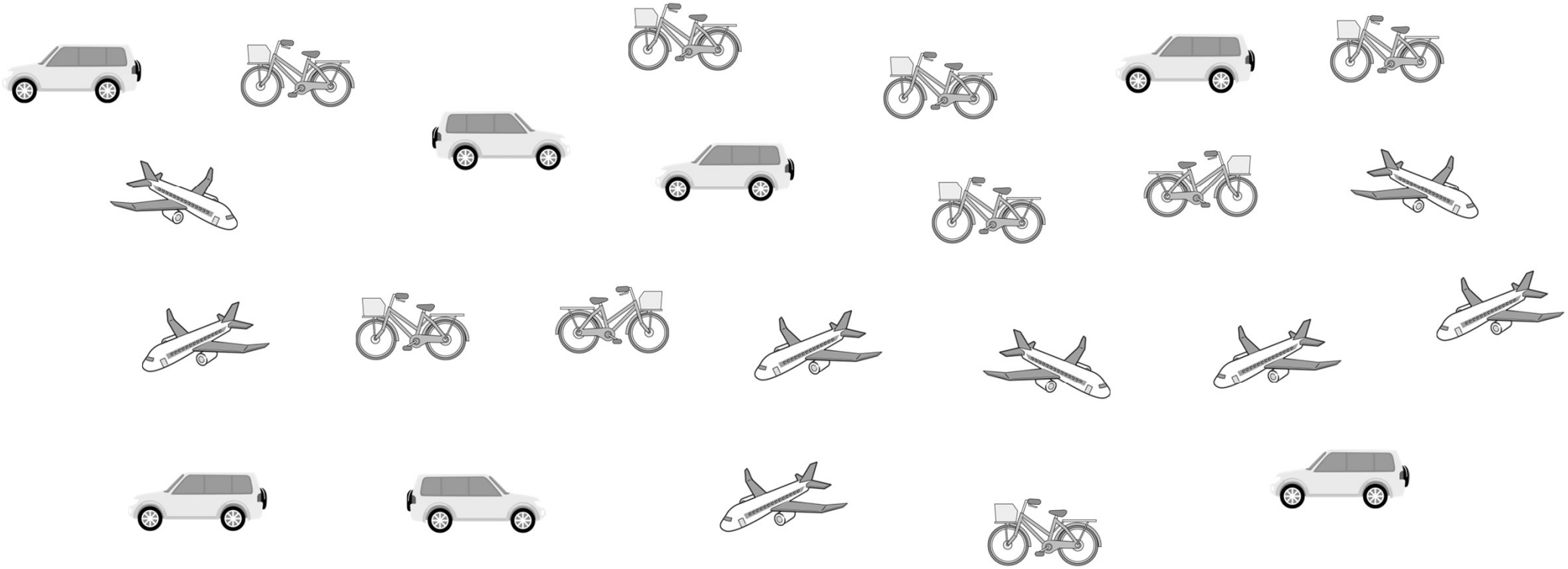

©慶楓会 / 株式会社CH kids　本紙の複製、電子化、紙媒体や電子媒体への掲載、他者への譲渡、その他の頒布行為ならびに会員外の方の使用を固く禁じます。

ここにあるものの数を数えて、上のお部屋の中に、それぞれその数だけ丸を描きましょう。

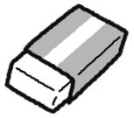	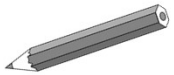	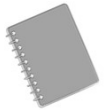

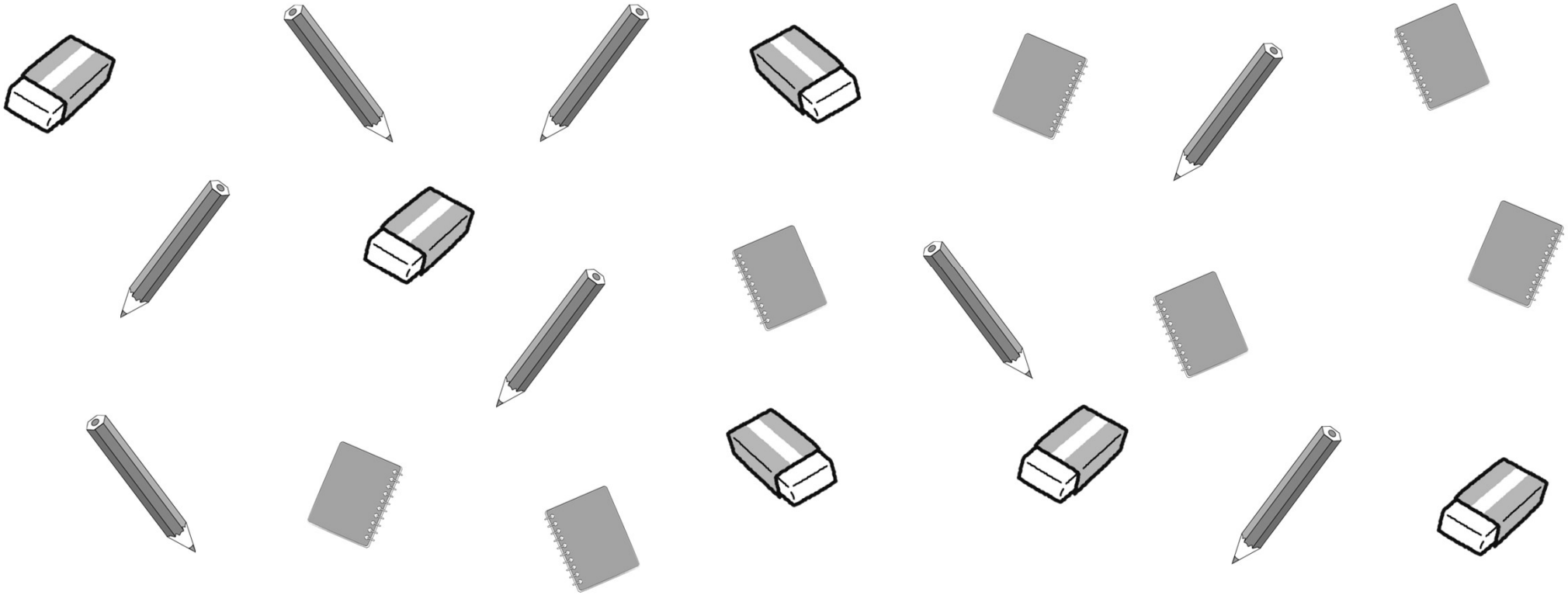

©慶楓会 / 株式会社CH kids　本紙の複製、電子化、紙媒体や電子媒体への掲載、他者への譲渡、その他の頒布行為ならびに会員外の方の使用を固く禁じます。

ここにあるものの数を数えて、上のお部屋の中に、それぞれその数だけ丸を描きましょう。

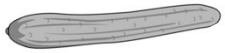	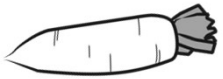	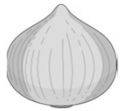

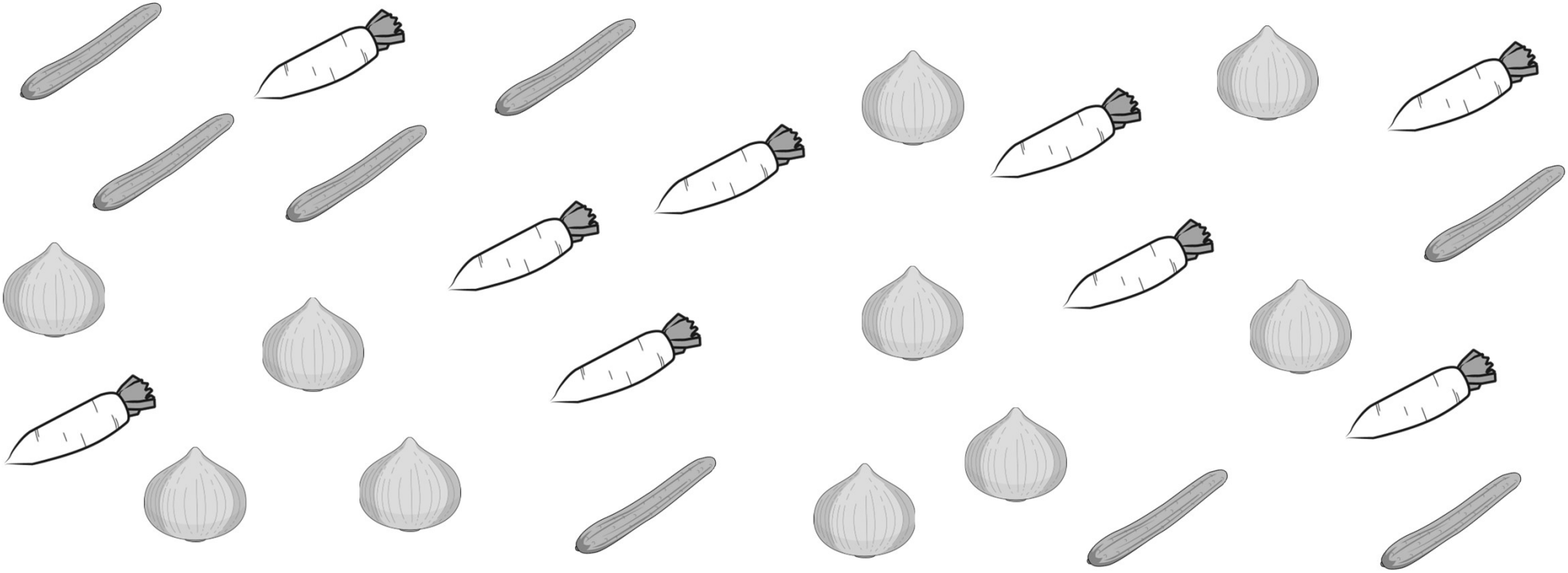

©慶楓会 / 株式会社CH kids　本紙の複製、電子化、紙媒体や電子媒体への掲載、他者への譲渡、その他の頒布行為ならびに会員外の方の使用を固く禁じます。

下にあるお菓子の中から、上のお部屋の中にあるものの数を数えて、それぞれその数だけ丸を描きましょう。

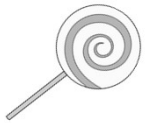	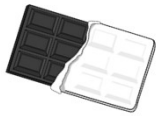	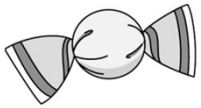

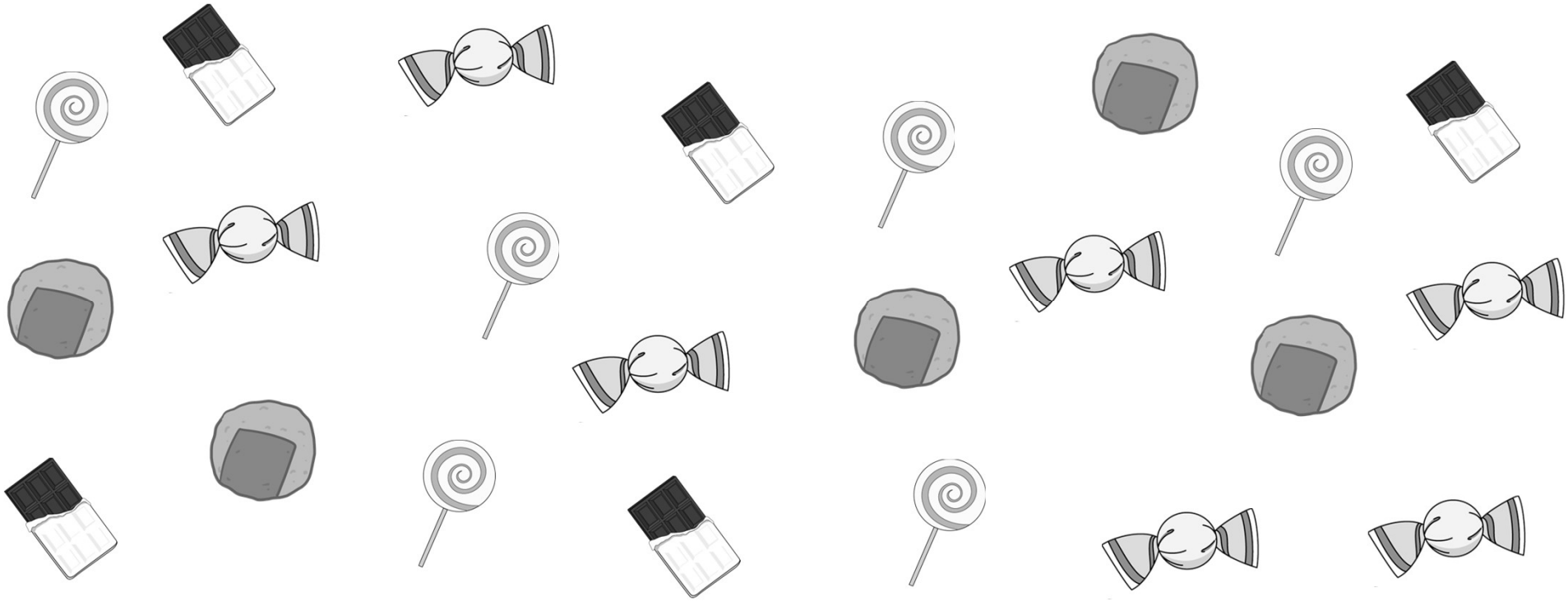

©慶楓会 / 株式会社CH kids　本紙の複製、電子化、紙媒体や電子媒体への掲載、他者への譲渡、その他の頒布行為ならびに会員外の方の使用を固く禁じます。

ここにあるお花の数を数えて、上のお部屋の中に、それぞれその数だけ丸を描きましょう。

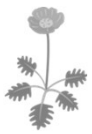	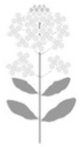	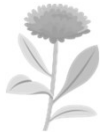	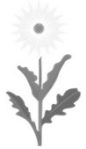

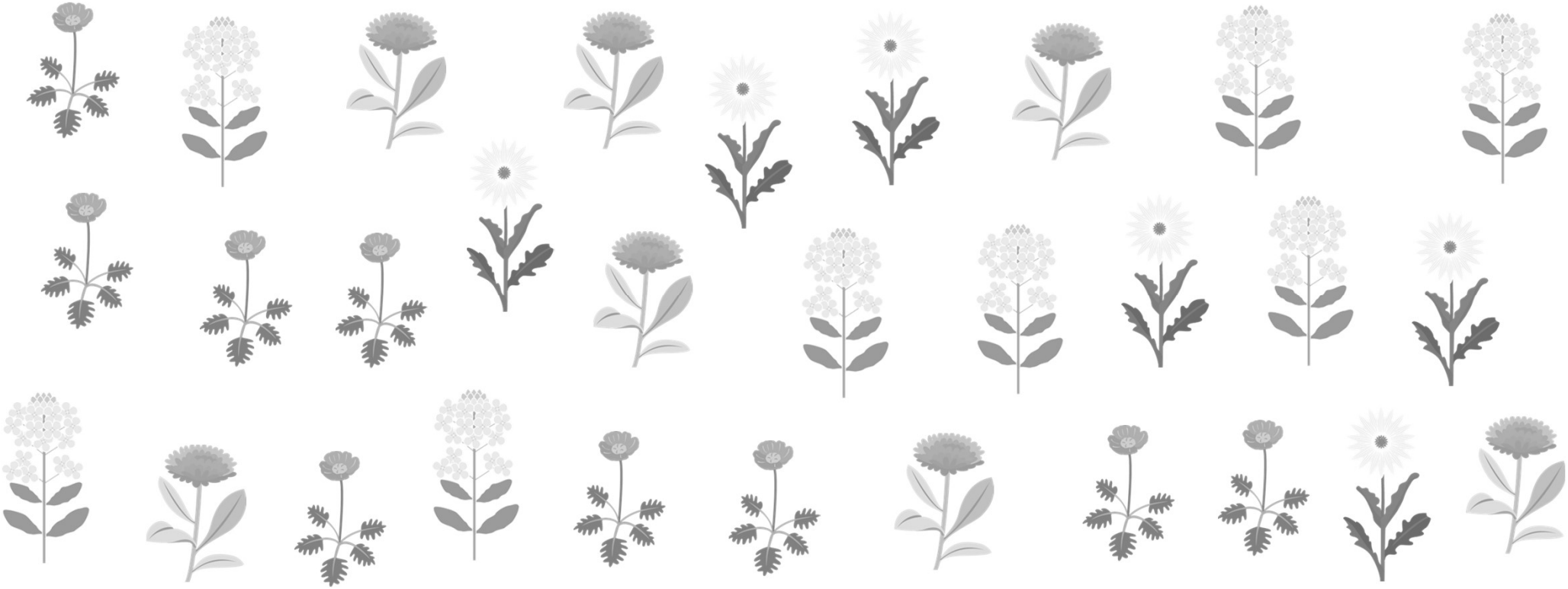

©慶楓会 / 株式会社CH kids　本紙の複製、電子化、紙媒体や電子媒体への掲載、他者への譲渡、その他の頒布行為ならびに会員外の方の使用を固く禁じます。

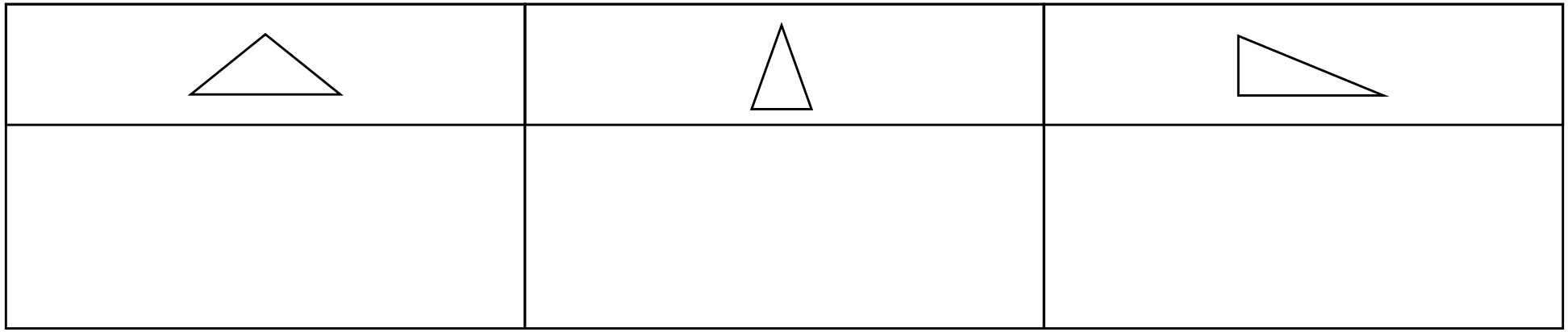

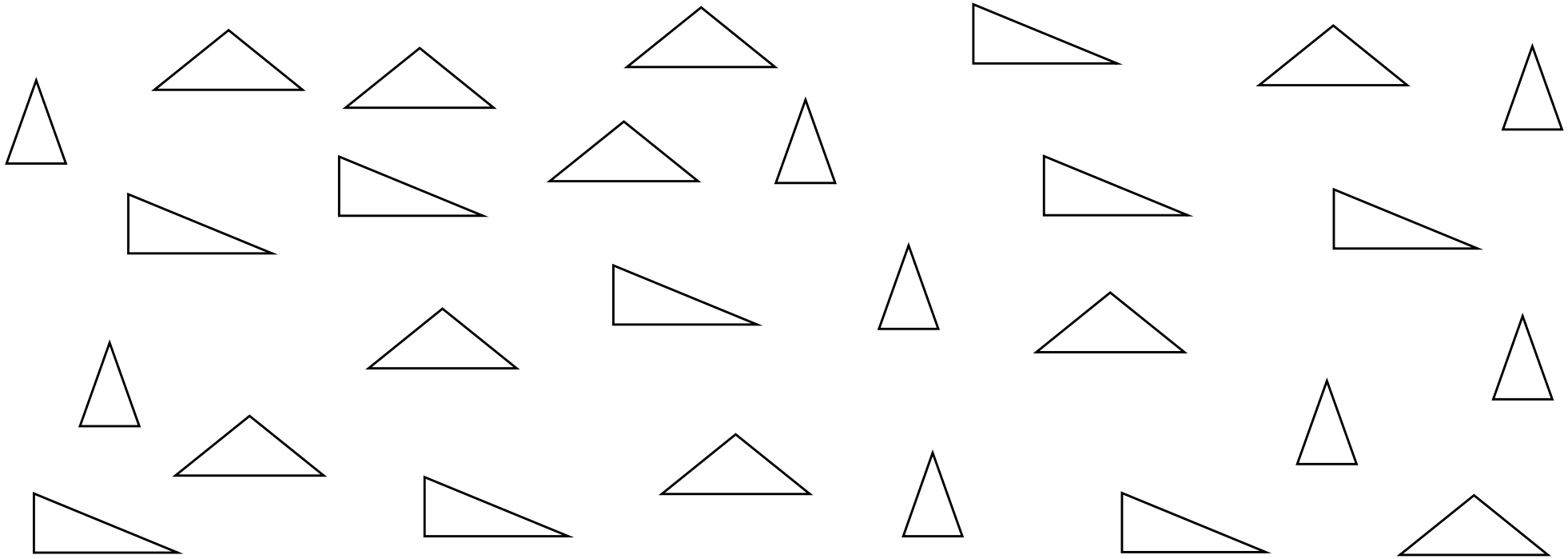

ここにある形の違う三角の数を数えて、上のお部屋の中に、それぞれその数だけ丸を描きましょう。

©慶楓会 / 株式会社CH kids　本紙の複製、電子化、紙媒体や電子媒体への掲載、他者への譲渡、その他の頒布行為ならびに会員外の方の使用を固く禁じます。

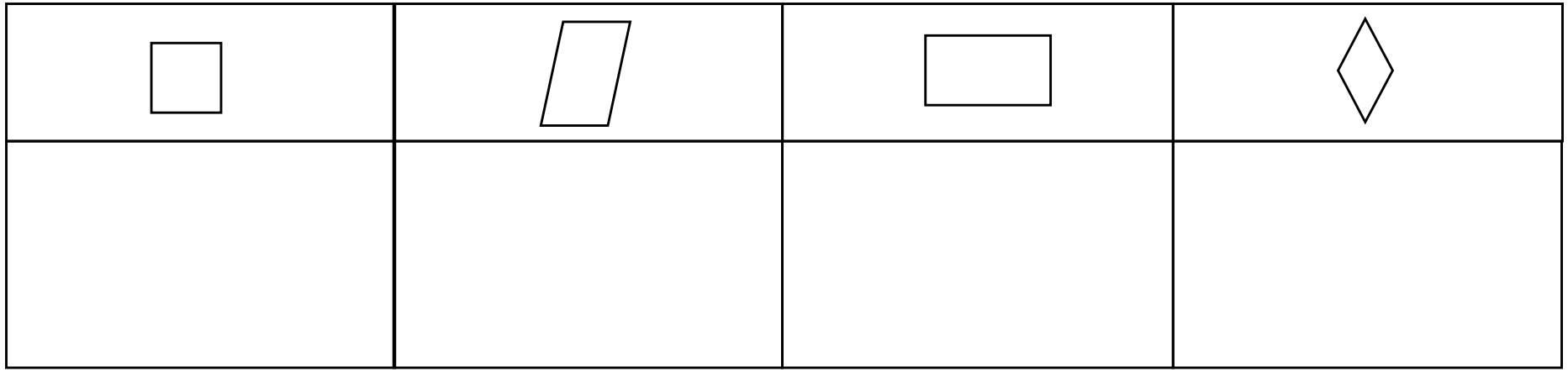

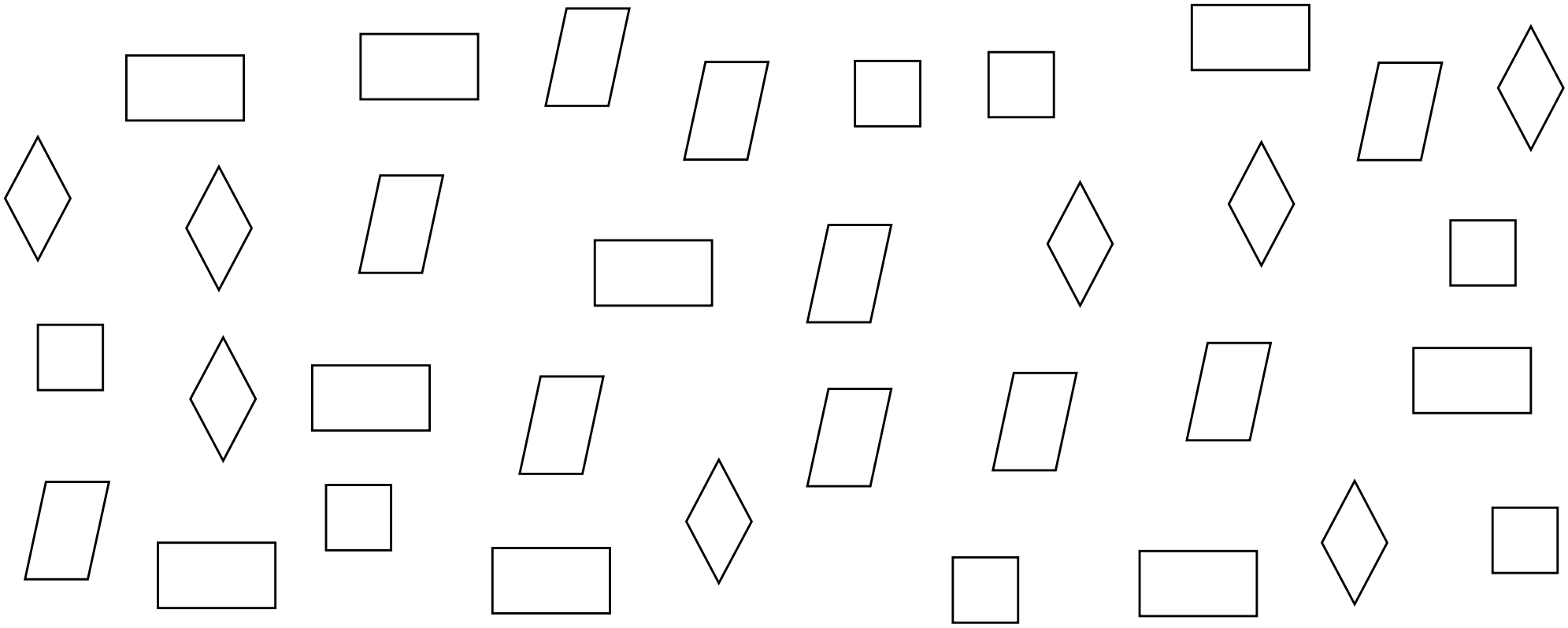

ここにある形の違う四角の数を数えて、上のお部屋の中に、それぞれその数だけ丸を描きましょう。

©慶楓会 / 株式会社CH kids　本紙の複製、電子化、紙媒体や電子媒体への掲載、他者への譲渡、その他の頒布行為ならびに会員外の方の使用を固く禁じます。

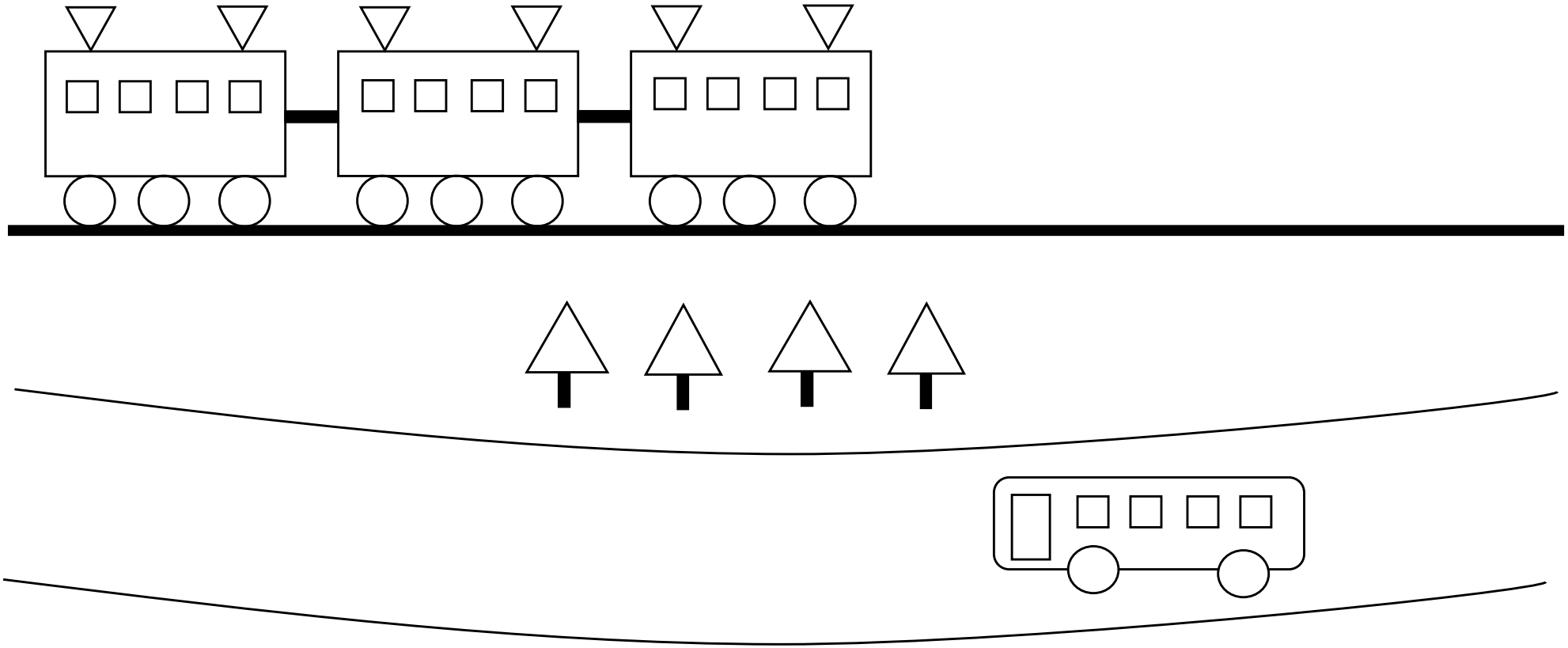

この絵の中にある丸、三角、四角、長四角の数を数えて、上のお部屋の中に、それぞれその数だけ丸を描きましょう。

○	△	□	▭

©慶楓会 / 株式会社CH kids　本紙の複製、電子化、紙媒体や電子媒体への掲載、他者への譲渡、その他の頒布行為ならびに会員外の方の使用を固く禁じます。

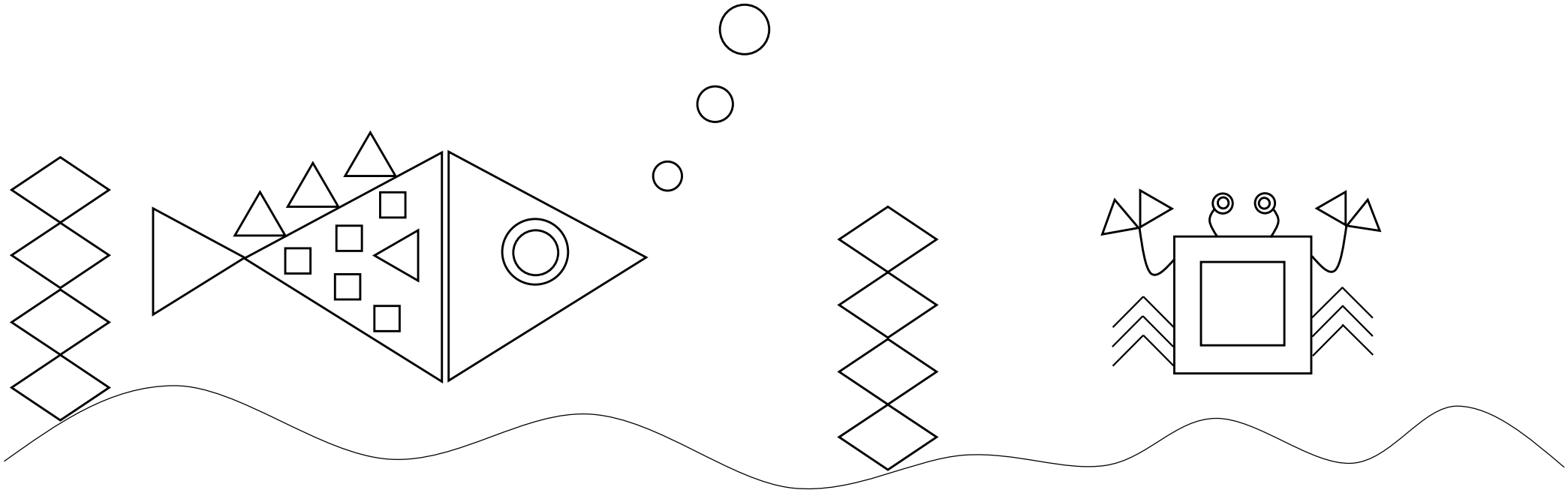

この絵の中にある丸、三角、四角、菱形の数を数えて、上のお部屋の中に、それぞれその数だけ丸を描きましょう。

○	△	□	◇

©慶楓会 / 株式会社CH kids　本紙の複製、電子化、紙媒体や電子媒体への掲載、他者への譲渡、その他の頒布行為ならびに会員外の方の使用を固く禁じます。

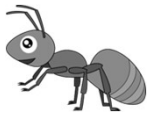

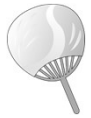

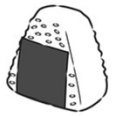

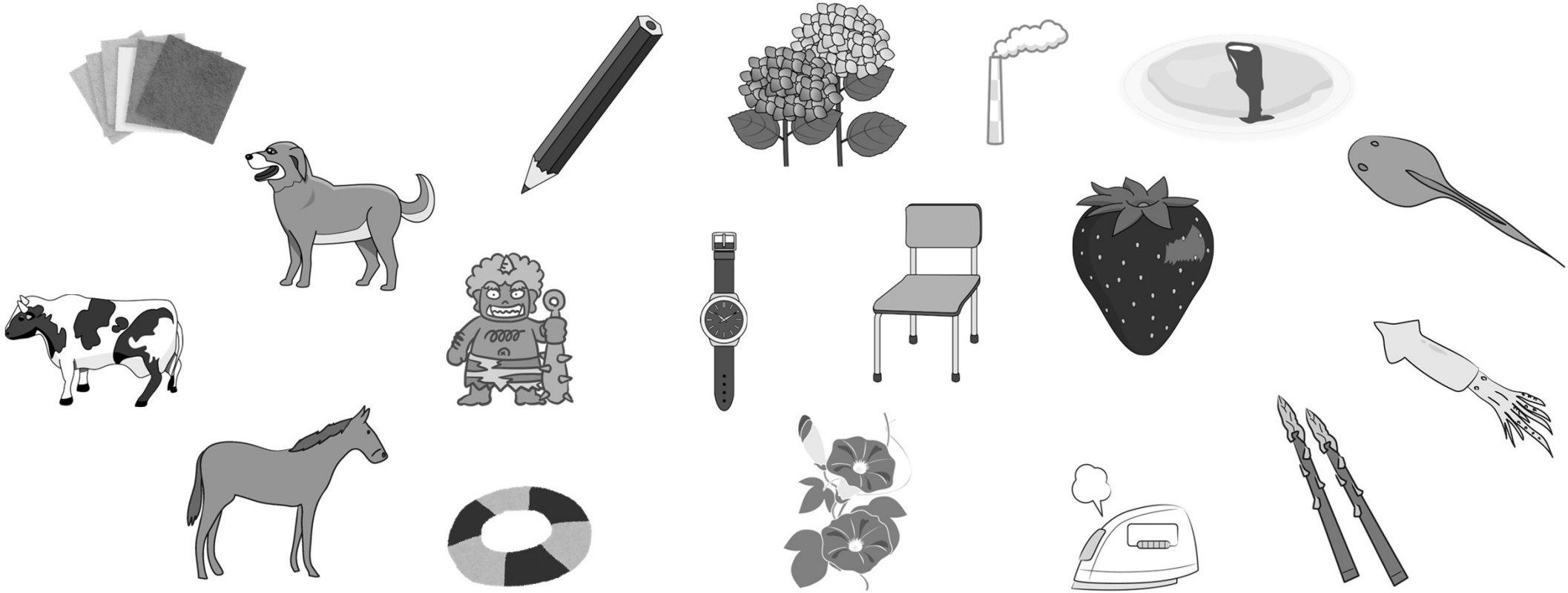

この中で、「あ」の音で始まる物の数を数えて、その数だけ、アリのお部屋の中に丸を描きましょう。
この中で、「う」の音で始まる物の数を数えて、その数だけ、うちわのお部屋の中に丸を描きましょう。
この中で、「お」の音で始まる物の数を数えて、その数だけ、おにぎりのお部屋の中に丸を描きましょう。

©慶楓会 / 株式会社CH kids　本紙の複製、電子化、紙媒体や電子媒体への掲載、他者への譲渡、その他の頒布行為ならびに会員外の方の使用を固く禁じます。

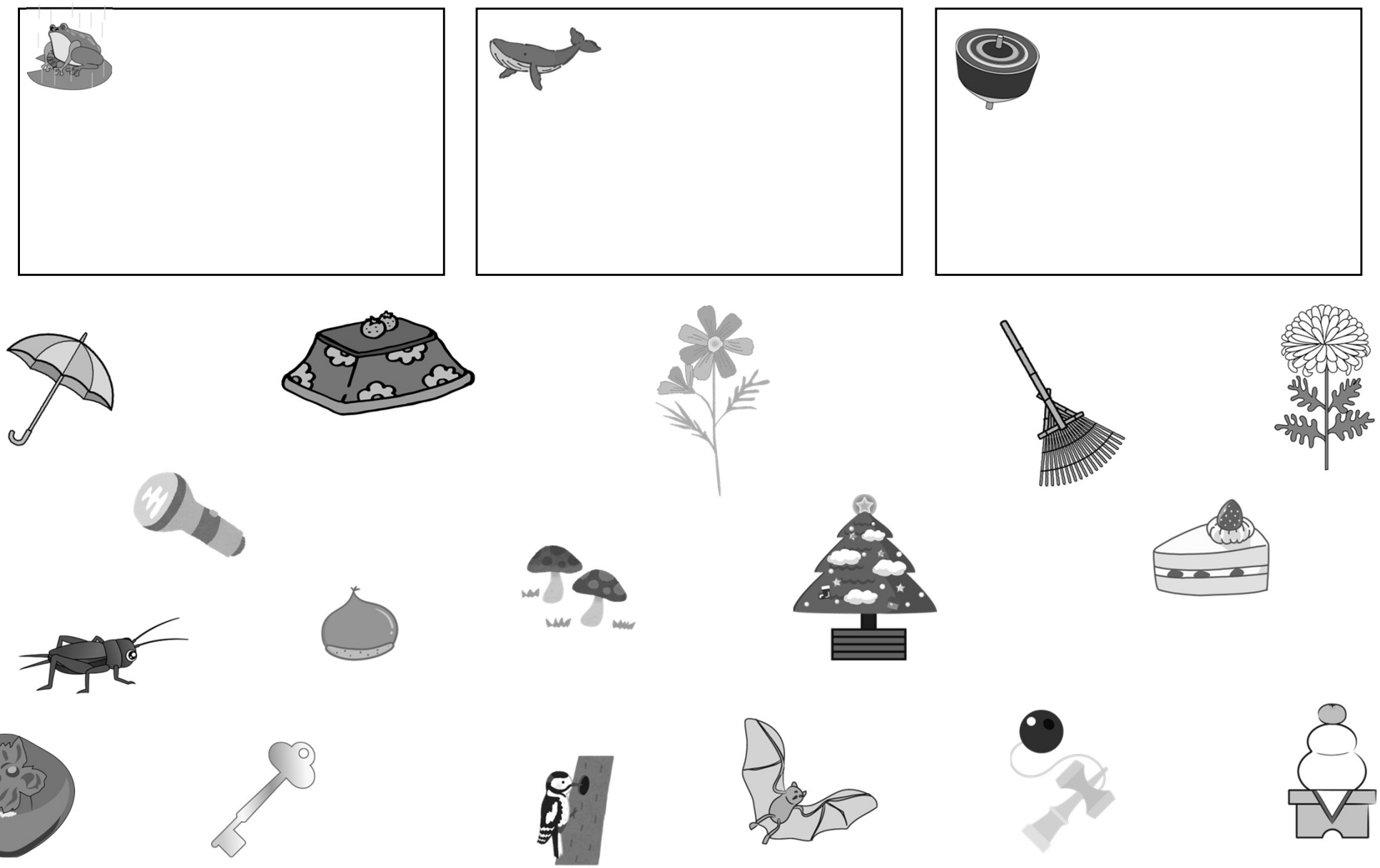

この中で、「か」の音で始まる物の数を数えて、その数だけ、カエルのお部屋の中に丸を描きましょう。
この中で、「く」の音で始まる物の数を数えて、その数だけ、くじらのお部屋の中に丸を描きましょう。
この中で、「こ」の音で始まる物の数を数えて、その数だけ、こまのお部屋の中に丸を描きましょう。

©慶楓会 / 株式会社CH kids　本紙の複製、電子化、紙媒体や電子媒体への掲載、他者への譲渡、その他の頒布行為ならびに会員外の方の使用を固く禁じます。

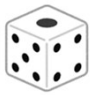

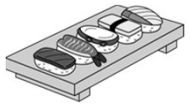

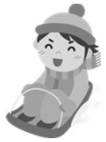

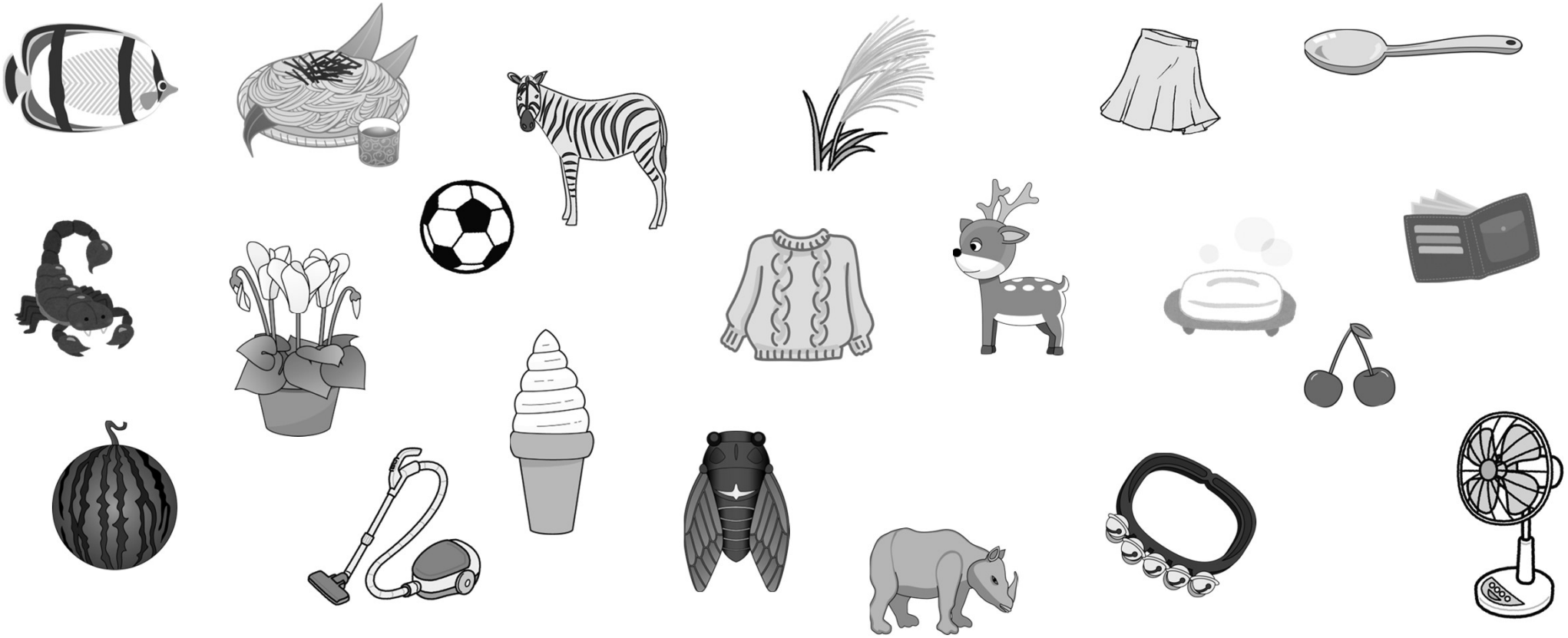

この中で、「さ」の音で始まる物の数を数えて、その数だけ、サイコロのお部屋の中に丸を描きましょう。
この中で、「す」の音で始まる物の数を数えて、その数だけ、寿司のお部屋の中に丸を描きましょう。
この中で、「そ」の音で始まる物の数を数えて、その数だけ、そりのお部屋の中に丸を描きましょう。

©慶楓会 / 株式会社CH kids　本紙の複製、電子化、紙媒体や電子媒体への掲載、他者への譲渡、その他の頒布行為ならびに会員外の方の使用を固く禁じます。

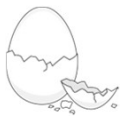

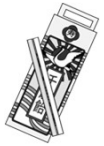

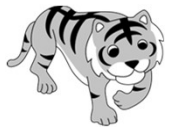

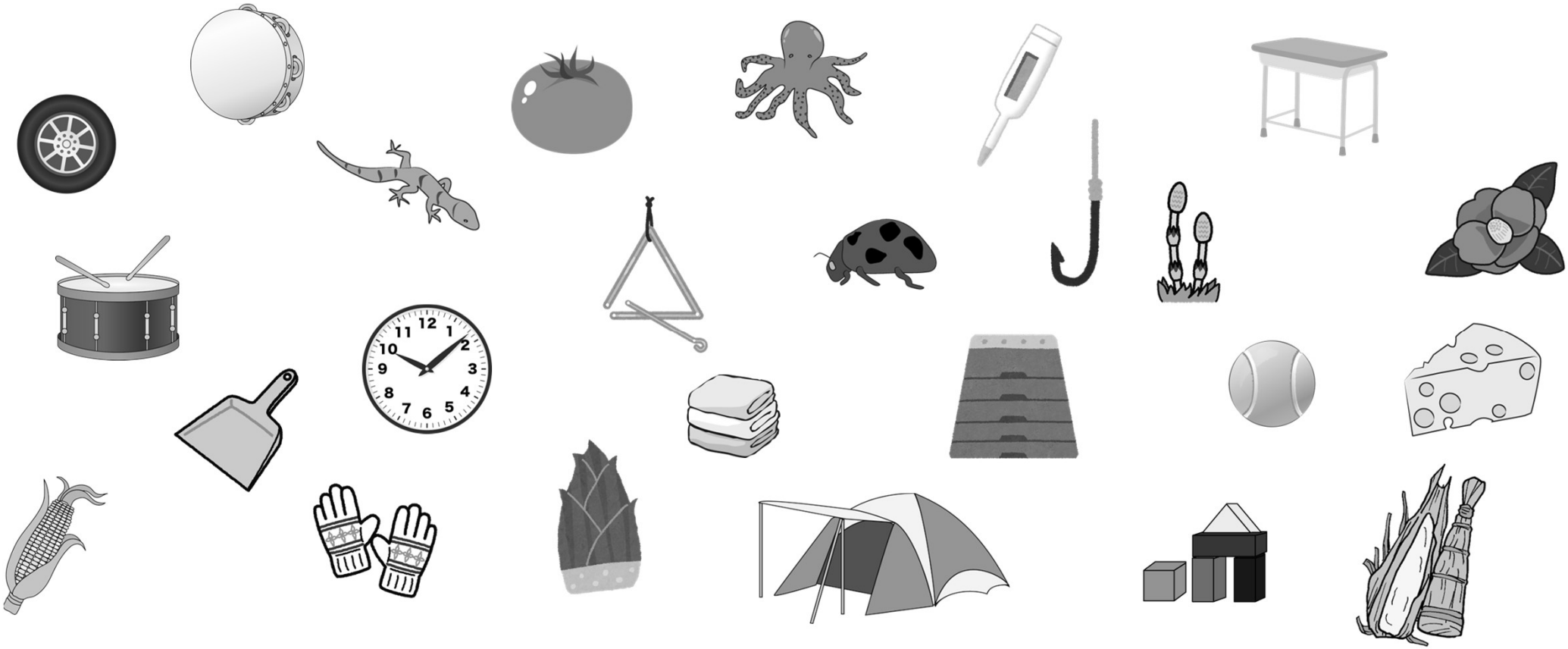

この中で、「た」の音で始まる物の数を数えて、その数だけ、卵のお部屋の中に丸を描きましょう。
この中で、「ち」の音で始まる物の数を数えて、その数だけ、千歳飴のお部屋の中に丸を描きましょう。
この中で、「と」の音で始まる物の数を数えて、その数だけ、虎のお部屋の中に丸を描きましょう。

©慶楓会 / 株式会社CH kids　本紙の複製、電子化、紙媒体や電子媒体への掲載、他者への譲渡、その他の頒布行為ならびに会員外の方の使用を固く禁じます。

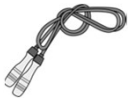

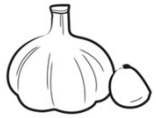

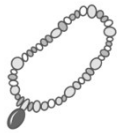

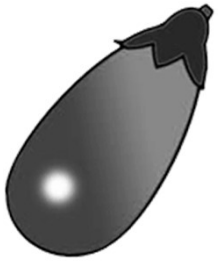

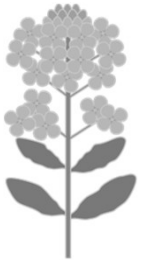

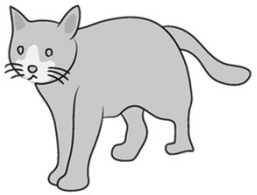

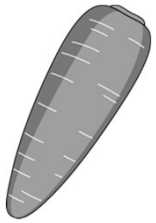

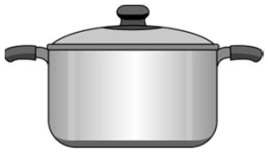

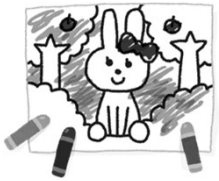

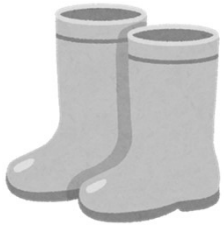

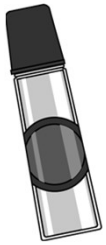

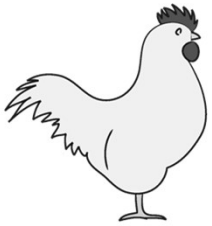

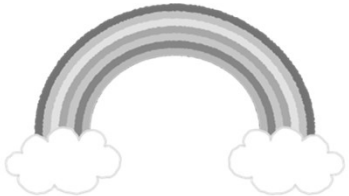

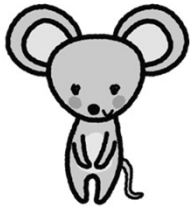

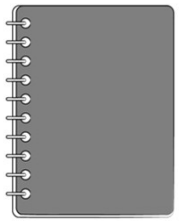

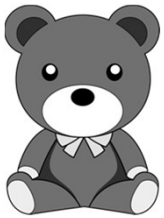

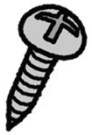

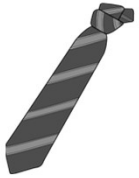

この中で、「な」の音で始まる物の数を数えて、その数だけ、縄跳びのお部屋の中に丸を描きましょう。
この中で、「に」の音で始まる物の数を数えて、その数だけ、にんにくのお部屋の中に丸を描きましょう。
この中で、「ね」の音で始まる物の数を数えて、その数だけ、ネックレスのお部屋の中に丸を描きましょう。

©慶楓会 / 株式会社CH kids　本紙の複製、電子化、紙媒体や電子媒体への掲載、他者への譲渡、その他の頒布行為ならびに会員外の方の使用を固く禁じます。

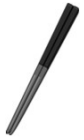

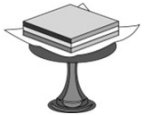

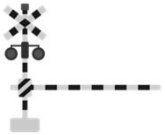

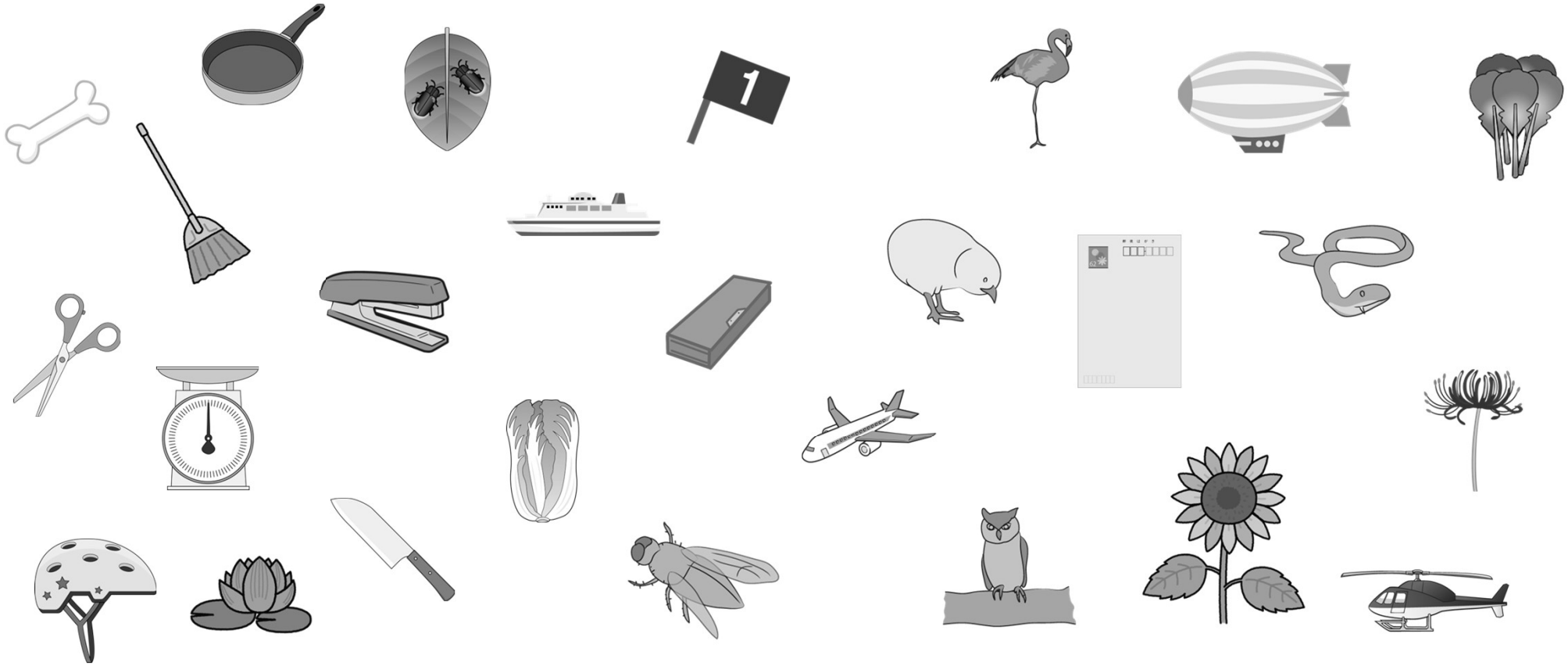

この中で、「は」の音で始まる物の数を数えて、その数だけ、箸のお部屋の中に丸を描きましょう。
この中で、「ひ」の音で始まる物の数を数えて、その数だけ、菱餅のお部屋の中に丸を描きましょう。
この中で、「ふ」の音で始まる物の数を数えて、その数だけ、踏切のお部屋の中に丸を描きましょう。

©慶楓会 / 株式会社CH kids　本紙の複製、電子化、紙媒体や電子媒体への掲載、他者への譲渡、その他の頒布行為ならびに会員外の方の使用を固く禁じます。

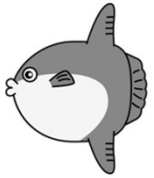

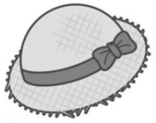

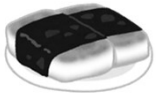

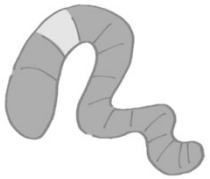

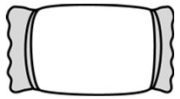

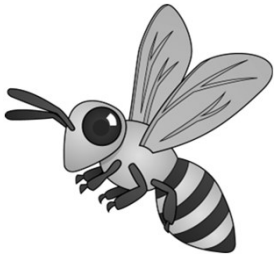

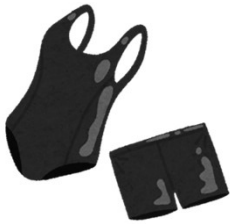

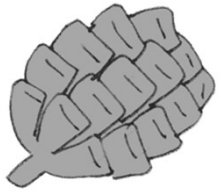

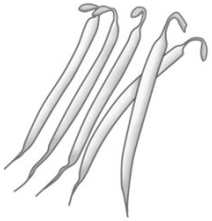

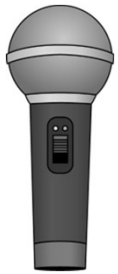

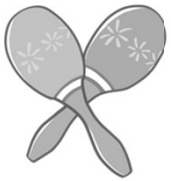

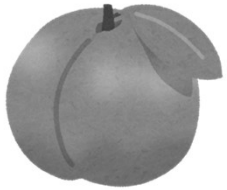

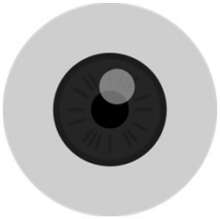

この中で、「ま」の音で始まる物の数を数えて、その数だけ、まんぼうのお部屋の中に丸を描きましょう。

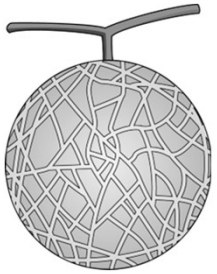

この中で、「む」の音で始まる物の数を数えて、その数だけ、麦わら帽子のお部屋の中に丸を描きましょう。

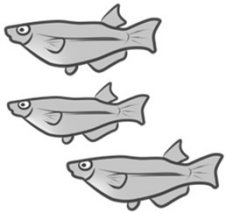

この中で、「も」の音で始まる物の数を数えて、その数だけ、餅のお部屋の中に丸を描きましょう。

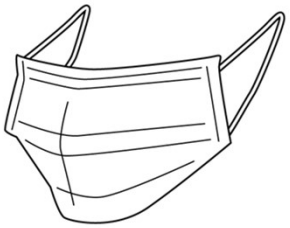

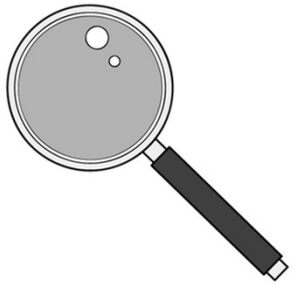

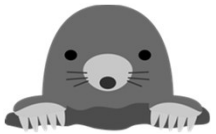

©慶楓会 / 株式会社CH kids　本紙の複製、電子化、紙媒体や電子媒体への掲載、他者への譲渡、その他の頒布行為ならびに会員外の方の使用を固く禁じます。

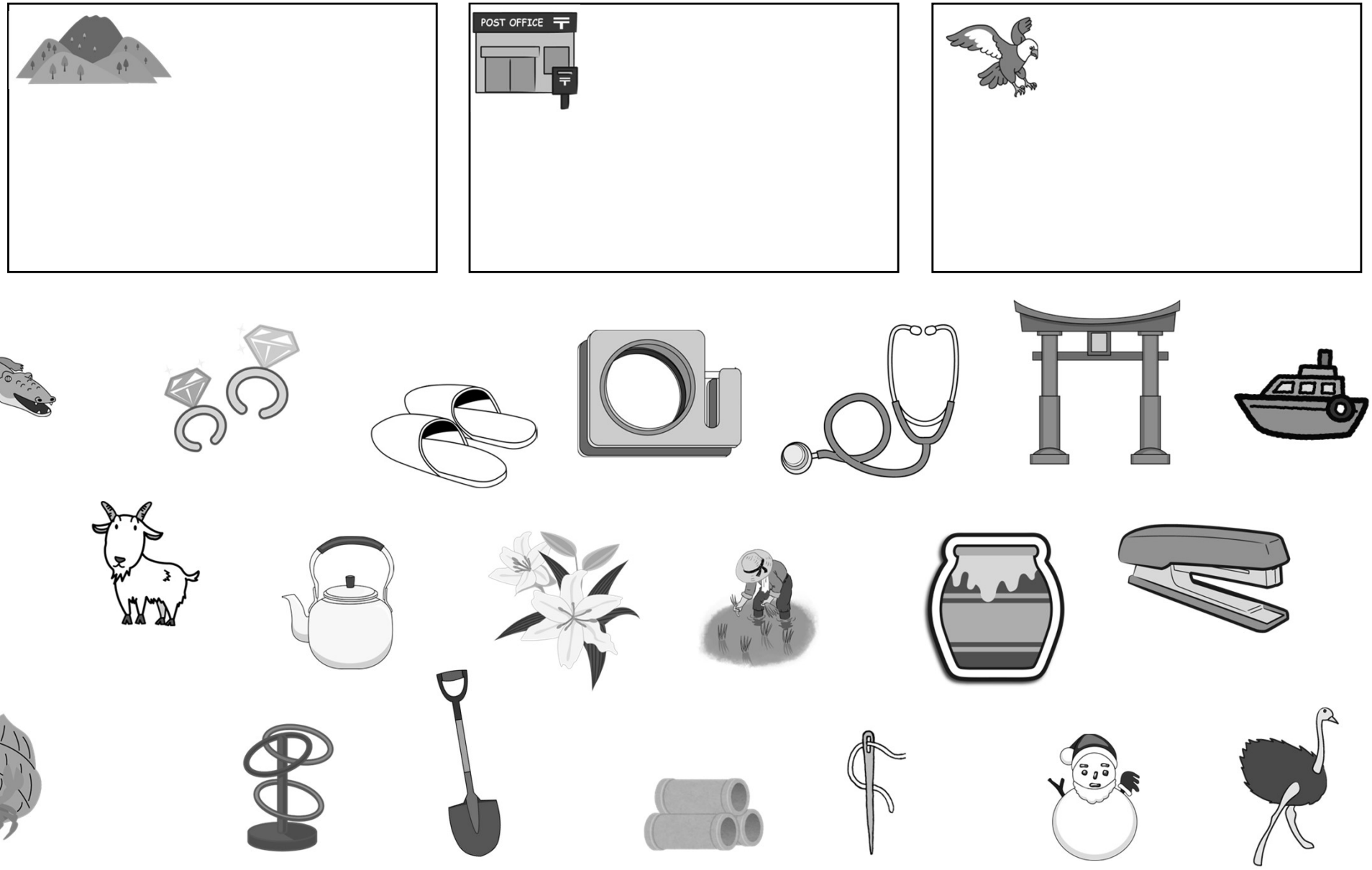

この中で、「や」の音で始まる物の数を数えて、その数だけ、山のお部屋の中に丸を描きましょう。
この中で、「ゆ」の音で始まる物の数を数えて、その数だけ、郵便局のお部屋の中に丸を描きましょう。
この中で、「わ」の音で始まる物の数を数えて、その数だけ、ワシのお部屋の中に丸を描きましょう。

©慶楓会 / 株式会社CH kids　本紙の複製、電子化、紙媒体や電子媒体への掲載、他者への譲渡、その他の頒布行為ならびに会員外の方の使用を固く禁じます。

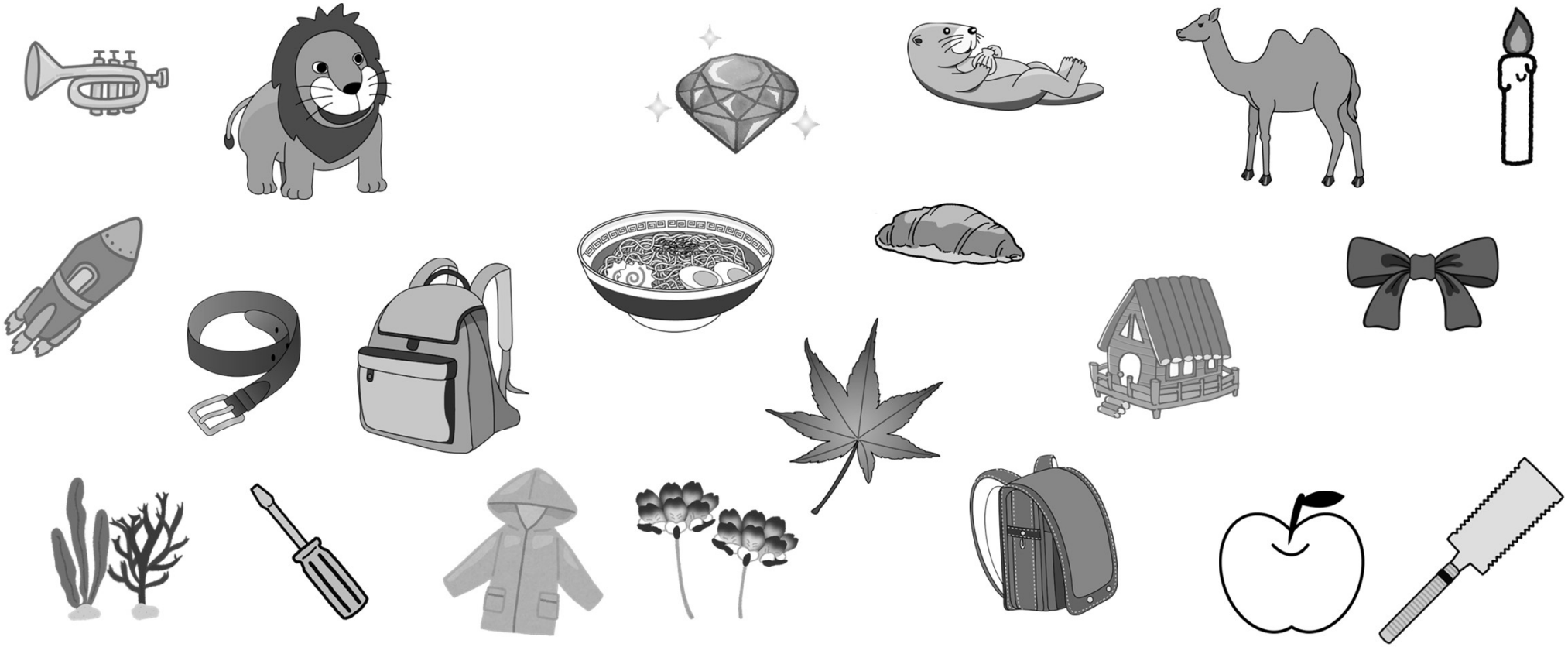

この中で、「ら」の音で始まる物の数を数えて、その数だけ、ラジオのお部屋の中に丸を描きましょう。
この中で、「り」の音で始まる物の数を数えて、その数だけ、リスのお部屋の中に丸を描きましょう。
この中で、「れ」の音で始まる物の数を数えて、その数だけ、蓮根のお部屋の中に丸を描きましょう。

©慶楓会 / 株式会社CH kids　本紙の複製、電子化、紙媒体や電子媒体への掲載、他者への譲渡、その他の頒布行為ならびに会員外の方の使用を固く禁じます。

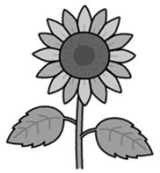

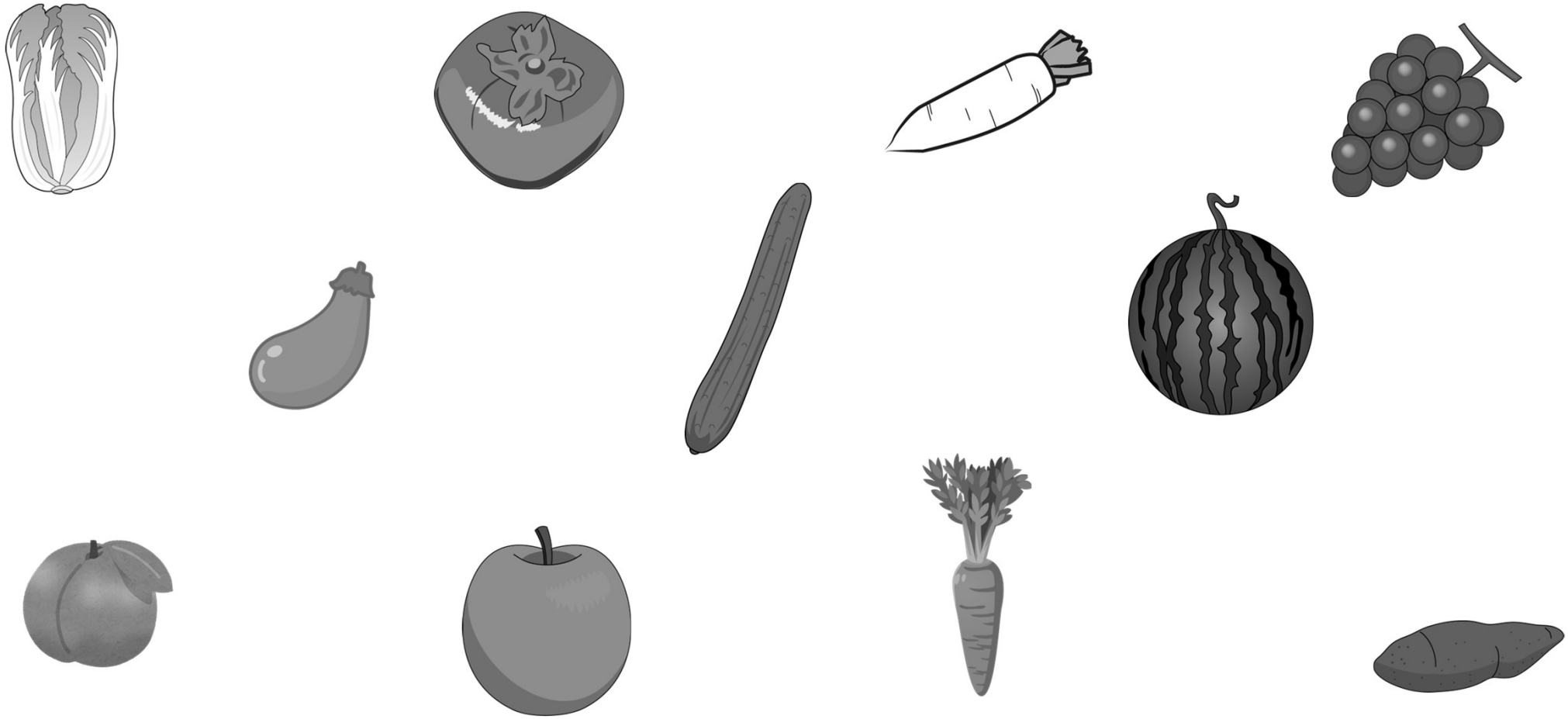

この中で、夏の野菜や果物の数を数えて、その数だけひまわりのお部屋の中に丸を描きましょう。

©慶楓会 / 株式会社CH kids　本紙の複製、電子化、紙媒体や電子媒体への掲載、他者への譲渡、その他の頒布行為ならびに会員外の方の使用を固く禁じます。

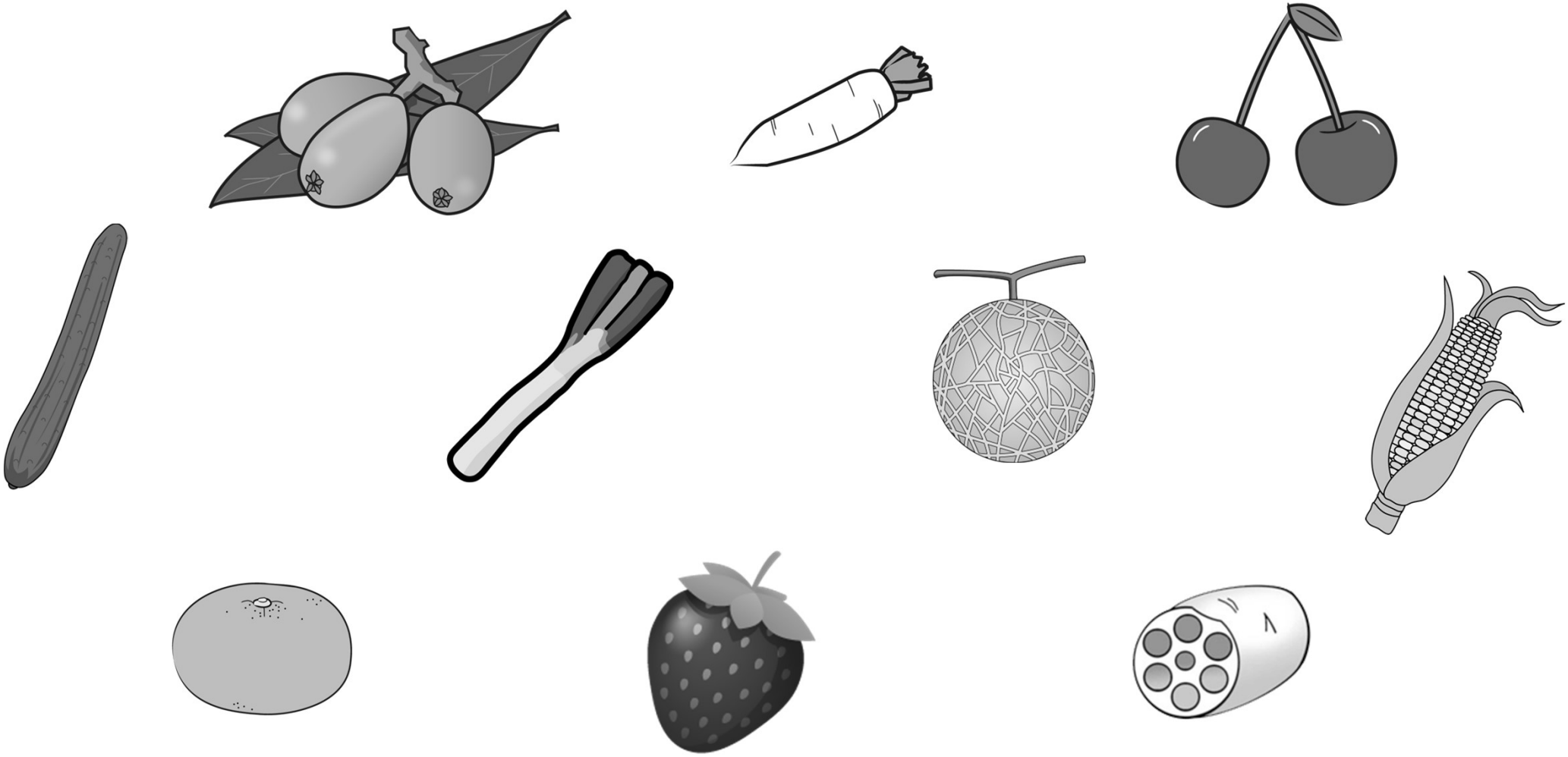

この中で、冬の野菜や果物の数を数えて、その数だけポインセチアのお部屋の中に丸を描きましょう。

©慶楓会 / 株式会社CH kids　本紙の複製、電子化、紙媒体や電子媒体への掲載、他者への譲渡、その他の頒布行為ならびに会員外の方の使用を固く禁じます。

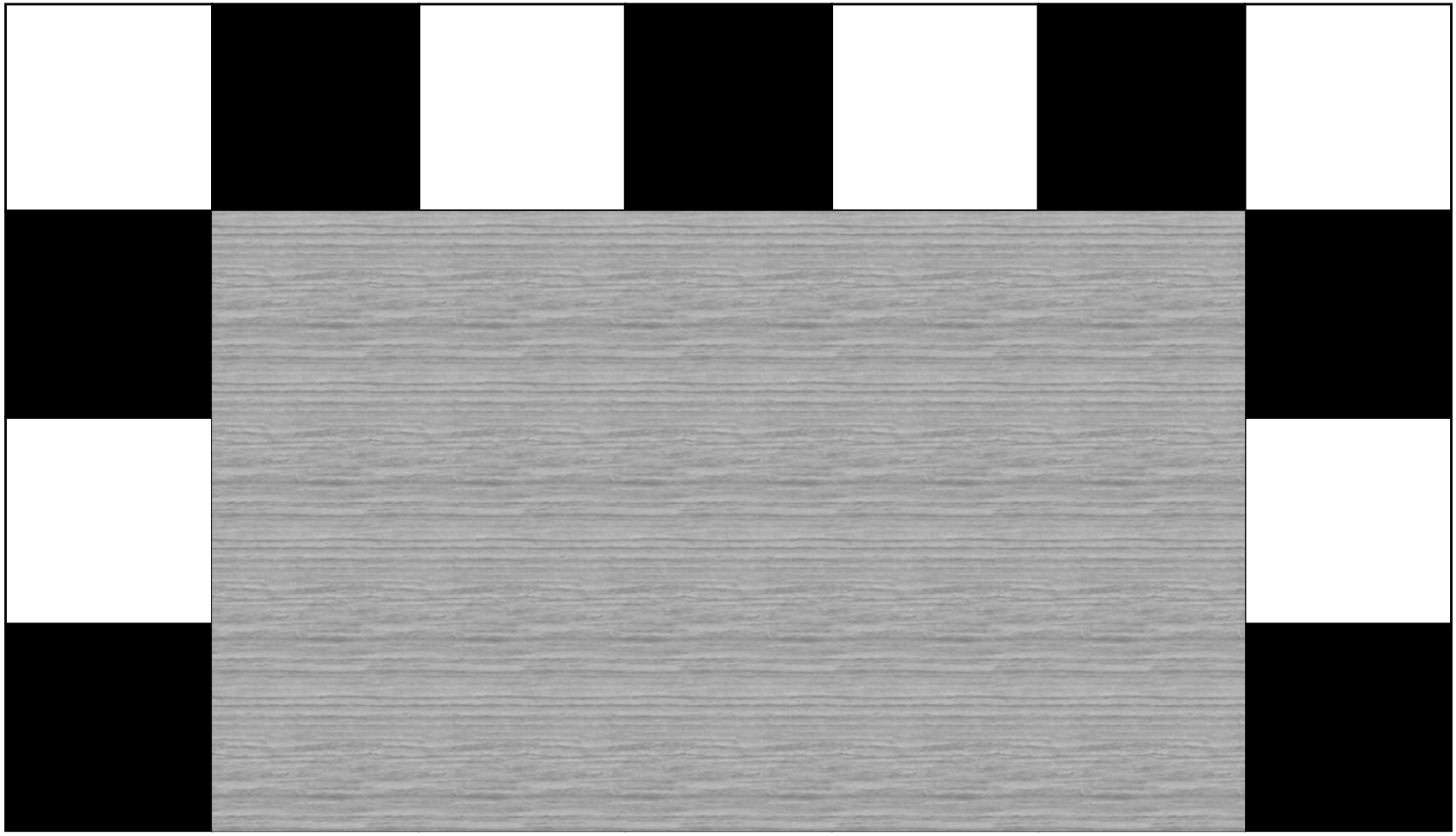

板が置いてあって見えないところにも、見えているところと同じように、黒と白の四角が互い違いに並んでいます。板の下にある黒と白の四角は、それぞれいくつずつでしょうか。その数だけ、黒の四角のお部屋には丸を、白の四角のお部屋には三角を描きましょう。

©慶楓会 / 株式会社CH kids　本紙の複製、電子化、紙媒体や電子媒体への掲載、他者への譲渡、その他の頒布行為ならびに会員外の方の使用を固く禁じます。

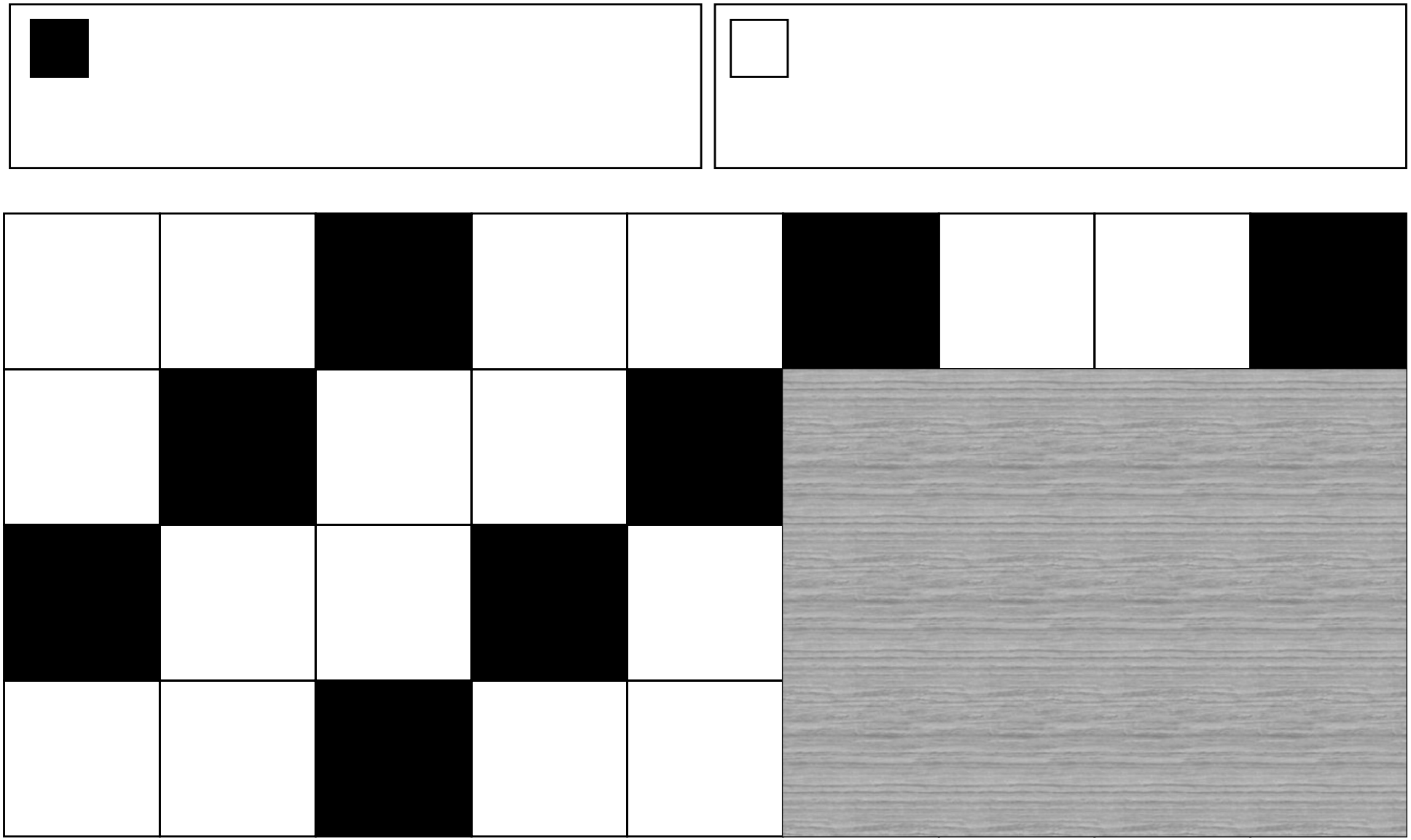

板が置いてあって見えないところにも、見えているところと同じような並び方で、黒と白の四角が並んでいます。板の下にある黒と白の四角は、それぞれいくつずつでしょうか。その数だけ、黒の四角のお部屋には丸を、白の四角のお部屋には三角を描きましょう。

©慶楓会 / 株式会社CH kids　本紙の複製、電子化、紙媒体や電子媒体への掲載、他者への譲渡、その他の頒布行為ならびに会員外の方の使用を固く禁じます。

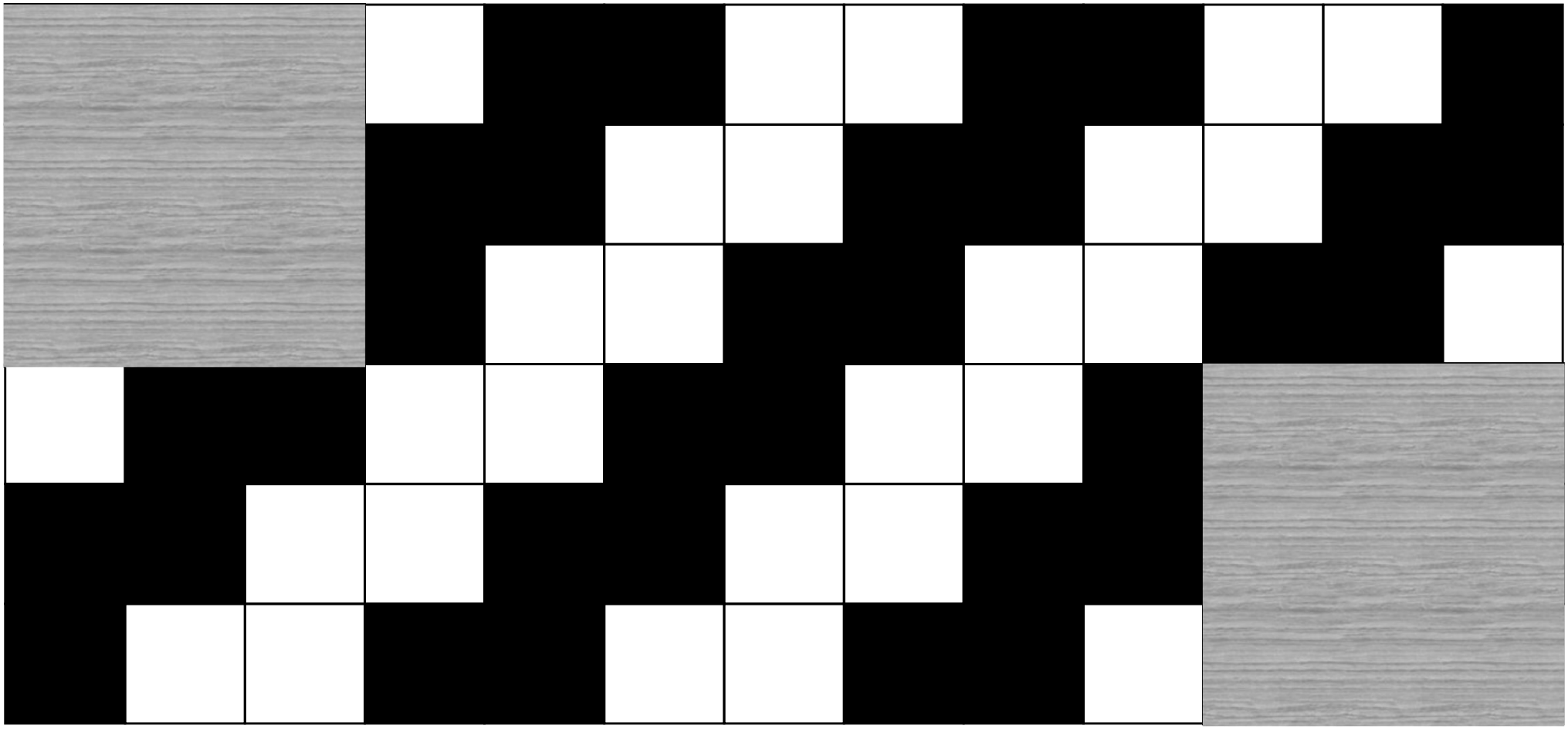

板が置いてあって見えないところにも、見えているところと同じような並び方で、黒と白の四角が並んでいます。板の下にある黒と白の四角は、それぞれいくつずつでしょうか。二箇所ある板の、下の四角の数を合わせた数だけ、黒の四角のお部屋には丸を、白の四角のお部屋には三角を描きましょう。

©慶楓会 / 株式会社CH kids　本紙の複製、電子化、紙媒体や電子媒体への掲載、他者への譲渡、その他の頒布行為ならびに会員外の方の使用を固く禁じます。

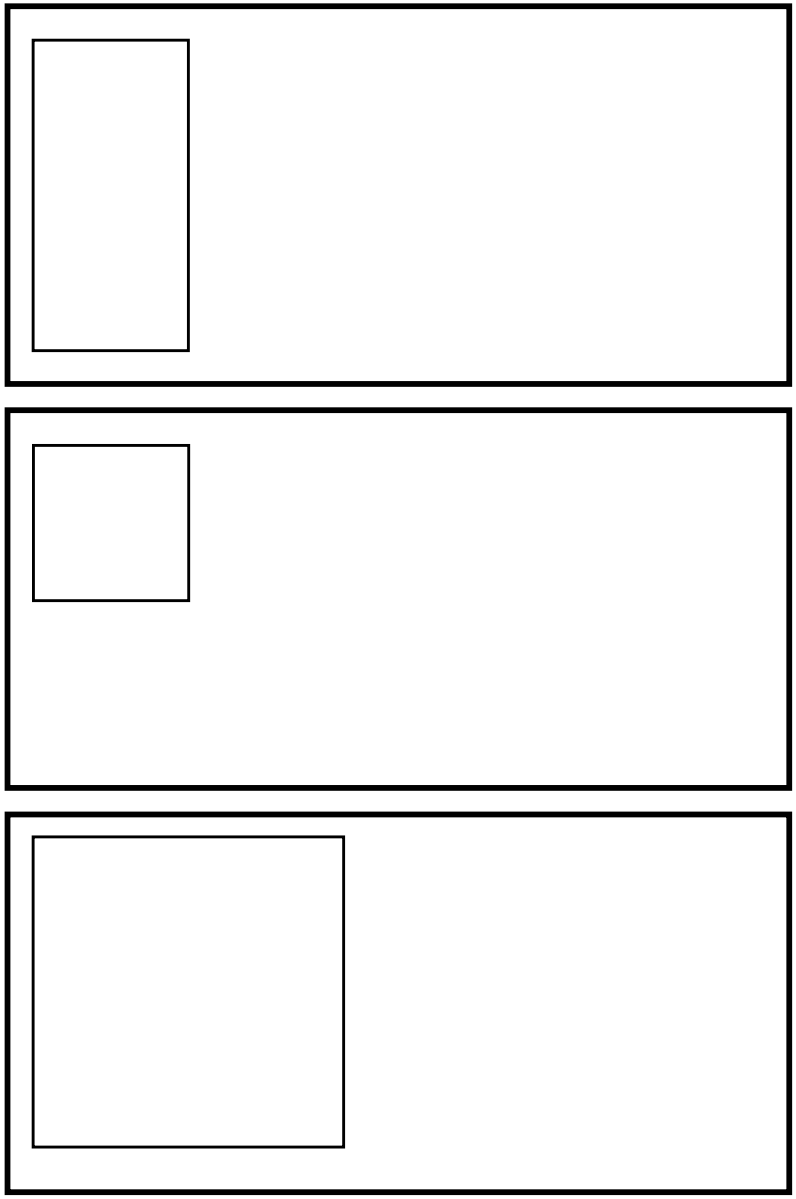

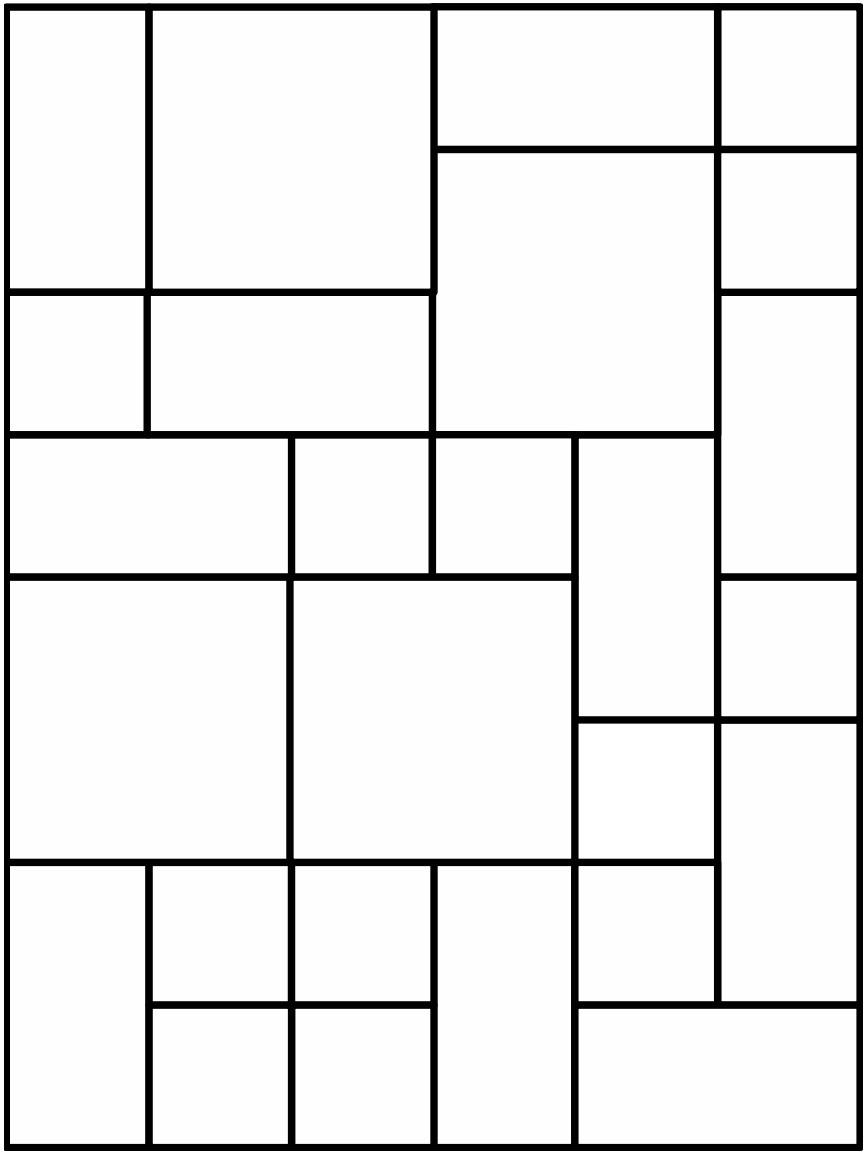

右側の形の中に、左のそれぞれのお部屋の中にある形は、それぞれいくつあるでしょうか。その数だけ、左のお部屋に丸を描きましょう。

©慶楓会 / 株式会社CH kids　本紙の複製、電子化、紙媒体や電子媒体への掲載、他者への譲渡、その他の頒布行為ならびに会員外の方の使用を固く禁じます。

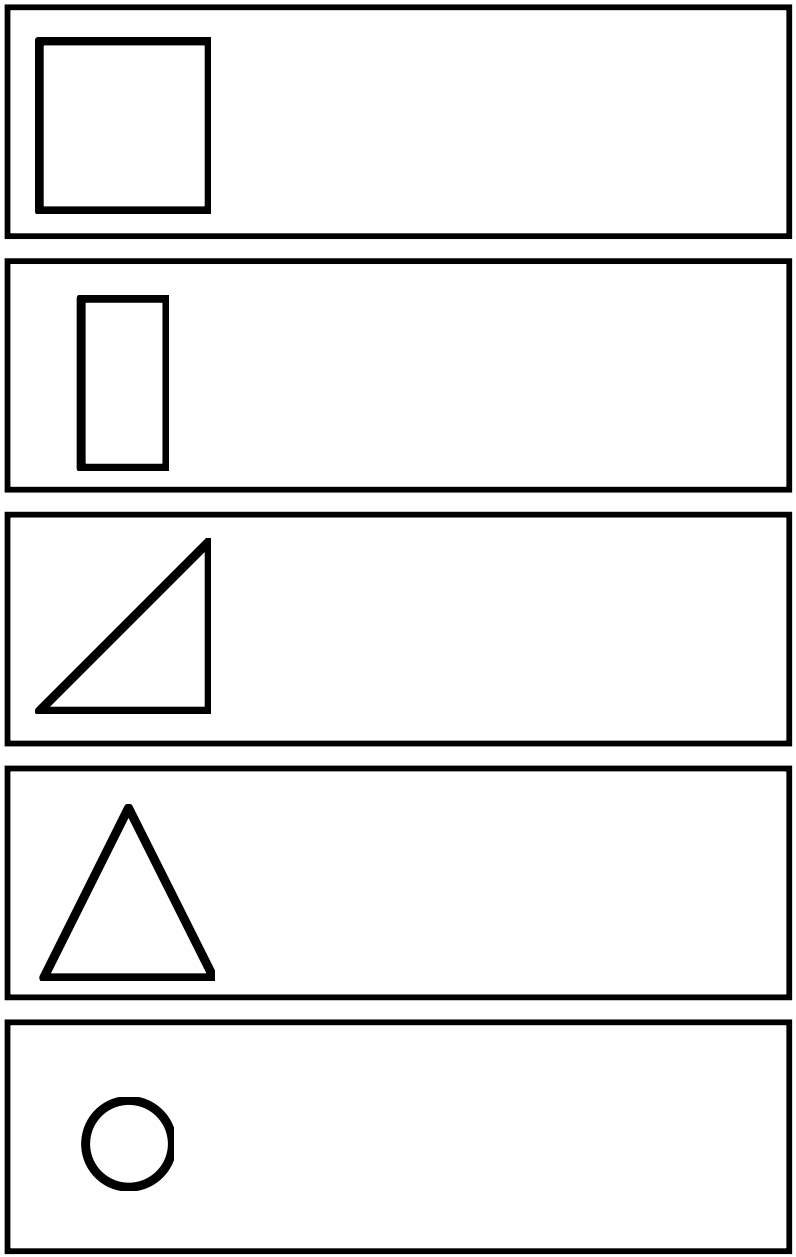

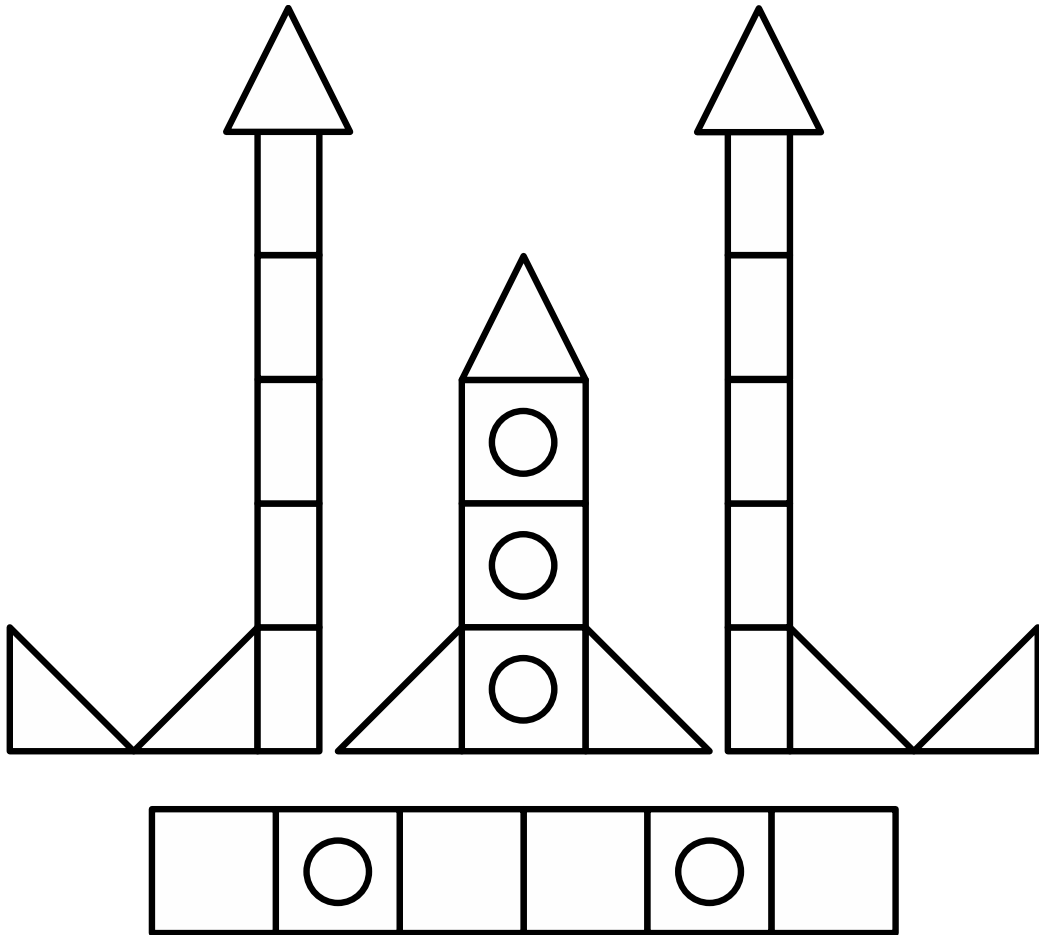

右側の形の中に、左のそれぞれのお部屋の中にある形は、それぞれいくつあるでしょうか。その数だけ、左のお部屋に丸を描きましょう。

©慶楓会 / 株式会社CH kids　本紙の複製、電子化、紙媒体や電子媒体への掲載、他者への譲渡、その他の頒布行為ならびに会員外の方の使用を固く禁じます。

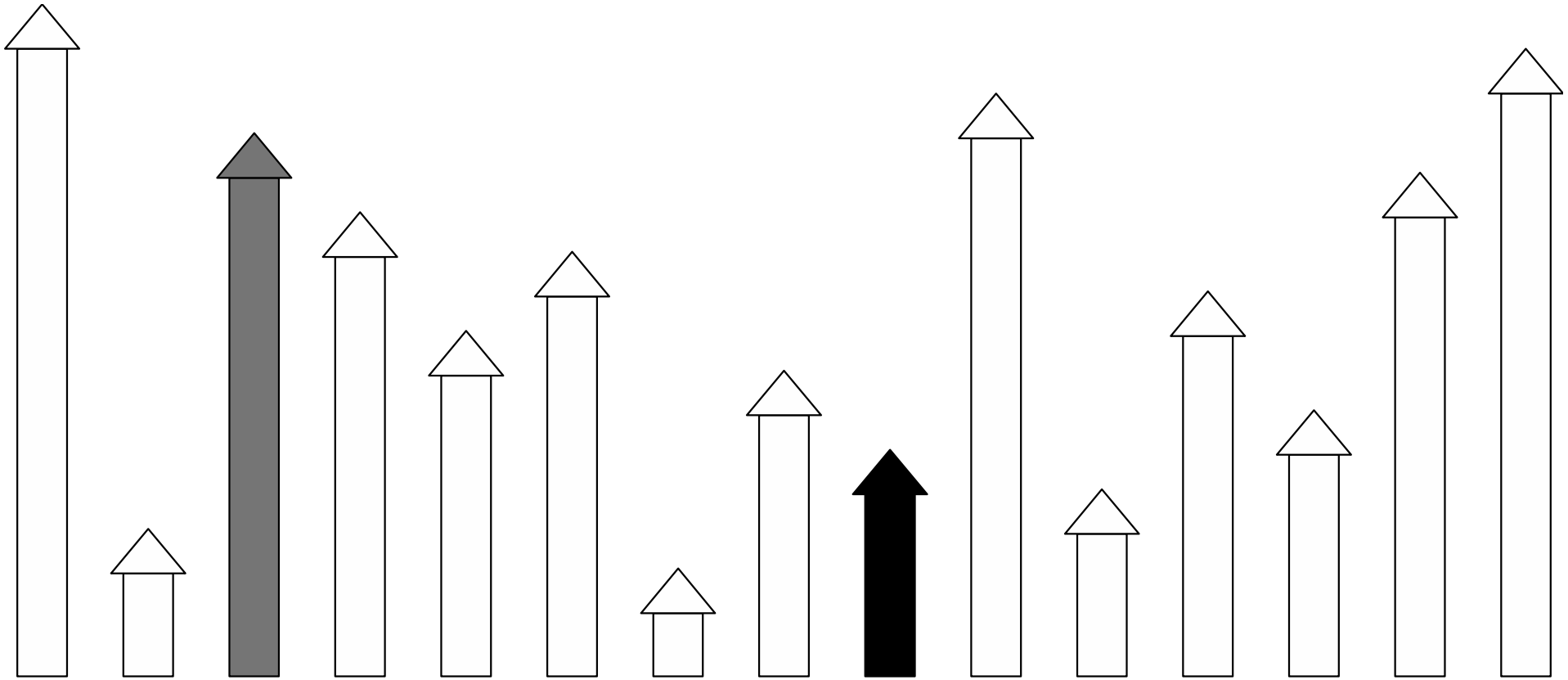

黒い柱よりも高くて、灰色の柱よりも低い柱は、何本あるでしょうか。その数だけ、上のお部屋に丸を描きましょう。

©慶楓会 / 株式会社CH kids　本紙の複製、電子化、紙媒体や電子媒体への掲載、他者への譲渡、その他の頒布行為ならびに会員外の方の使用を固く禁じます。

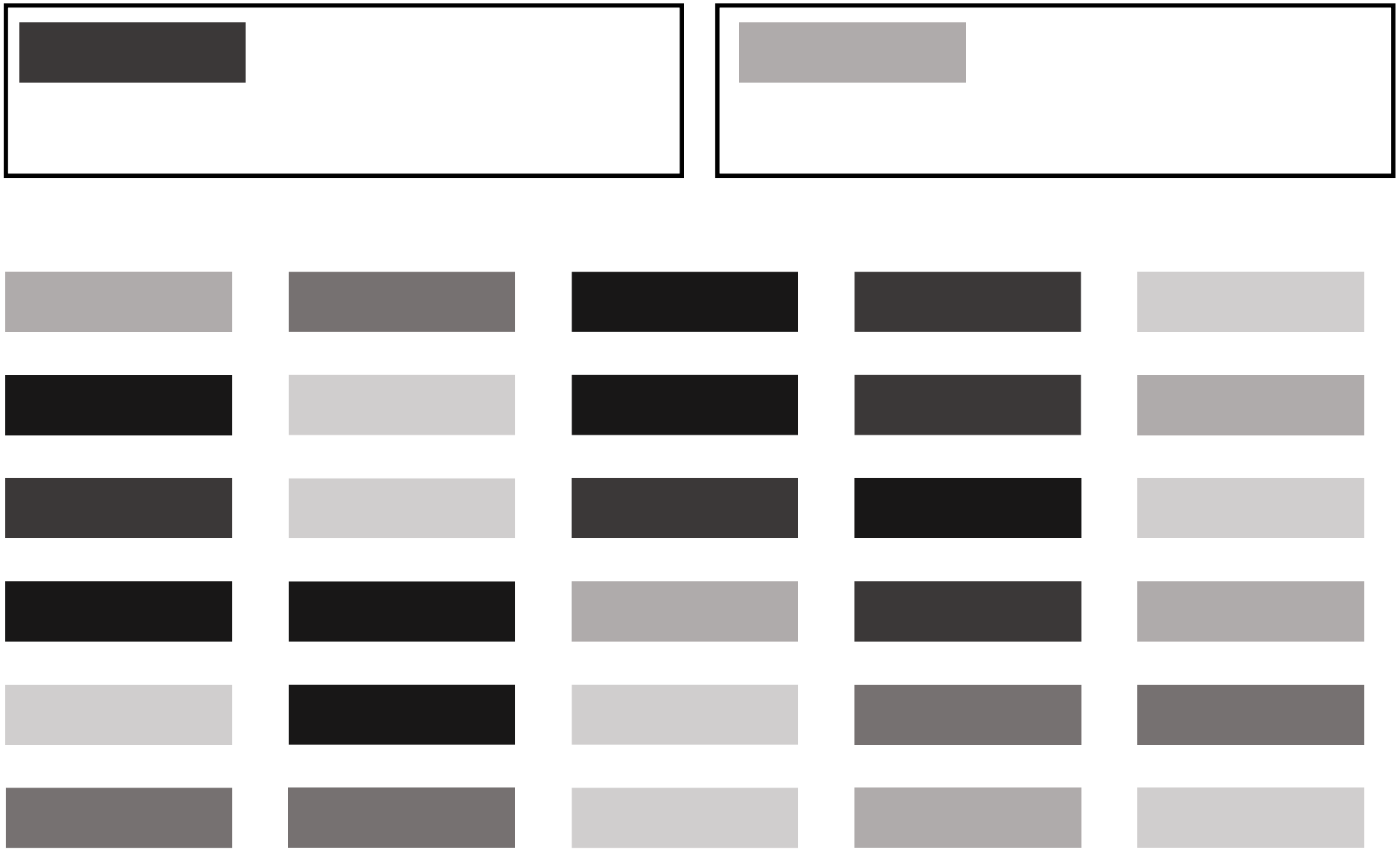

上のそれぞれのお部屋にある色の濃さの四角は、下にはいくつずつありますか。その数だけ、それぞれのお部屋に丸を描きましょう。

©慶楓会 / 株式会社CH kids　本紙の複製、電子化、紙媒体や電子媒体への掲載、他者への譲渡、その他の頒布行為ならびに会員外の方の使用を固く禁じます。

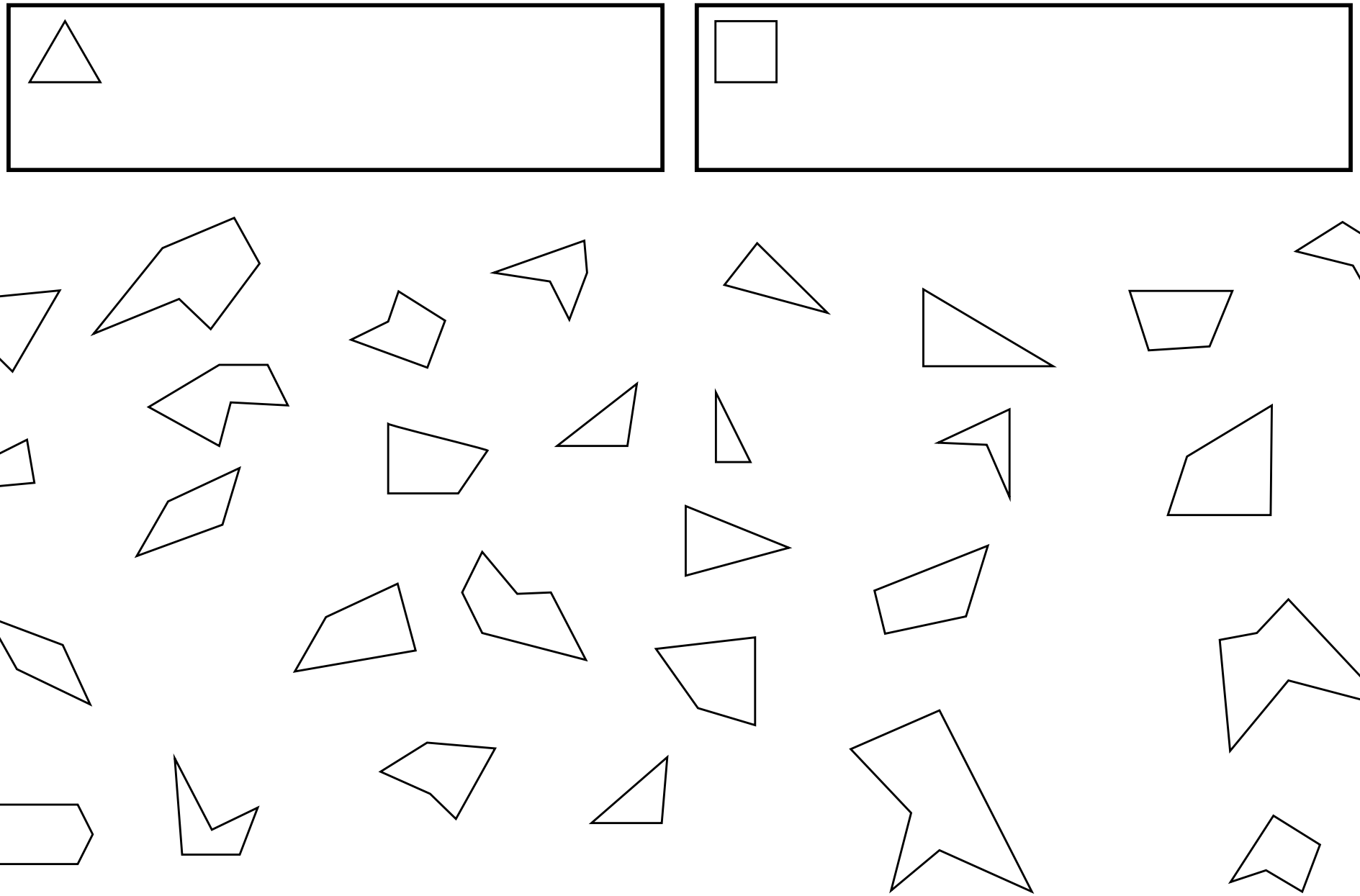

上のそれぞれのお部屋にある形と、同じ数だけ角がある形は、下にはいくつずつありますか。その数だけ、それぞれのお部屋に丸を描きましょう。

©慶楓会 / 株式会社CH kids　本紙の複製、電子化、紙媒体や電子媒体への掲載、他者への譲渡、その他の頒布行為ならびに会員外の方の使用を固く禁じます。

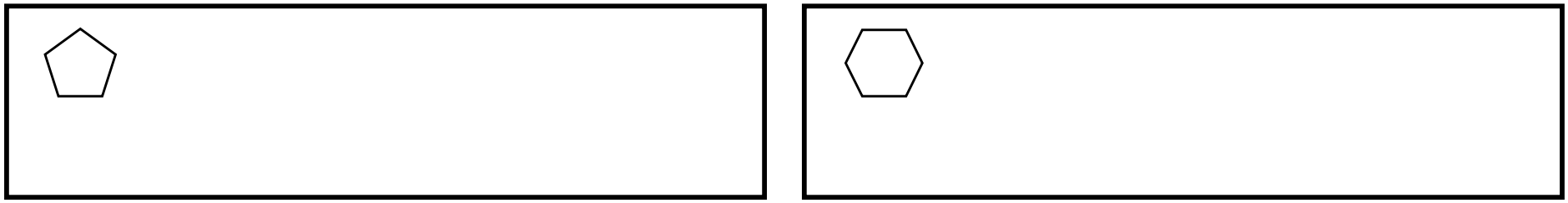

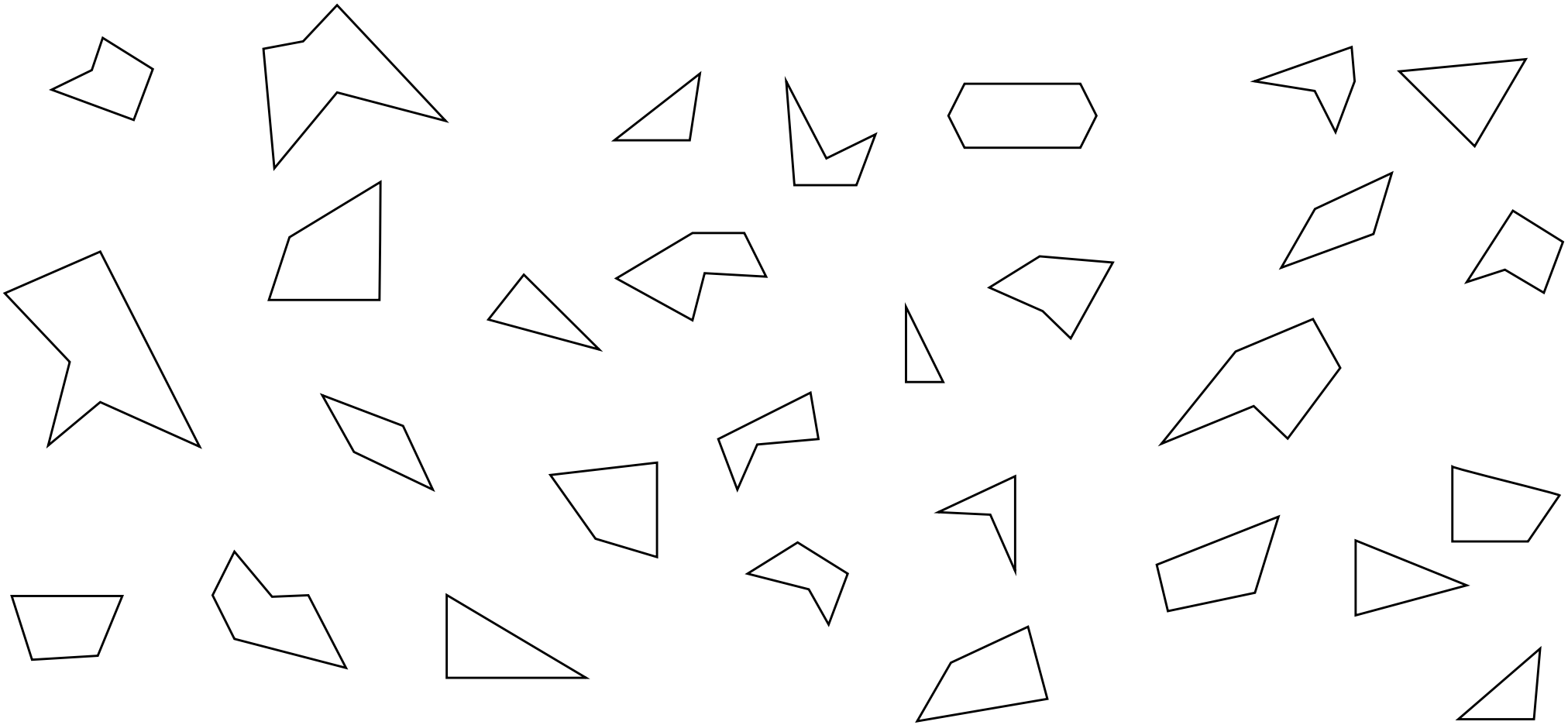

上のそれぞれのお部屋にある形と、同じ数だけ角がある形は、下にはいくつずつありますか。その数だけ、それぞれのお部屋に丸を描きましょう。

©慶楓会 / 株式会社CH kids　本紙の複製、電子化、紙媒体や電子媒体への掲載、他者への譲渡、その他の頒布行為ならびに会員外の方の使用を固く禁じます。

解答

１７　分類係数２

小受A-8　分類計数２　©慶楓会 / 株式会社CH kids　本紙の複製、電子化、紙媒体や電子媒体への掲載、他者への譲渡、その他の頒布行為ならびに会員外の方の使用を固く禁じます。

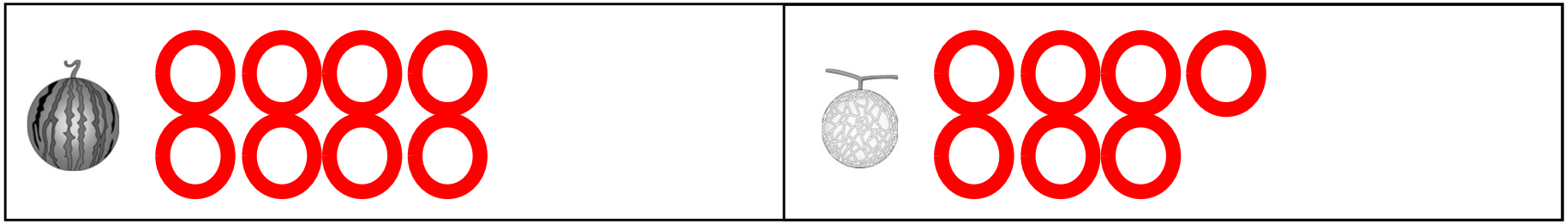

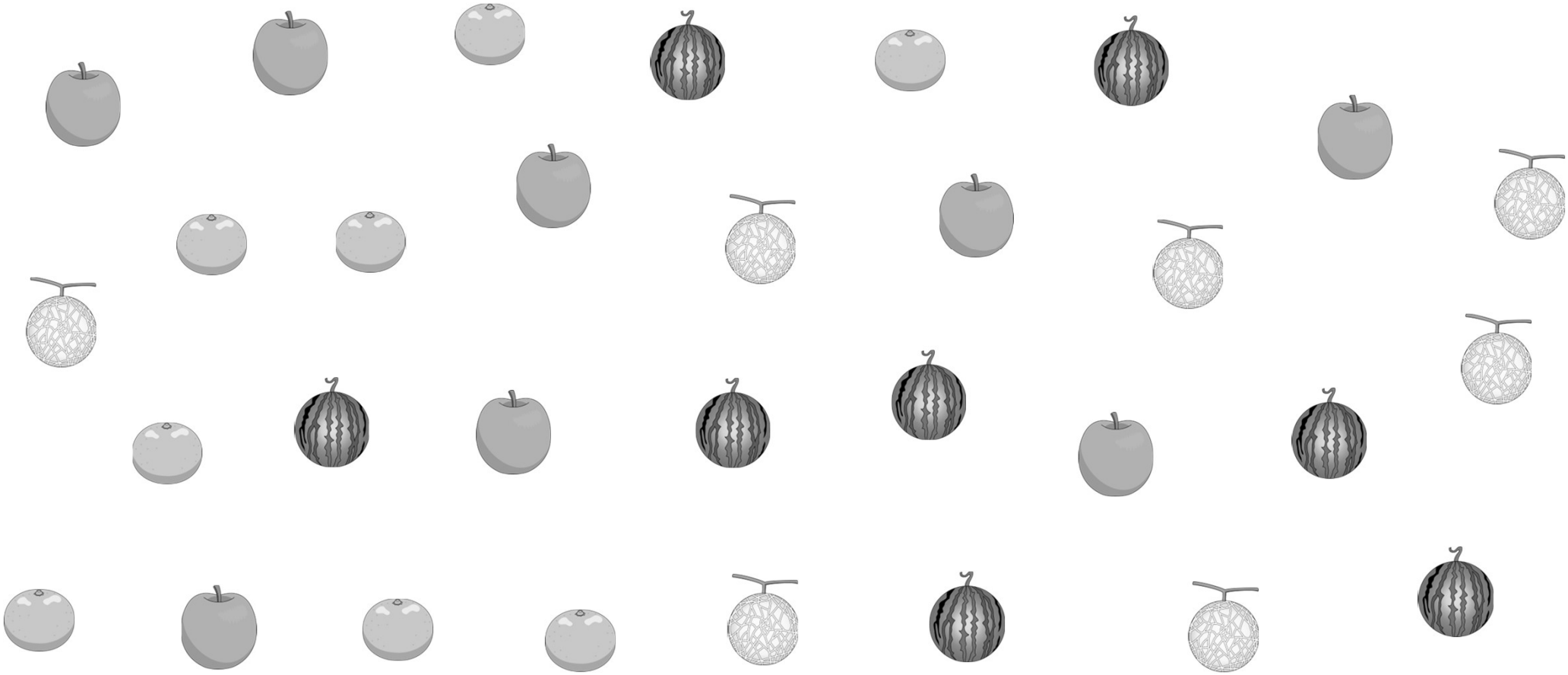

ここにある果物の中で、スイカの数とメロンの数を数えて、それぞれ上のお部屋の中に、その数だけ丸を描きましょう。

©慶楓会 / 株式会社CH kids　本紙の複製、電子化、紙媒体や電子媒体への掲載、他者への譲渡、その他の頒布行為ならびに会員外の方の使用を固く禁じます。

ここにあるものの数を数えて、上のお部屋の中に、それぞれその数だけ丸を描きましょう。

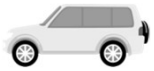	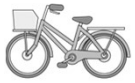	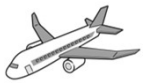

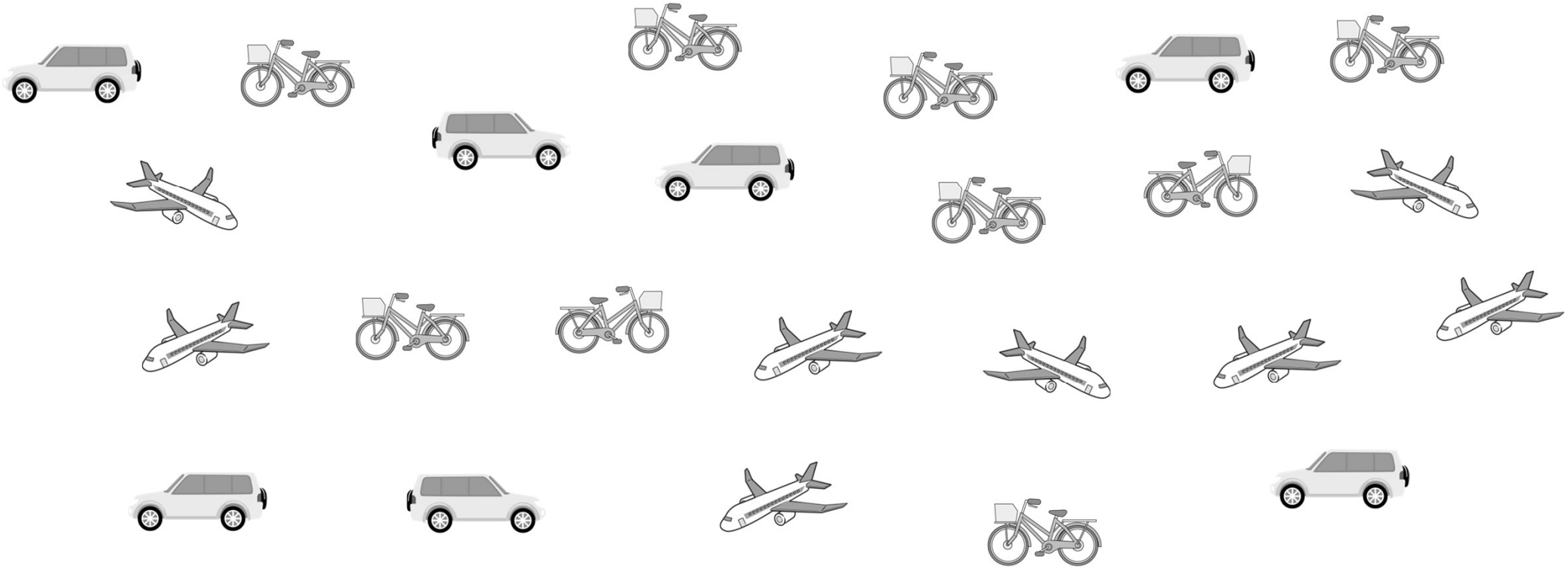

©慶楓会 / 株式会社CH kids　本紙の複製、電子化、紙媒体や電子媒体への掲載、他者への譲渡、その他の頒布行為ならびに会員外の方の使用を固く禁じます。

ここにあるものの数を数えて、上のお部屋の中に、それぞれその数だけ丸を描きましょう。

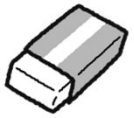	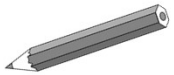	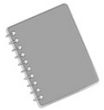

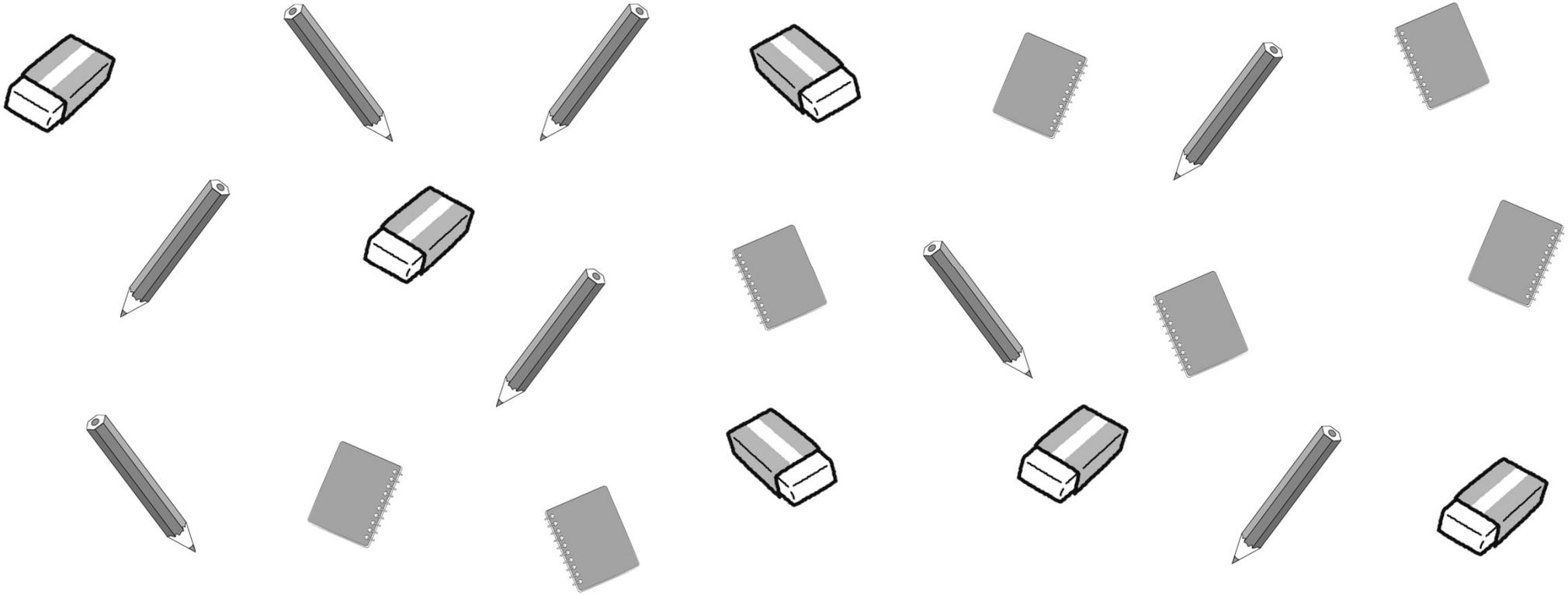

©慶楓会 / 株式会社CH kids　本紙の複製、電子化、紙媒体や電子媒体への掲載、他者への譲渡、その他の頒布行為ならびに会員外の方の使用を固く禁じます。

ここにあるものの数を数えて、上のお部屋の中に、それぞれその数だけ丸を描きましょう。

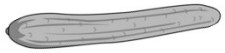	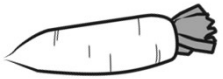	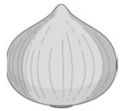

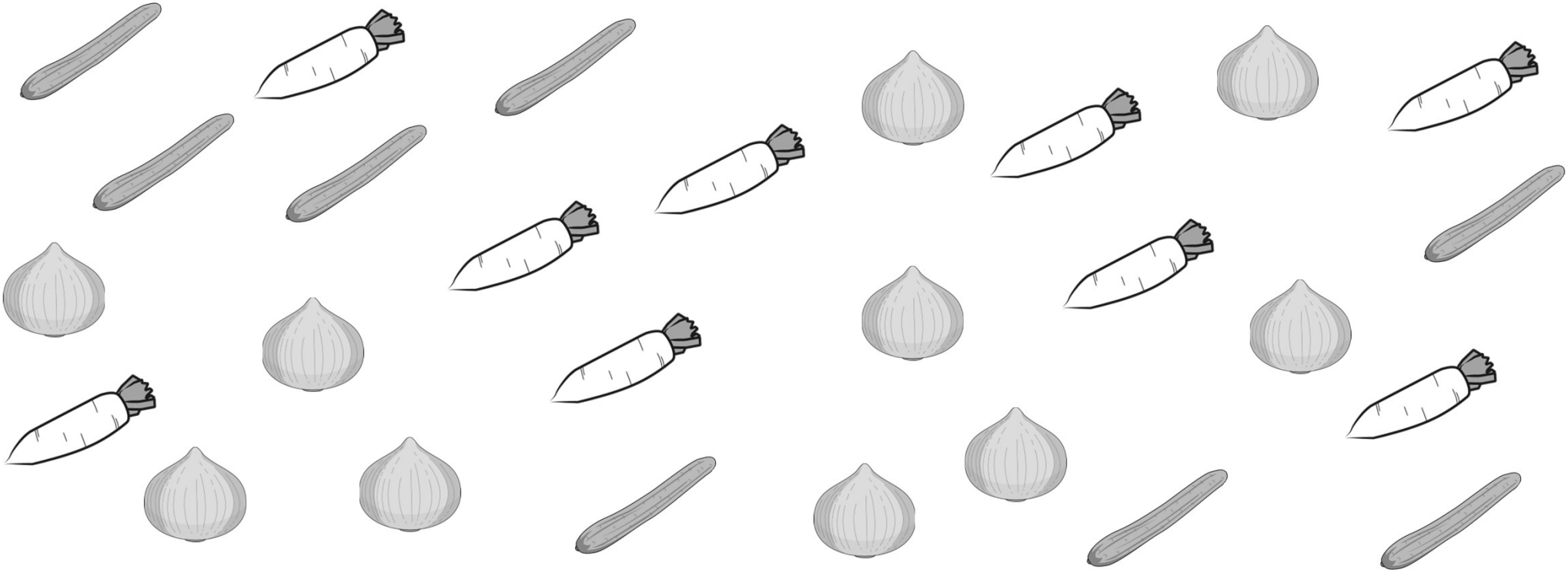

©慶楓会 / 株式会社CH kids　本紙の複製、電子化、紙媒体や電子媒体への掲載、他者への譲渡、その他の頒布行為ならびに会員外の方の使用を固く禁じます。

下にあるお菓子の中から、上のお部屋の中にあるものの数を数えて、それぞれその数だけ丸を描きましょう。

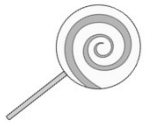	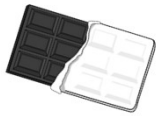	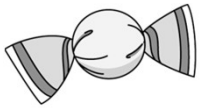
○○○○○○	○○○○○	○○○○○○○

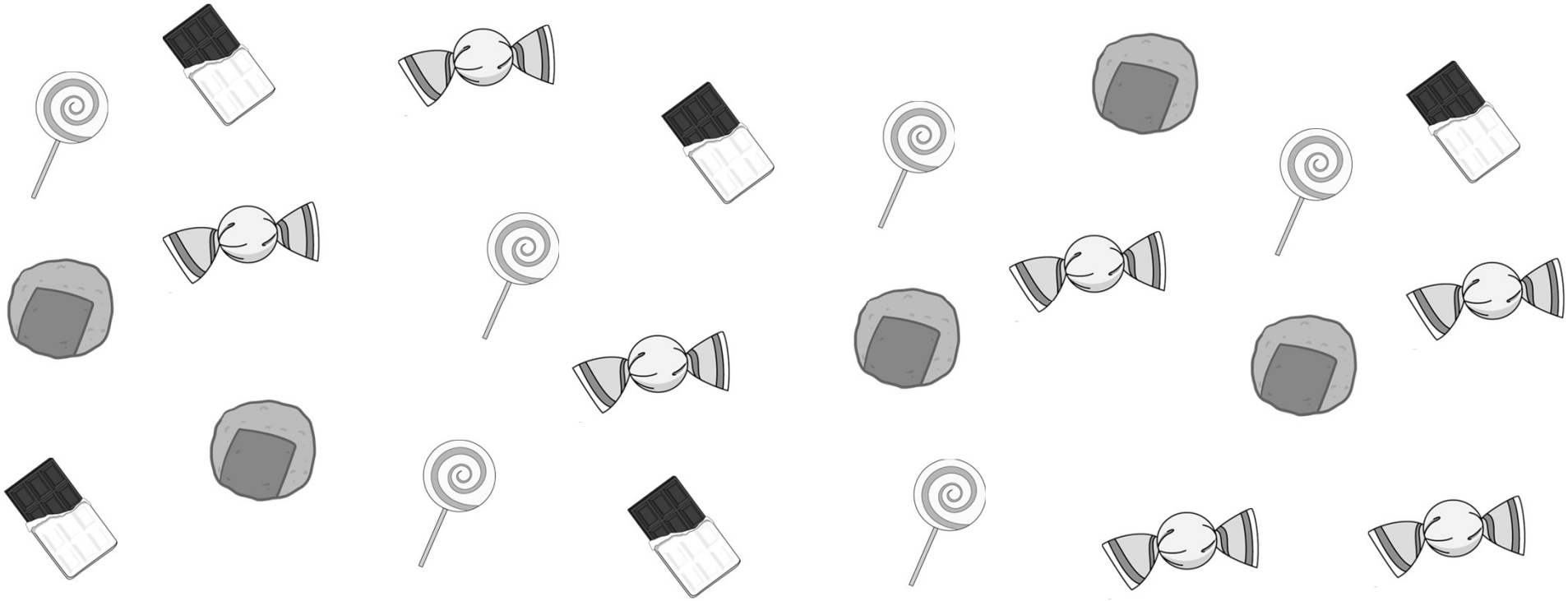

©慶楓会 / 株式会社CH kids　本紙の複製、電子化、紙媒体や電子媒体への掲載、他者への譲渡、その他の頒布行為ならびに会員外の方の使用を固く禁じます。

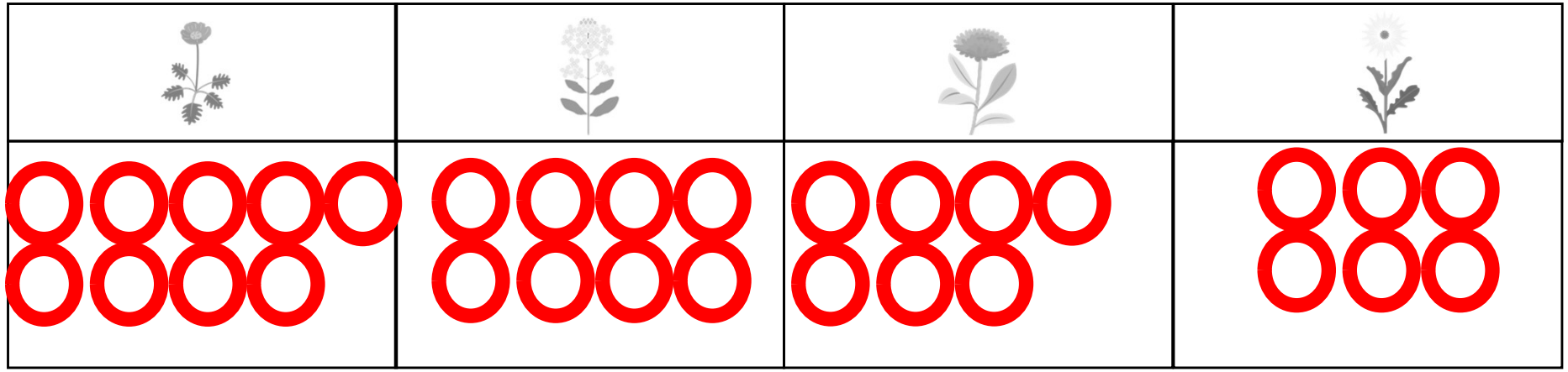

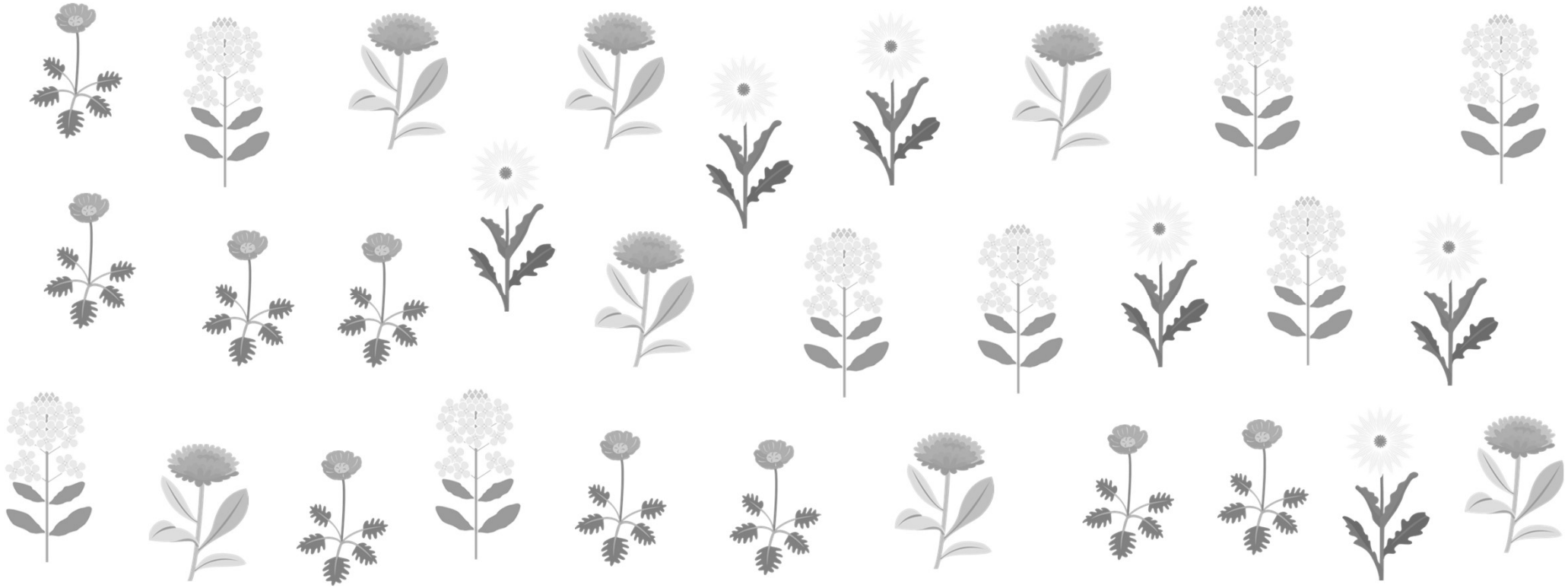

ここにあるお花の数を数えて、上のお部屋の中に、それぞれその数だけ丸を描きましょう。

©慶楓会 / 株式会社CH kids　本紙の複製、電子化、紙媒体や電子媒体への掲載、他者への譲渡、その他の頒布行為ならびに会員外の方の使用を固く禁じます。

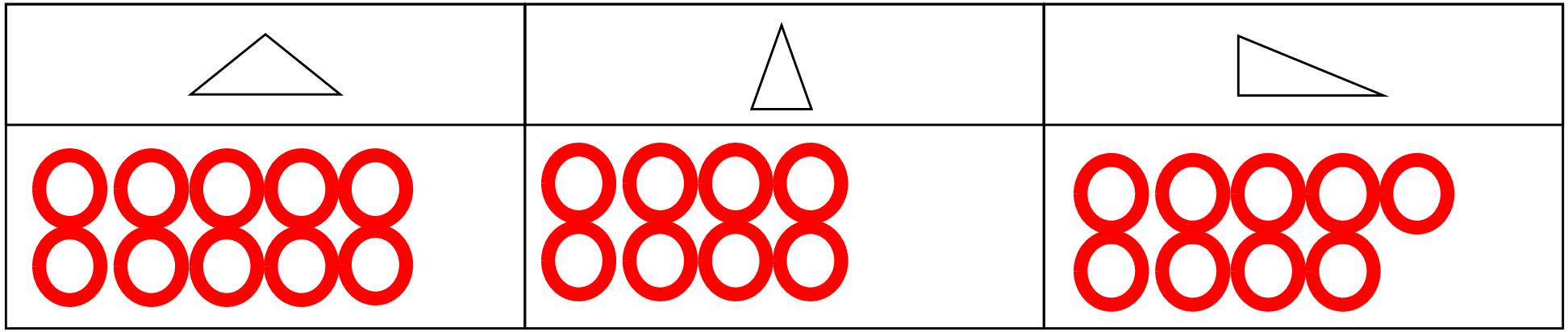

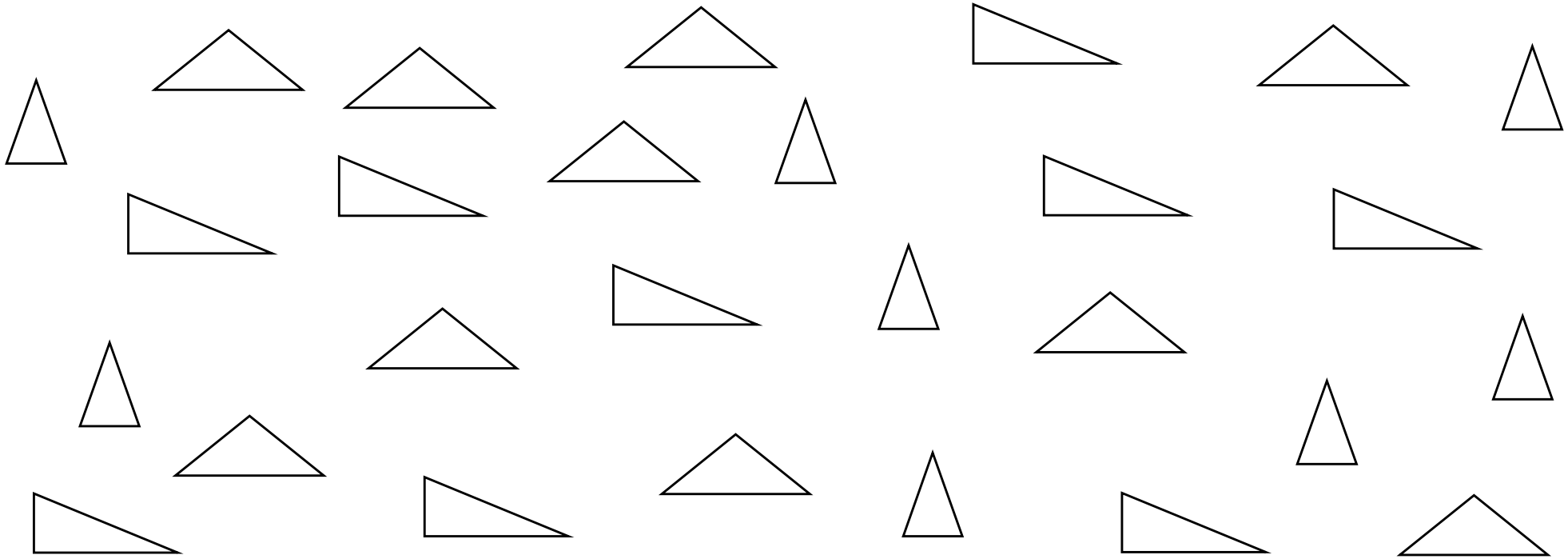

ここにある形の違う三角の数を数えて、上のお部屋の中に、それぞれその数だけ丸を描きましょう。

©慶楓会 / 株式会社CH kids　本紙の複製、電子化、紙媒体や電子媒体への掲載、他者への譲渡、その他の頒布行為ならびに会員外の方の使用を固く禁じます。

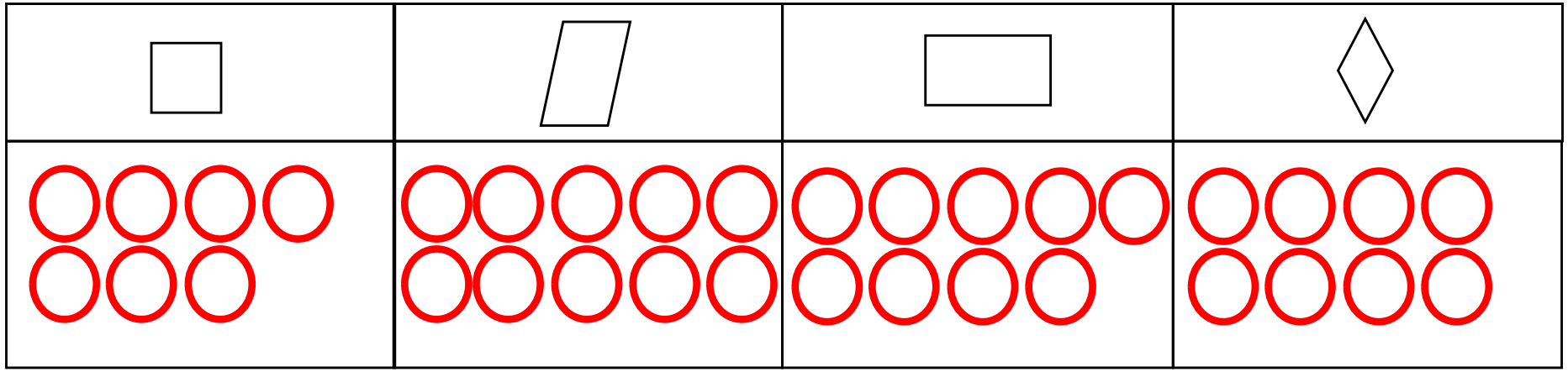

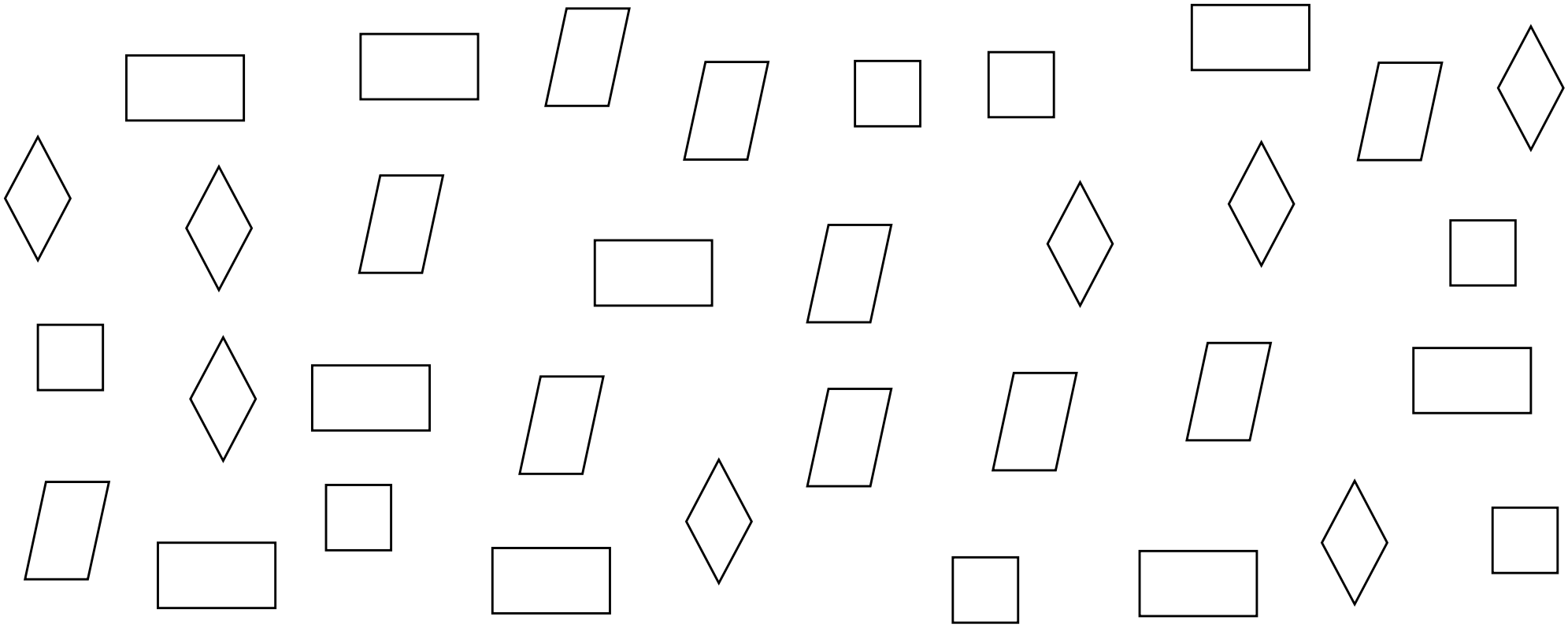

ここにある形の違う四角の数を数えて、上のお部屋の中に、それぞれその数だけ丸を描きましょう。

©慶楓会 / 株式会社CH kids　本紙の複製、電子化、紙媒体や電子媒体への掲載、他者への譲渡、その他の頒布行為ならびに会員外の方の使用を固く禁じます。

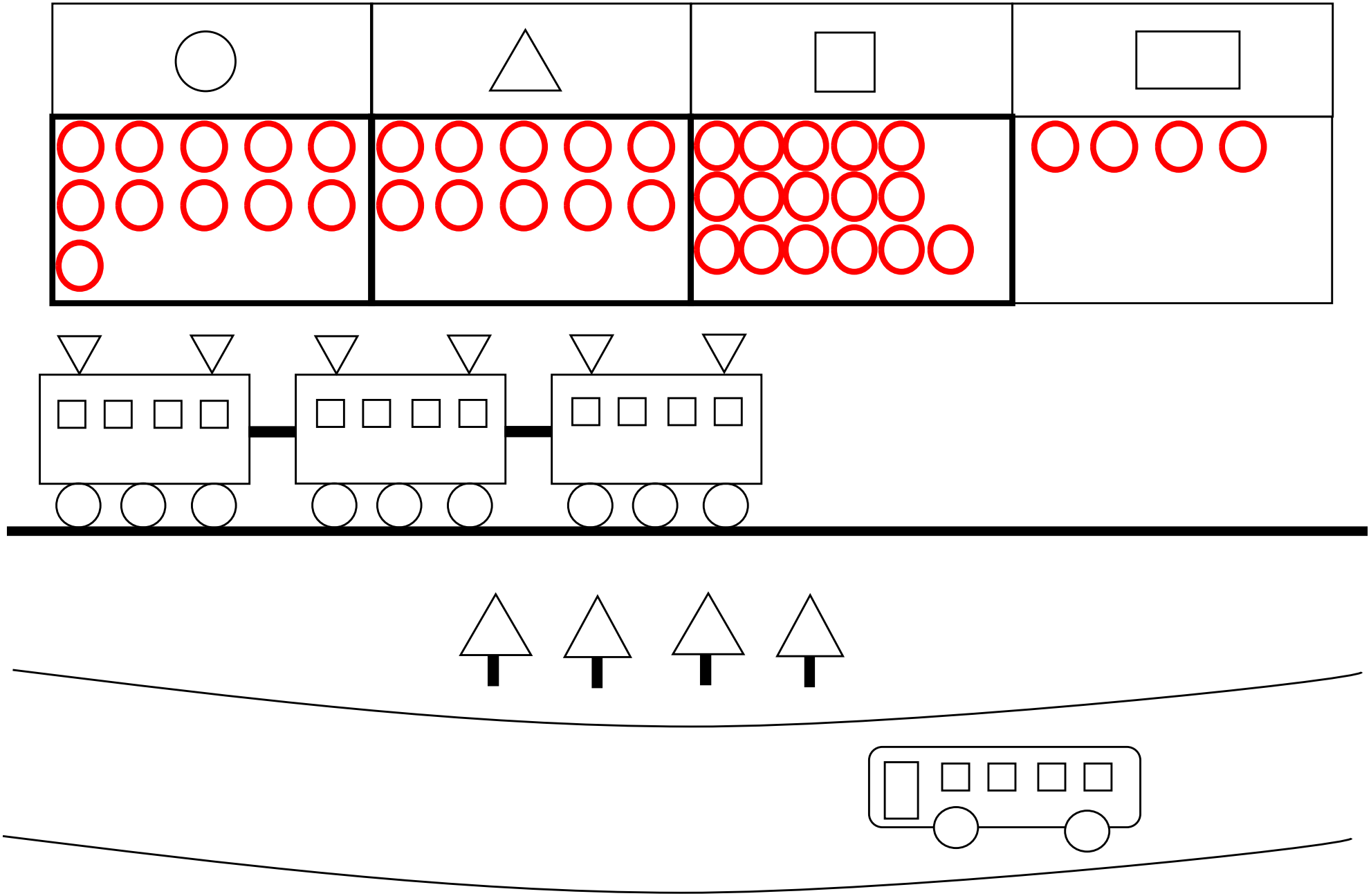

この絵の中にある丸、三角、四角、長四角の数を数えて、上のお部屋の中に、それぞれその数だけ丸を描きましょう。

©慶楓会 / 株式会社CH kids　本紙の複製、電子化、紙媒体や電子媒体への掲載、他者への譲渡、その他の頒布行為ならびに会員外の方の使用を固く禁じます。

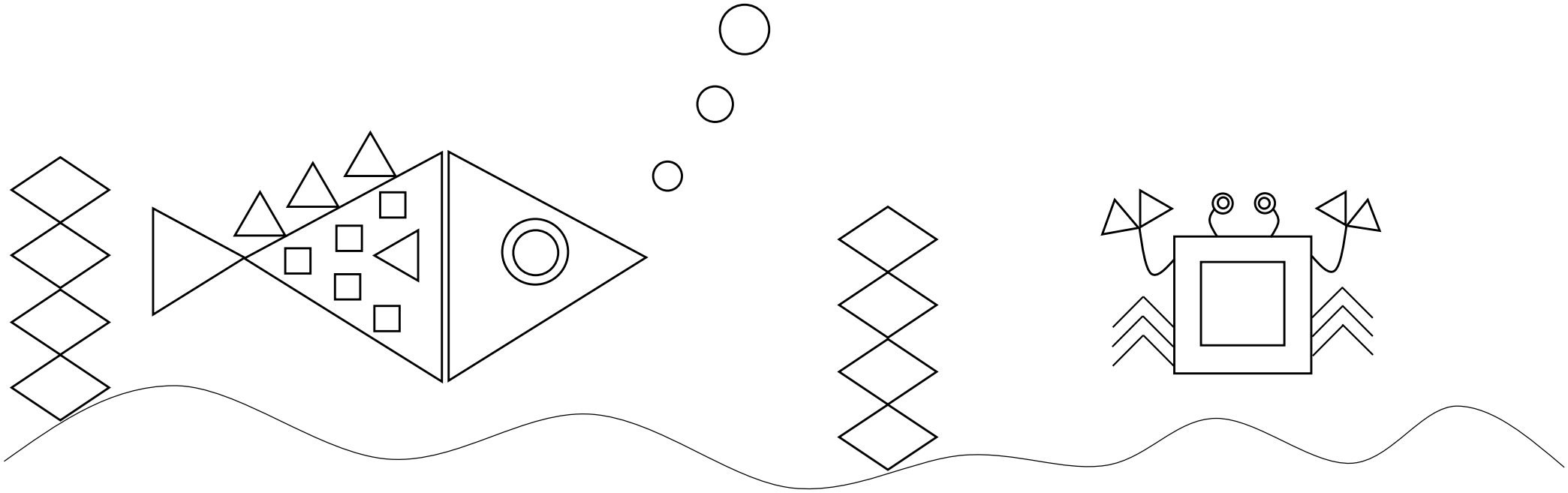

この絵の中にある丸、三角、四角、菱形の数を数えて、上のお部屋の中に、それぞれその数だけ丸を描きましょう。

○	△	□	◇
○○○○○ ○○○○	○○○○○ ○○○○○ ○	○○○○ ○○○	○○○○ ○○○○

©慶楓会 / 株式会社CH kids　本紙の複製、電子化、紙媒体や電子媒体への掲載、他者への譲渡、その他の頒布行為ならびに会員外の方の使用を固く禁じます。

この中で、「あ」の音で始まる物の数を数えて、その数だけ、アリのお部屋の中に丸を描きましょう。
この中で、「う」の音で始まる物の数を数えて、その数だけ、うちわのお部屋の中に丸を描きましょう。
この中で、「お」の音で始まる物の数を数えて、その数だけ、おにぎりのお部屋の中に丸を描きましょう。

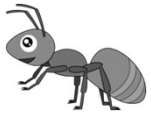

○○○○

（アジサイ・アサガオ・アスパラガス・アイロン）

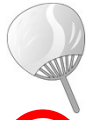

○○○○

（牛・馬・うきわ・腕時計）

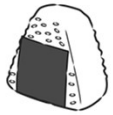

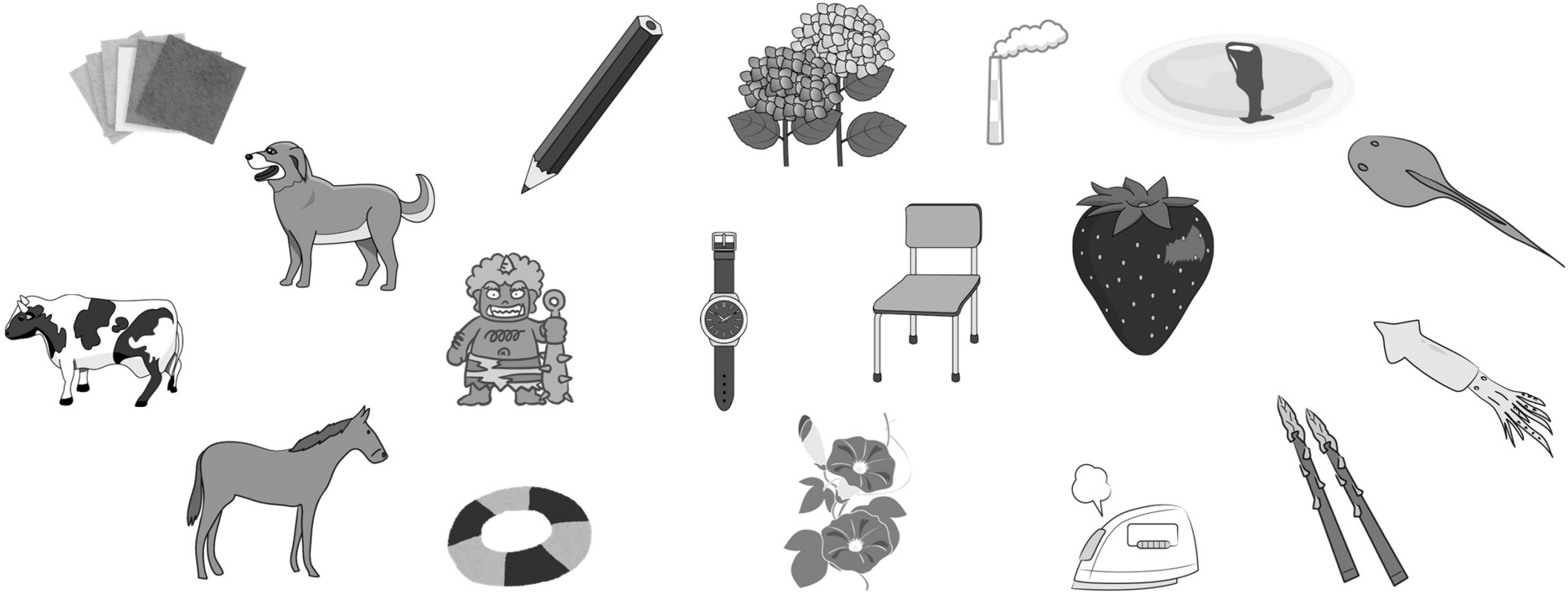

○○○○

（おりがみ・鬼・オムレツ・おたまじゃくし）

©慶楓会 / 株式会社CH kids　本紙の複製、電子化、紙媒体や電子媒体への掲載、他者への譲渡、その他の頒布行為ならびに会員外の方の使用を固く禁じます。

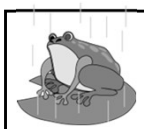

この中で、「か」の音で始まる物の数を数えて、その数だけ、カエルのお部屋の中に丸を描きましょう。

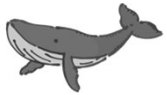

この中で、「く」の音で始まる物の数を数えて、その数だけ、くじらのお部屋の中に丸を描きましょう。

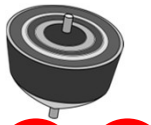

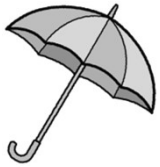

この中で、「こ」の音で始まる物の数を数えて、その数だけ、こまのお部屋の中に丸を描きましょう。

○○○○○

（傘・懐中電灯・柿・鍵・鏡餅）

○○○

（栗・クリスマスツリー・熊手）

○○○○

（こたつ・コオロギ・コスモス・コウモリ）

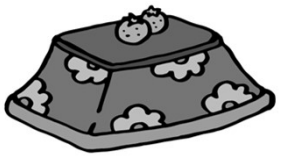
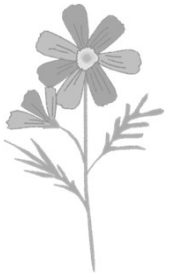
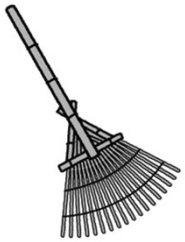
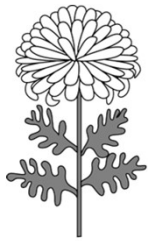
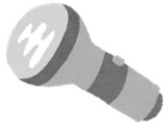
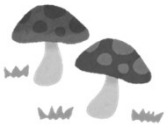
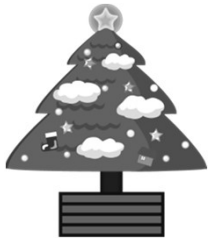
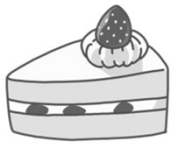
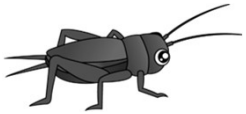
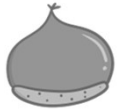
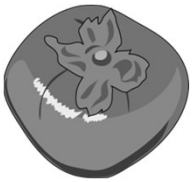
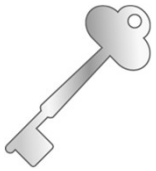
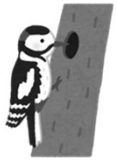
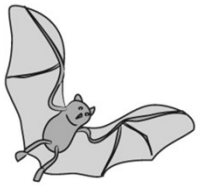
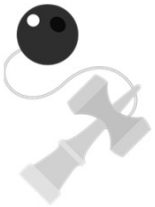
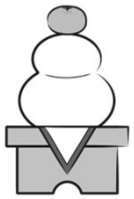

©慶楓会 / 株式会社CH kids　本紙の複製、電子化、紙媒体や電子媒体への掲載、他者への譲渡、その他の頒布行為ならびに会員外の方の使用を固く禁じます。

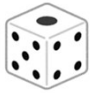

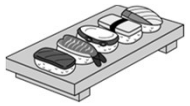

この中で、「さ」の音で始まる物の数を数えて、その数だけ、サイコロのお部屋の中に丸を描きましょう。

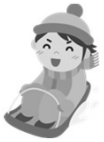

この中で、「す」の音で始まる物の数を数えて、その数だけ、寿司のお部屋の中に丸を描きましょう。

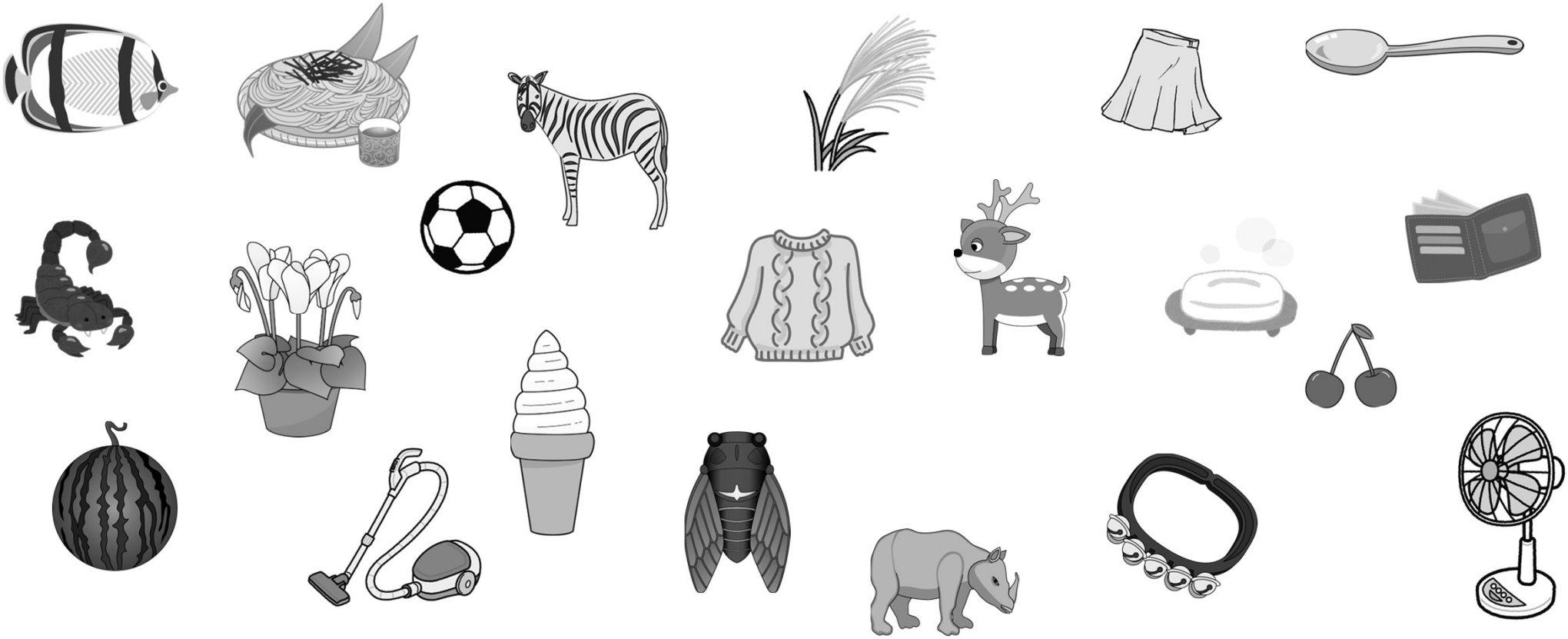

この中で、「そ」の音で始まる物の数を数えて、その数だけ、そりのお部屋の中に丸を描きましょう。

○○○○○○

（魚・サソリ・サッカーボール・サイ・さくらんぼ・財布）

○○○○○

（スイカ・ススキ・スカート・鈴・スプーン）

○○○

（ソバ・掃除機・ソフトクリーム）

©慶楓会 / 株式会社CH kids　本紙の複製、電子化、紙媒体や電子媒体への掲載、他者への譲渡、その他の頒布行為ならびに会員外の方の使用を固く禁じます。

この中で、「た」の音で始まる物の数を数えて、その数だけ、卵のお部屋の中に丸を描きましょう。
この中で、「ち」の音で始まる物の数を数えて、その数だけ、千歳飴のお部屋の中に丸を描きましょう。
この中で、「と」の音で始まる物の数を数えて、その数だけ、虎のお部屋の中に丸を描きましょう。

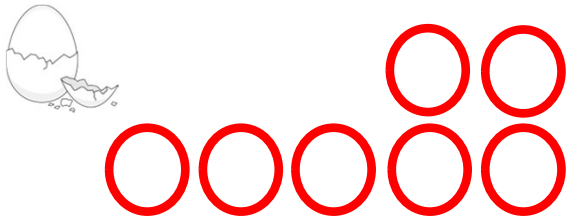

（タイヤ・太鼓・タンバリン・タケノコ・タオル・タコ・体温計）

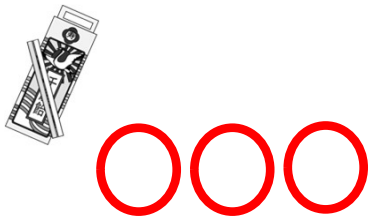

（ちりとり・チーズ・ちまき）

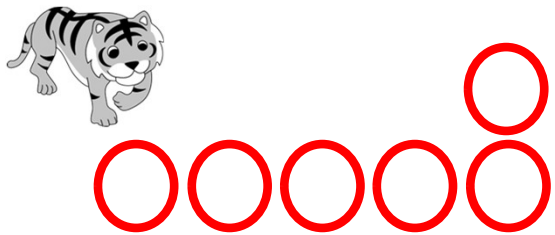

（トウモロコシ・トカゲ・時計・トマト・トライアングル・跳び箱）

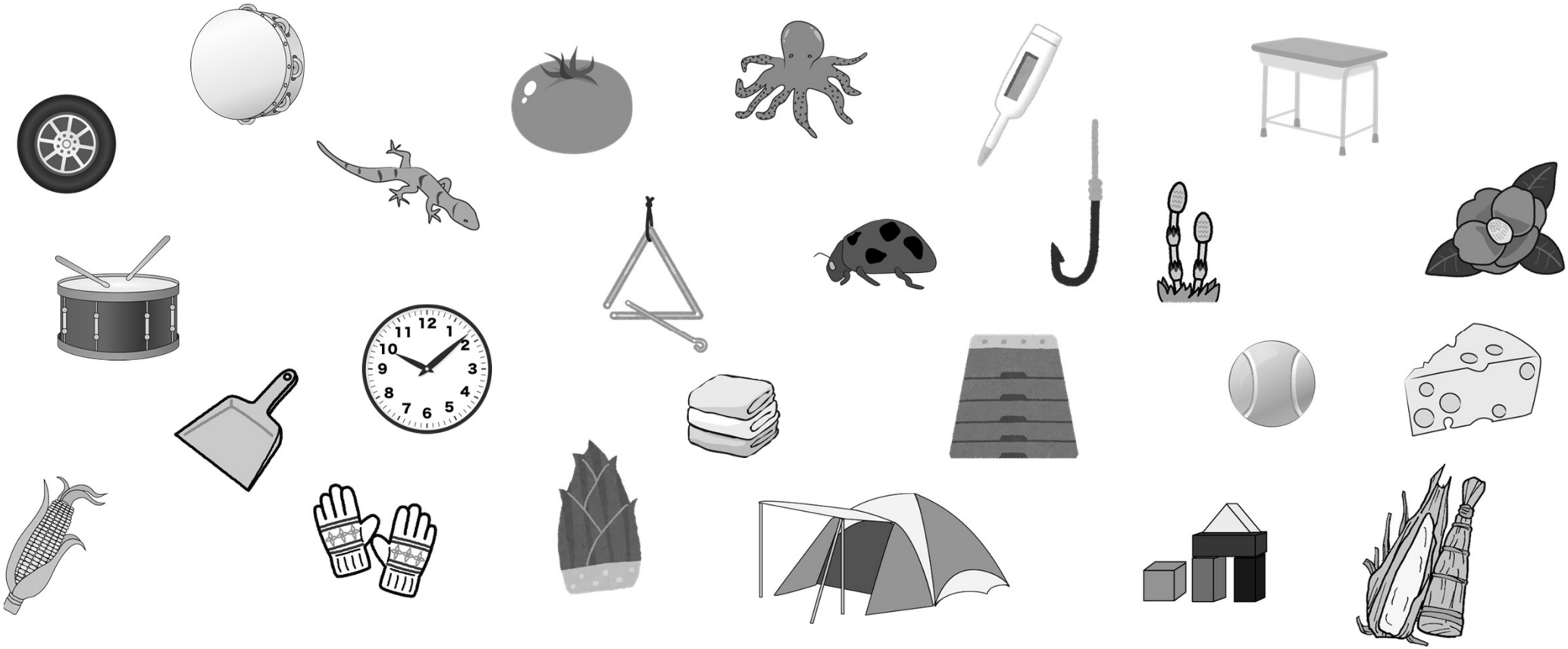

©慶楓会 / 株式会社CH kids　本紙の複製、電子化、紙媒体や電子媒体への掲載、他者への譲渡、その他の頒布行為ならびに会員外の方の使用を固く禁じます。

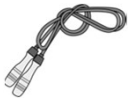

この中で、「な」の音で始まる物の数を数えて、その数だけ、縄跳びのお部屋の中に丸を描きましょう。
この中で、「に」の音で始まる物の数を数えて、その数だけ、にんにくのお部屋の中に丸を描きましょう。
この中で、「ね」の音で始まる物の数を数えて、その数だけ、ネックレスのお部屋の中に丸を描きましょう。

○○○○

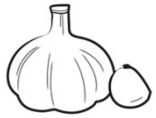

（ナス・長靴・菜の花・鍋）

○○○

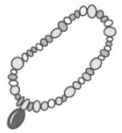

（にんじん・ニワトリ・虹）

○○○○

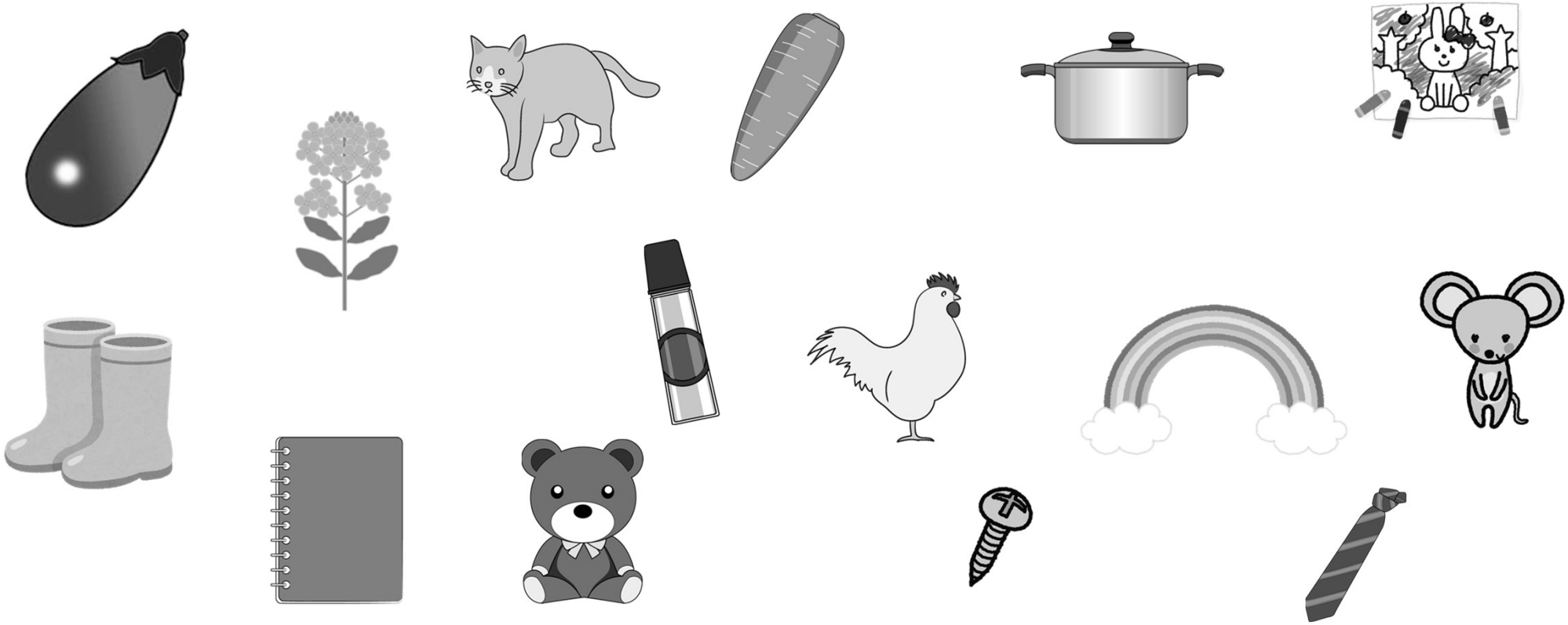

（猫・ネジ・ネズミ・ネクタイ）

©慶楓会 / 株式会社CH kids　本紙の複製、電子化、紙媒体や電子媒体への掲載、他者への譲渡、その他の頒布行為ならびに会員外の方の使用を固く禁じます。

この中で、「は」の音で始まる物の数を数えて、その数だけ、箸のお部屋の中に丸を描きましょう。
この中で、「ひ」の音で始まる物の数を数えて、その数だけ、菱餅のお部屋の中に丸を描きましょう。
この中で、「ふ」の音で始まる物の数を数えて、その数だけ、踏切のお部屋の中に丸を描きましょう。

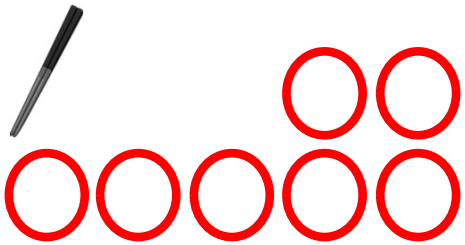

（ハサミ・はかり・ハス・白菜・旗・ハエ・ハガキ）

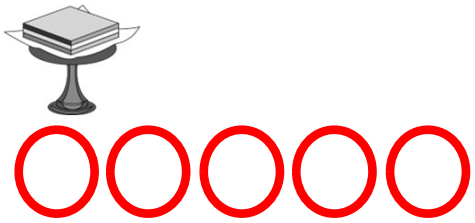

（ヒヨコ・飛行機・飛行船・ヒマワリ・ヒガンバナ）

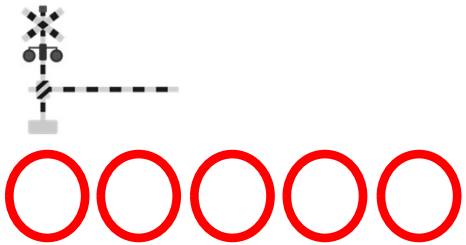

（フライパン・船・筆箱・フラミンゴ・フクロウ）

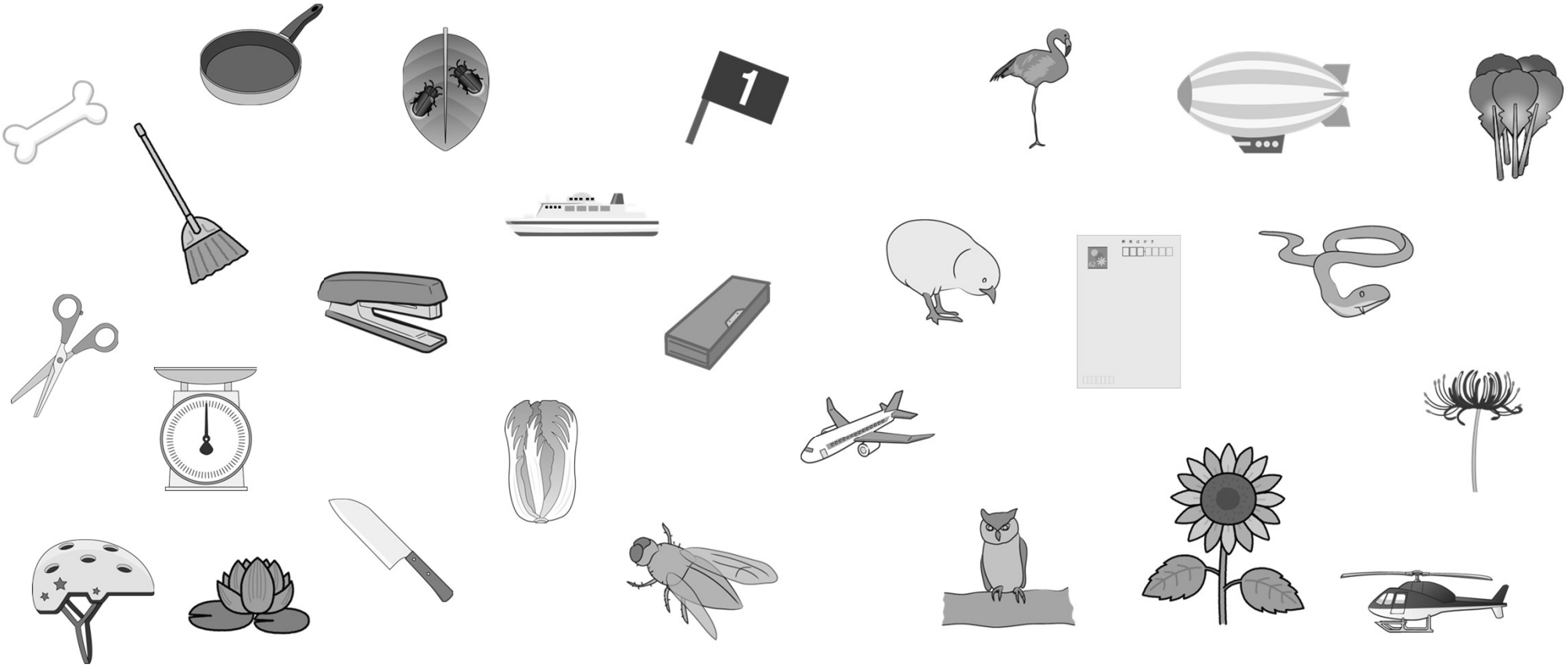

©慶楓会 / 株式会社CH kids　本紙の複製、電子化、紙媒体や電子媒体への掲載、他者への譲渡、その他の頒布行為ならびに会員外の方の使用を固く禁じます。

この中で、「ま」の音で始まる物の数を数えて、その数だけ、まんぼうのお部屋の中に丸を描きましょう。
この中で、「む」の音で始まる物の数を数えて、その数だけ、麦わら帽子のお部屋の中に丸を描きましょう。
この中で、「も」の音で始まる物の数を数えて、その数だけ、餅のお部屋の中に丸を描きましょう。

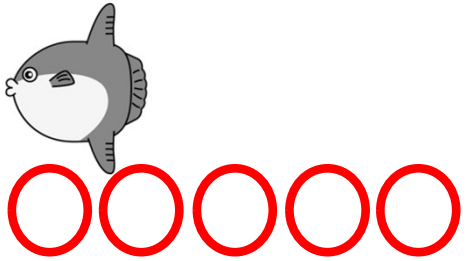

（マイク・枕・マラカス・マスク・マツボックリ）

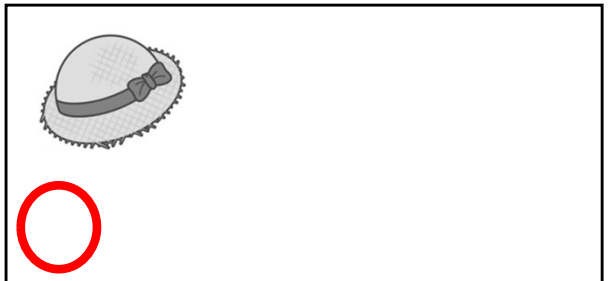

（虫眼鏡）

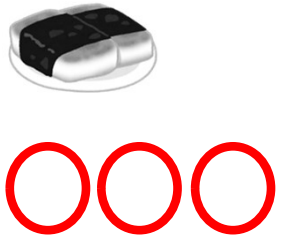

（モヤシ・桃・モグラ）

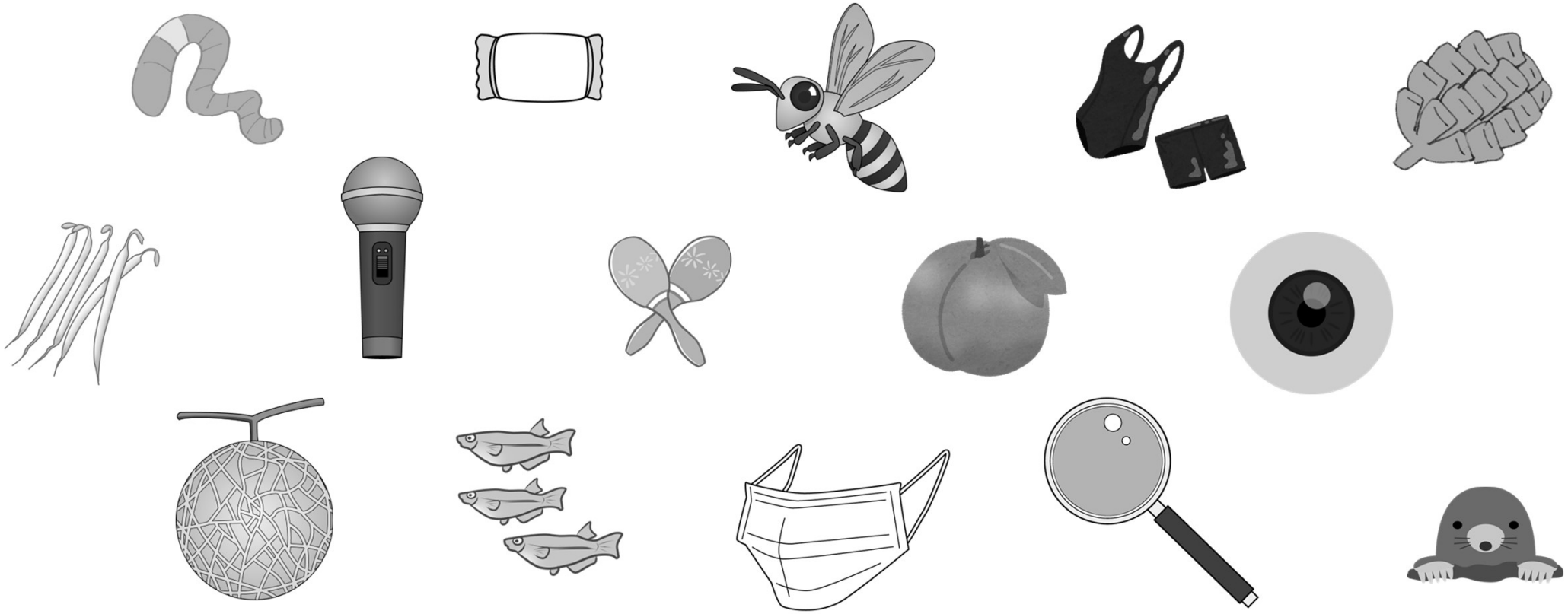

©慶楓会 / 株式会社CH kids　本紙の複製、電子化、紙媒体や電子媒体への掲載、他者への譲渡、その他の頒布行為ならびに会員外の方の使用を固く禁じます。

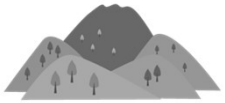

この中で、「や」の音で始まる物の数を数えて、その数だけ、山のお部屋の中に丸を描きましょう。
この中で、「ゆ」の音で始まる物の数を数えて、その数だけ、郵便局のお部屋の中に丸を描きましょう。
この中で、「わ」の音で始まる物の数を数えて、その数だけ、ワシのお部屋の中に丸を描きましょう。

○○○

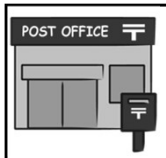

（ヤドカリ・ヤギ・ヤカン）

○○○

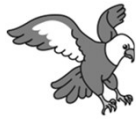

（指輪・ユリ・雪だるま）

○○

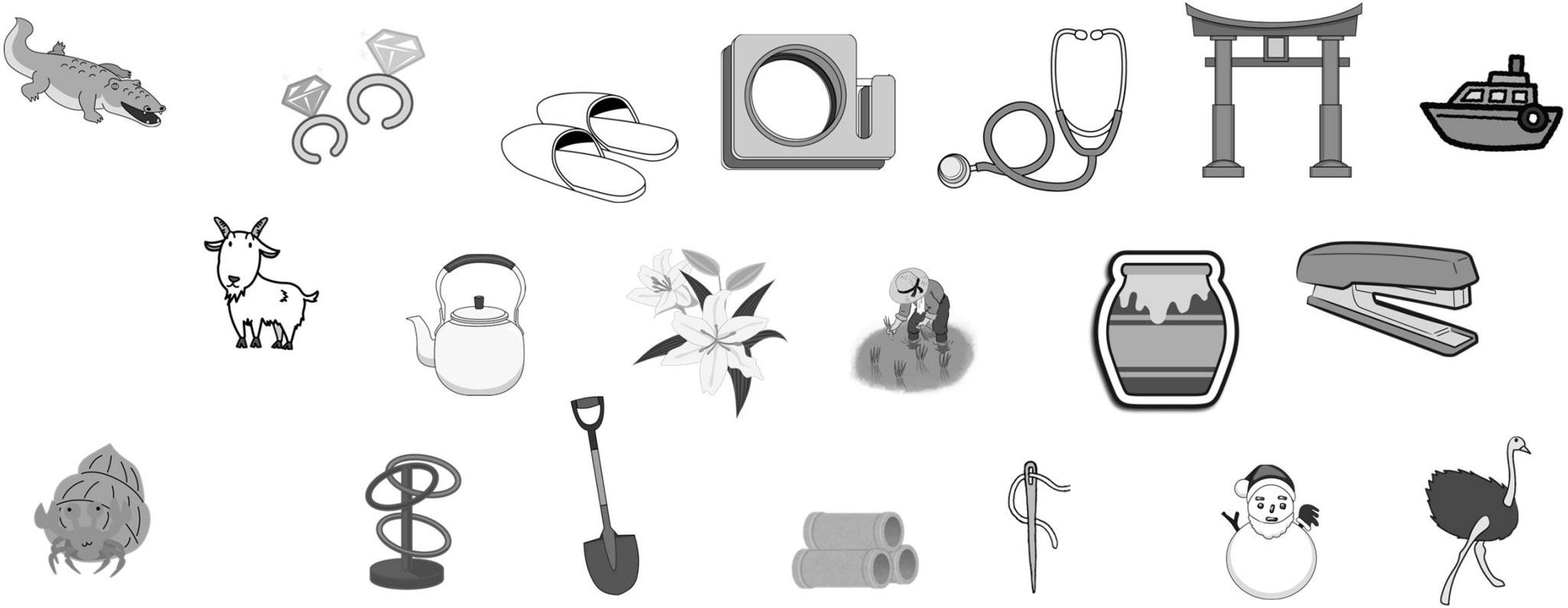

（ワニ・輪投げ）

©慶楓会 / 株式会社CH kids　本紙の複製、電子化、紙媒体や電子媒体への掲載、他者への譲渡、その他の頒布行為ならびに会員外の方の使用を固く禁じます。

この中で、「ら」の音で始まる物の数を数えて、その数だけ、ラジオのお部屋の中に丸を描きましょう。
この中で、「り」の音で始まる物の数を数えて、その数だけ、リスのお部屋の中に丸を描きましょう。
この中で、「れ」の音で始まる物の数を数えて、その数だけ、蓮根のお部屋の中に丸を描きましょう。

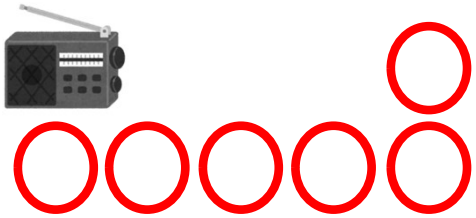

（ラッパ・ライオン・ラーメン・ラッコ・ランドセル・ラクダ）

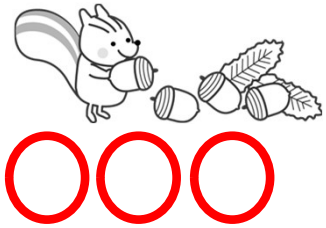

（リュック・リンゴ・リボン）

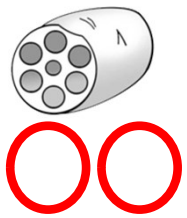

（レインコート・レンゲ）

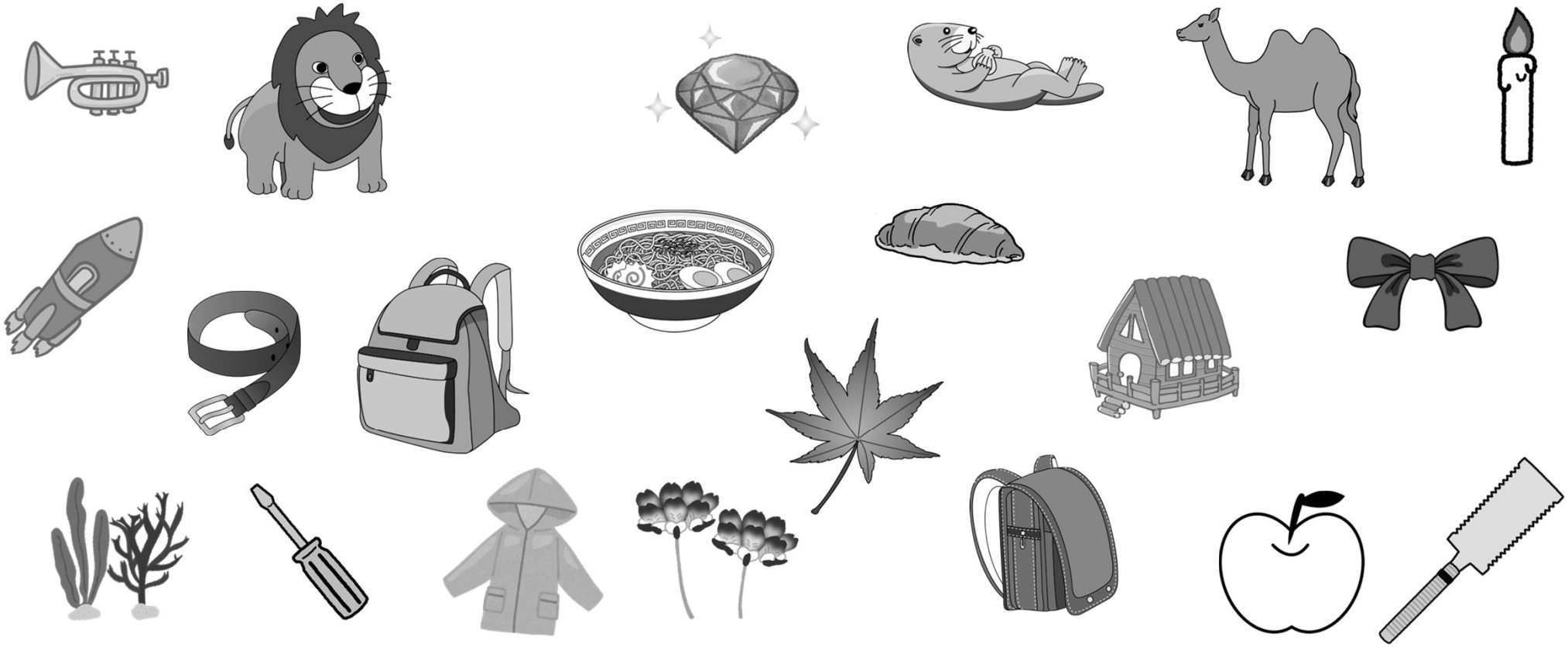

©慶楓会 / 株式会社CH kids　本紙の複製、電子化、紙媒体や電子媒体への掲載、他者への譲渡、その他の頒布行為ならびに会員外の方の使用を固く禁じます。

この中で、夏の野菜や果物の数を数えて、その数だけひまわりのお部屋の中に丸を描きましょう。

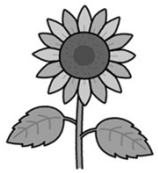

○○○○ （ナス・きゅうり・スイカ・桃）

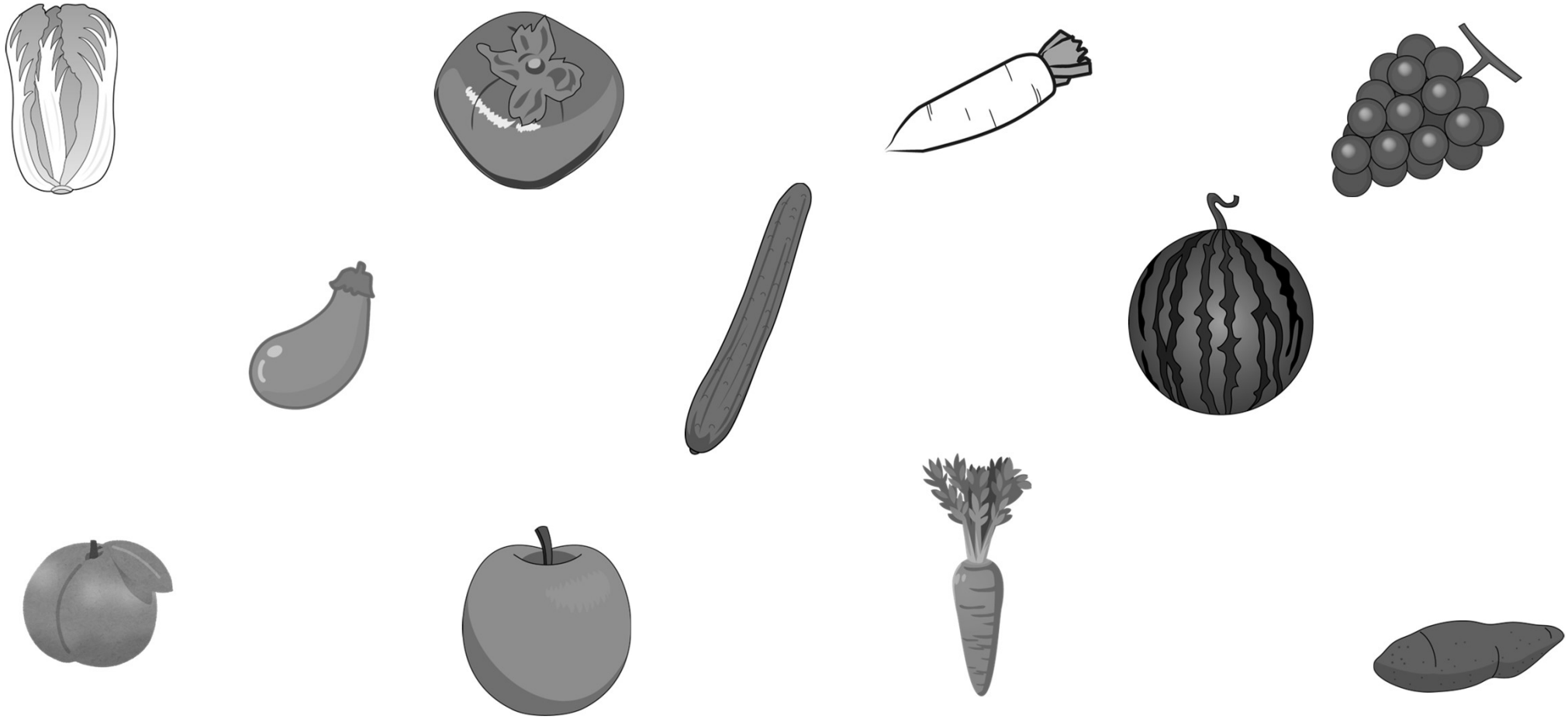

©慶楓会 / 株式会社CH kids　本紙の複製、電子化、紙媒体や電子媒体への掲載、他者への譲渡、その他の頒布行為ならびに会員外の方の使用を固く禁じます。

この中で、冬の野菜や果物の数を数えて、その数だけポインセチアのお部屋の中に丸を描きましょう。

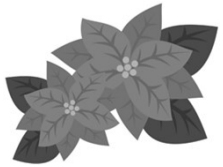

○○○○○（大根・ネギ・レンコン・イチゴ・ミカン）

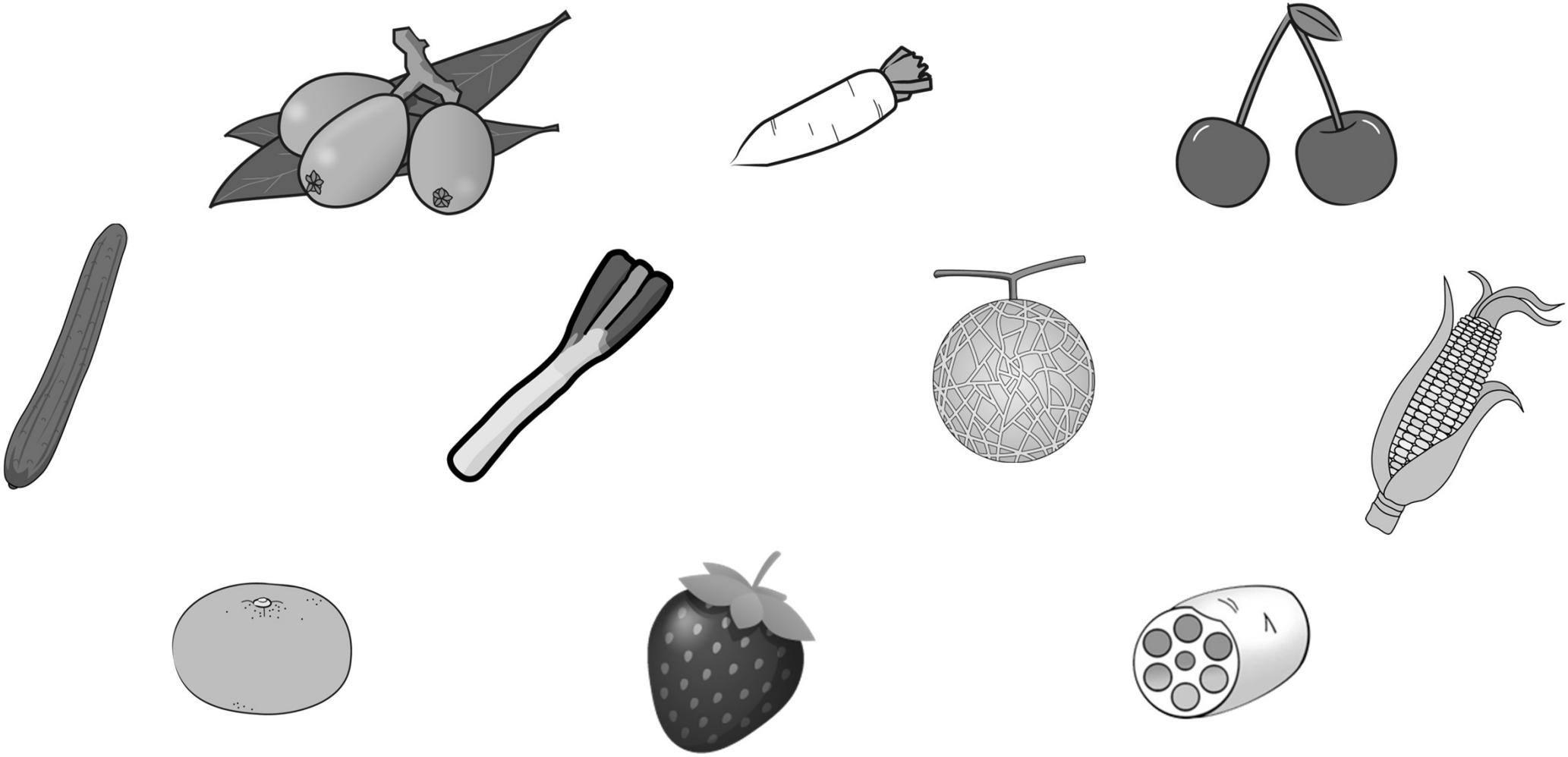

©慶楓会 / 株式会社CH kids　本紙の複製、電子化、紙媒体や電子媒体への掲載、他者への譲渡、その他の頒布行為ならびに会員外の方の使用を固く禁じます。

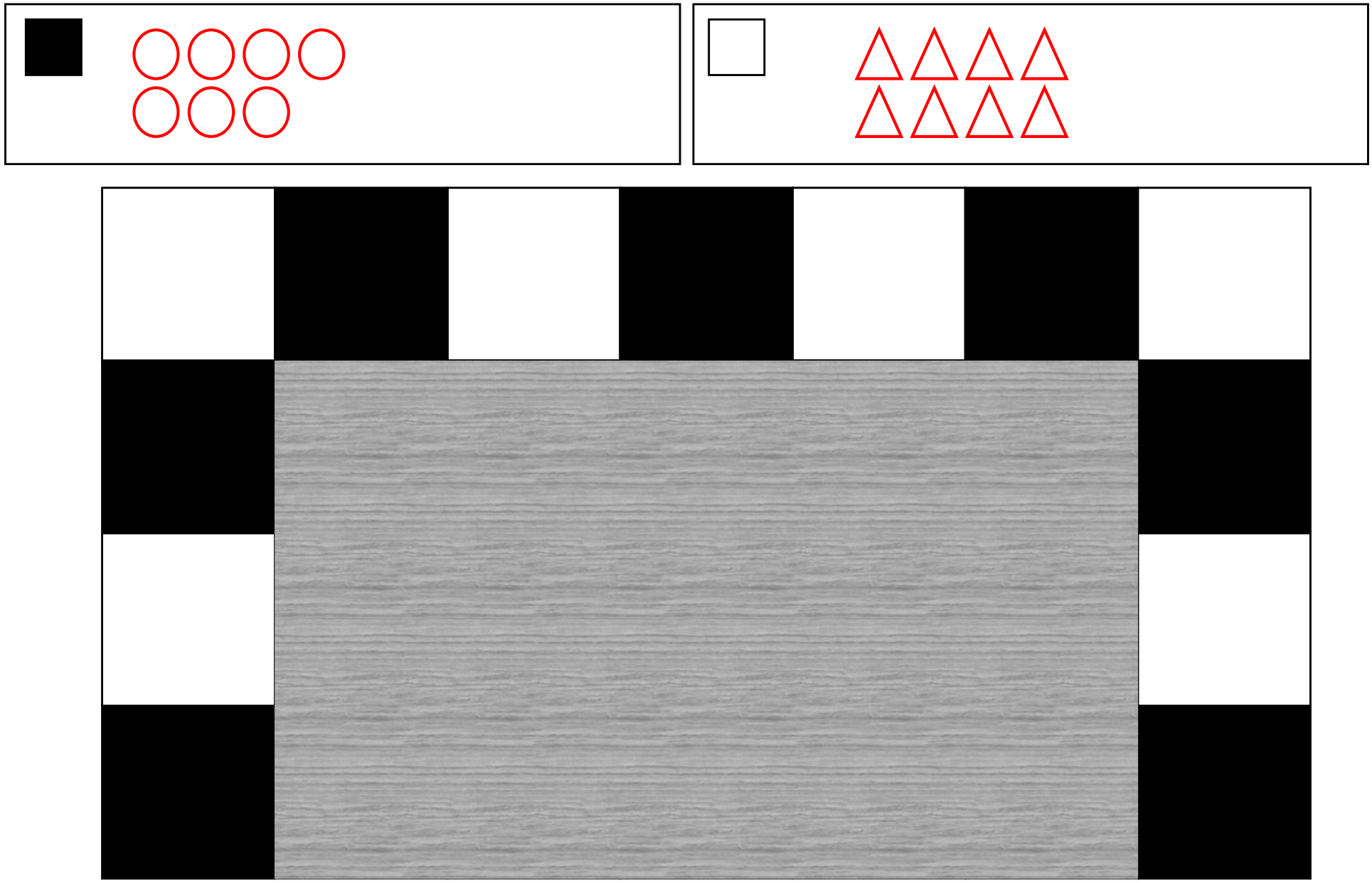

板が置いてあって見えないところにも、見えているところと同じように、黒と白の四角が互い違いに並んでいます。板の下にある黒と白の四角は、それぞれいくつずつでしょうか。その数だけ、黒の四角のお部屋には丸を、白の四角のお部屋には三角を描きましょう。

©慶楓会 / 株式会社CH kids　本紙の複製、電子化、紙媒体や電子媒体への掲載、他者への譲渡、その他の頒布行為ならびに会員外の方の使用を固く禁じます。

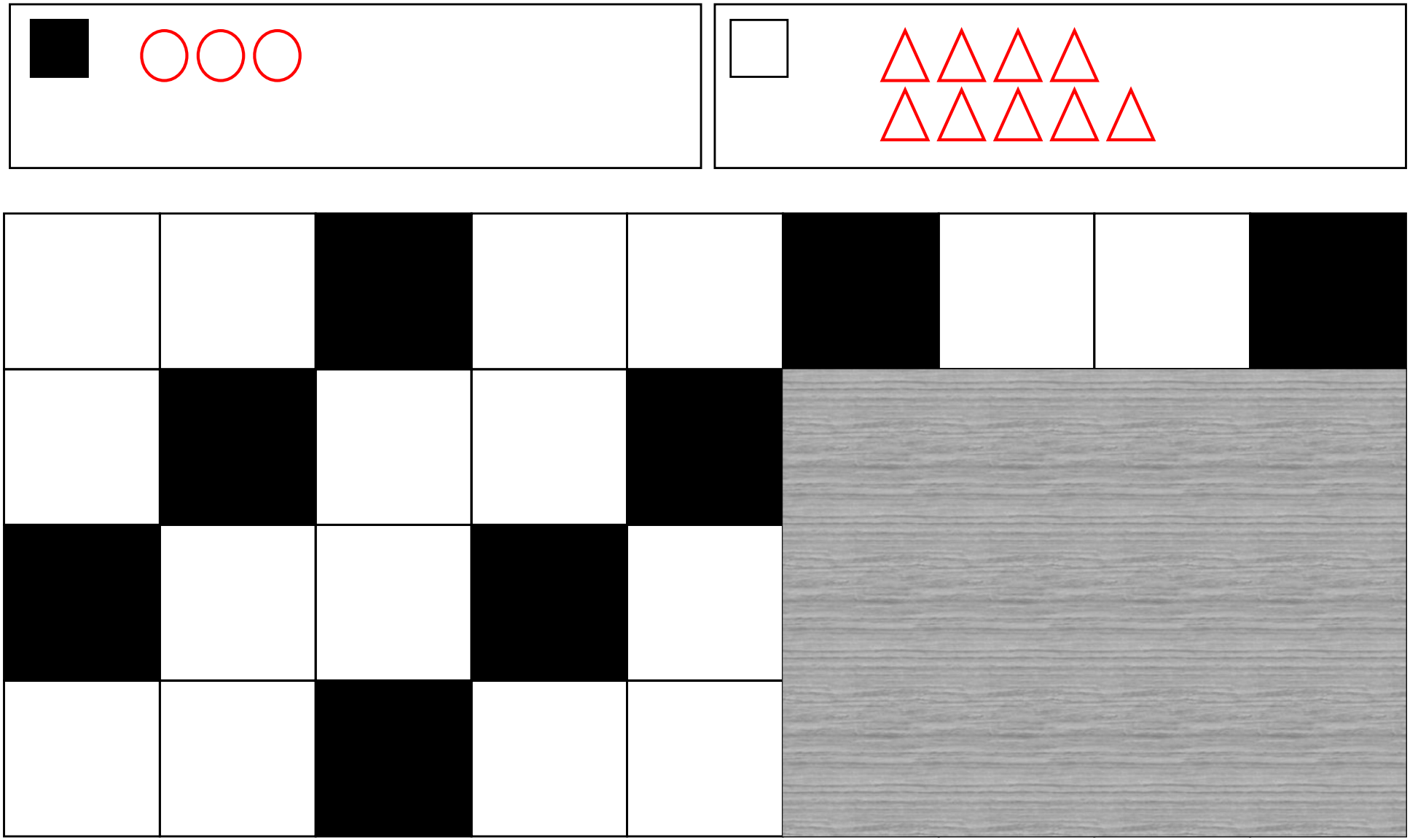

板が置いてあって見えないところにも、見えているところと同じような並び方で、黒と白の四角が並んでいます。板の下にある黒と白の四角は、それぞれいくつずつでしょうか。その数だけ、黒の四角のお部屋には丸を、白の四角のお部屋には三角を描きましょう。

©慶楓会 / 株式会社CH kids　本紙の複製、電子化、紙媒体や電子媒体への掲載、他者への譲渡、その他の頒布行為ならびに会員外の方の使用を固く禁じます。

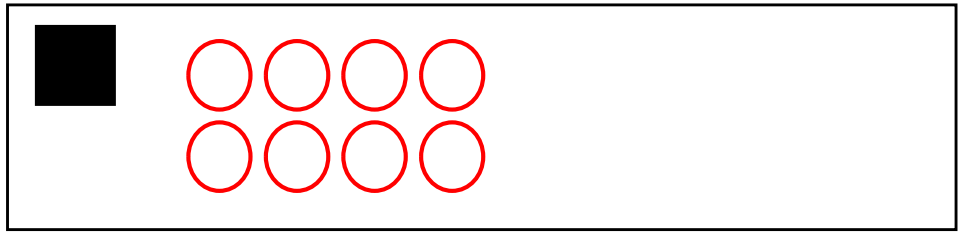

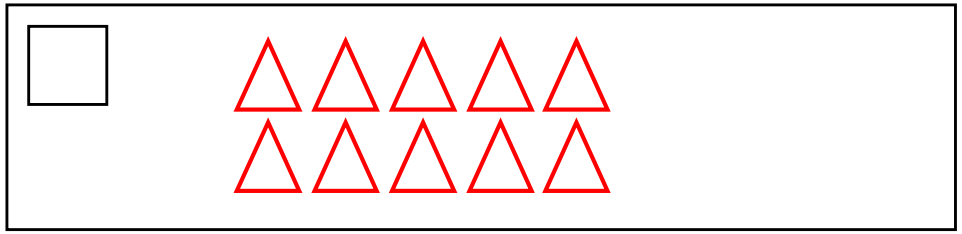

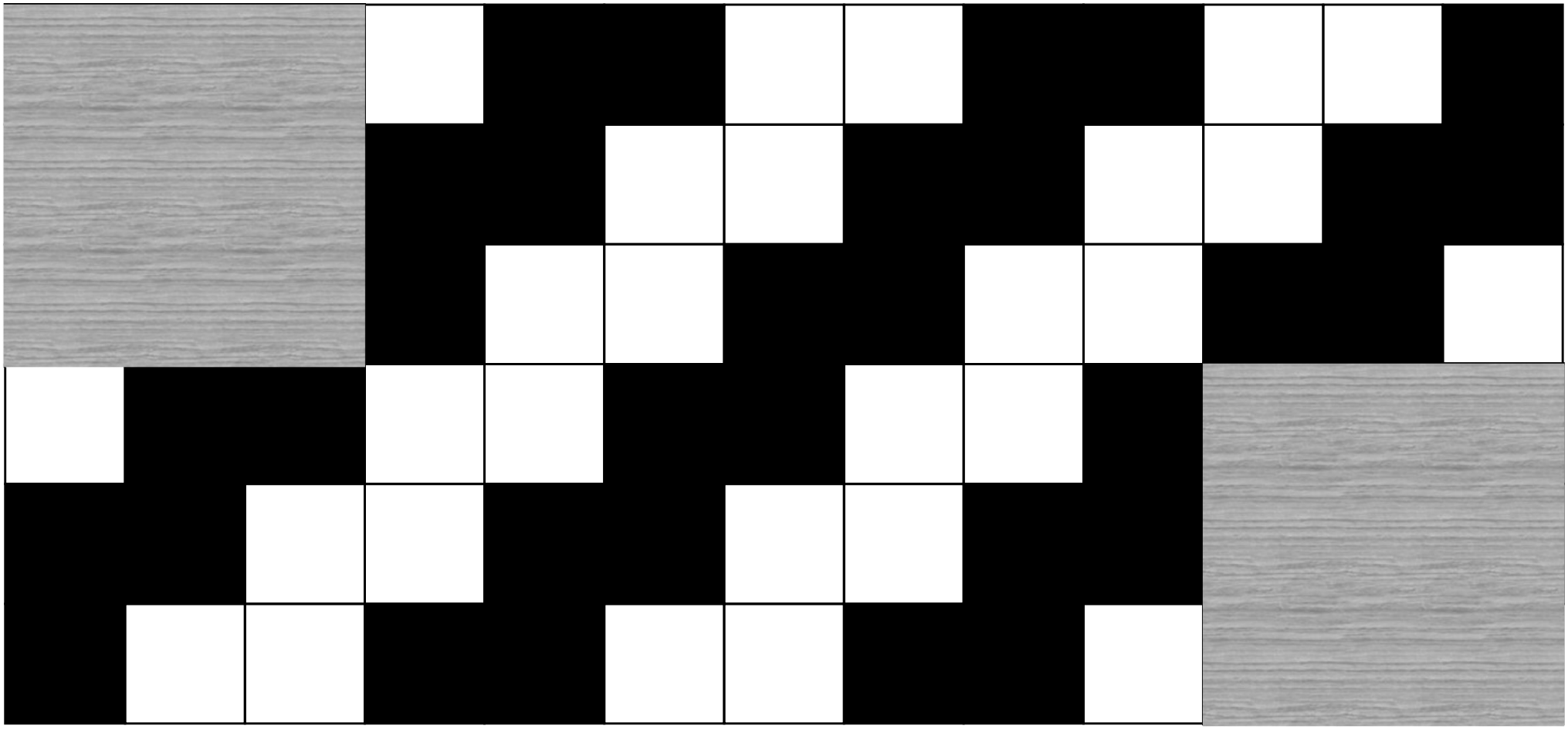

板が置いてあって見えないところにも、見えているところと同じような並び方で、黒と白の四角が並んでいます。板の下にある黒と白の四角は、それぞれいくつずつでしょうか。二箇所ある板の、下の四角の数を合わせた数だけ、黒の四角のお部屋には丸を、白の四角のお部屋には三角を描きましょう。

©慶楓会 / 株式会社CH kids　本紙の複製、電子化、紙媒体や電子媒体への掲載、他者への譲渡、その他の頒布行為ならびに会員外の方の使用を固く禁じます。

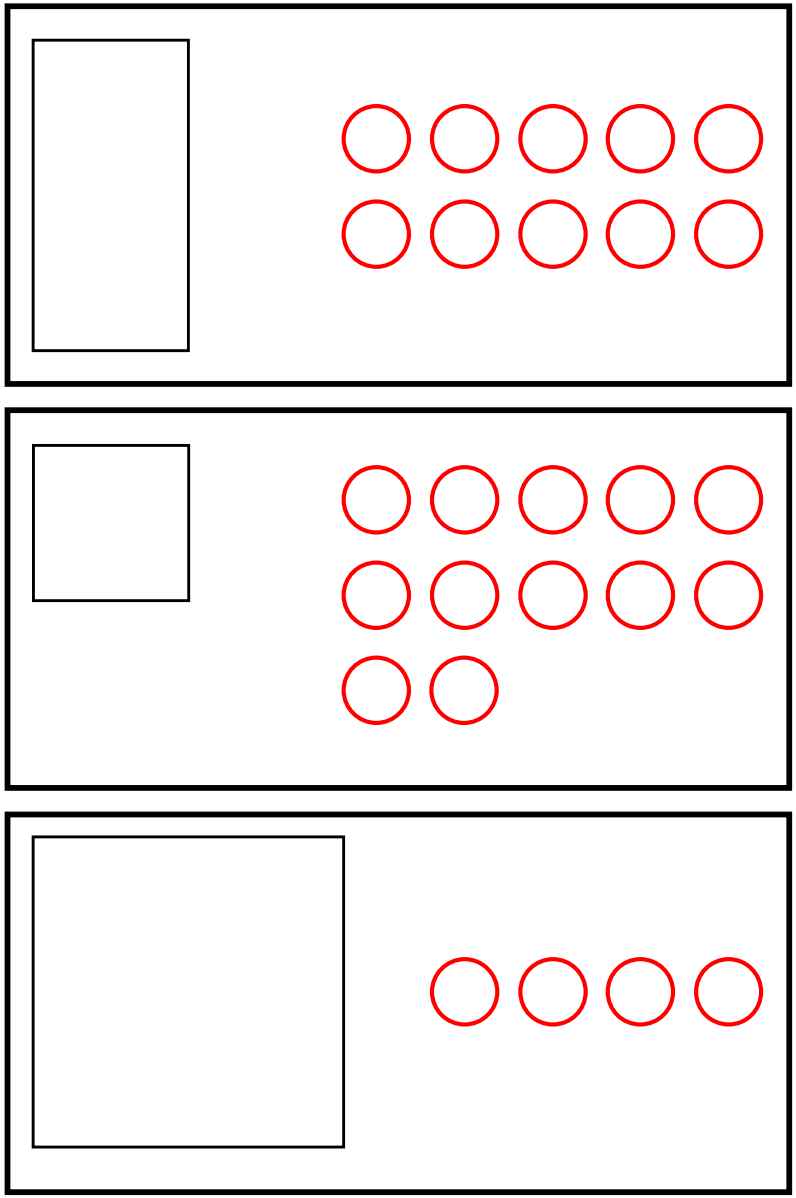

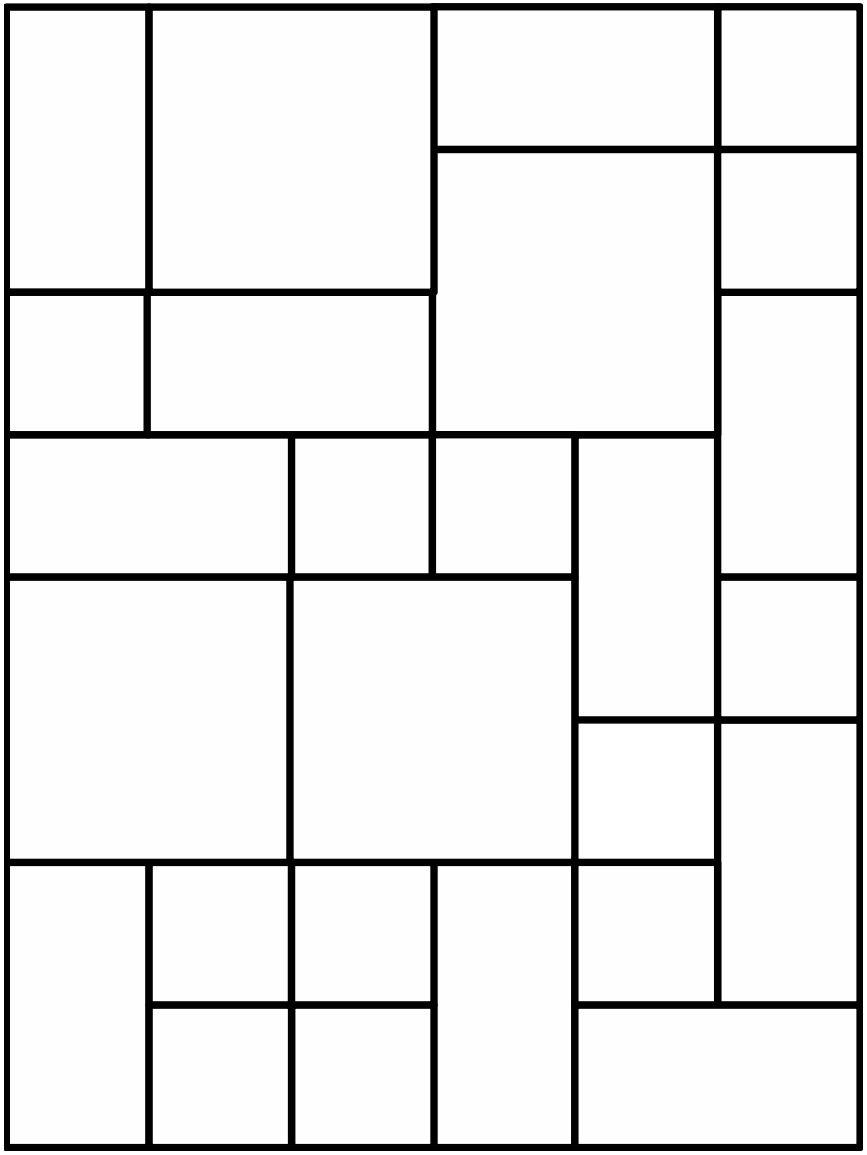

右側の形の中に、左のそれぞれのお部屋の中にある形は、それぞれいくつあるでしょうか。その数だけ、左のお部屋に丸を描きましょう。

©慶楓会 / 株式会社CH kids　本紙の複製、電子化、紙媒体や電子媒体への掲載、他者への譲渡、その他の頒布行為ならびに会員外の方の使用を固く禁じます。

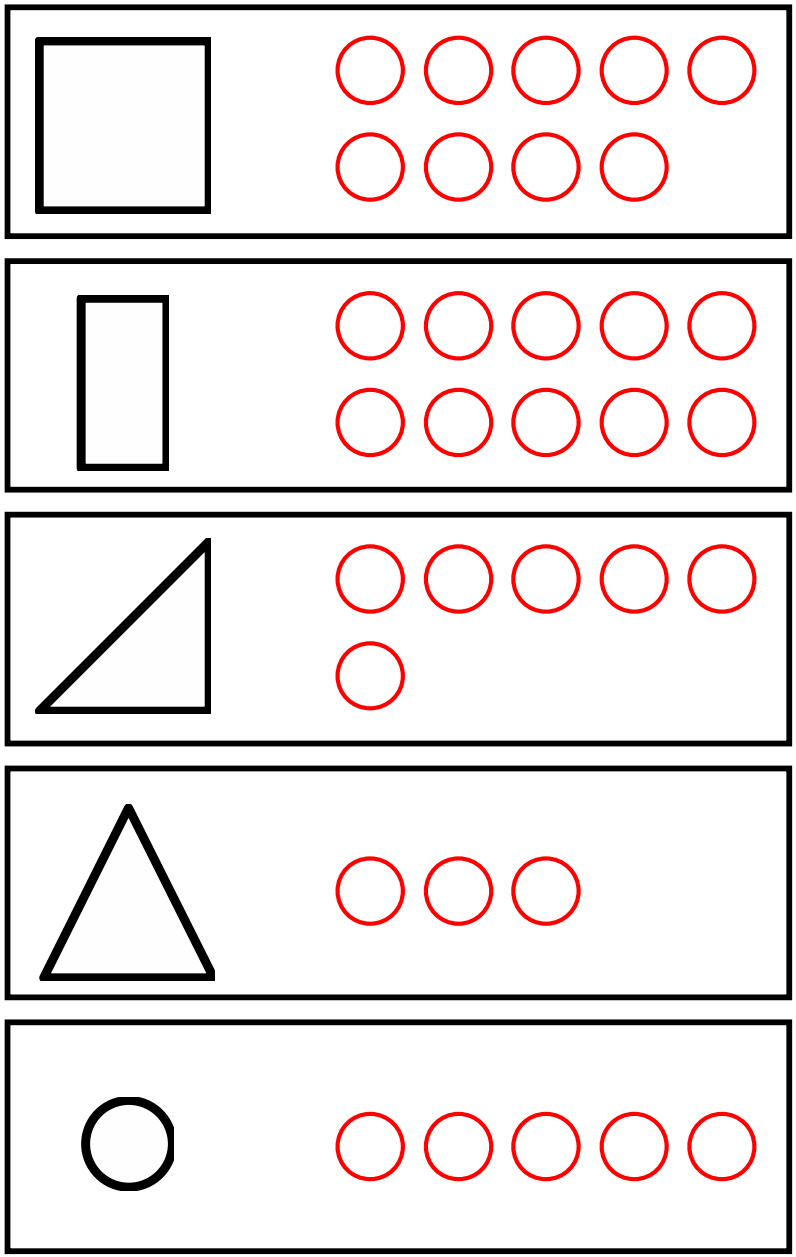

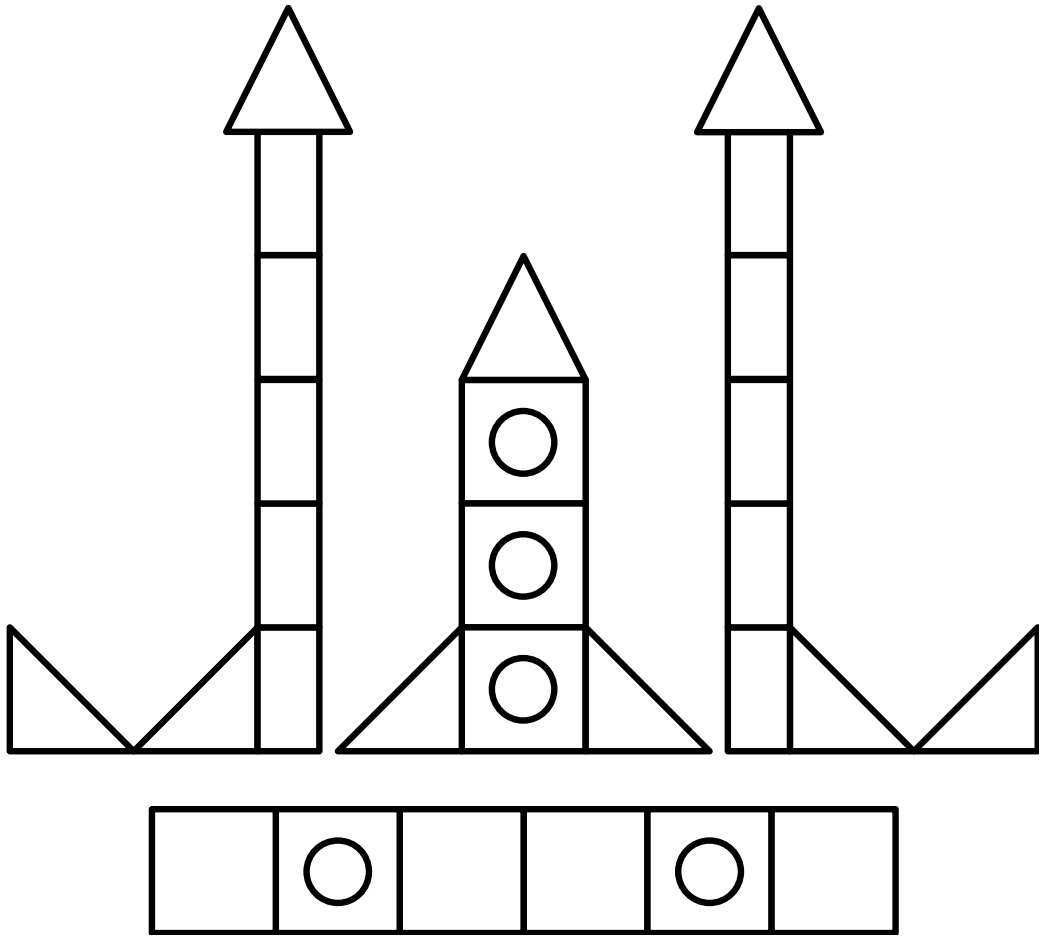

右側の形の中に、左のそれぞれのお部屋の中にある形は、それぞれいくつあるでしょうか。その数だけ、左のお部屋に丸を描きましょう。

©慶楓会 / 株式会社CH kids　本紙の複製、電子化、紙媒体や電子媒体への掲載、他者への譲渡、その他の頒布行為ならびに会員外の方の使用を固く禁じます。

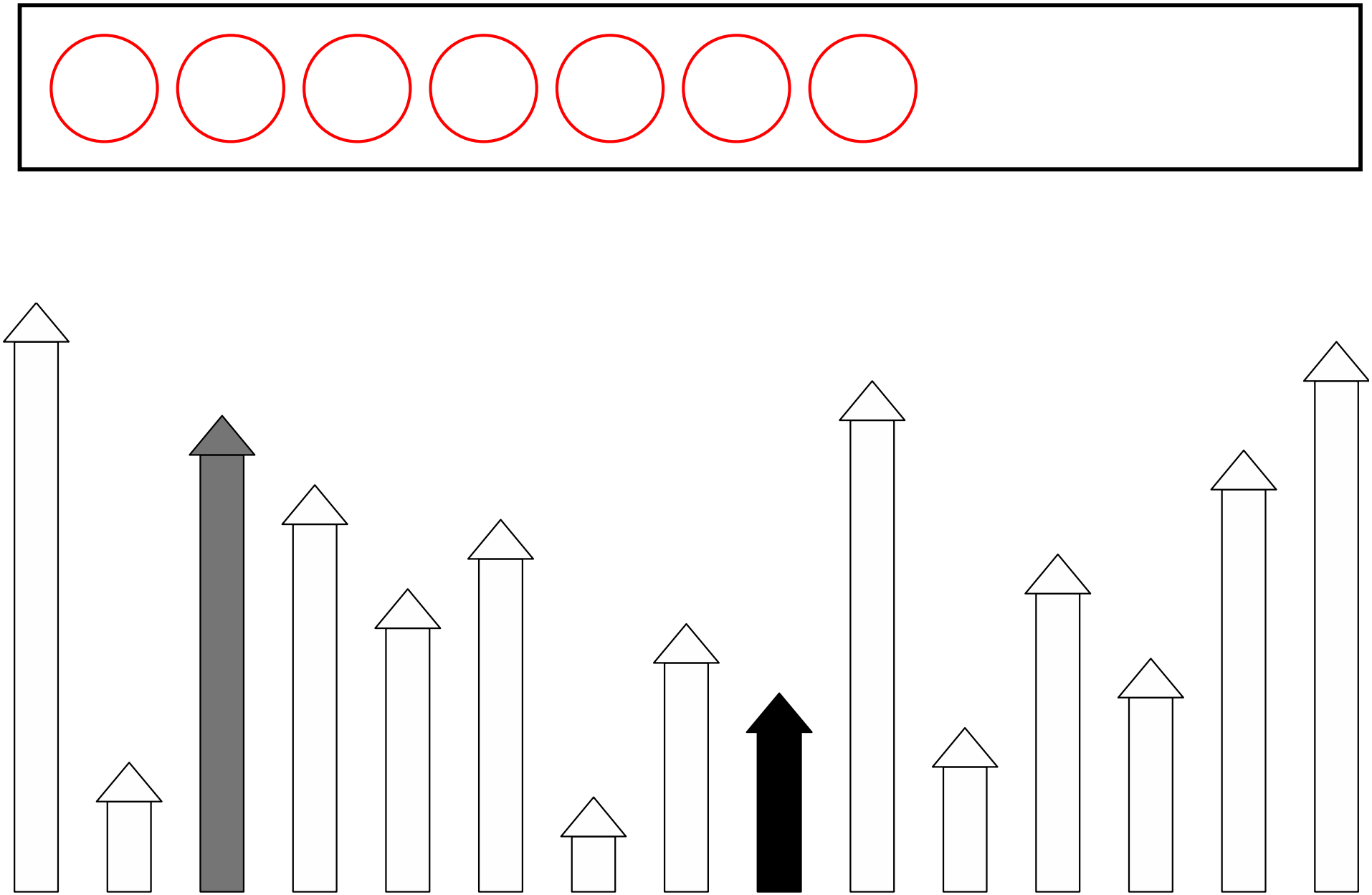

黒い柱よりも高くて、灰色の柱よりも低い柱は、何本あるでしょうか。その数だけ、上のお部屋に丸を描きましょう。

©慶楓会 / 株式会社CH kids　本紙の複製、電子化、紙媒体や電子媒体への掲載、他者への譲渡、その他の頒布行為ならびに会員外の方の使用を固く禁じます。

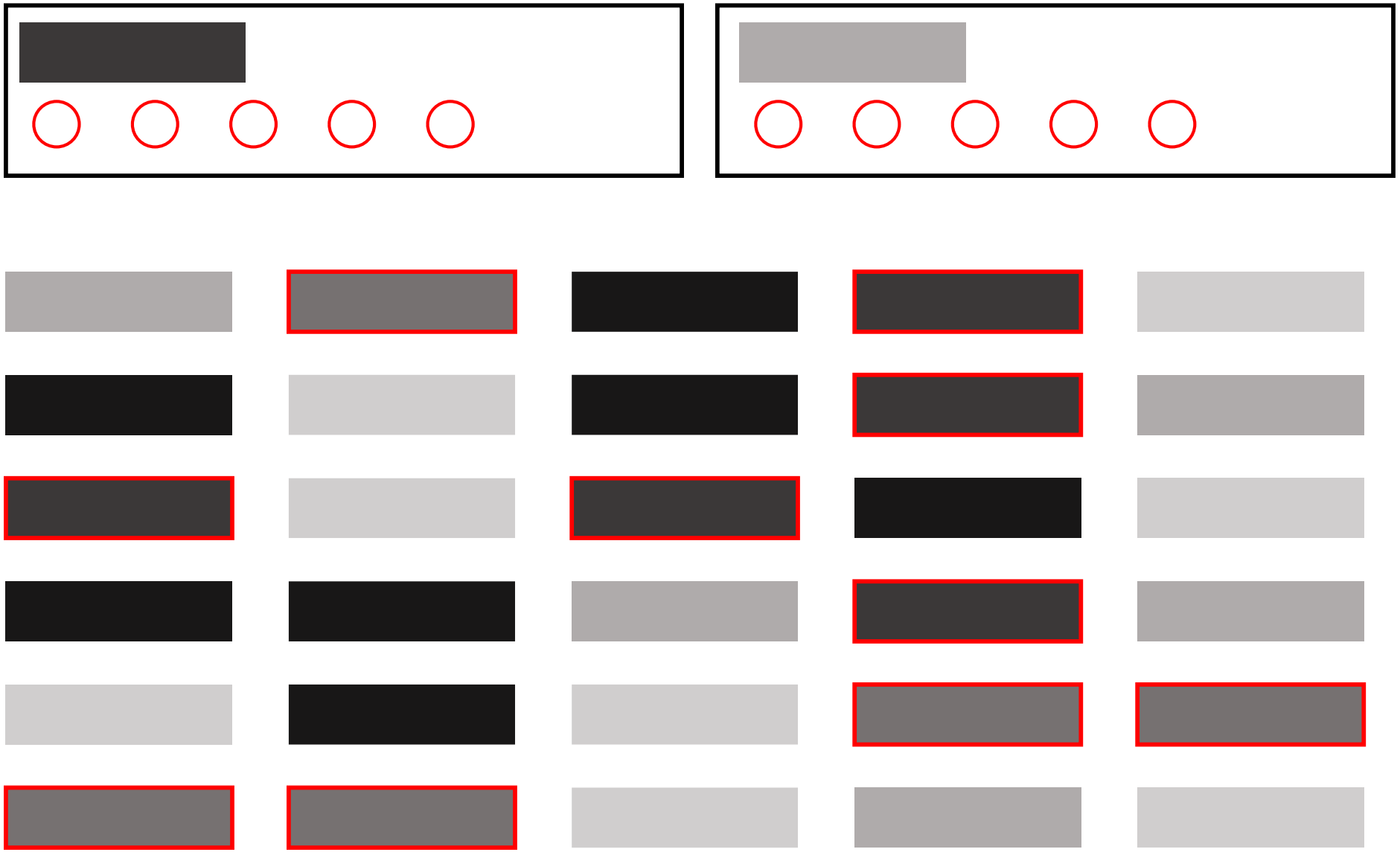

上のそれぞれのお部屋にある色の濃さの四角は、下にはいくつずつありますか。その数だけ、それぞれのお部屋に丸を描きましょう。

©慶楓会 / 株式会社CH kids　本紙の複製、電子化、紙媒体や電子媒体への掲載、他者への譲渡、その他の頒布行為ならびに会員外の方の使用を固く禁じます。

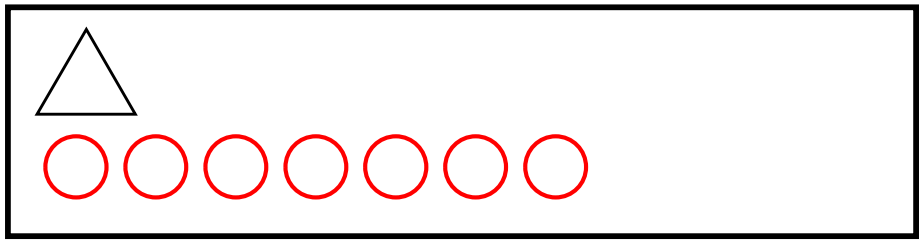

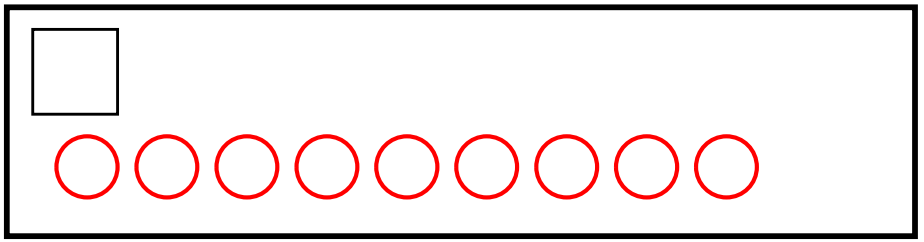

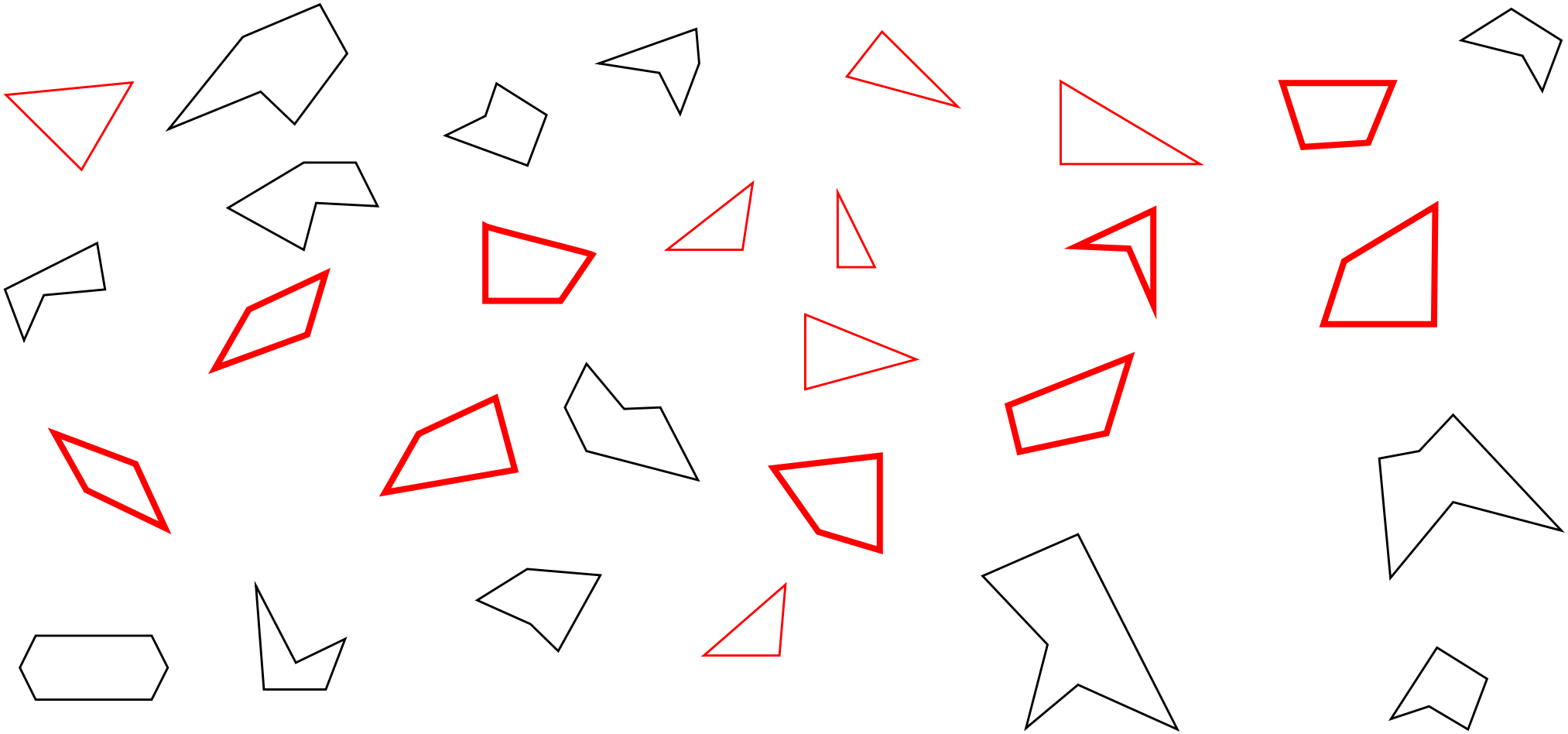

上のそれぞれのお部屋にある形と、同じ数だけ角がある形は、下にはいくつずつありますか。その数だけ、それぞれのお部屋に丸を描きましょう。

©慶楓会 / 株式会社CH kids　本紙の複製、電子化、紙媒体や電子媒体への掲載、他者への譲渡、その他の頒布行為ならびに会員外の方の使用を固く禁じます。

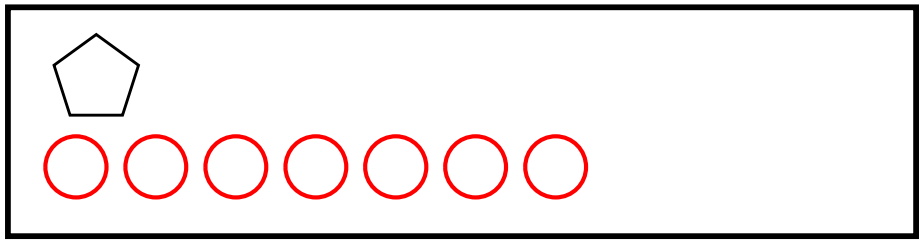

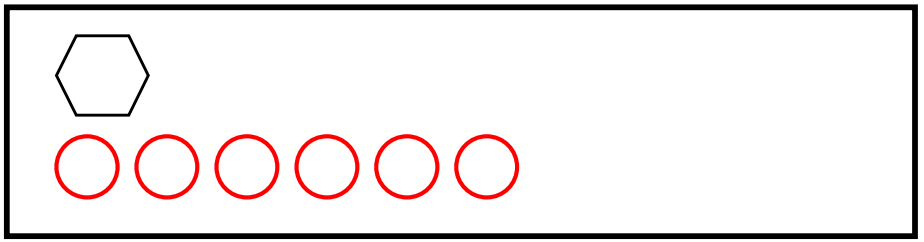

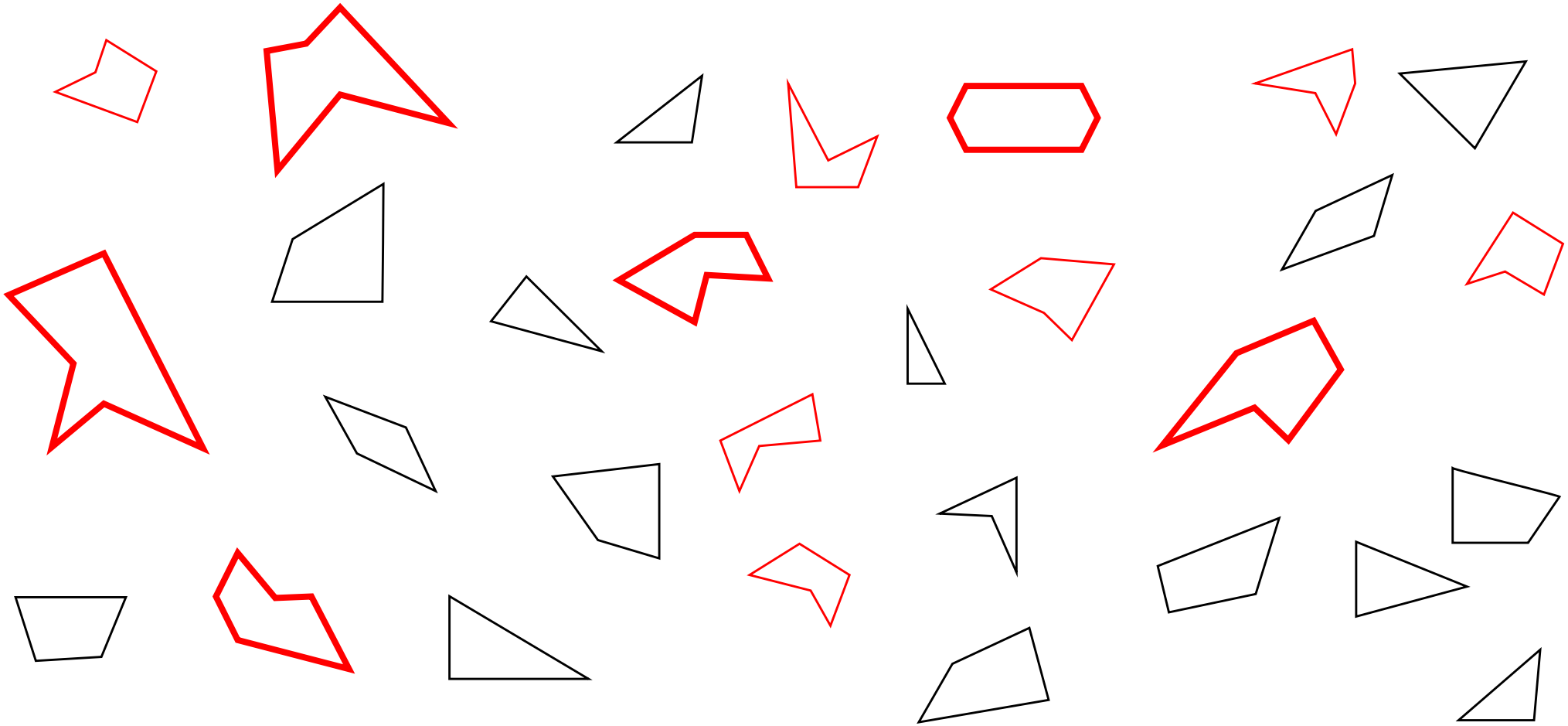

上のそれぞれのお部屋にある形と、同じ数だけ角がある形は、下にはいくつずつありますか。その数だけ、それぞれのお部屋に丸を描きましょう。

©慶楓会 / 株式会社CH kids　本紙の複製、電子化、紙媒体や電子媒体への掲載、他者への譲渡、その他の頒布行為ならびに会員外の方の使用を固く禁じます。