順対応

（８０　順対応）

・同種ではあるが異なった数量のいくつかのものについて、数量の大きい方または小さい方から〇番目を識別する操作
　（「４９　量の系列化」にも、一部同じ問題）
・同種ではあるが異なった数量のいくつかのものについて、処理を経て見かけの数量が等しくなる結果となった後に、もともとの数量の大きい方または小さい方から〇番目を識別する操作
・同種ではあるが異なった数量のいくつかのもの、２組について、数量の大きい方または小さい方から〇番目を識別した上で、同じ順番になるものをそれぞれ対応させる操作

©慶楓会 / 株式会社CH kids　本紙の複製、電子化、紙媒体や電子媒体への掲載、他者への譲渡、その他の頒布行為ならびに会員外の方の使用を固く禁じます。

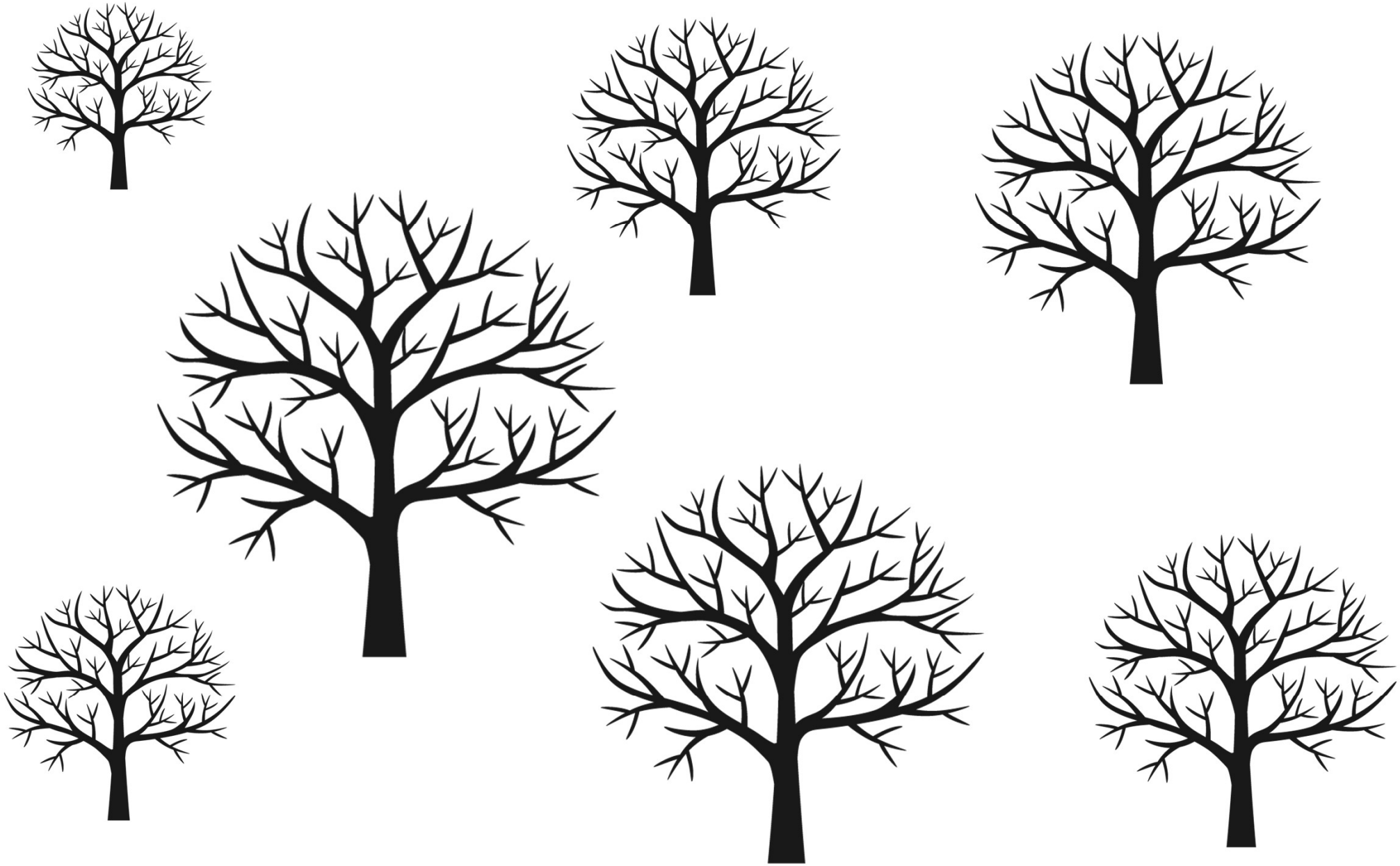

- ３番目に大きい木に赤い丸をつけましょう。
- ２番目に小さい木に青い×をつけましょう。

小受A-3 順対応　©慶楓会 / 株式会社CH kids　本紙の複製、電子化、紙媒体や電子媒体への掲載、他者への譲渡、その他の頒布行為ならびに会員外の方の使用を固く禁じます。

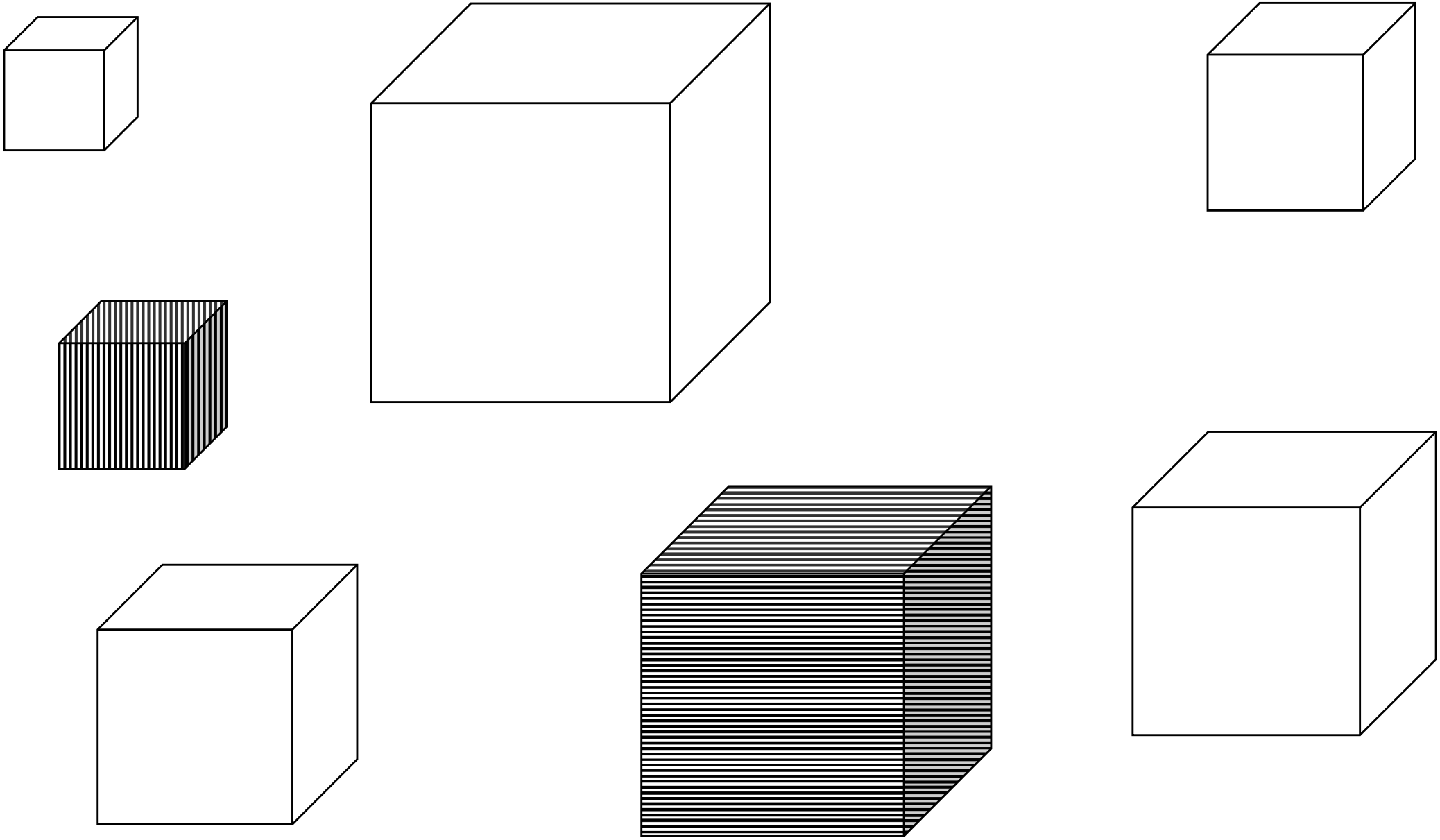

- 縦縞の箱より大きく、横縞の箱より小さい箱全部に、赤い丸をつけましょう。

 ©慶楓会 / 株式会社CH kids　本紙の複製、電子化、紙媒体や電子媒体への掲載、他者への譲渡、その他の頒布行為ならびに会員外の方の使用を固く禁じます。

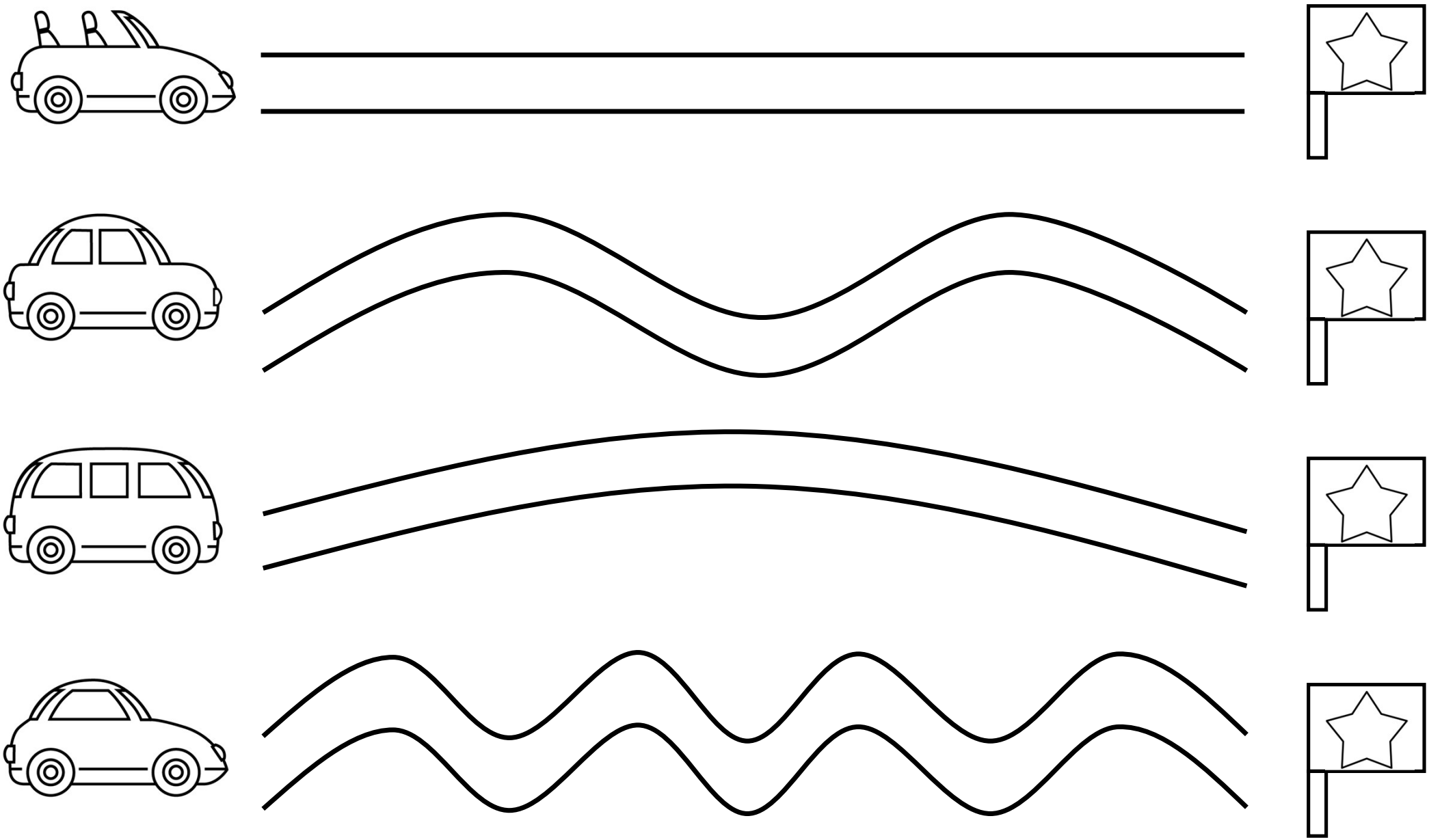

- 一番長い道を走る車に赤い丸をつけましょう。
- 全部の車が、同じ速さで走ると、どの車がゴールに一番早く着きますか。その車に青い四角をつけましょう。

 ©慶楓会 / 株式会社CH kids　本紙の複製、電子化、紙媒体や電子媒体への掲載、他者への譲渡、その他の頒布行為ならびに会員外の方の使用を固く禁じます。

- ３番目に長い棒に赤い丸をつけましょう。
- ３番目に短い棒に青い丸をつけましょう。

 ©慶楓会 / 株式会社CH kids　本紙の複製、電子化、紙媒体や電子媒体への掲載、他者への譲渡、その他の頒布行為ならびに会員外の方の使用を固く禁じます。

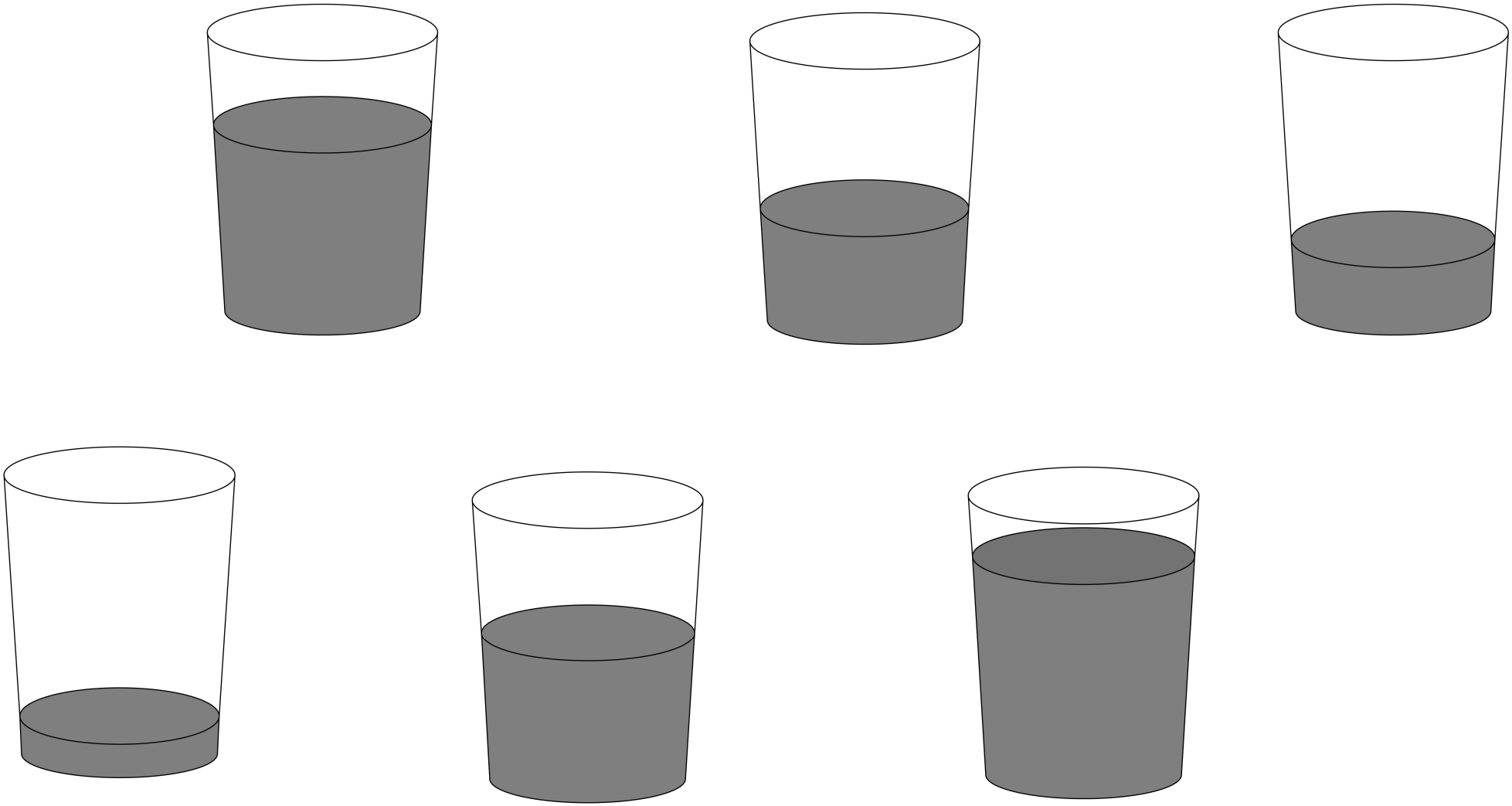

- ２番目に水が多いコップに赤い丸をつけましょう。
- ３番目に水が少ないコップに青い四角をつけましょう。

 ©慶楓会 / 株式会社CH kids　本紙の複製、電子化、紙媒体や電子媒体への掲載、他者への譲渡、その他の頒布行為ならびに会員外の方の使用を固く禁じます。

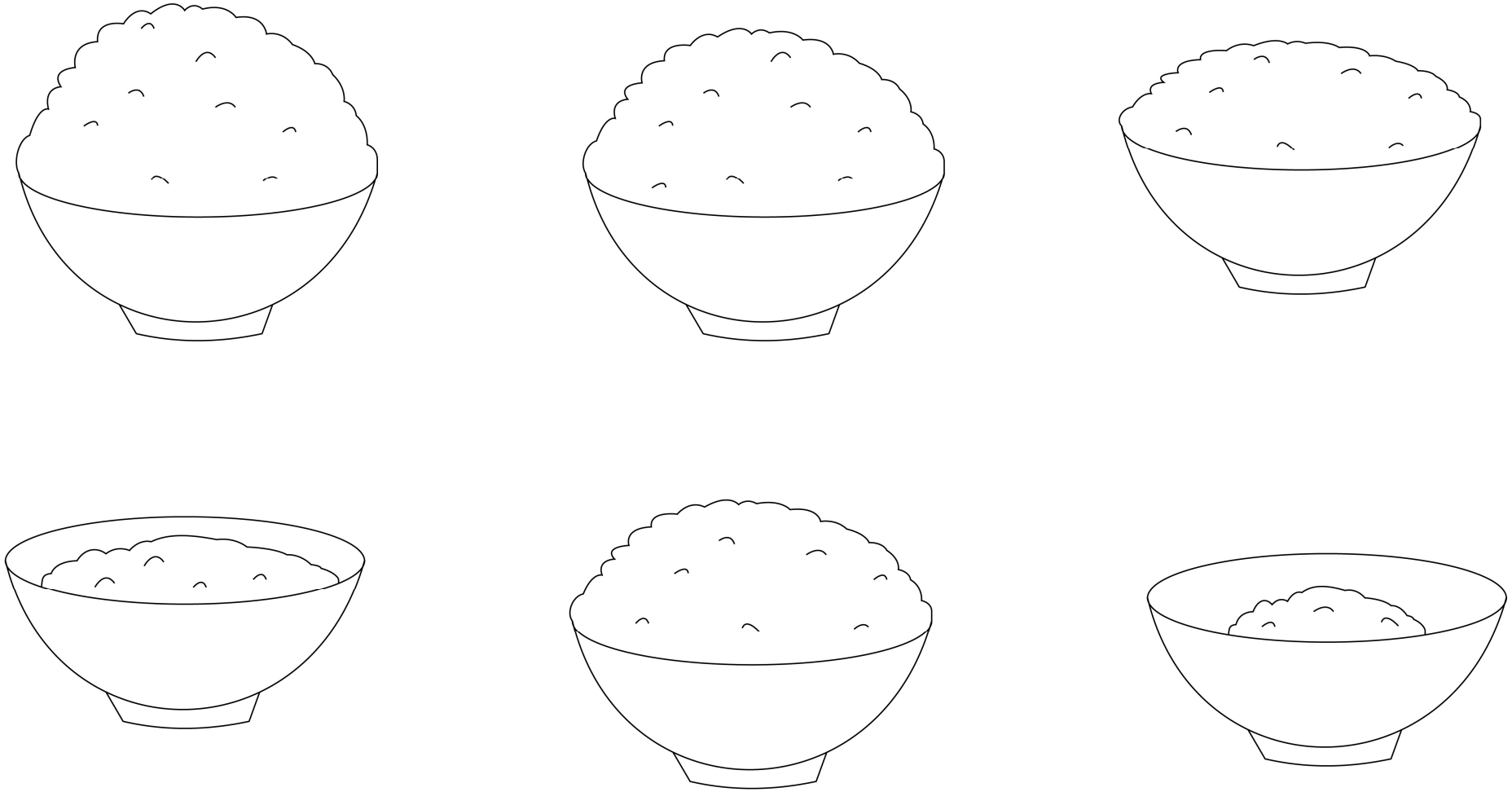

- ３番目に多く入っているお茶碗に青い丸をつけましょう。

 ©慶楓会 / 株式会社CH kids　本紙の複製、電子化、紙媒体や電子媒体への掲載、他者への譲渡、その他の頒布行為ならびに会員外の方の使用を固く禁じます。

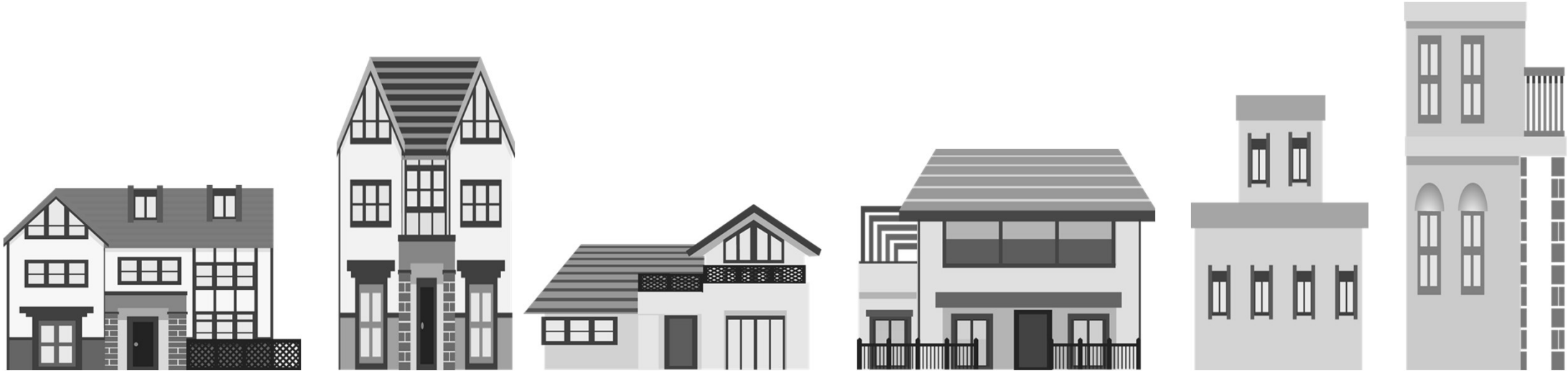

- ４番目に高い家に丸をつけましょう。
- ２番目に低い家に三角をつけましょう。

 ©慶楓会 / 株式会社CH kids　本紙の複製、電子化、紙媒体や電子媒体への掲載、他者への譲渡、その他の頒布行為ならびに会員外の方の使用を固く禁じます。

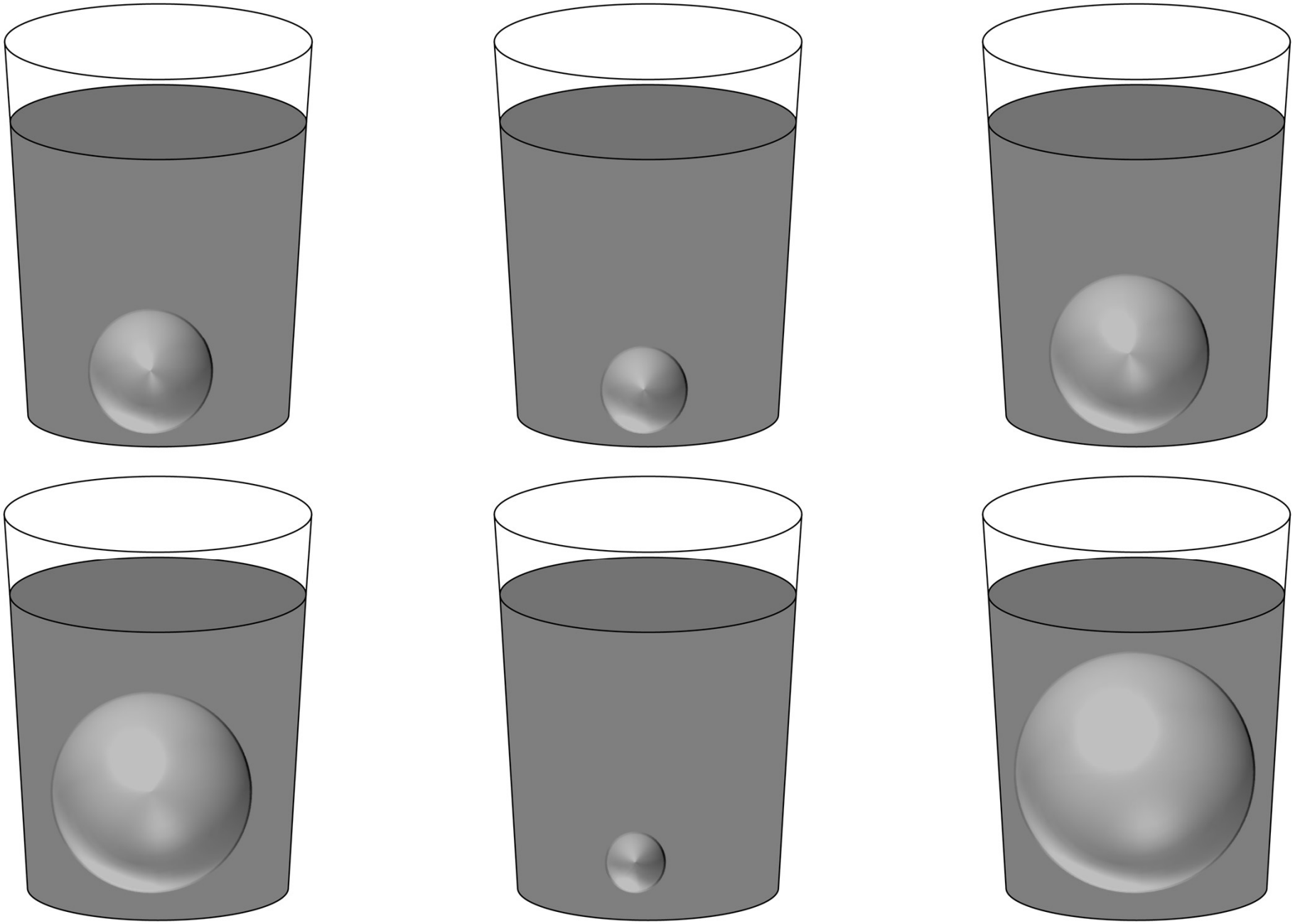

- 水の入ったコップの中に大きさの違う球を沈めたら、下のようになりました。水の量が一番多いコップに丸、一番少ないコップに三角を描きましょう。

 ©慶楓会 / 株式会社CH kids　本紙の複製、電子化、紙媒体や電子媒体への掲載、他者への譲渡、その他の頒布行為ならびに会員外の方の使用を固く禁じます。

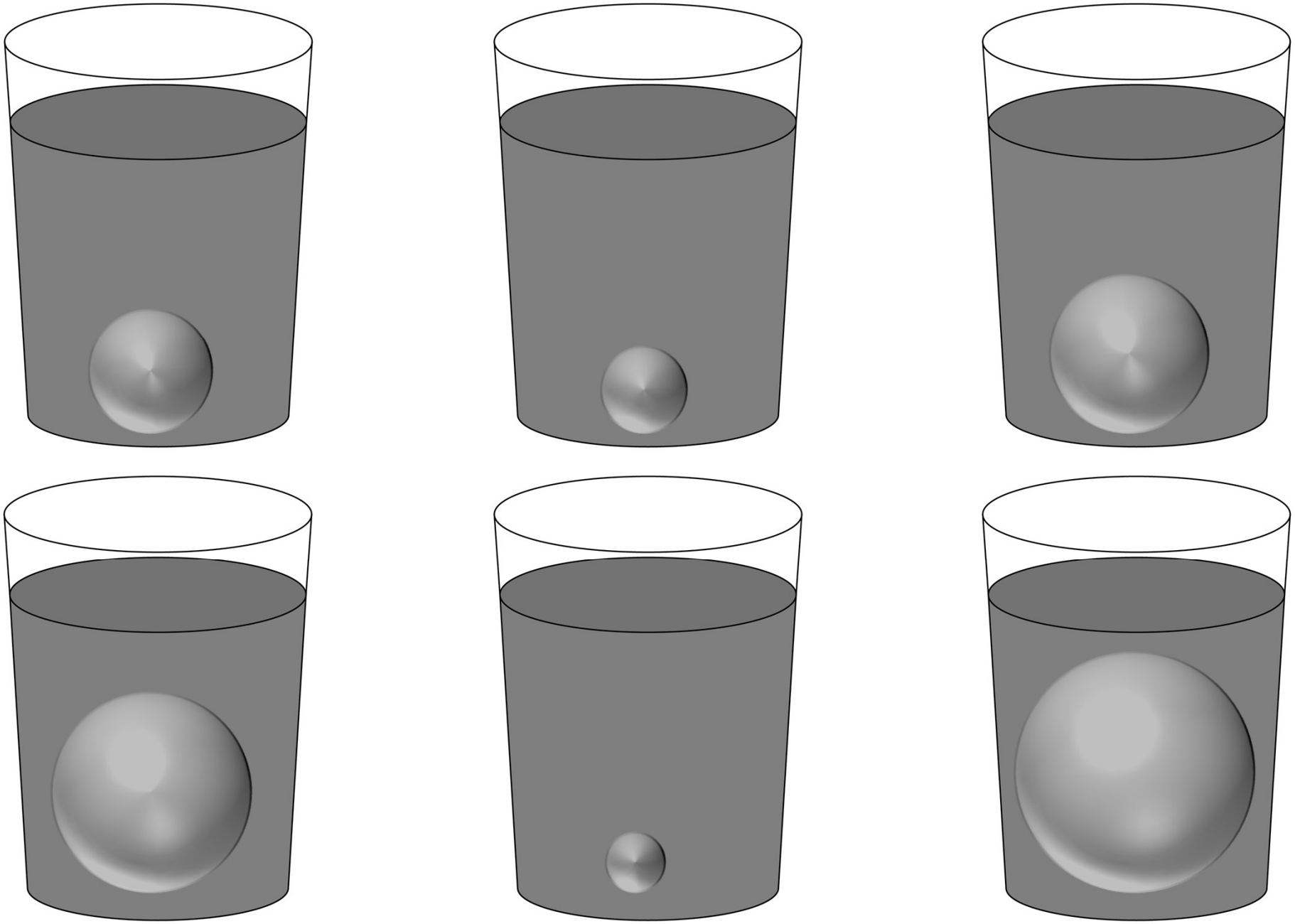

- 水の入ったコップの中に大きさの違う球を沈めたら、下のようになりました。水の量が二番目に多いコップに丸、三番目に少ないコップに三角を描きましょう。

 ©慶楓会 / 株式会社CH kids　本紙の複製、電子化、紙媒体や電子媒体への掲載、他者への譲渡、その他の頒布行為ならびに会員外の方の使用を固く禁じます。

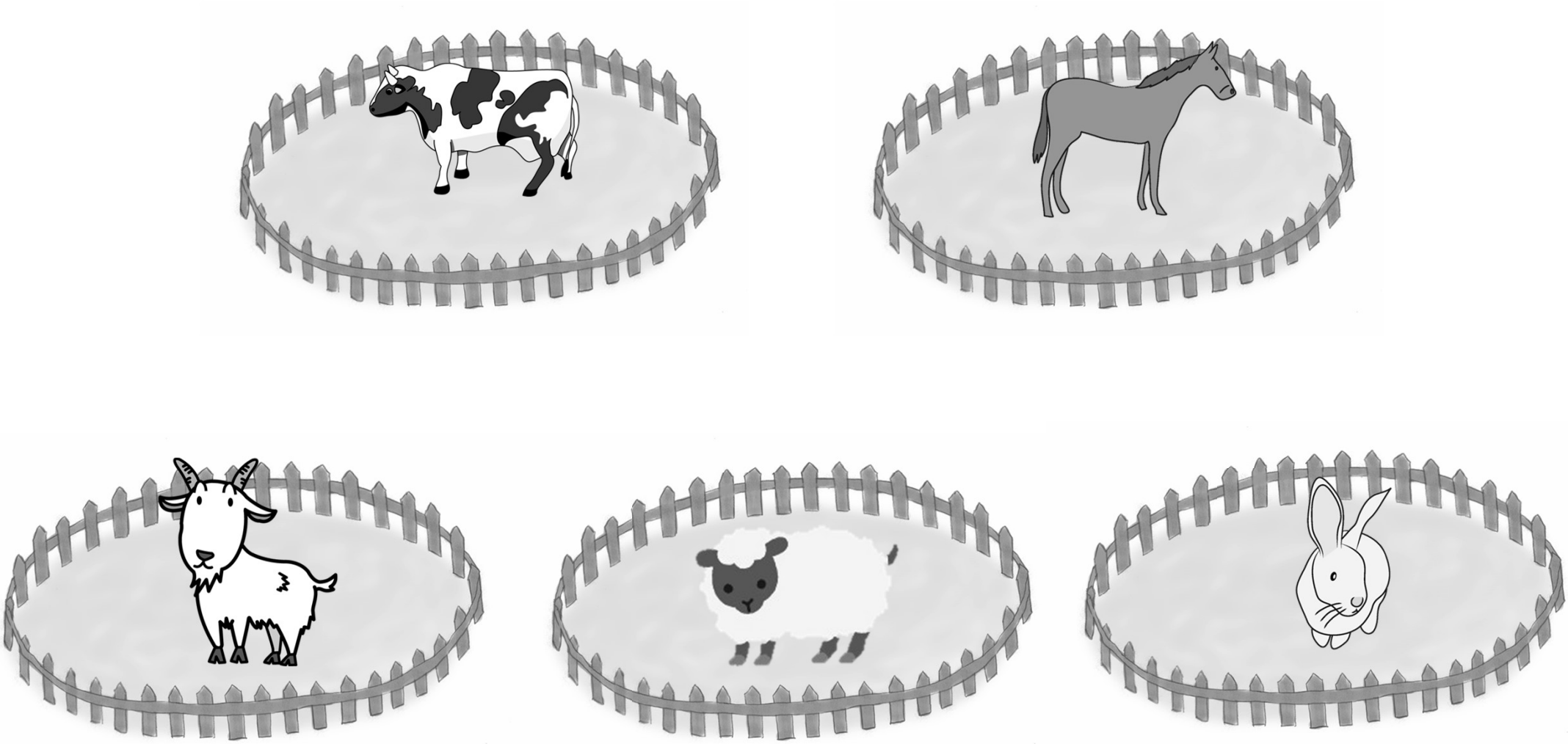

草を食べる動物が、同じ広さの柵の中に入れられています。この柵の中の草を、牛は２日で、馬は３日で、ヤギは４日で、羊は５日で、うさぎは６日で、みんな食べてしまうそうです。１日に草を食べる量が、一番多い動物に丸をつけましょう。また、二番目に少ない動物に三角をつけましょう。（cow, sheep）

©慶楓会 / 株式会社CH kids　本紙の複製、電子化、紙媒体や電子媒体への掲載、他者への譲渡、その他の頒布行為ならびに会員外の方の使用を固く禁じます。

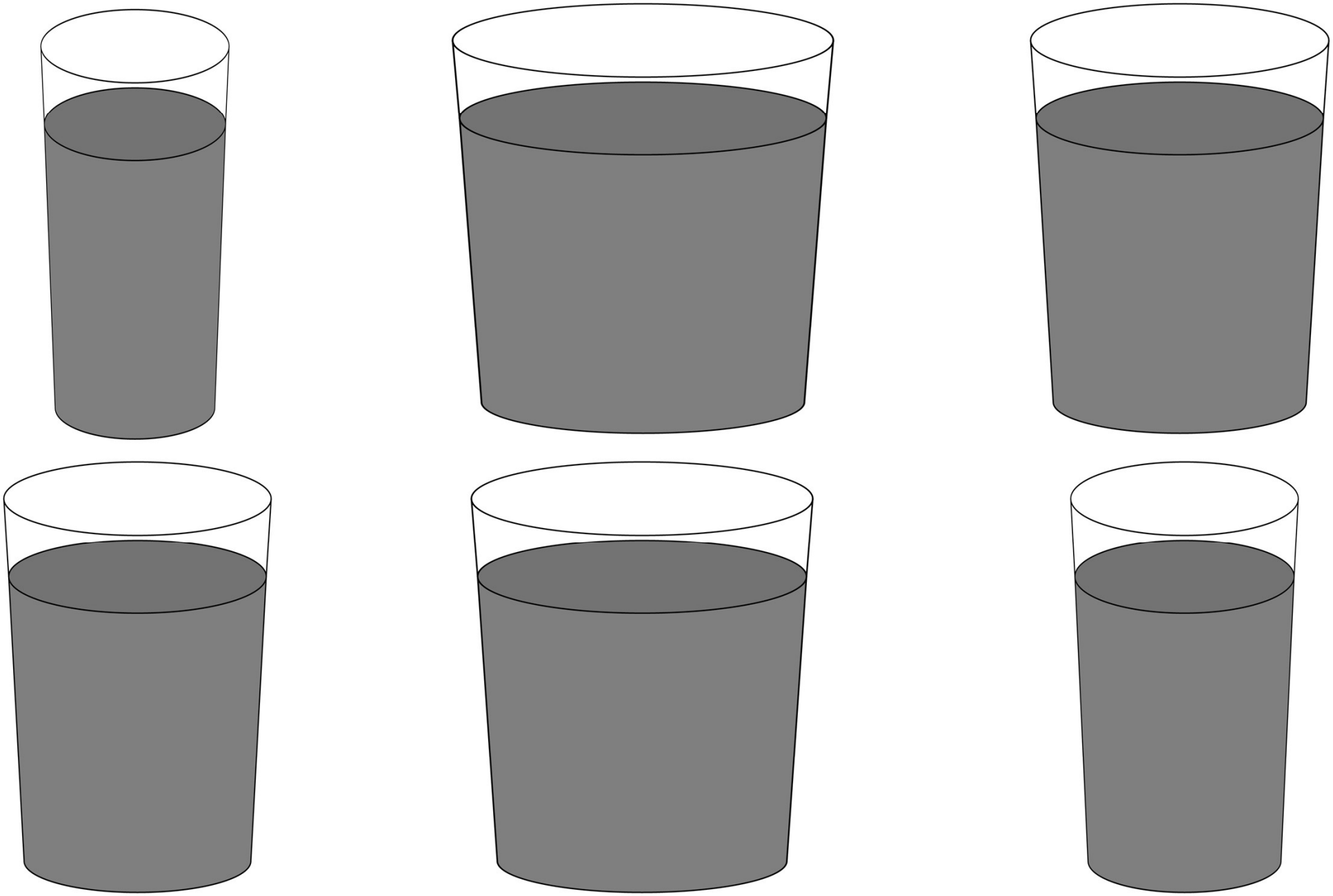

- 水の量が二番目に多いコップに丸、三番目に少ないコップに三角を描きましょう。

 ©慶楓会 / 株式会社CH kids　本紙の複製、電子化、紙媒体や電子媒体への掲載、他者への譲渡、その他の頒布行為ならびに会員外の方の使用を固く禁じます。

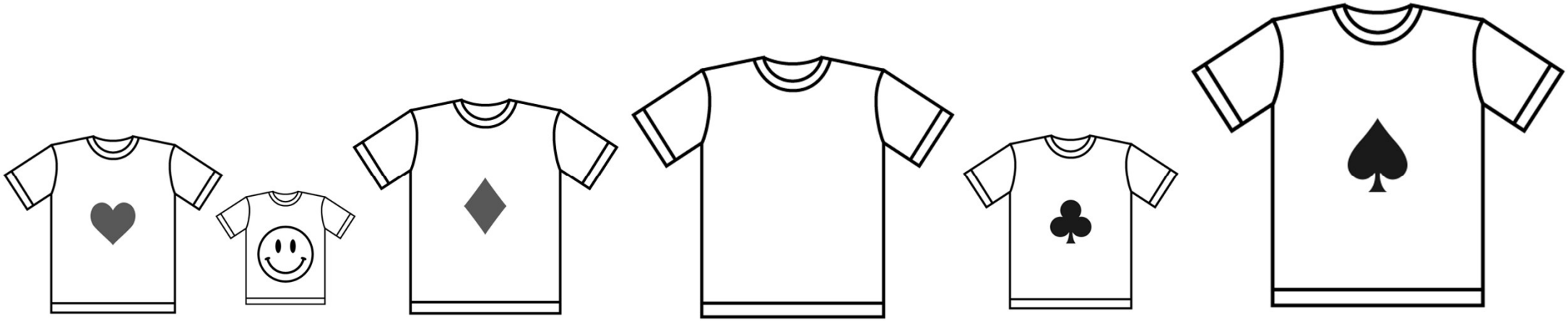

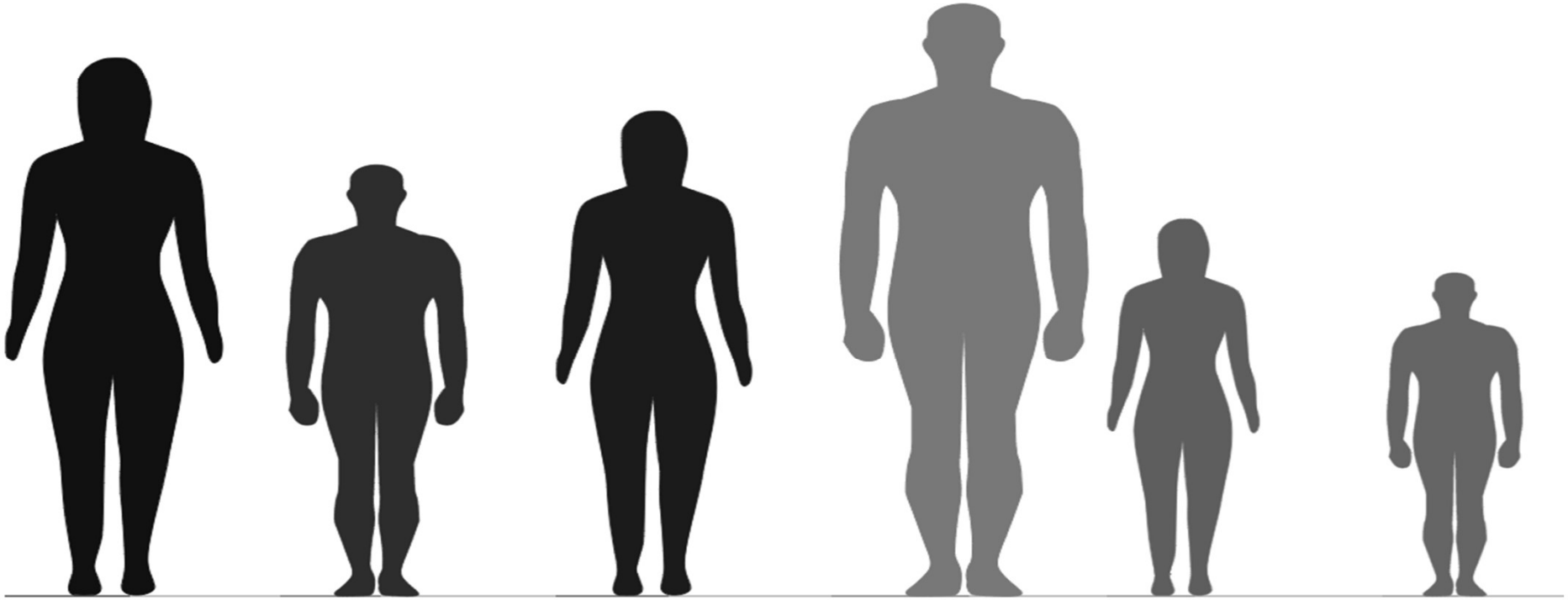

大きさの違うシャツがあるので、それぞれ体の大きさに合ったシャツをプレゼントします。ハートのシャツをプレゼントするとよい人に丸、マークがないシャツをプレゼントすると良い人に三角を描きましょう。

 ©慶楓会 / 株式会社CH kids　本紙の複製、電子化、紙媒体や電子媒体への掲載、他者への譲渡、その他の頒布行為ならびに会員外の方の使用を固く禁じます。

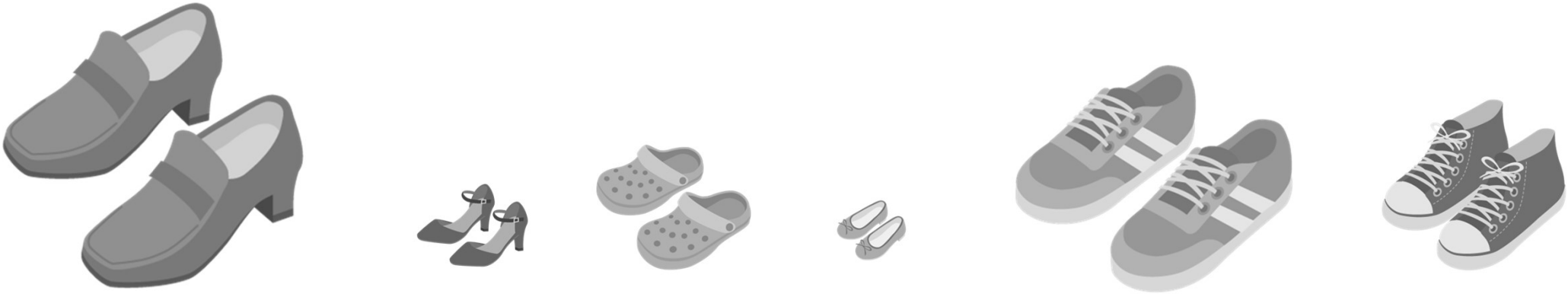

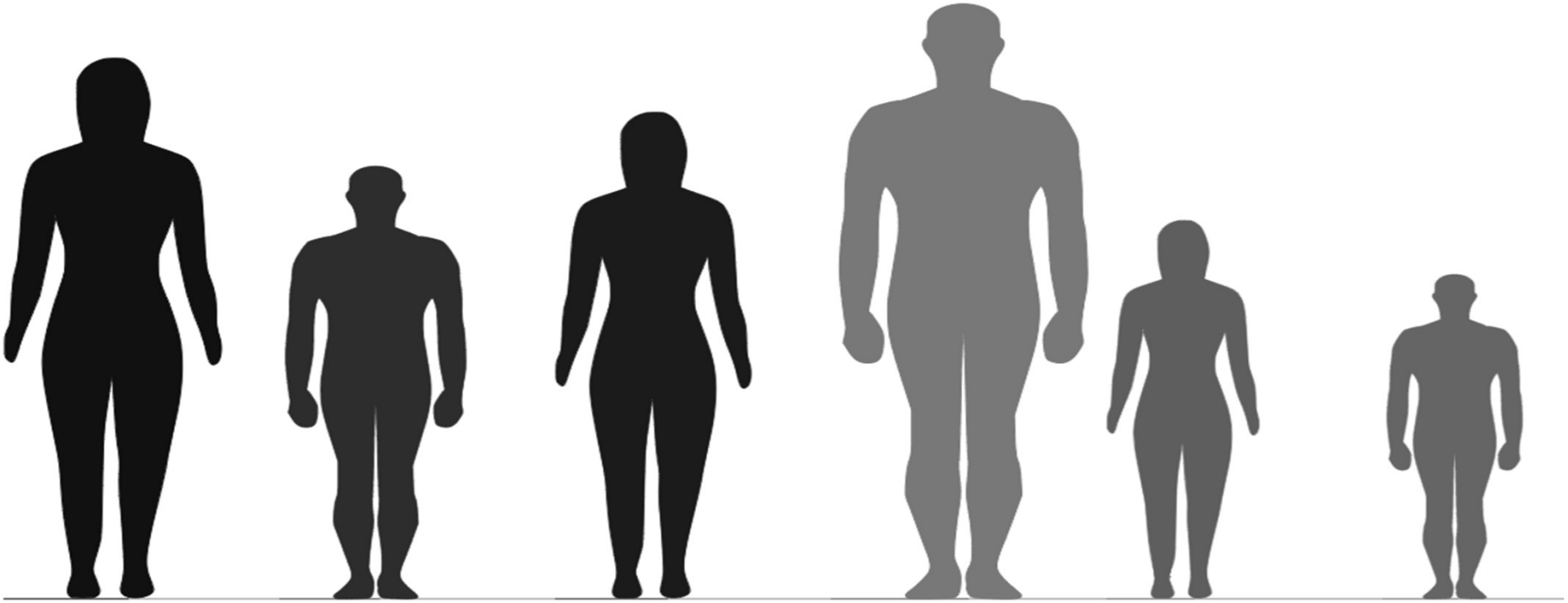

大きさの違う靴があるので、それぞれ体の大きさに合った靴をプレゼントします。革靴をプレゼントするとよい人に丸、サンダルをプレゼントすると良い人に三角を描きましょう。

 ©慶楓会 / 株式会社CH kids　本紙の複製、電子化、紙媒体や電子媒体への掲載、他者への譲渡、その他の頒布行為ならびに会員外の方の使用を固く禁じます。

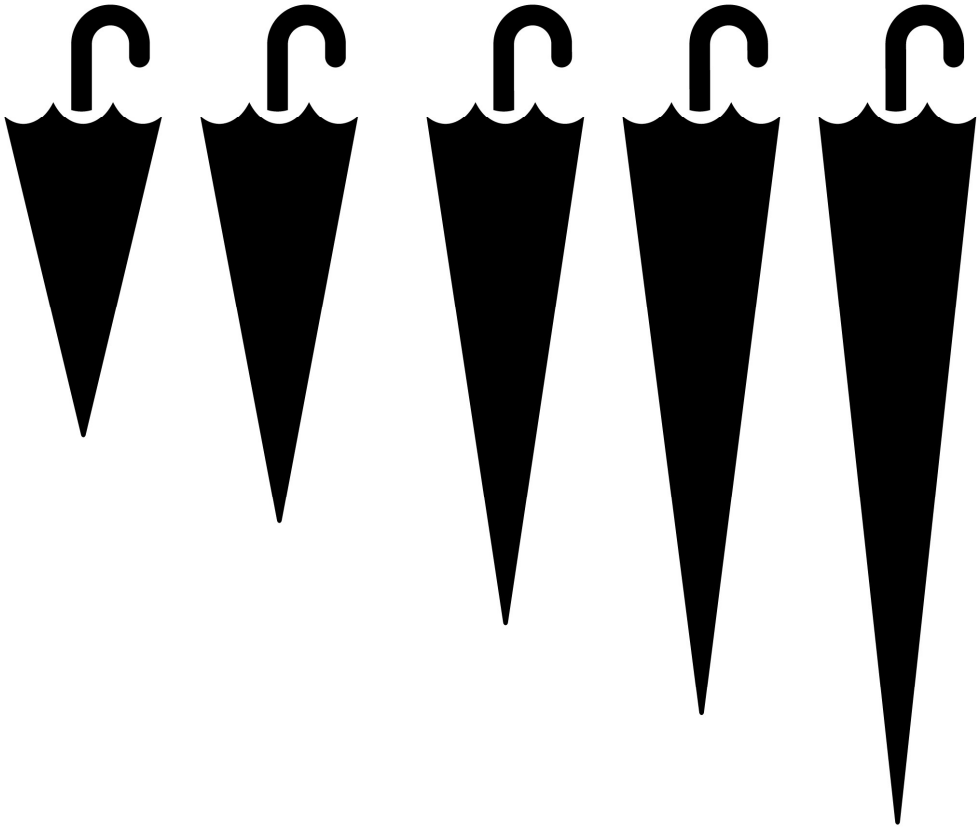

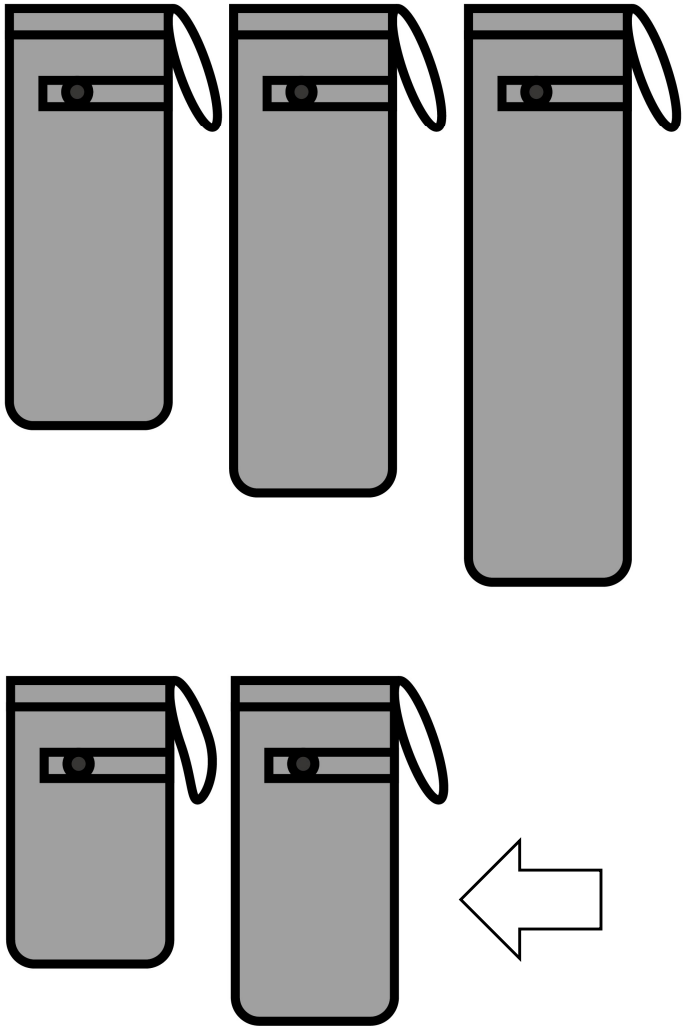

いろいろな長さの傘と傘袋があります。どの傘をどの袋に入れればちょうど良いでしょうか。矢印の傘袋に入れると良い傘に、丸をつけましょう。

 ©慶楓会 / 株式会社CH kids　本紙の複製、電子化、紙媒体や電子媒体への掲載、他者への譲渡、その他の頒布行為ならびに会員外の方の使用を固く禁じます。

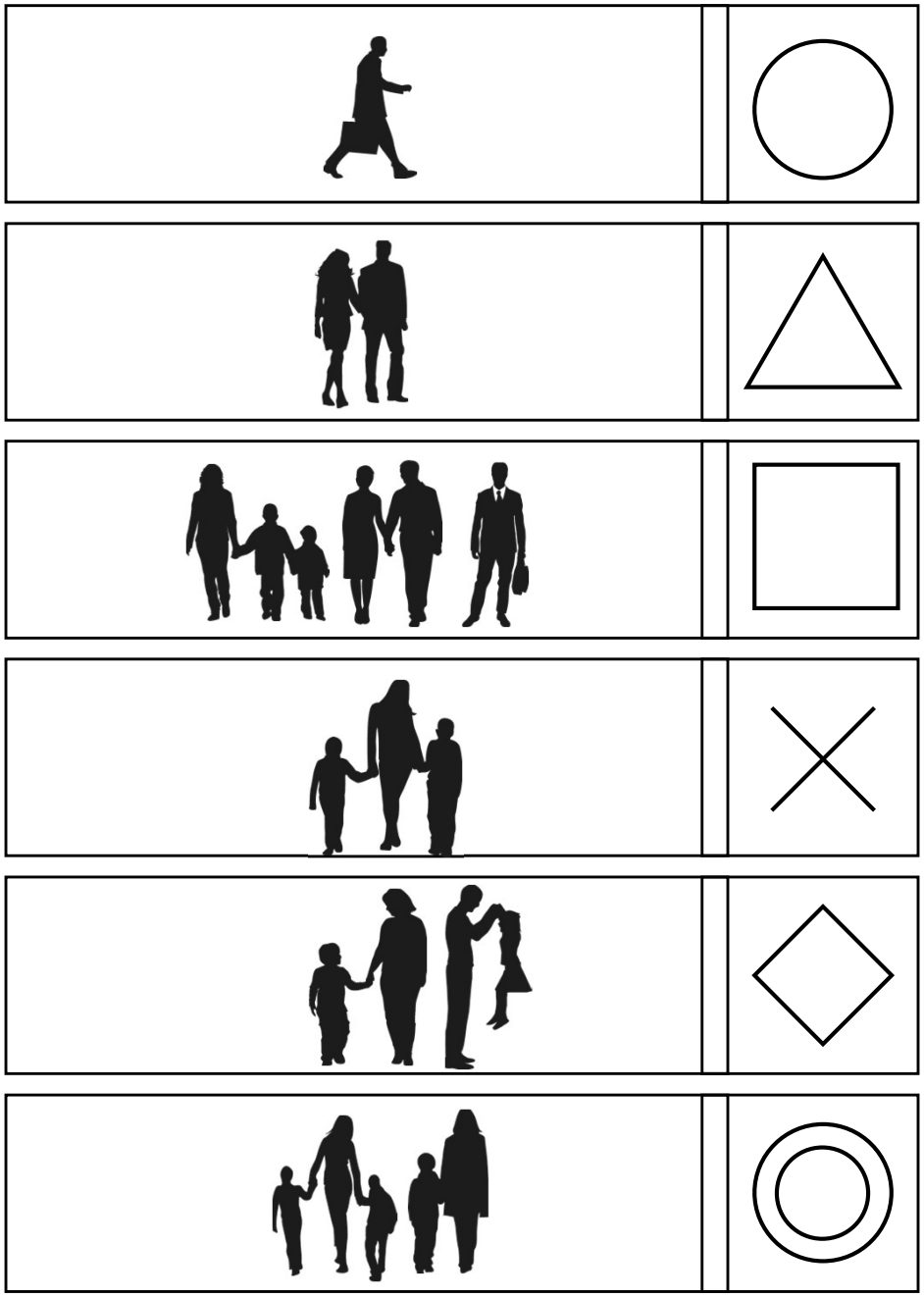

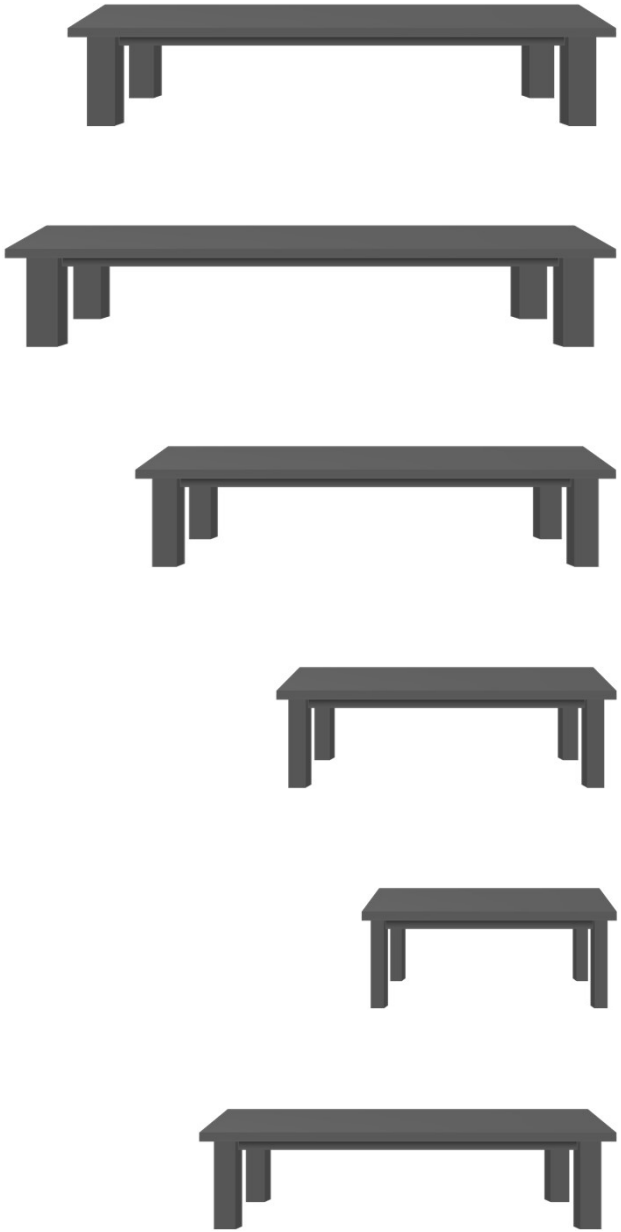

いろいろな人数のグループがあります。それぞれ、どのベンチに座ればちょうど良いですか。
そのグループの印を、ベンチにつけましょう。

小受A-3 順対応　©慶楓会 / 株式会社CH kids　本紙の複製、電子化、紙媒体や電子媒体への掲載、他者への譲渡、その他の頒布行為ならびに会員外の方の使用を固く禁じます。

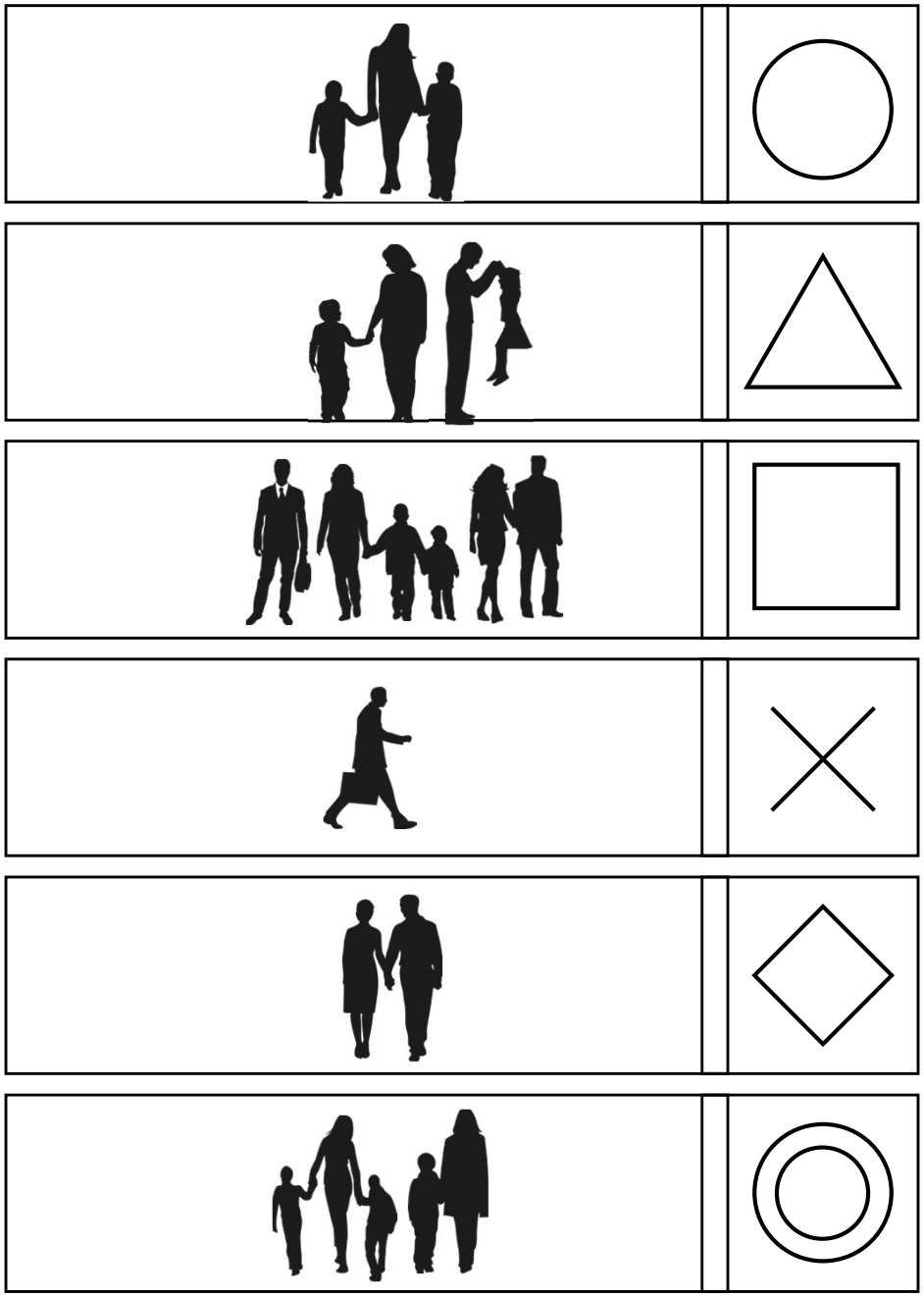

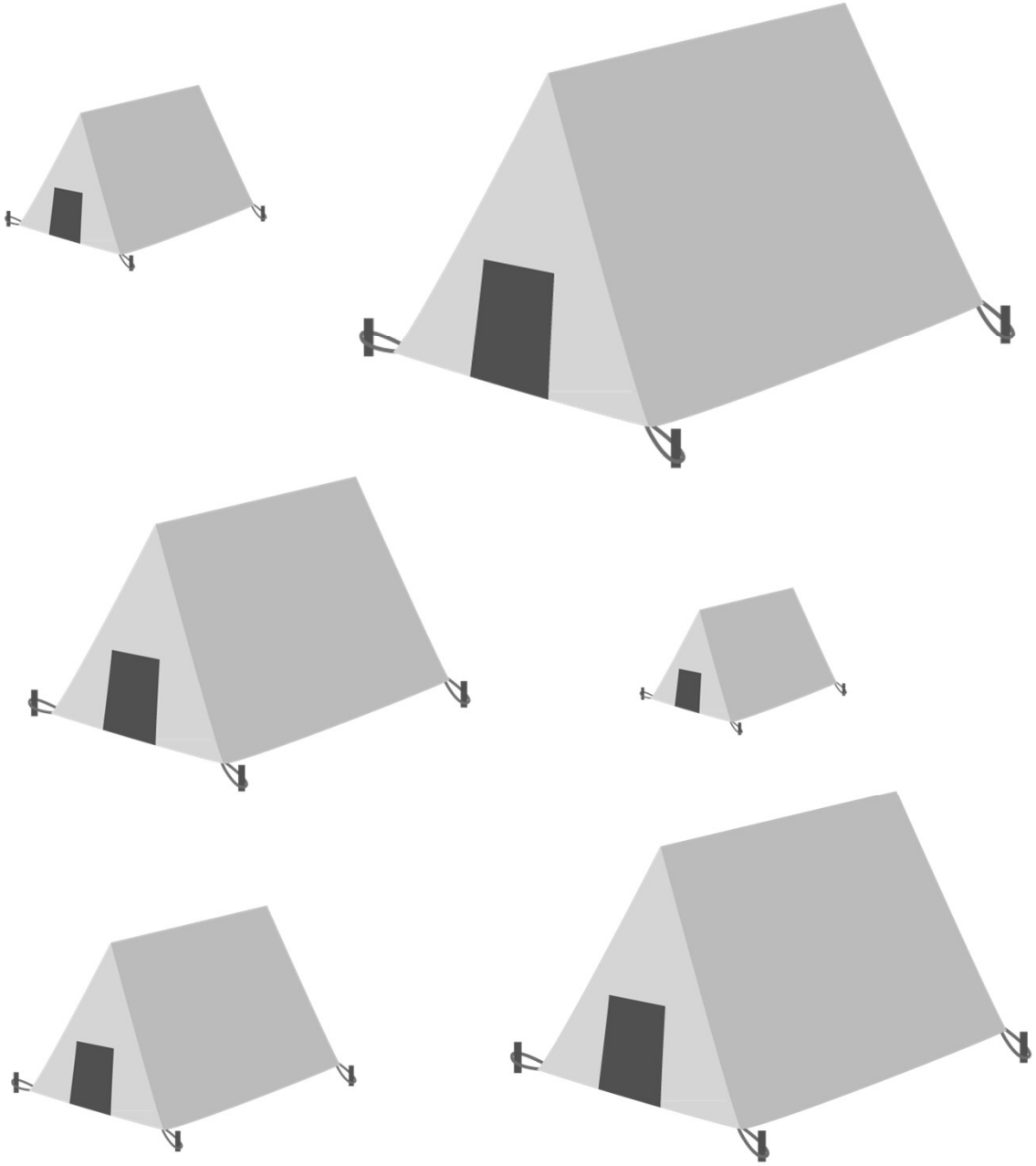

いろいろな人数のグループがあります。それぞれ、どのテントに泊まればちょうど良いですか。
そのグループの印を、テントにつけましょう。

 ©慶楓会 / 株式会社CH kids　本紙の複製、電子化、紙媒体や電子媒体への掲載、他者への譲渡、その他の頒布行為ならびに会員外の方の使用を固く禁じます。

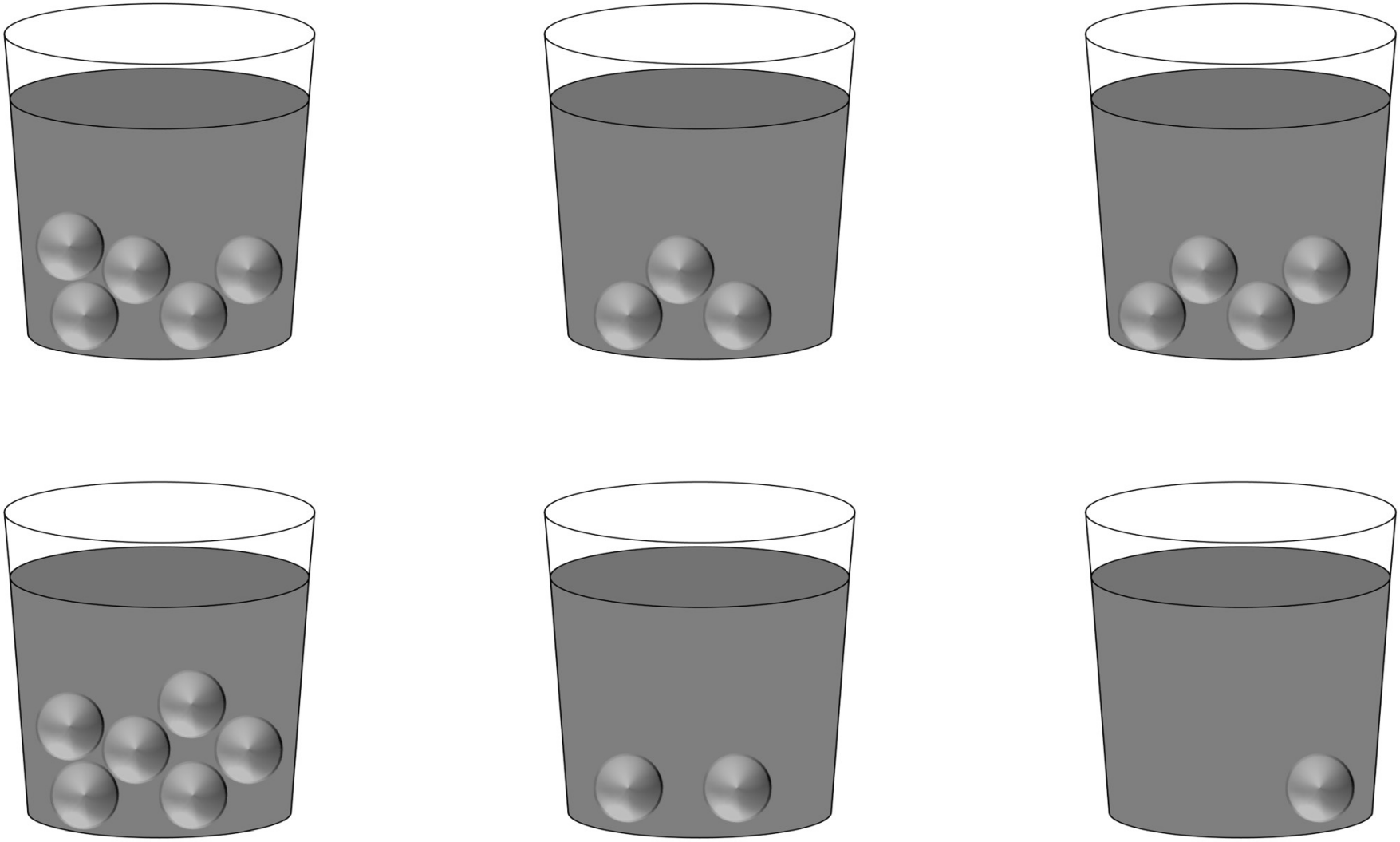

水の入ったコップの中に同じ大きさの球を違う数ずつ沈めたら、下のようになりました。水の量が二番目に多いコップに丸、三番目に少ないコップに三角を描きましょう。

©慶楓会 / 株式会社CH kids　本紙の複製、電子化、紙媒体や電子媒体への掲載、他者への譲渡、その他の頒布行為ならびに会員外の方の使用を固く禁じます。

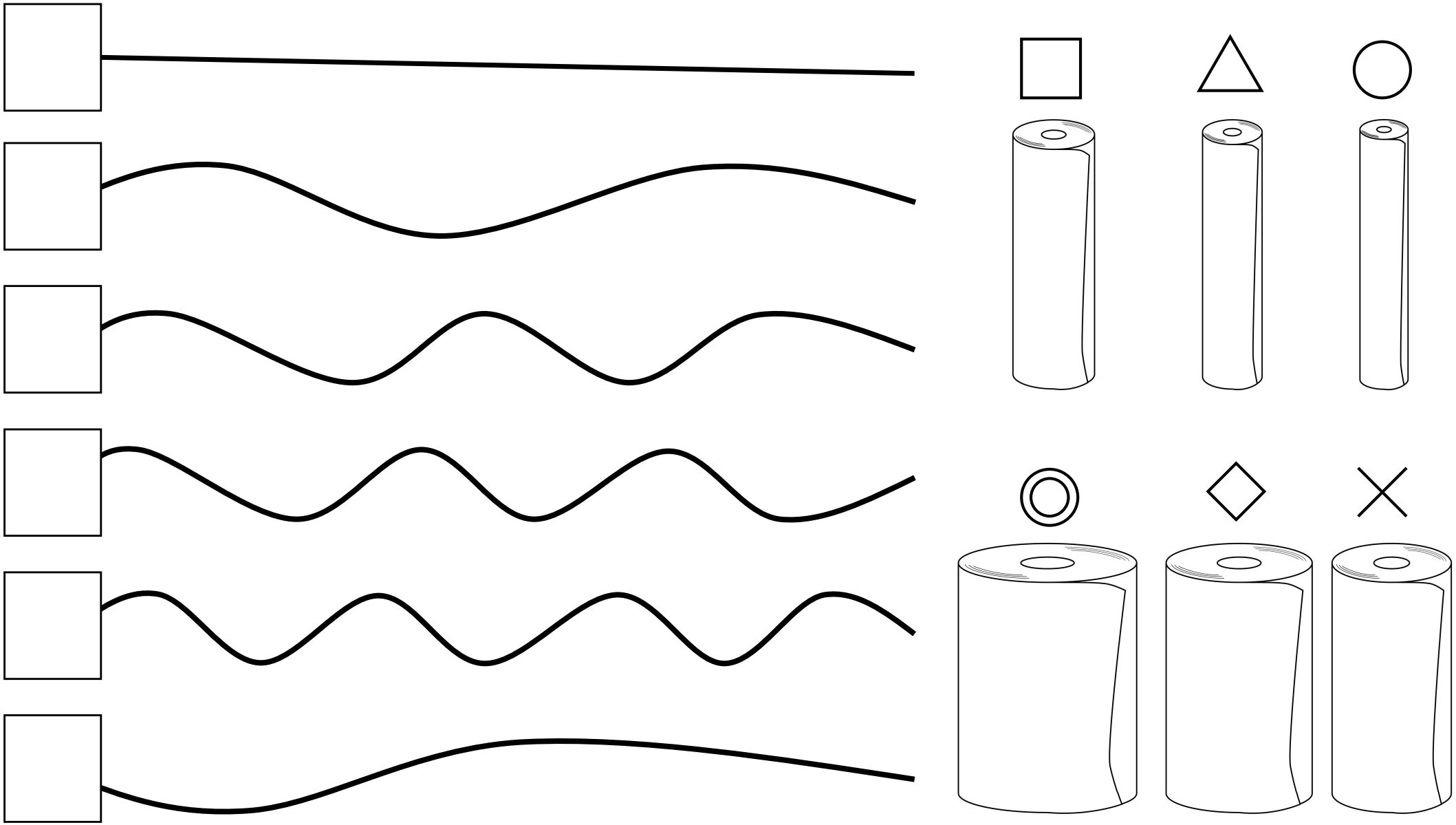

左にある紐を使って、右にある紙の筒を巻いて留めようと思います。細い筒には短い紐、太い筒には長い紐で留めるなら、どの紐でどの筒を留めれば良いでしょうか、筒の上にある形を、その紐の横の部屋に描きましょう。

 ©慶楓会 / 株式会社CH kids　本紙の複製、電子化、紙媒体や電子媒体への掲載、他者への譲渡、その他の頒布行為ならびに会員外の方の使用を固く禁じます。

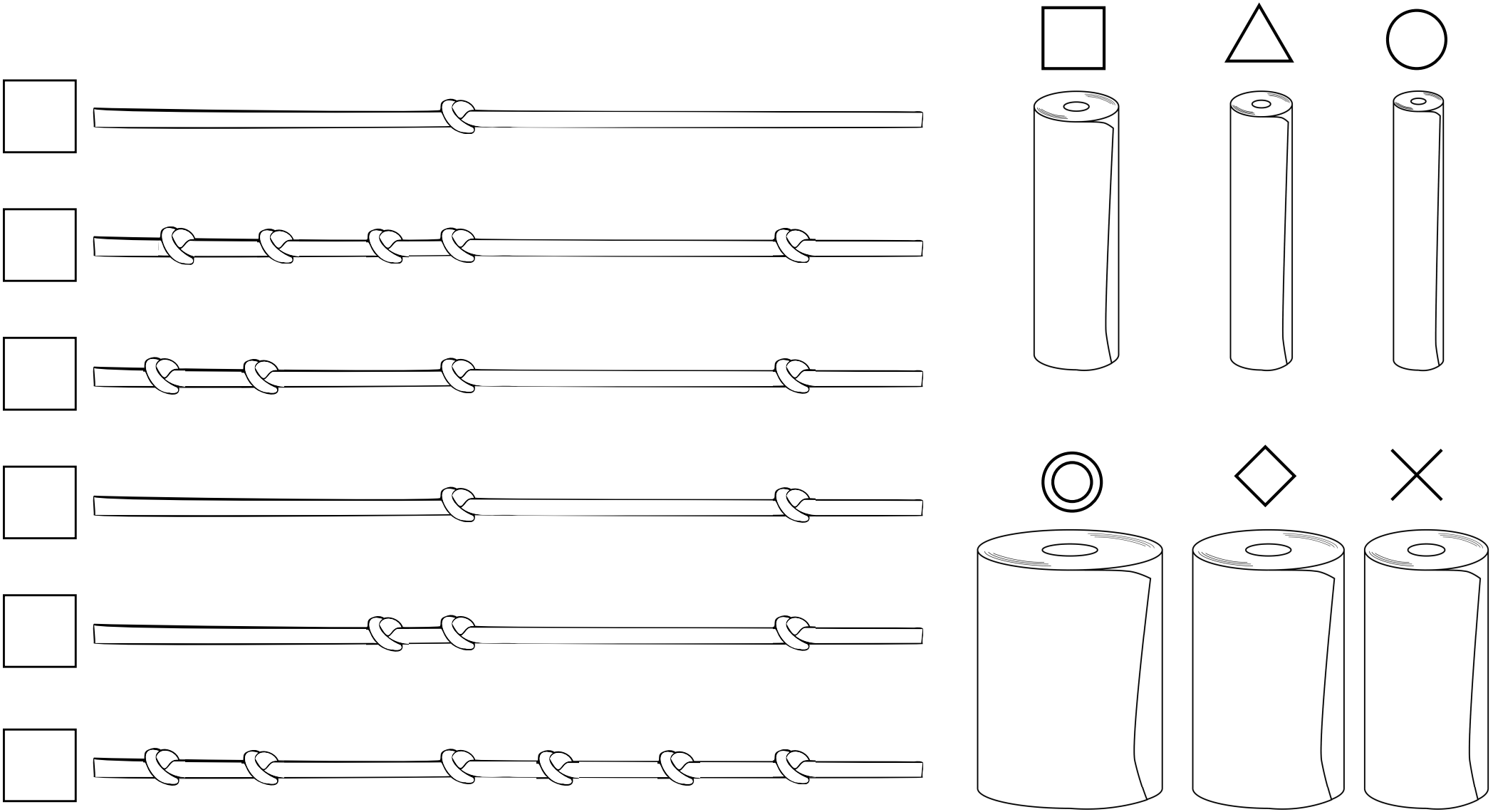

左にある紐の結び目をほどいてから、右にある紙の筒を巻いて留めようと思います。細い筒には短い紐、太い筒には長い紐で留めるなら、どの紐でどの筒を留めれば良いでしょうか、筒の上にある形を、その紐の横の部屋に描きましょう。

 ©慶楓会 / 株式会社CH kids　本紙の複製、電子化、紙媒体や電子媒体への掲載、他者への譲渡、その他の頒布行為ならびに会員外の方の使用を固く禁じます。

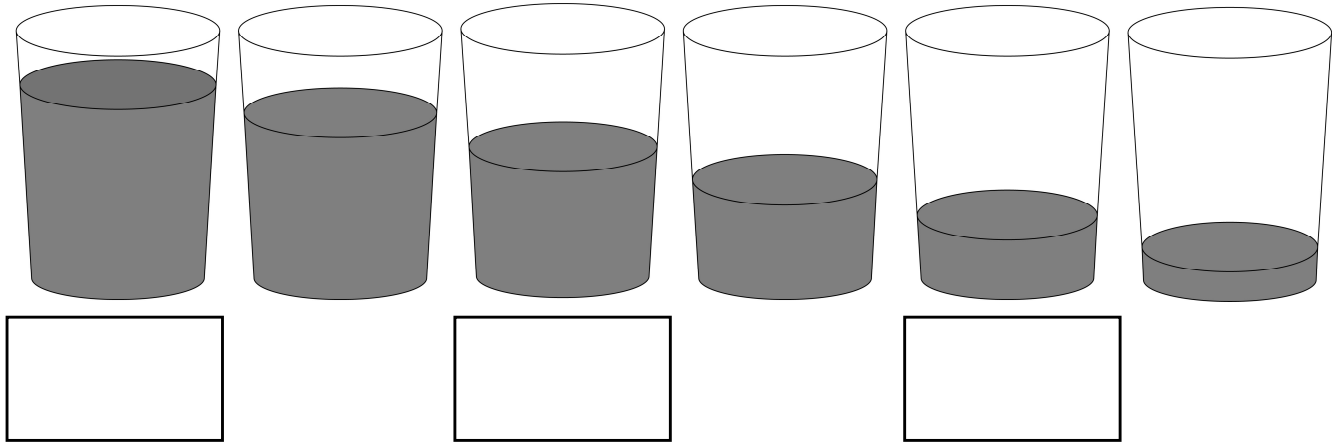

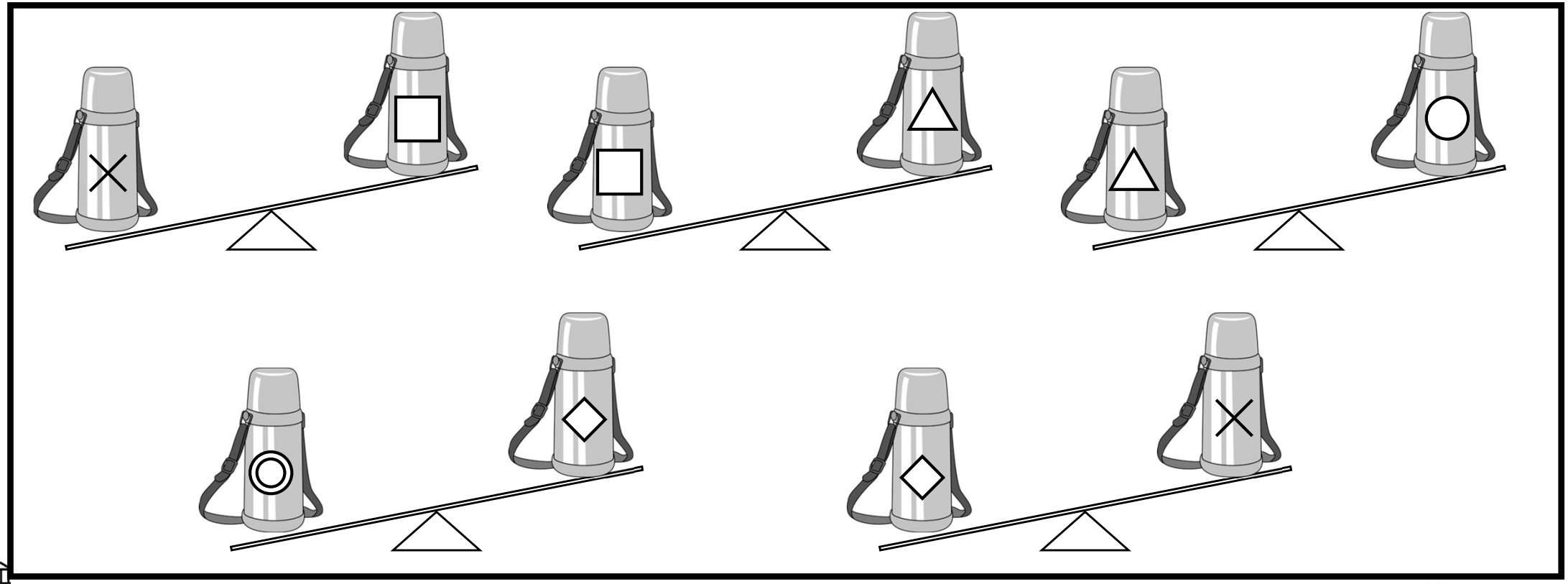

６つの同じ水筒に、それぞれ丸、三角、四角、×、菱形、二重丸の印がついています。水筒には、ちがう量の水が入っていて、シーソーに載せると下のようになりました。その後、この水筒の水をコップに移すと、上のようになりました。どの水筒からどのコップに水を移したのかを考えて、コップの下にあるお部屋に、水筒の印を描きましょう。

 ©慶楓会 / 株式会社CH kids　本紙の複製、電子化、紙媒体や電子媒体への掲載、他者への譲渡、その他の頒布行為ならびに会員外の方の使用を固く禁じます。

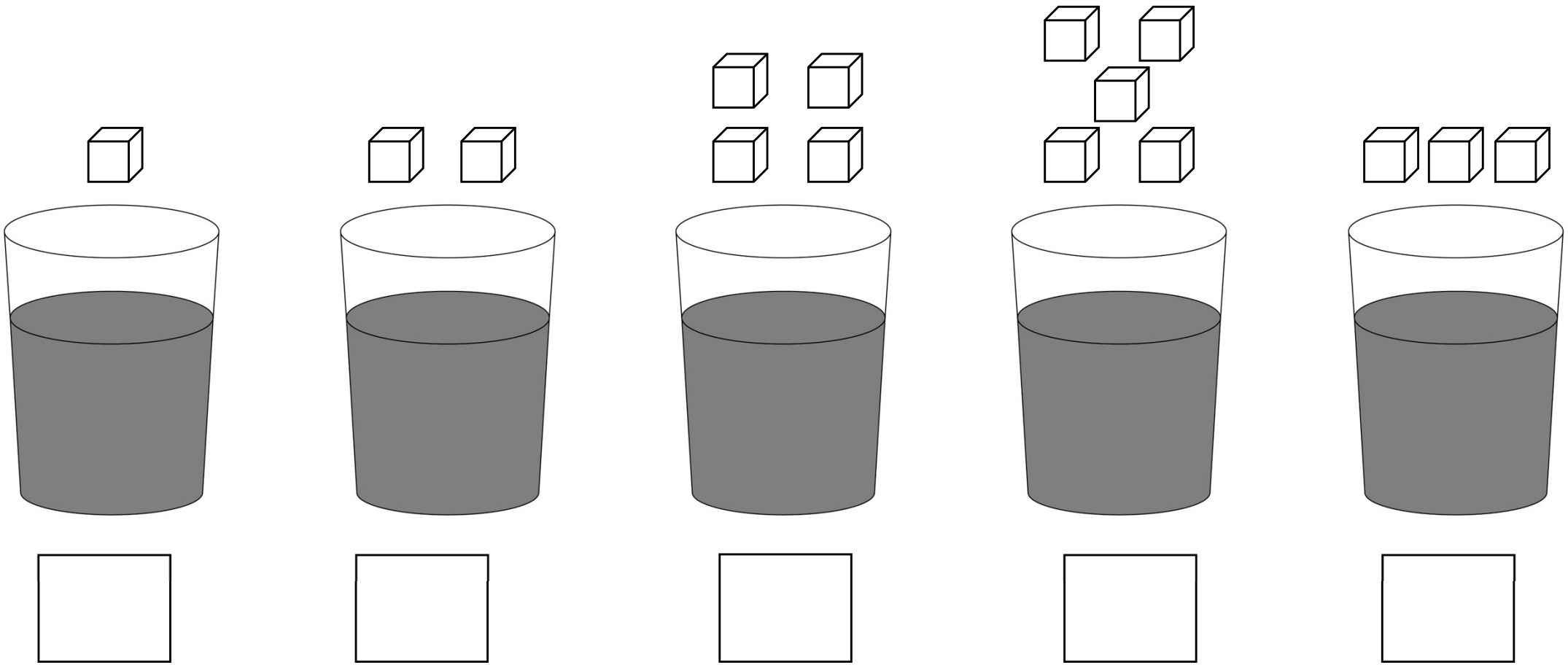

全て同じ量のお湯が入っているコップに、それぞれ違う量の角砂糖を入れて、全部溶けるまでよく混ぜました。
一番甘くなるコップのお部屋に丸、二番目に甘くなるコップのお部屋に三角、というように、甘い順に丸、三角、バツ、四角、菱形を描きましょう。

 ©慶楓会 / 株式会社CH kids　本紙の複製、電子化、紙媒体や電子媒体への掲載、他者への譲渡、その他の頒布行為ならびに会員外の方の使用を固く禁じます。

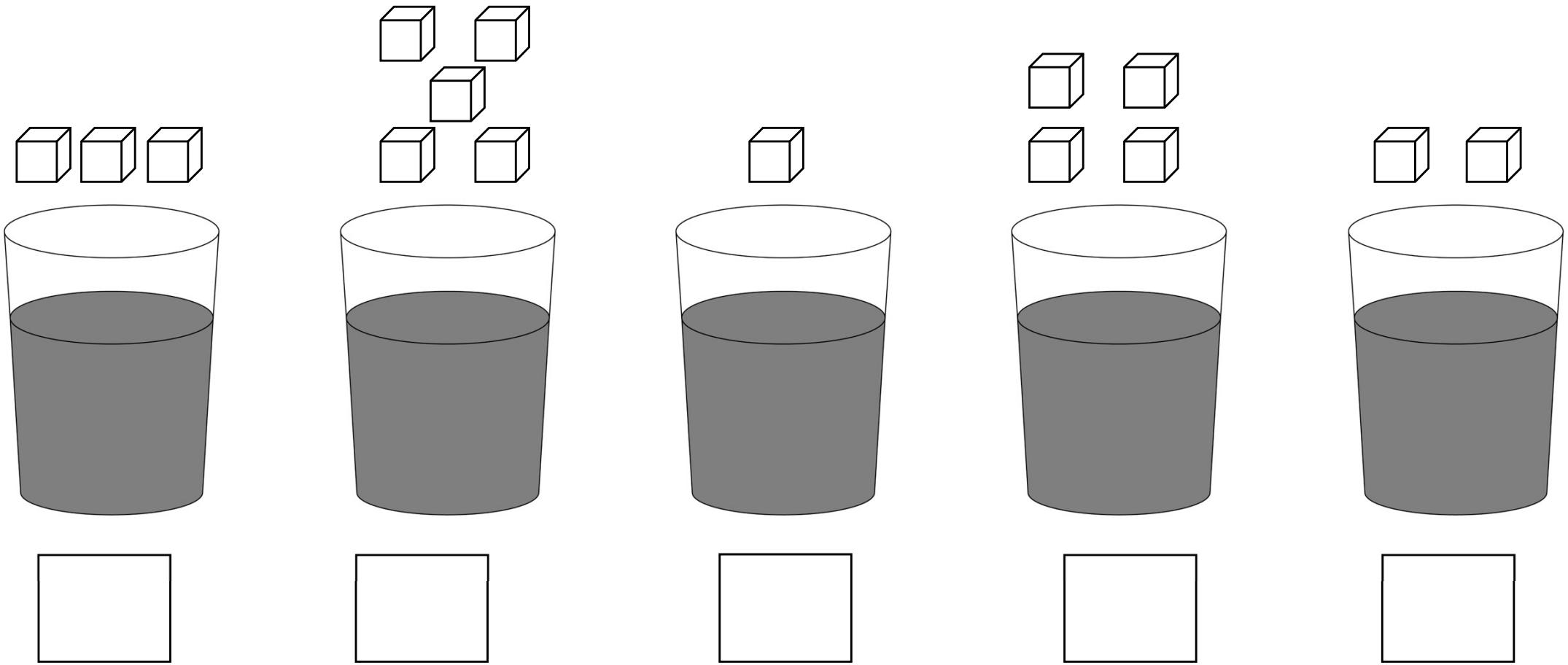

全て同じ量のお湯が入っているコップに、それぞれ違う量の角砂糖を入れて、全部溶けるまでよく混ぜました。
三番目に甘いコップのお部屋に丸、二番目に甘くないコップのお部屋に三角を描きましょう。

小受A-3 順対応　©慶楓会 / 株式会社CH kids　本紙の複製、電子化、紙媒体や電子媒体への掲載、他者への譲渡、その他の頒布行為ならびに会員外の方の使用を固く禁じます。

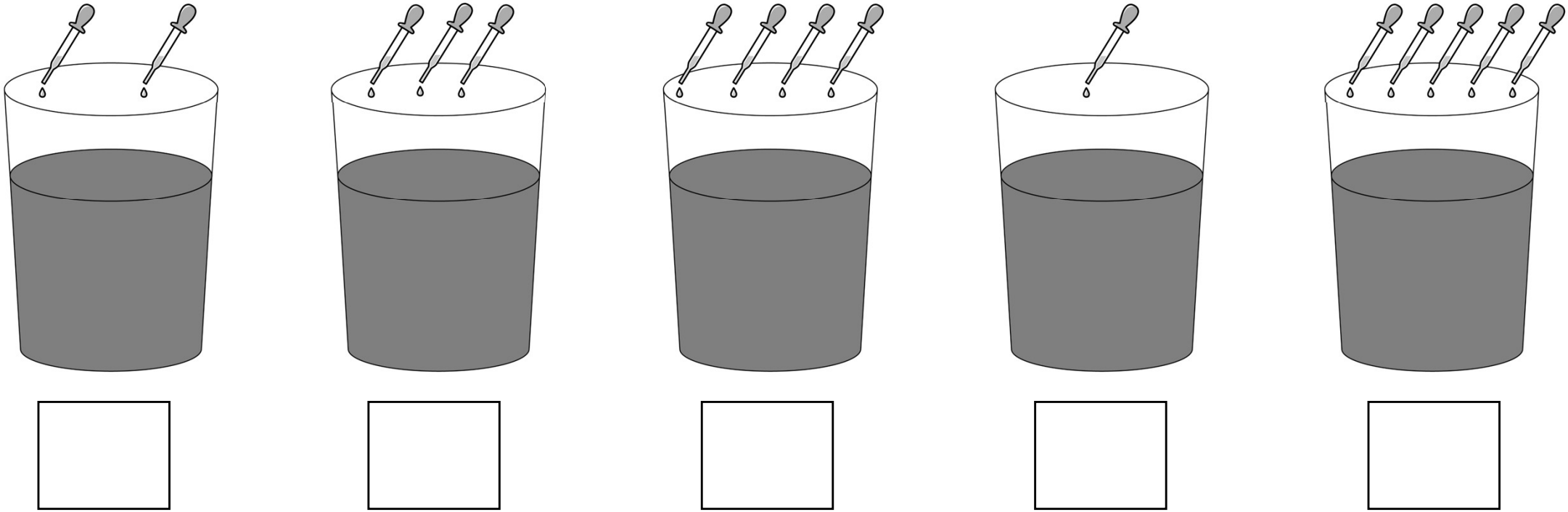

全て同じ量の水が入っているコップに、それぞれ違う量の赤い絵の具を入れて、よく混ぜました。
お水の赤い色が一番濃くなるコップのお部屋に丸、二番目に濃くなるコップのお部屋に三角、というように、色が濃くなる順に丸、三角、バツ、四角、菱形を描きましょう。

©慶楓会 / 株式会社CH kids　本紙の複製、電子化、紙媒体や電子媒体への掲載、他者への譲渡、その他の頒布行為ならびに会員外の方の使用を固く禁じます。

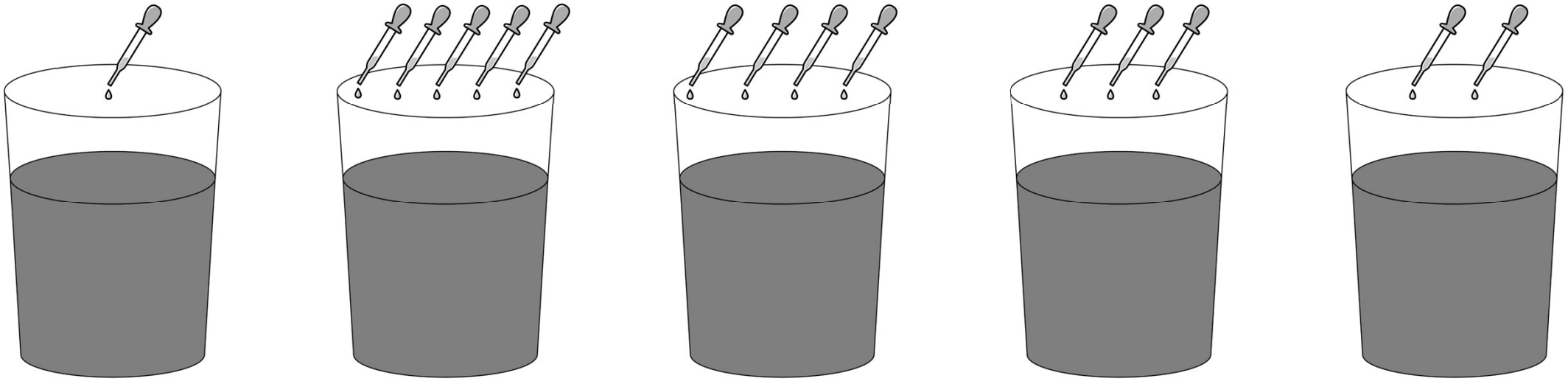

全て同じ量の水が入っているコップに、それぞれ違う量の赤い絵の具を入れて、よく混ぜました。
お水の赤い色が二番目に薄いコップのお部屋に丸、三番目に濃いコップのお部屋に三角を描きましょう。

小受A-3 順対応　©慶楓会 / 株式会社CH kids　本紙の複製、電子化、紙媒体や電子媒体への掲載、他者への譲渡、その他の頒布行為ならびに会員外の方の使用を固く禁じます。

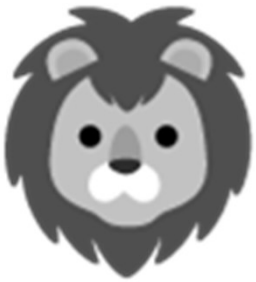

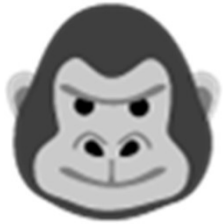

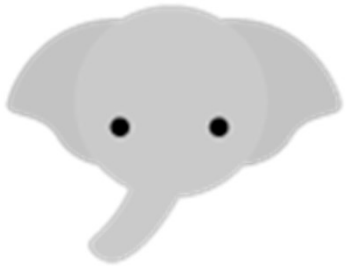

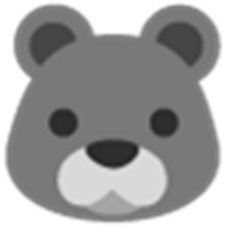

【聞き取り記憶に基づく順対応】動物たちが、体の重さ比べをしてみました。ゾウさんはみんなの中で一番重いそうです。ゴリラ君は二番目、熊さんは三番目、ライオン君は四番目の重さでした。重い順に、丸、三角、四角、×を、その動物の下のお部屋に描きましょう。

 ©慶楓会 / 株式会社CH kids　本紙の複製、電子化、紙媒体や電子媒体への掲載、他者への譲渡、その他の頒布行為ならびに会員外の方の使用を固く禁じます。

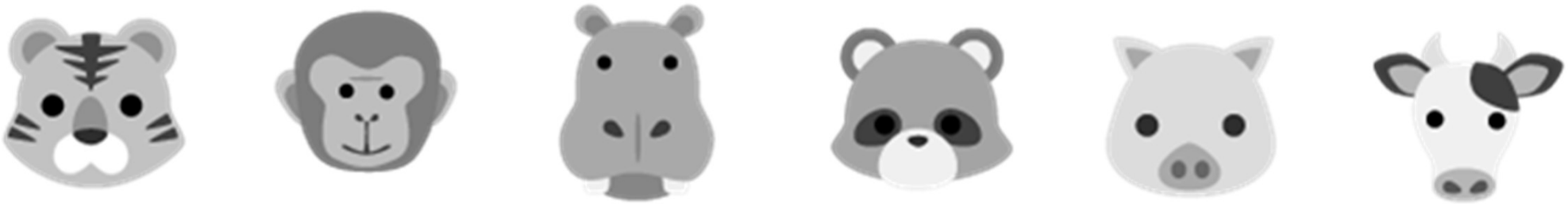

【聞き取り記憶に基づく順対応】動物たちが、体の重さ比べをしてみました。牛さんはみんなの中で一番重いそうです。カバ君は二番目、トラさんは三番目、ブタ君は四番目、タヌキさんは五番目、サル君は六番目の重さでした。重い順に、丸、三角、四角、×、二重丸、菱形を、その動物の下のお部屋に描きましょう。

 ©慶楓会 / 株式会社CH kids　本紙の複製、電子化、紙媒体や電子媒体への掲載、他者への譲渡、その他の頒布行為ならびに会員外の方の使用を固く禁じます。

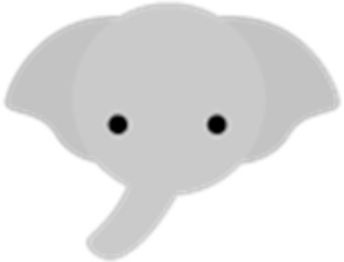

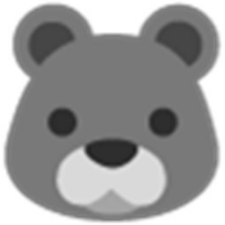

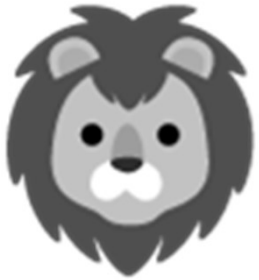

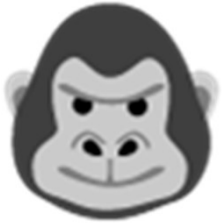

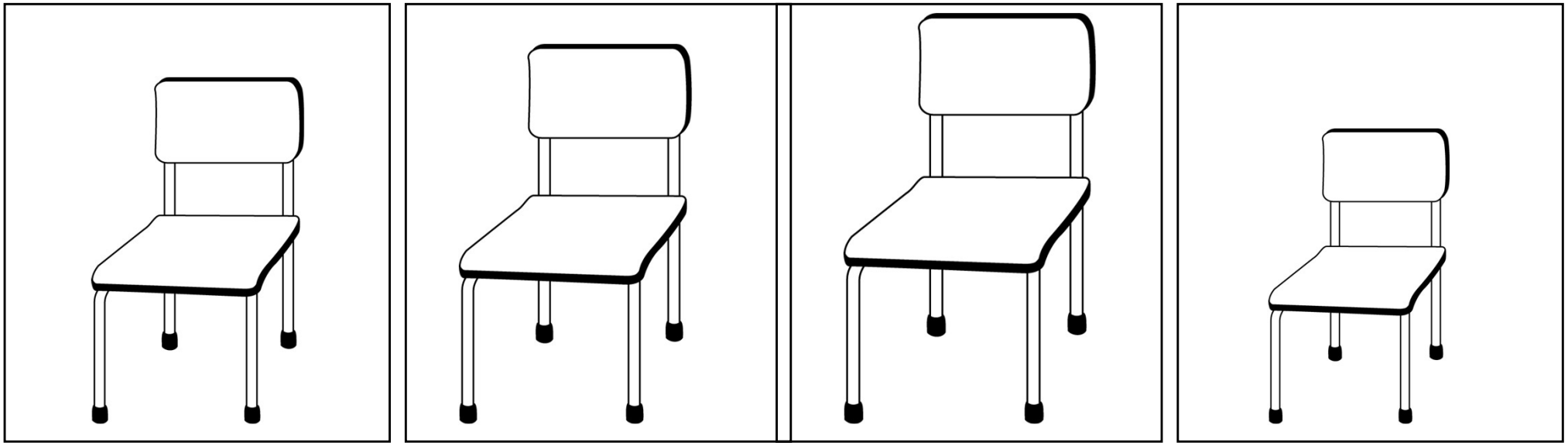

【聞き取り記憶に基づく順対応】動物たちが、体の重さ比べをしてみたら。ゾウさんはみんなの中で一番重いそうです。ゴリラ君は二番目、熊さんは三番目、ライオン君は四番目の重さでした。重い動物ほど大きい椅子に座るとすれば、それぞれの動物にちょうど良い椅子を選んで、線で繋ぎましょう。

 ©慶楓会 / 株式会社CH kids　本紙の複製、電子化、紙媒体や電子媒体への掲載、他者への譲渡、その他の頒布行為ならびに会員外の方の使用を固く禁じます。

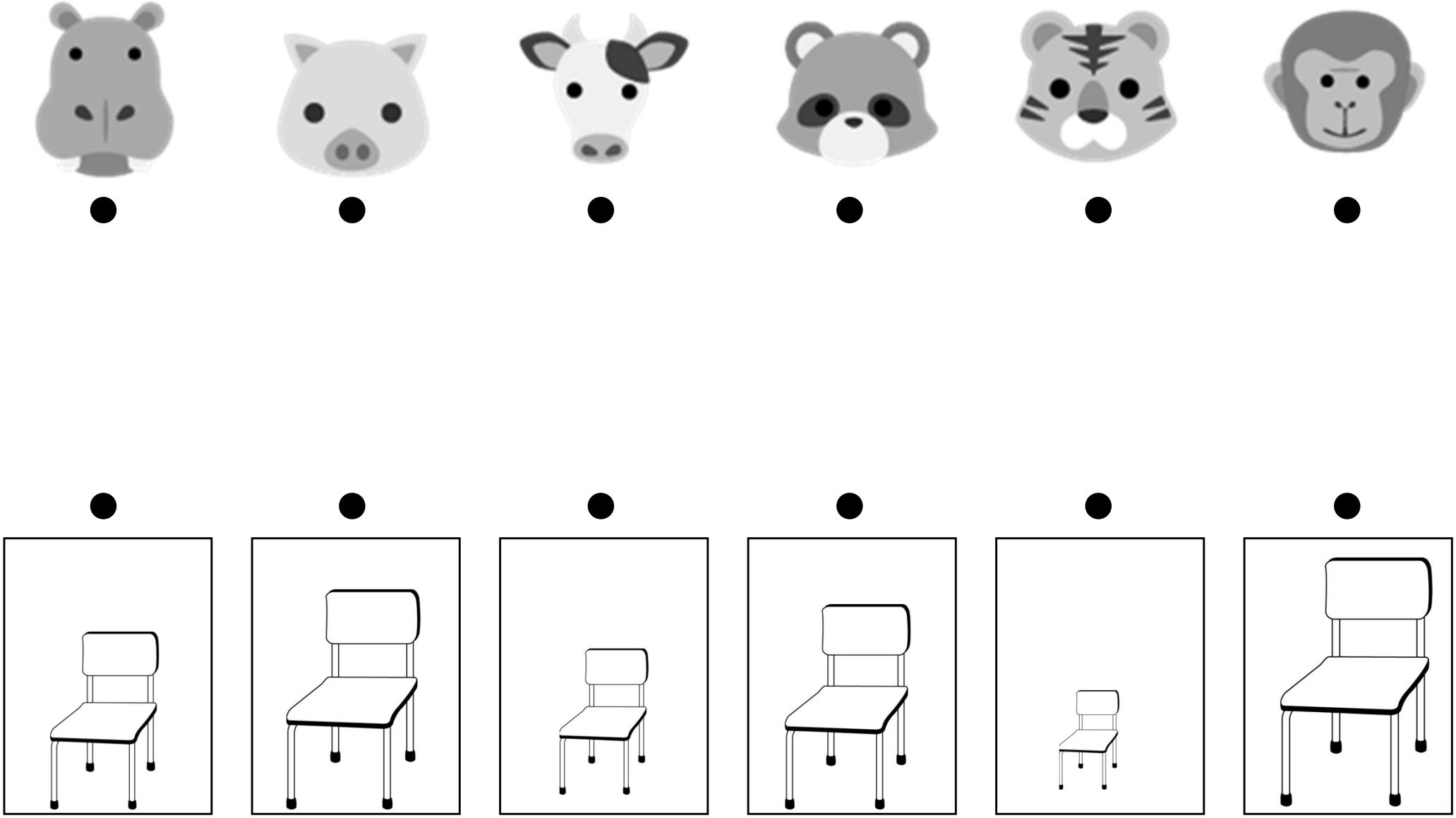

【聞き取り記憶に基づく順対応】動物たちが、体の重さ比べをしてみたら。牛さんはみんなの中で一番重いそうです。カバ君は二番目、トラさんは三番目、ブタ君は四番目、タヌキさんは五番目、サル君は六番目の重さでした。重い動物ほど大きい椅子に座るとすれば、それぞれの動物にちょうど良い椅子を選んで、線で繋ぎましょう。

 ©慶楓会 / 株式会社CH kids　本紙の複製、電子化、紙媒体や電子媒体への掲載、他者への譲渡、その他の頒布行為ならびに会員外の方の使用を固く禁じます。

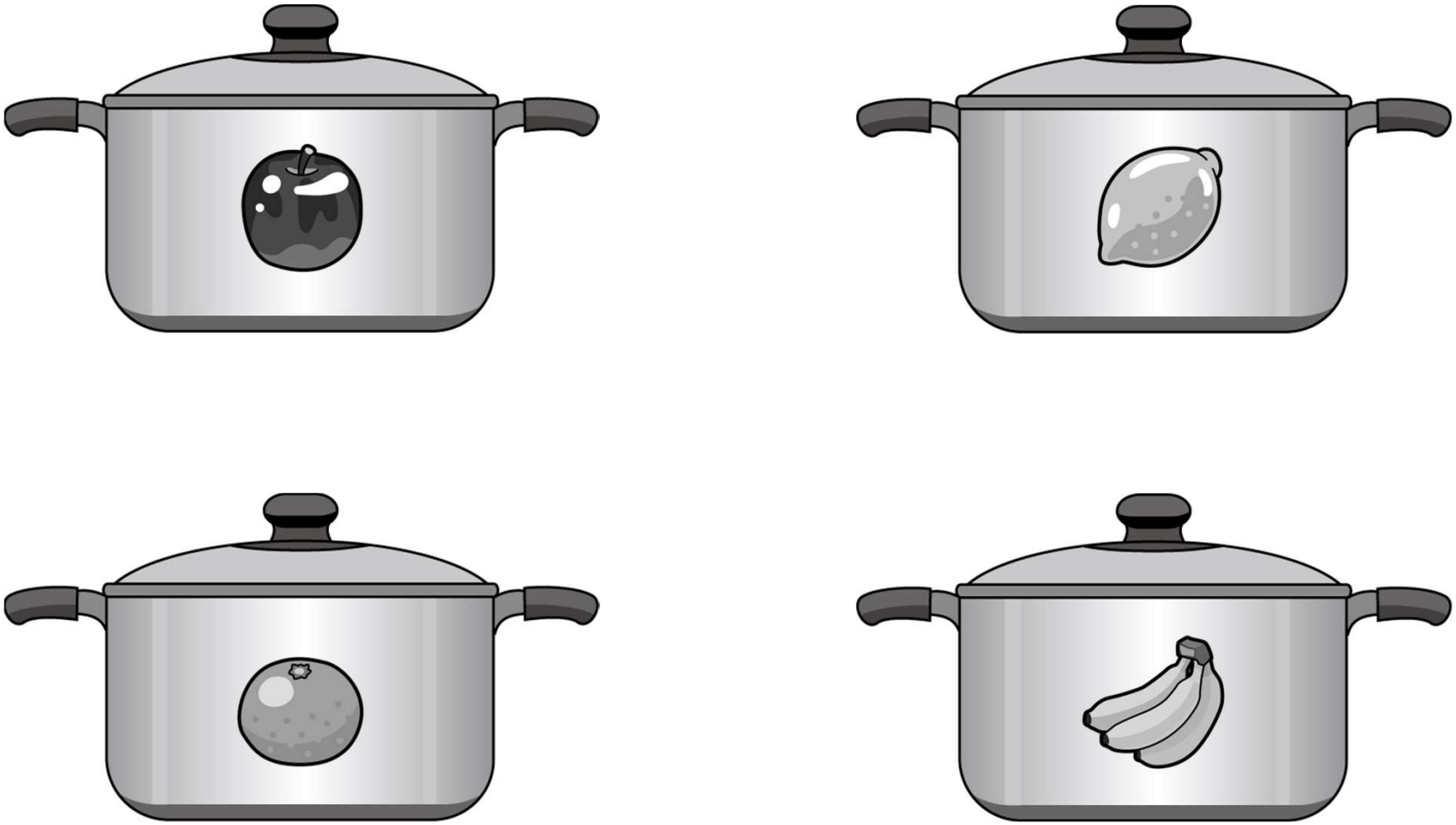

【聞き取り記憶に基づく順対応】いろいろな果物の絵がついた鍋に同じ量のお水を入れて、少しずつ時間をずらして、同じ強さの火にかけてお湯を沸かします。林檎の鍋を一番はじめに火にかけて、次にバナナ、檸檬、蜜柑の順番で、火にかけました。一番はじめにお湯が沸く鍋に丸を、一番最後にお湯が沸く鍋に×をつけましょう。

 ©慶楓会 / 株式会社CH kids　本紙の複製、電子化、紙媒体や電子媒体への掲載、他者への譲渡、その他の頒布行為ならびに会員外の方の使用を固く禁じます。

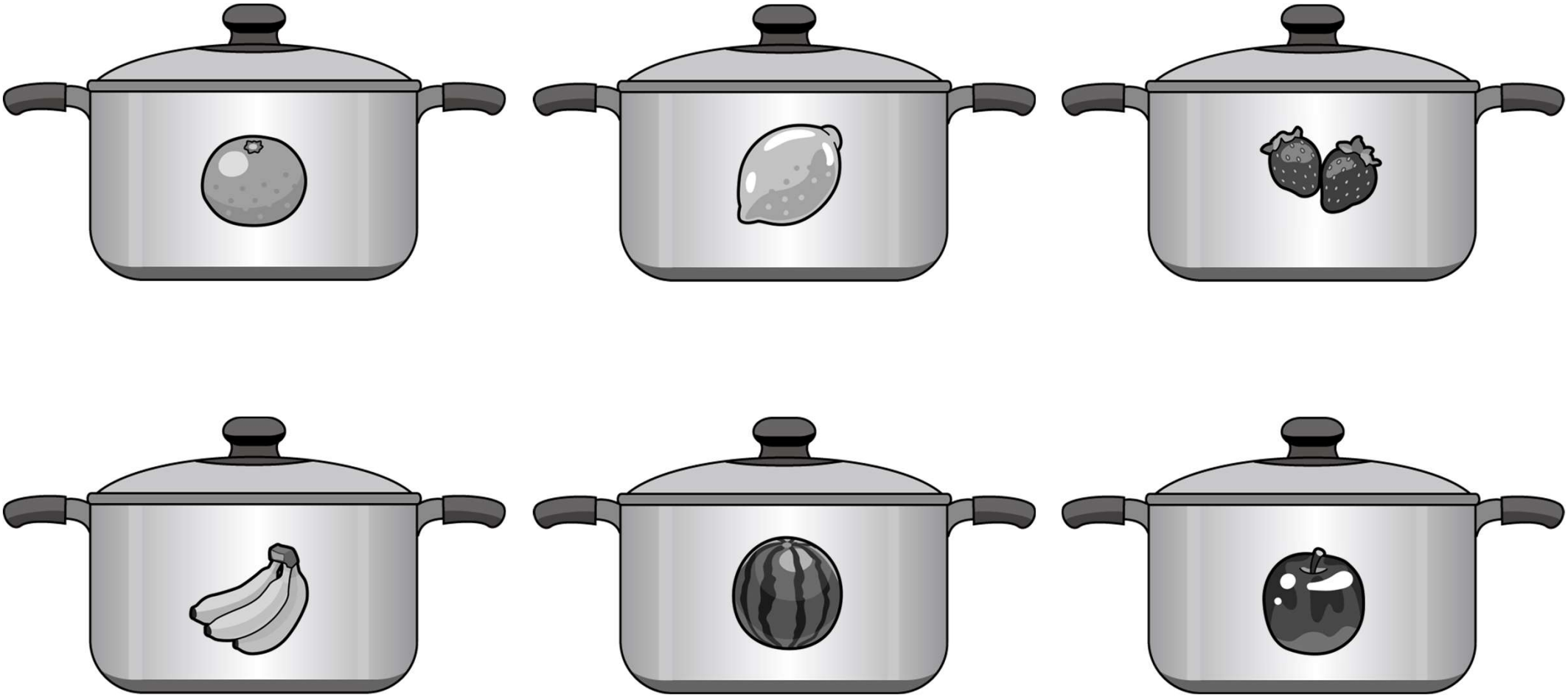

【聞き取り記憶に基づく順対応】いろいろな果物の絵がついた鍋に同じ量のお水を入れて、少しずつ時間をずらして、同じ強さの火にかけてお湯を沸かします。檸檬の鍋を一番はじめに火にかけて、次に西瓜、苺、バナナ、蜜柑、林檎の順番で、火にかけました。一番はじめにお湯が沸く鍋に丸を、一番最後にお湯が沸く鍋に×をつけましょう。

 ©慶楓会 / 株式会社CH kids　本紙の複製、電子化、紙媒体や電子媒体への掲載、他者への譲渡、その他の頒布行為ならびに会員外の方の使用を固く禁じます。

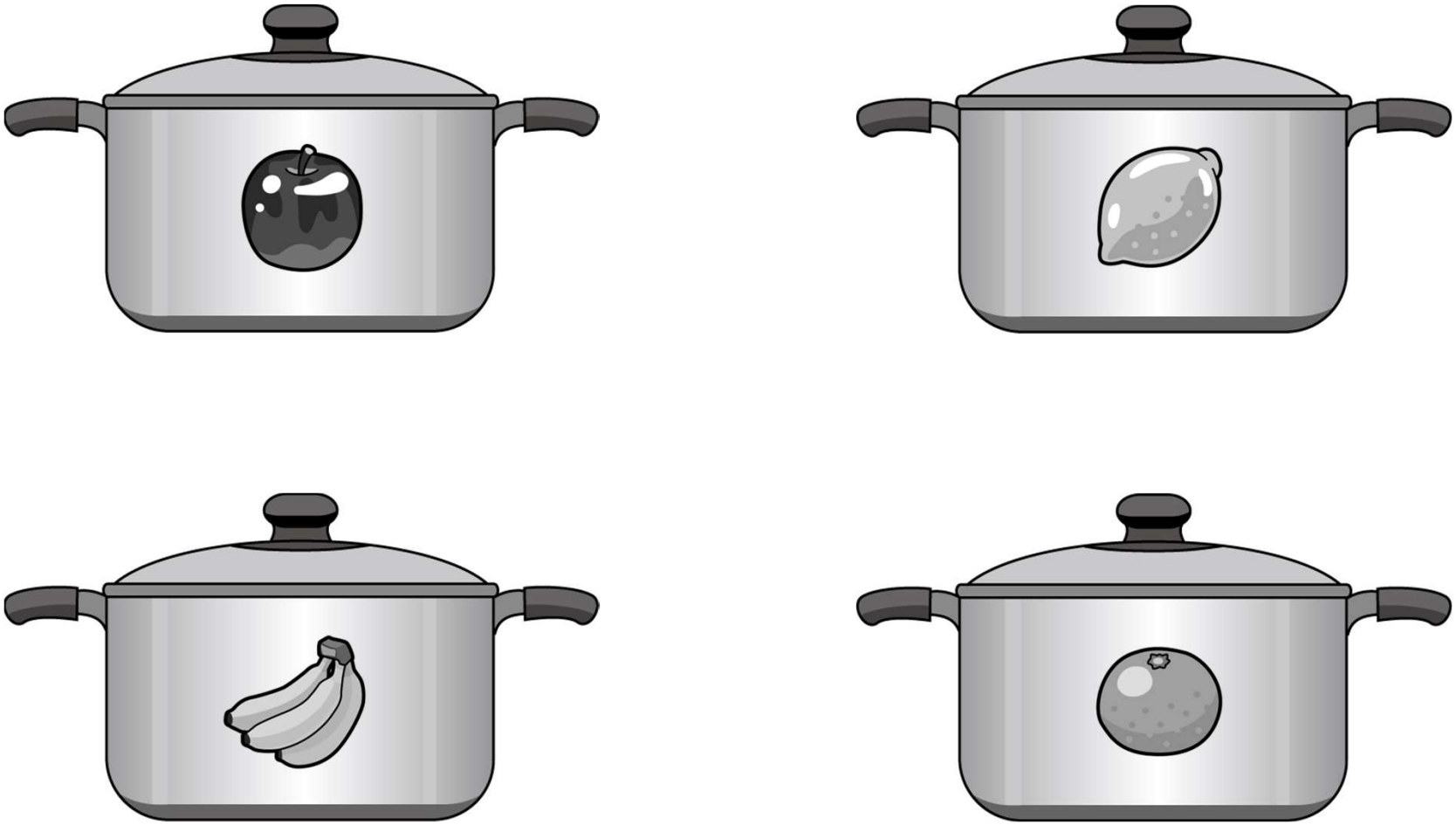

【聞き取り記憶に基づく順対応】いろいろな果物の絵がついた鍋に同じ量のお水を入れて、少しずつ時間をずらして、同じ強さの火にかけてお湯を沸かします。バナナの鍋を一番はじめに火にかけて、次に檸檬、林檎、蜜柑の順番で、火にかけました。二番目にお湯が沸く鍋に丸を、三番目にお湯が沸く鍋に×をつけましょう。

 ©慶楓会 / 株式会社CH kids　本紙の複製、電子化、紙媒体や電子媒体への掲載、他者への譲渡、その他の頒布行為ならびに会員外の方の使用を固く禁じます。

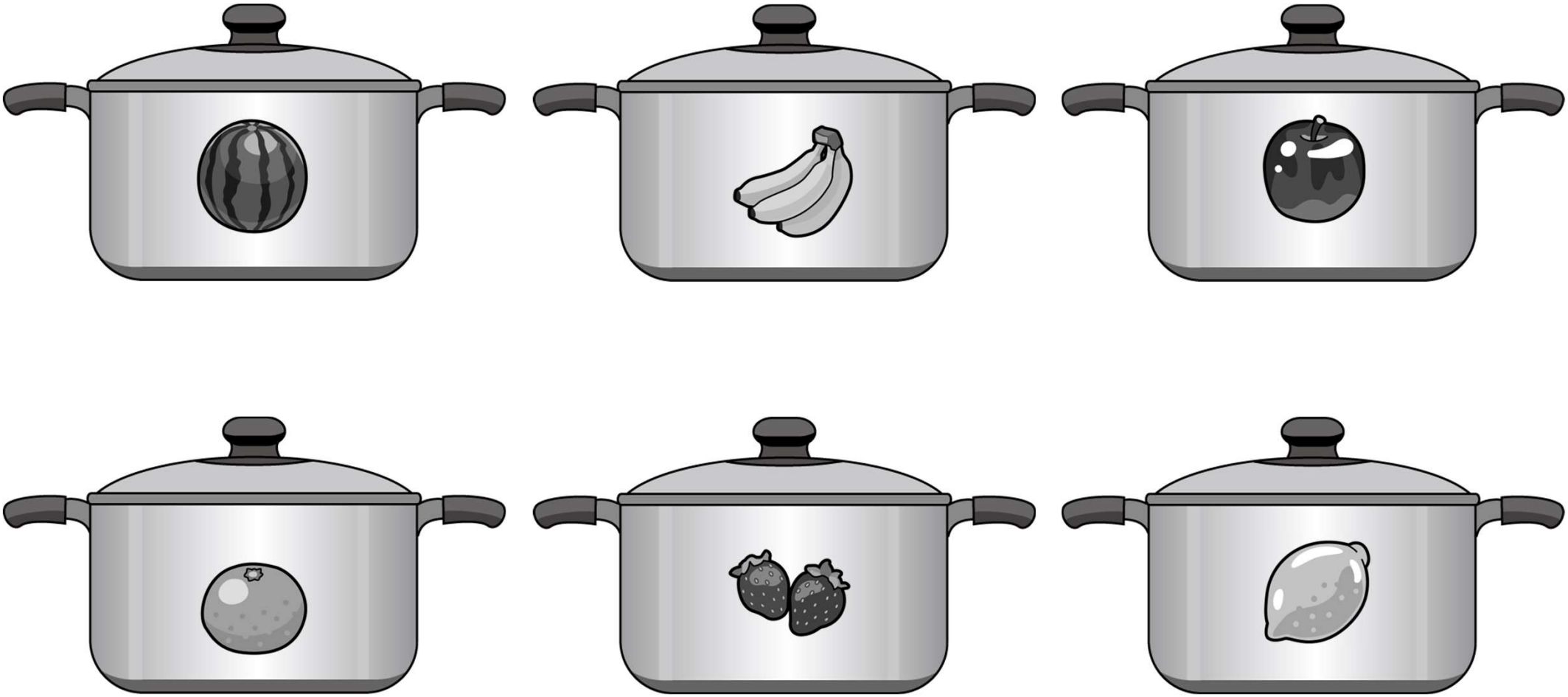

【聞き取り記憶に基づく順対応】いろいろな果物の絵がついた鍋に同じ量のお水を入れて、少しずつ時間をずらして、同じ強さの火にかけてお湯を沸かします。苺の鍋を一番はじめに火にかけて、次に檸檬、蜜柑、西瓜、林檎、バナナの順番で、火にかけました。二番目にお湯が沸く鍋に丸を、四番目にお湯が沸く鍋に×をつけましょう。

 ©慶楓会 / 株式会社CH kids　本紙の複製、電子化、紙媒体や電子媒体への掲載、他者への譲渡、その他の頒布行為ならびに会員外の方の使用を固く禁じます。

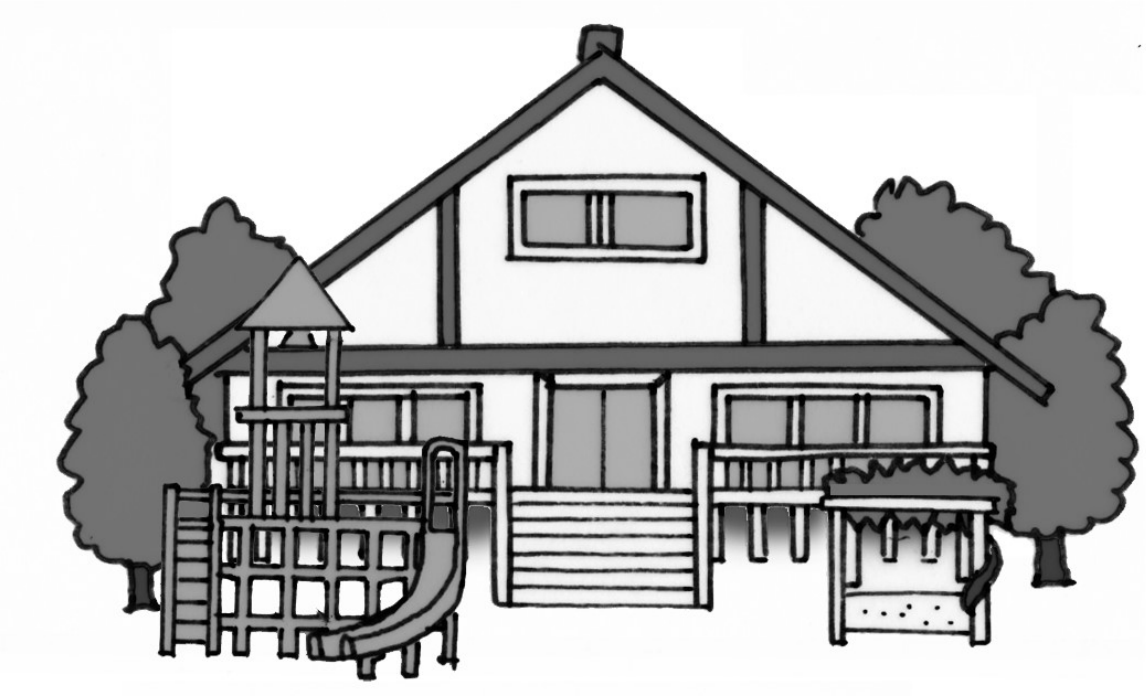

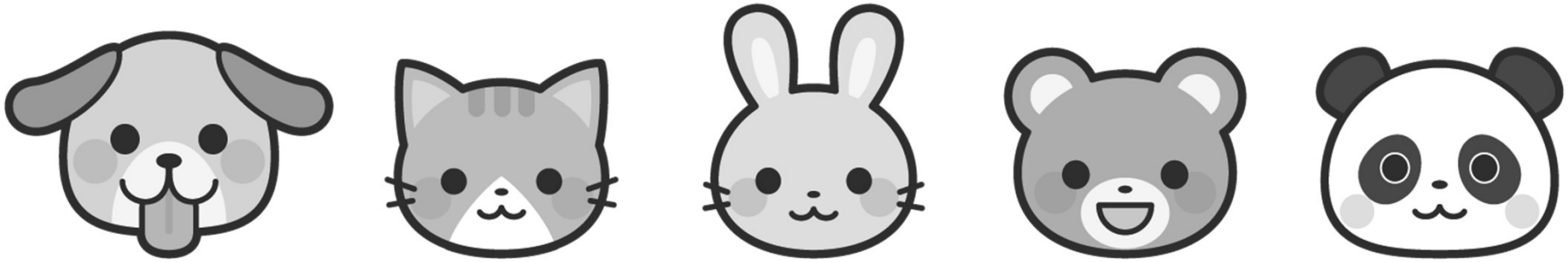

【聞き取り記憶に基づく順対応】動物幼稚園に、みんなが登園してきました。一番早く来たのがうさぎさん、次に猫さん、犬さん、熊さん、パンダさんの順にやってきました。最後の子がやってくるまでの間、一番長く待っていた動物に丸、三番目に長く待っていた動物に三角をつけましょう。

 ©慶楓会 / 株式会社CH kids　本紙の複製、電子化、紙媒体や電子媒体への掲載、他者への譲渡、その他の頒布行為ならびに会員外の方の使用を固く禁じます。

解答

８０　順対応

小受A-3 順対応　©慶楓会 / 株式会社CH kids
本紙の複製、電子化、紙媒体や電子媒体への
掲載、他者への譲渡、その他の頒布行為なら
びに会員外の方の使用を固く禁じます。

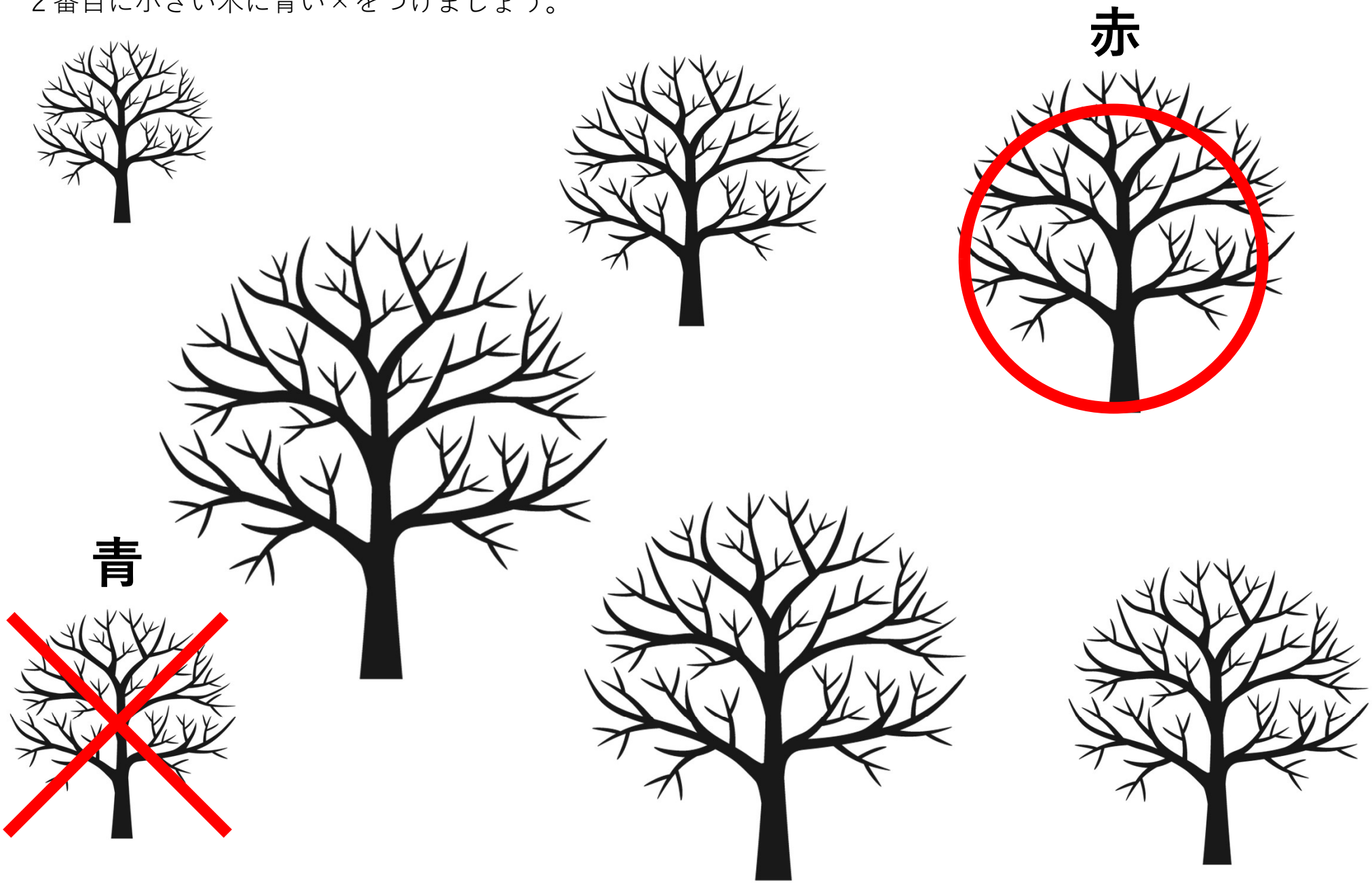

- ３番目に大きい木に赤い丸をつけましょう。
- ２番目に小さい木に青い×をつけましょう。

 ©慶楓会 / 株式会社CH kids　本紙の複製、電子化、紙媒体や電子媒体への掲載、他者への譲渡、その他の頒布行為ならびに会員外の方の使用を固く禁じます。

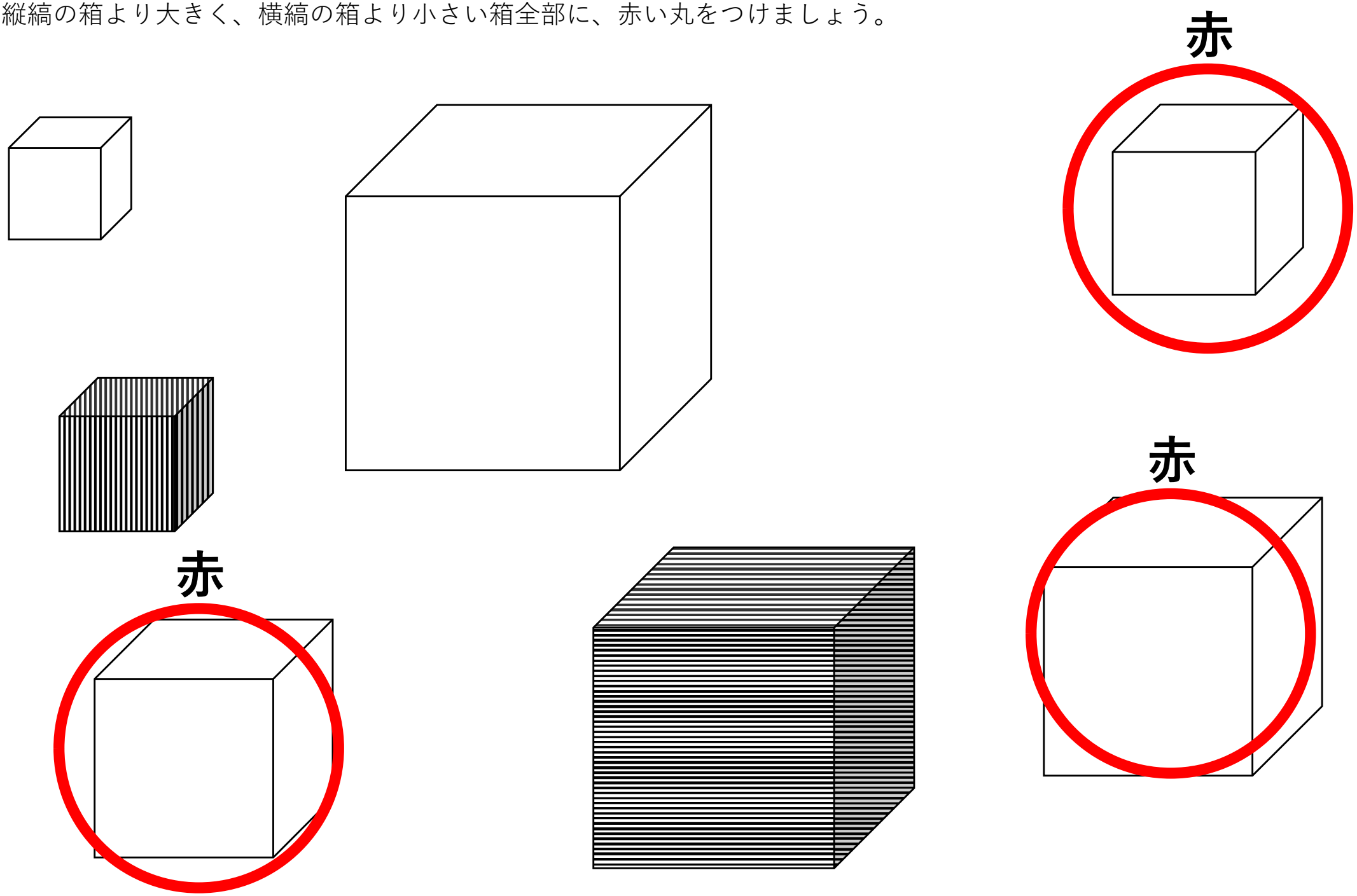

- 縦縞の箱より大きく、横縞の箱より小さい箱全部に、赤い丸をつけましょう。

小受A-3 順対応　©慶楓会 / 株式会社CH kids　本紙の複製、電子化、紙媒体や電子媒体への掲載、他者への譲渡、その他の頒布行為ならびに会員外の方の使用を固く禁じます。

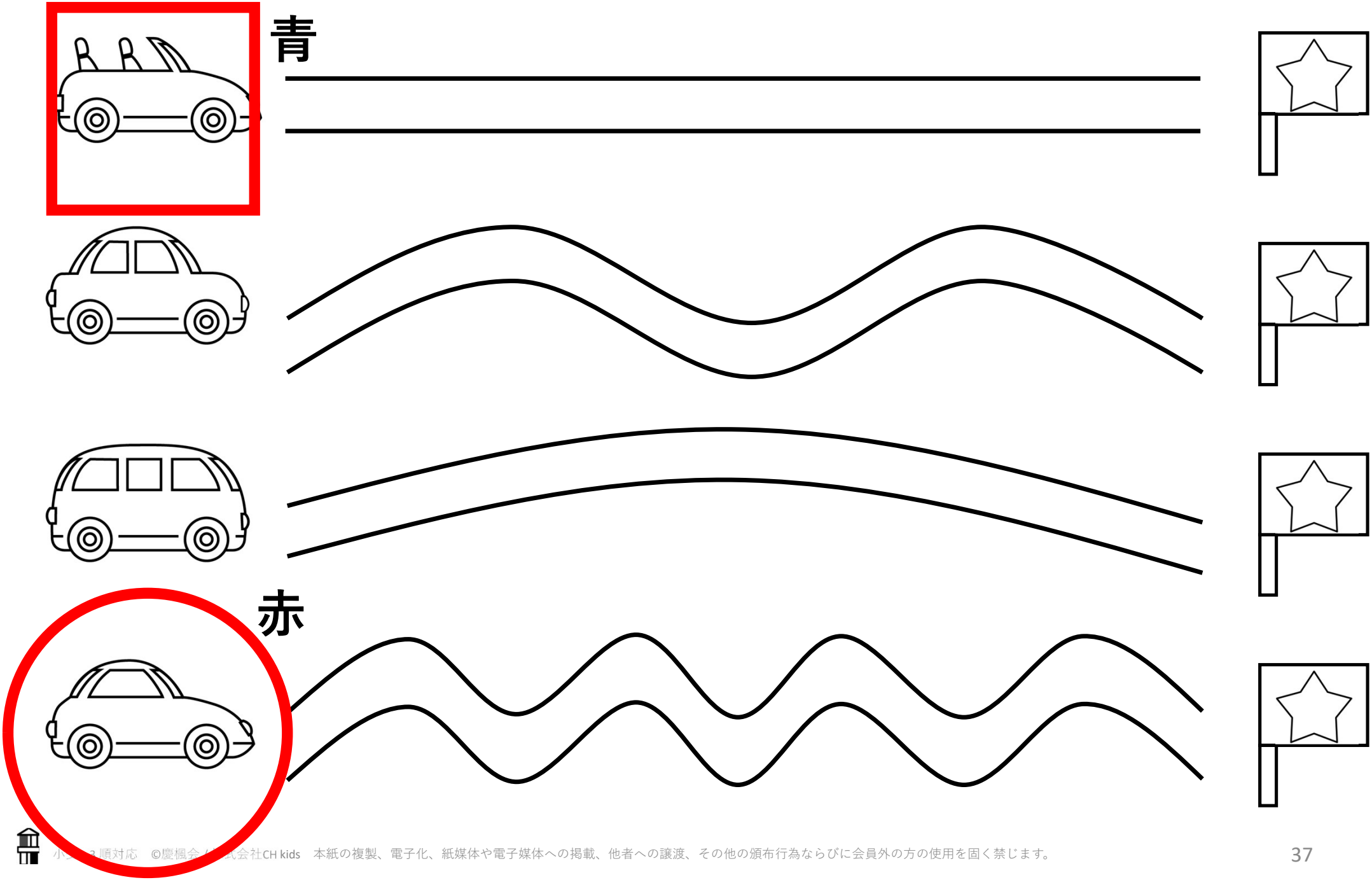

- 一番長い道を走る車に赤い丸をつけましょう。
- 全部の車が、同じ速さで走ると、どの車がゴールに一番早く着きますか。その車に青い四角をつけましょう。

小学2年順対応　©慶楓会／株式会社CH kids　本紙の複製、電子化、紙媒体や電子媒体への掲載、他者への譲渡、その他の頒布行為ならびに会員外の方の使用を固く禁じます。

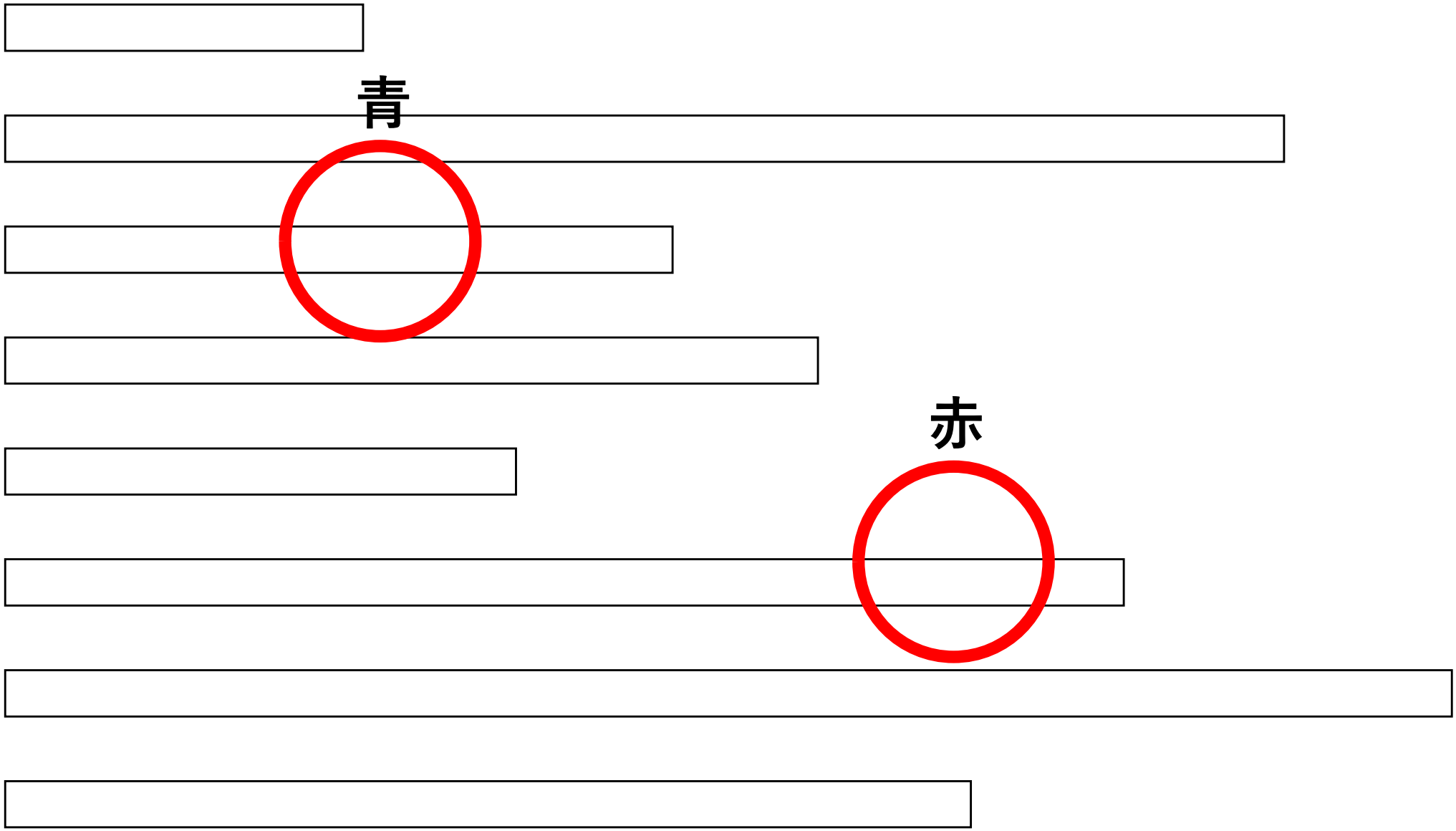

- ３番目に長い棒に赤い丸をつけましょう。
- ３番目に短い棒に青い丸をつけましょう。

 ©慶楓会 / 株式会社CH kids　本紙の複製、電子化、紙媒体や電子媒体への掲載、他者への譲渡、その他の頒布行為ならびに会員外の方の使用を固く禁じます。

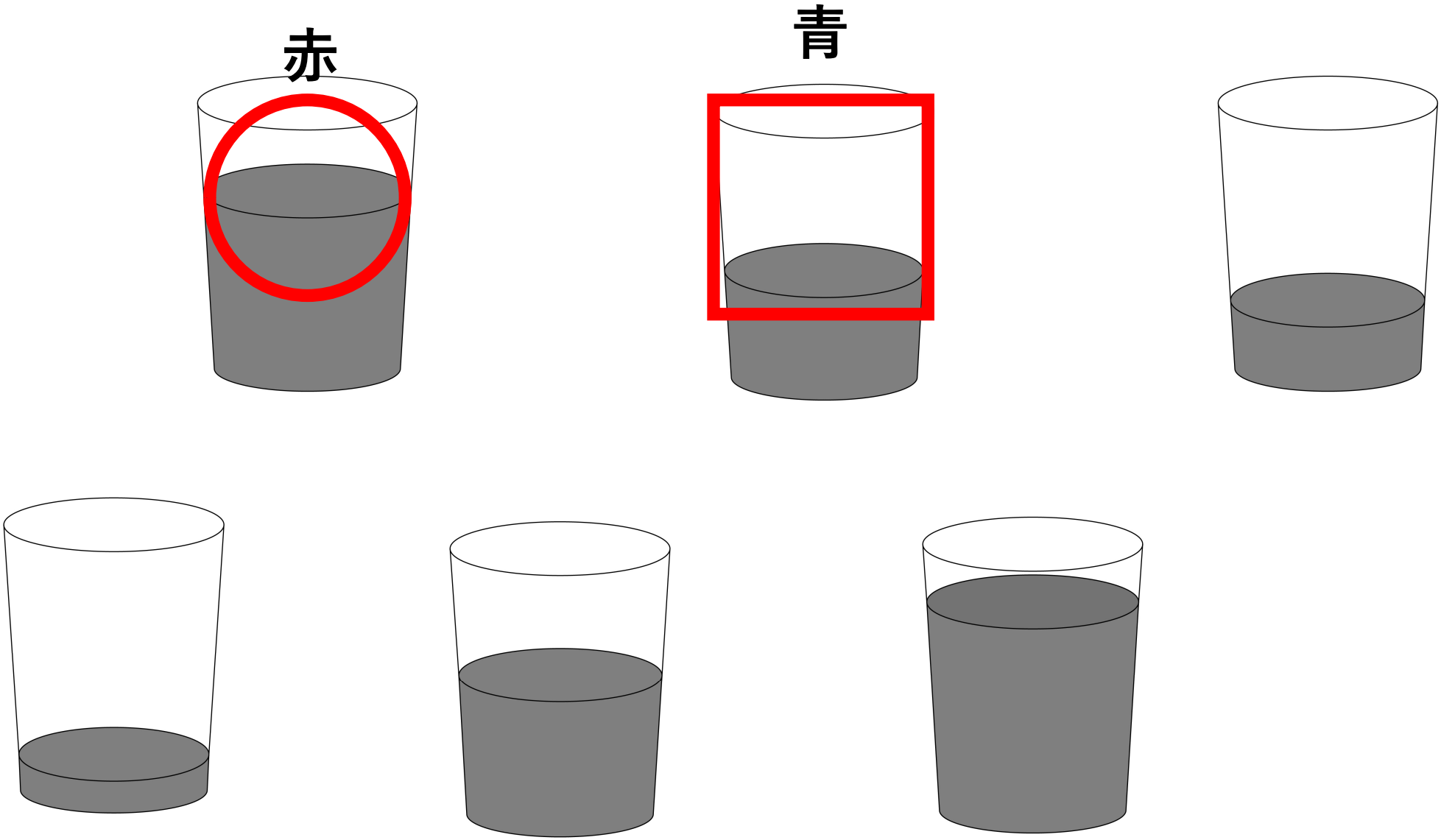

- ２番目に水が多いコップに赤い丸をつけましょう。
- ３番目に水が少ないコップに青い四角をつけましょう。

©慶楓会 / 株式会社CH kids　本紙の複製、電子化、紙媒体や電子媒体への掲載、他者への譲渡、その他の頒布行為ならびに会員外の方の使用を固く禁じます。

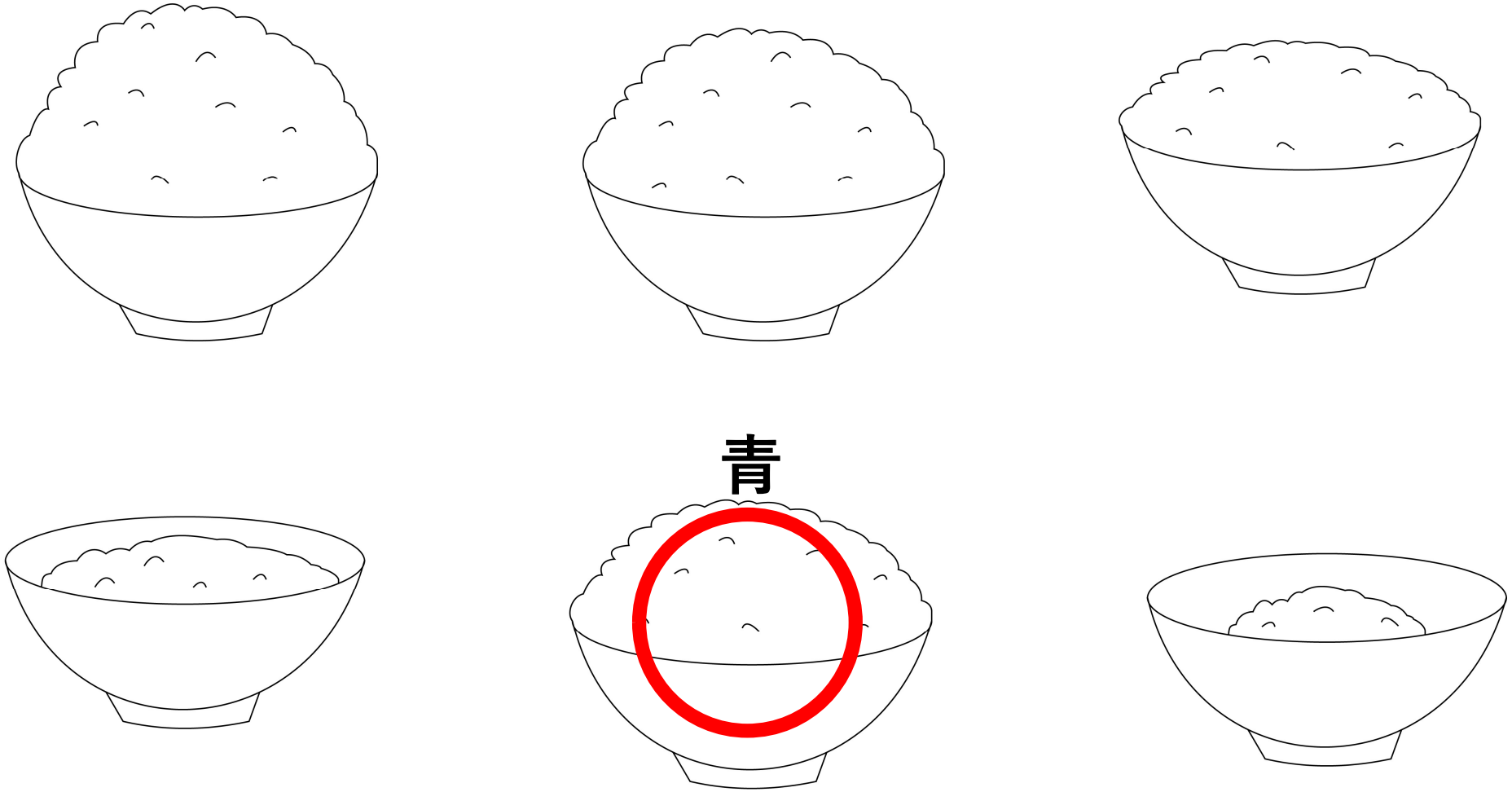

- ３番目に多く入っているお茶碗に青い丸をつけましょう。

©慶楓会 / 株式会社CH kids　本紙の複製、電子化、紙媒体や電子媒体への掲載、他者への譲渡、その他の頒布行為ならびに会員外の方の使用を固く禁じます。

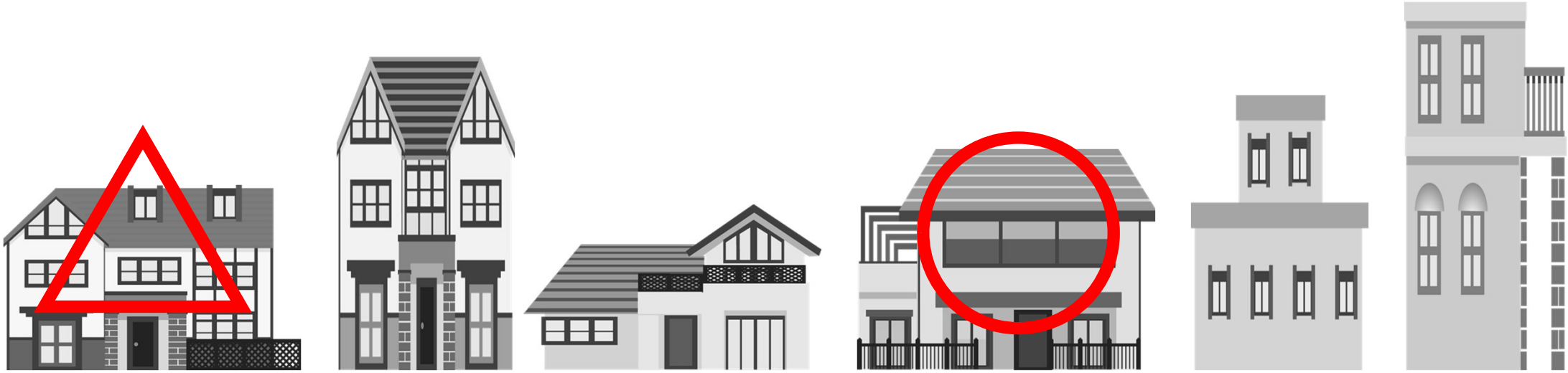

- ４番目に高い家に丸をつけましょう。
- ２番目に低い家に三角をつけましょう。

 ©慶楓会 / 株式会社CH kids　本紙の複製、電子化、紙媒体や電子媒体への掲載、他者への譲渡、その他の頒布行為ならびに会員外の方の使用を固く禁じます。

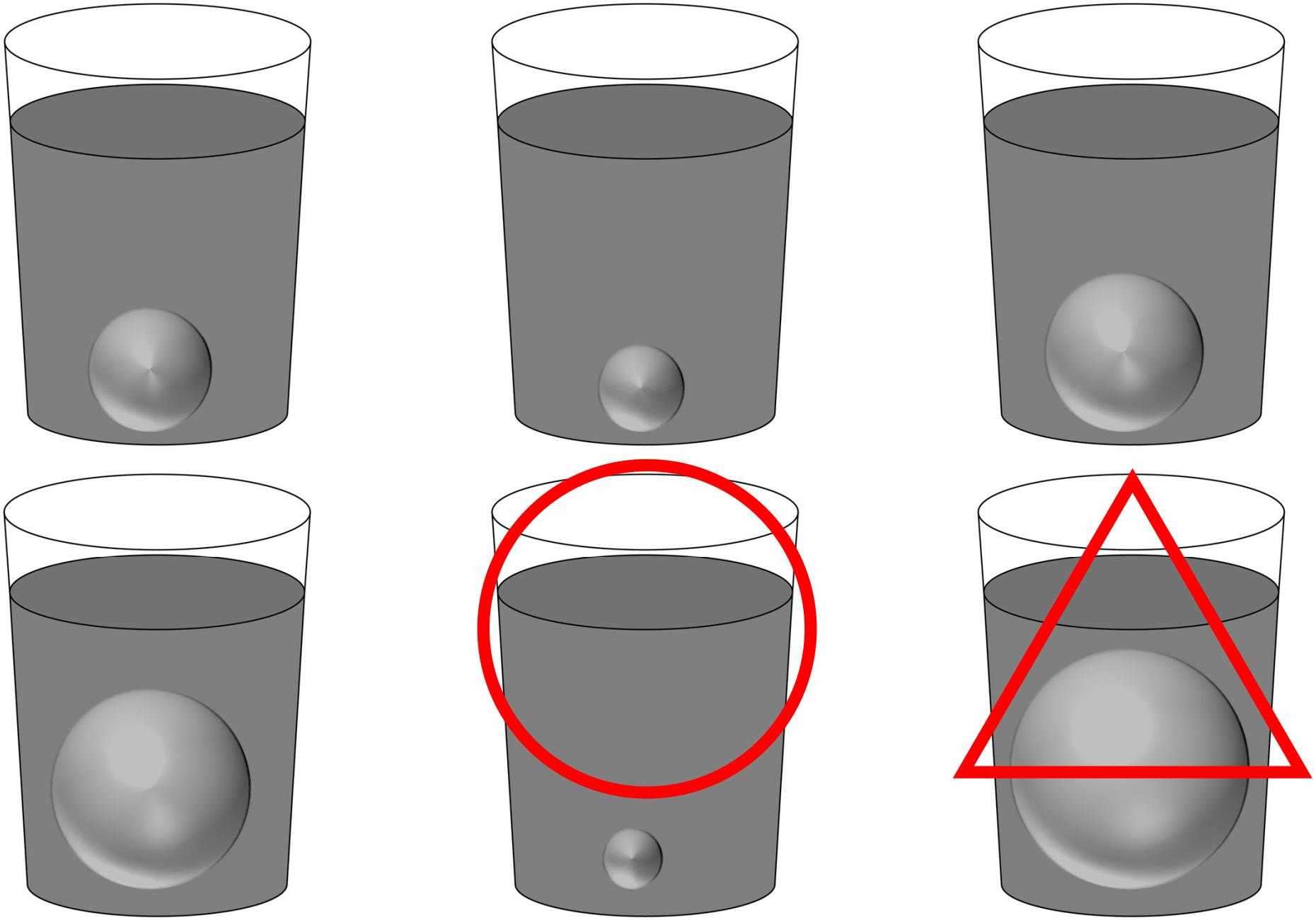

- 水の入ったコップの中に大きさの違う球を沈めたら、下のようになりました。水の量が一番多いコップに丸、一番少ないコップに三角を描きましょう。

 ©慶楓会 / 株式会社CH kids　本紙の複製、電子化、紙媒体や電子媒体への掲載、他者への譲渡、その他の頒布行為ならびに会員外の方の使用を固く禁じます。

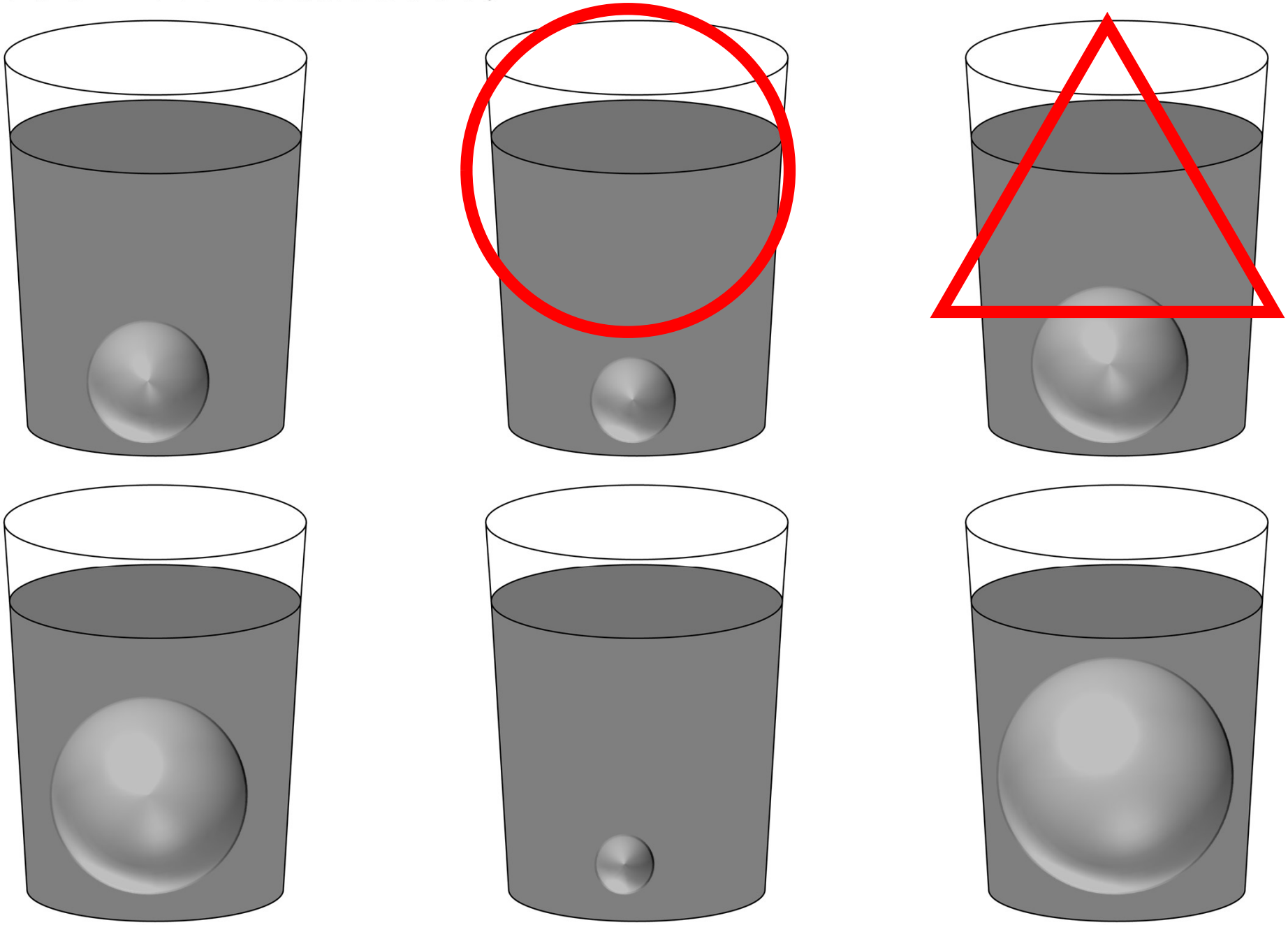

- 水の入ったコップの中に大きさの違う球を沈めたら、下のようになりました。水の量が二番目に多いコップに丸、三番目に少ないコップに三角を描きましょう。

 ©慶楓会 / 株式会社CH kids　本紙の複製、電子化、紙媒体や電子媒体への掲載、他者への譲渡、その他の頒布行為ならびに会員外の方の使用を固く禁じます。

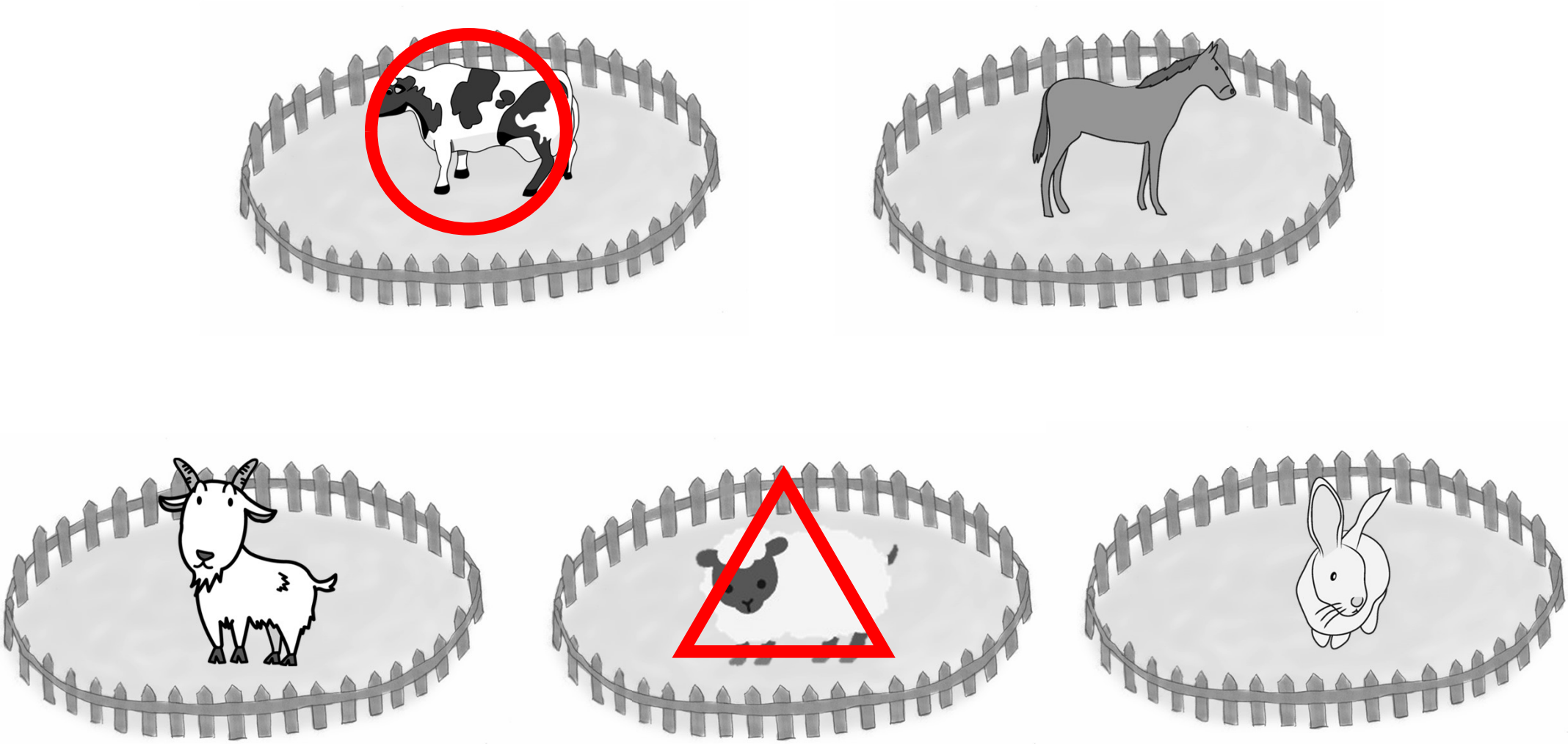

草を食べる動物が、同じ広さの柵の中に入れられています。この柵の中の草を、牛は２日で、馬は３日で、ヤギは４日で、羊は５日で、うさぎは６日で、みんな食べてしまうそうです。１日に草を食べる量が、一番多い動物に丸をつけましょう。また、二番目に少ない動物に三角をつけましょう。（cow, sheep）

©慶楓会 / 株式会社CH kids　本紙の複製、電子化、紙媒体や電子媒体への掲載、他者への譲渡、その他の頒布行為ならびに会員外の方の使用を固く禁じます。

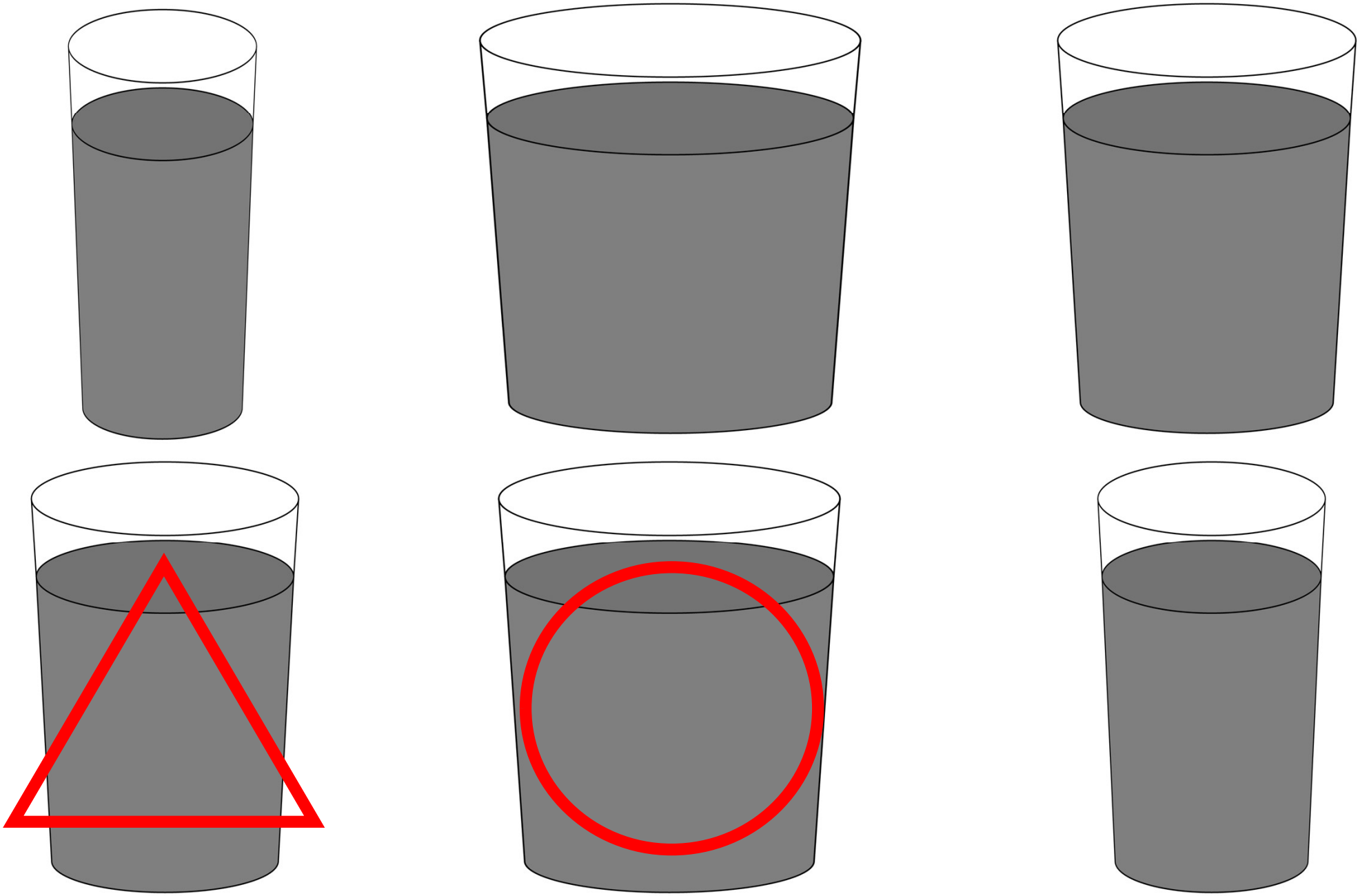

- 水の量が二番目に多いコップに丸、三番目に少ないコップに三角を描きましょう。

 ©慶楓会 / 株式会社CH kids　本紙の複製、電子化、紙媒体や電子媒体への掲載、他者への譲渡、その他の頒布行為ならびに会員外の方の使用を固く禁じます。

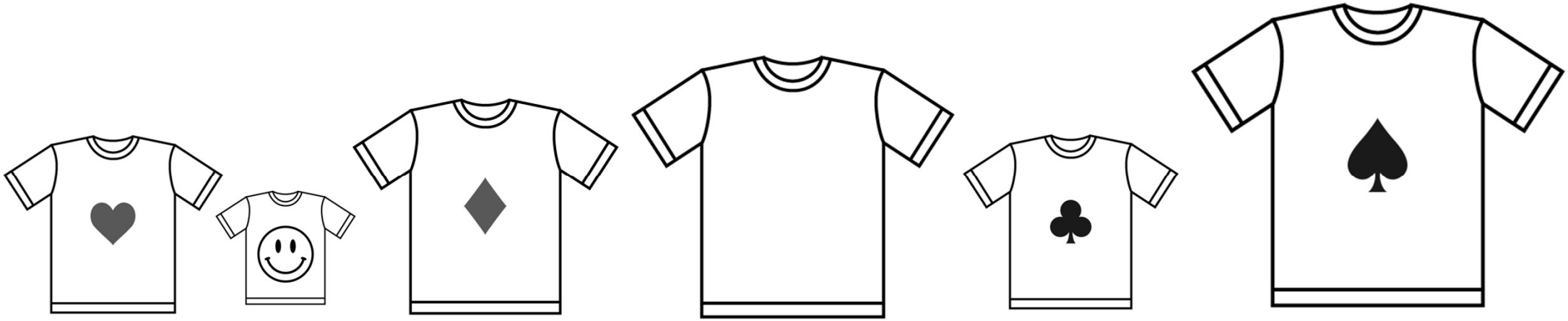

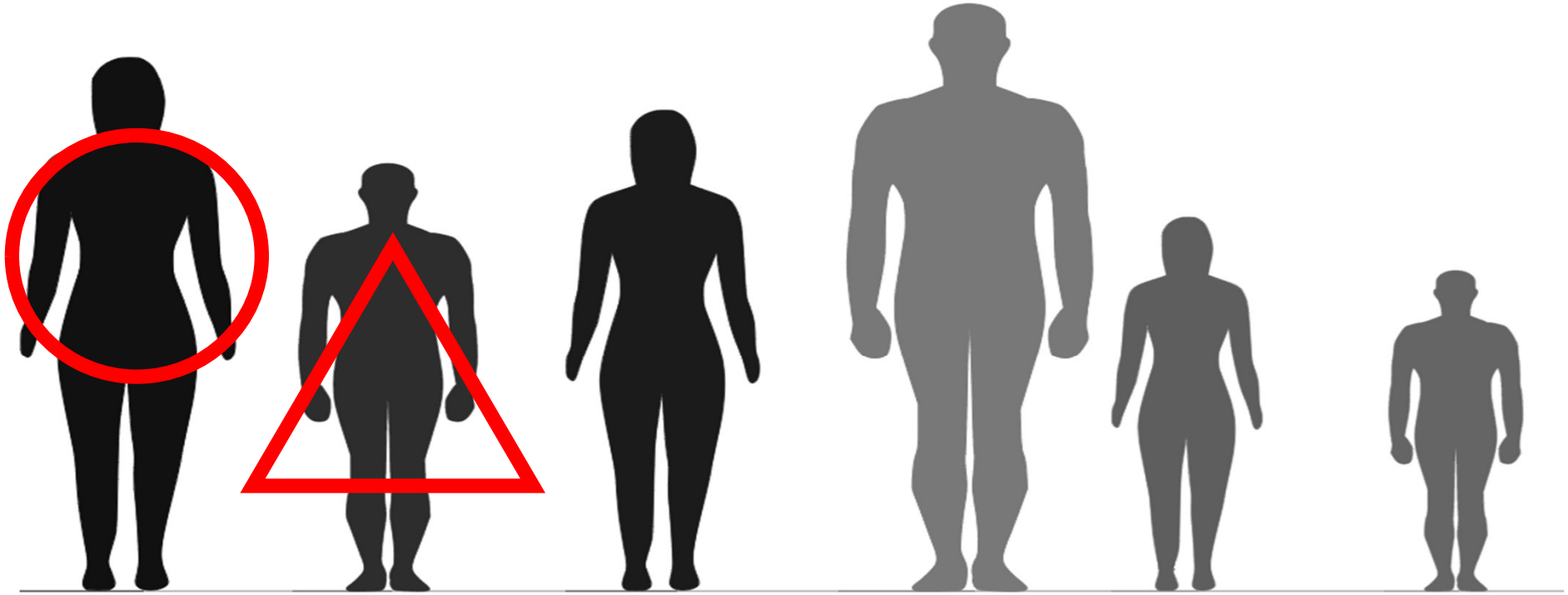

大きさの違うシャツがあるので、それぞれ体の大きさに合ったシャツをプレゼントします。ハートのシャツをプレゼントするとよい人に丸、マークがないシャツをプレゼントすると良い人に三角を描きましょう。

 ©慶楓会 / 株式会社CH kids　本紙の複製、電子化、紙媒体や電子媒体への掲載、他者への譲渡、その他の頒布行為ならびに会員外の方の使用を固く禁じます。

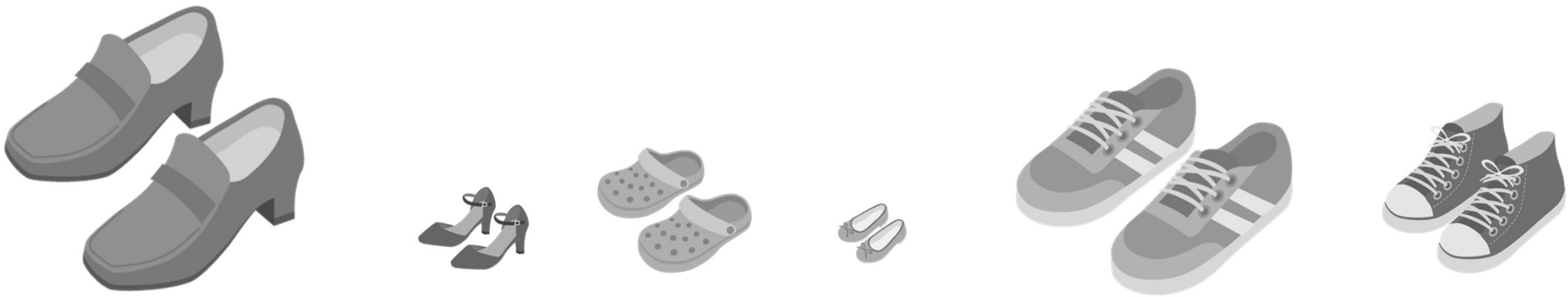

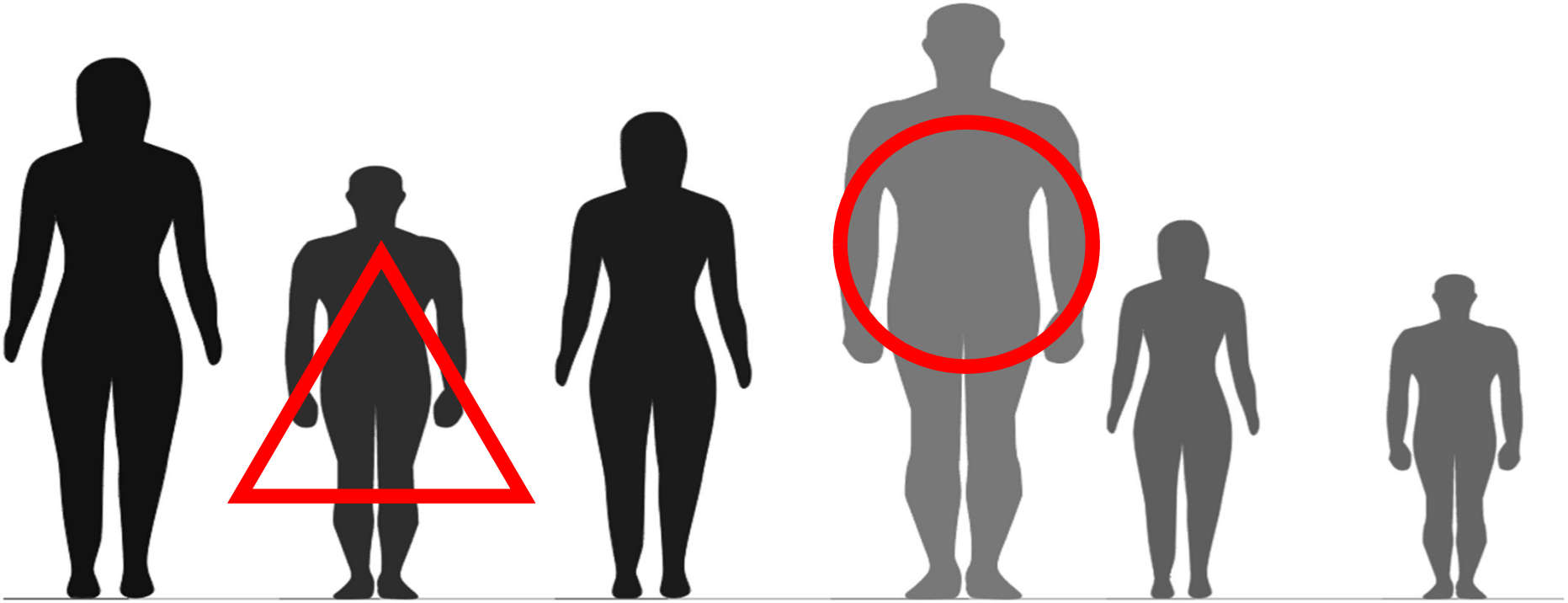

大きさの違う靴があるので、それぞれ体の大きさに合った靴をプレゼントします。革靴をプレゼントするとよい人に丸、サンダルをプレゼントすると良い人に三角を描きましょう。

 ©慶楓会 / 株式会社CH kids　本紙の複製、電子化、紙媒体や電子媒体への掲載、他者への譲渡、その他の頒布行為ならびに会員外の方の使用を固く禁じます。

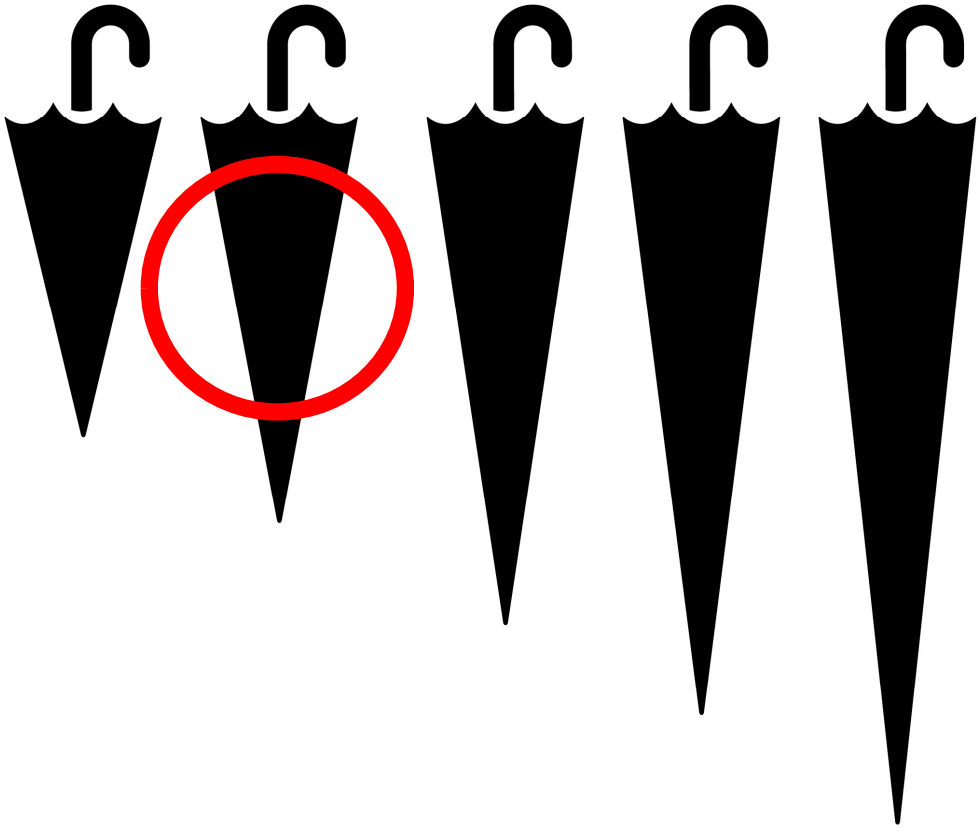

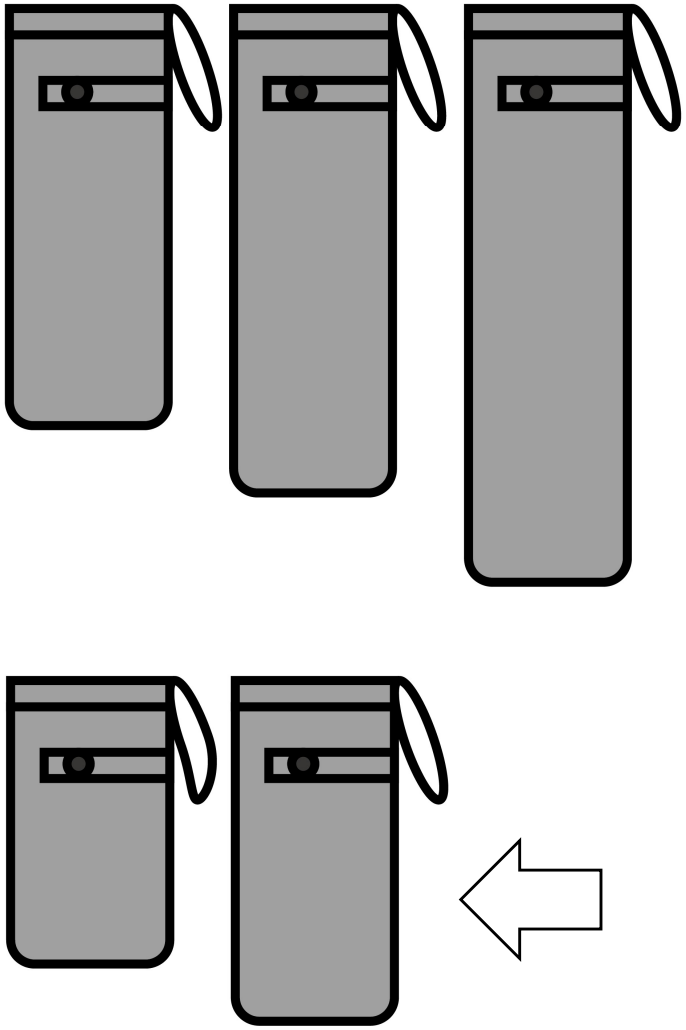

いろいろな長さの傘と傘袋があります。どの傘をどの袋に入れればちょうど良いでしょうか。矢印の傘袋に入れると良い傘に、丸をつけましょう。

 ©慶楓会 / 株式会社CH kids　本紙の複製、電子化、紙媒体や電子媒体への掲載、他者への譲渡、その他の頒布行為ならびに会員外の方の使用を固く禁じます。

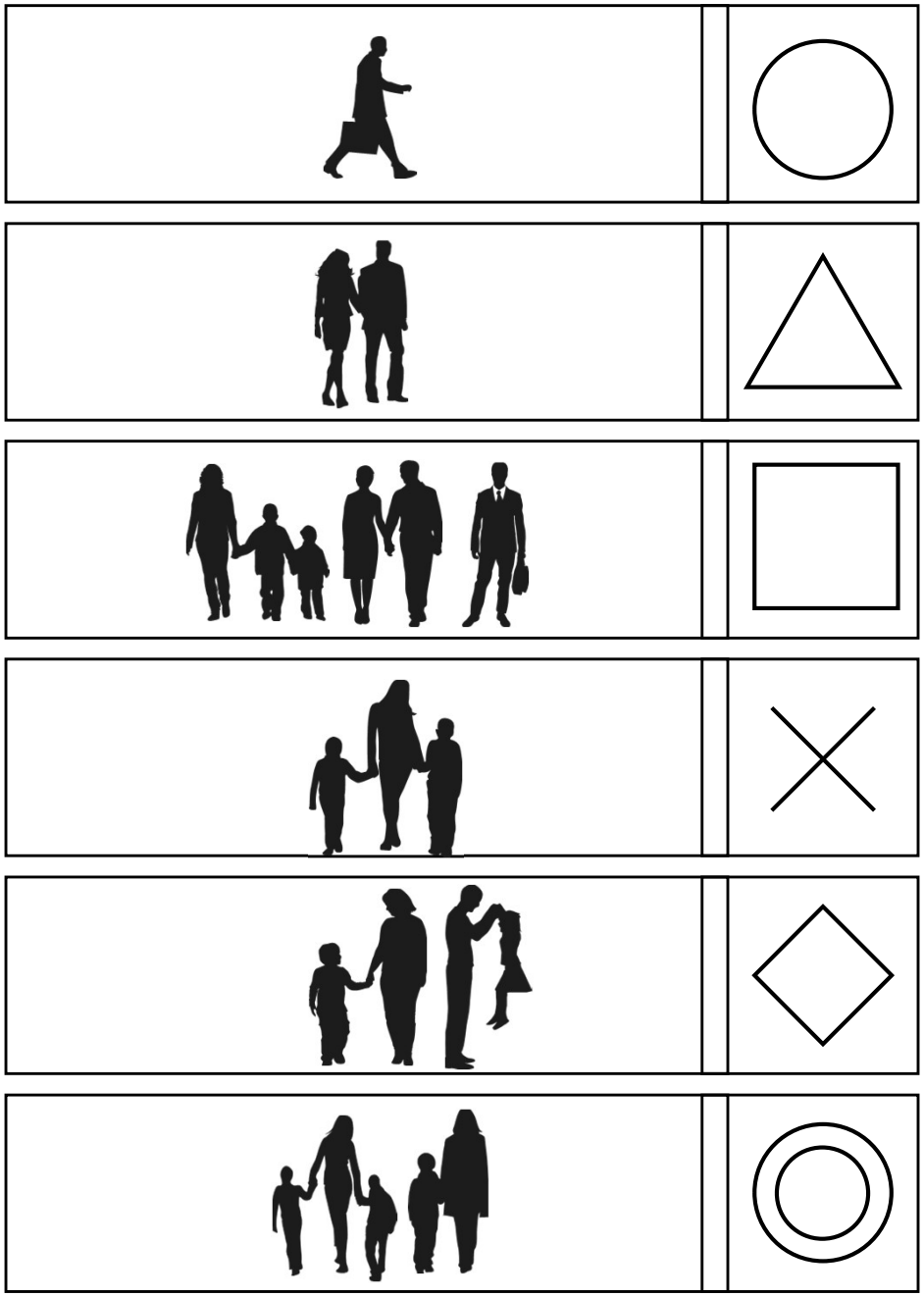

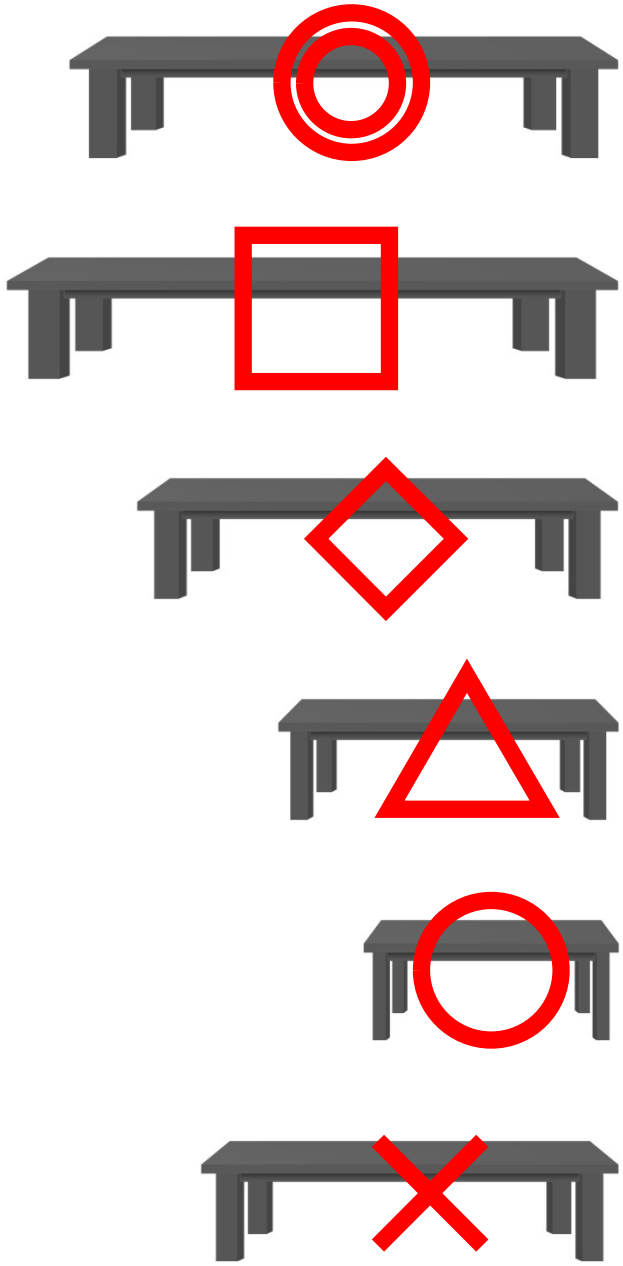

いろいろな人数のグループがあります。それぞれ、どのベンチに座ればちょうど良いですか。
そのグループの印を、ベンチにつけましょう。

 ©慶楓会 / 株式会社CH kids　本紙の複製、電子化、紙媒体や電子媒体への掲載、他者への譲渡、その他の頒布行為ならびに会員外の方の使用を固く禁じます。

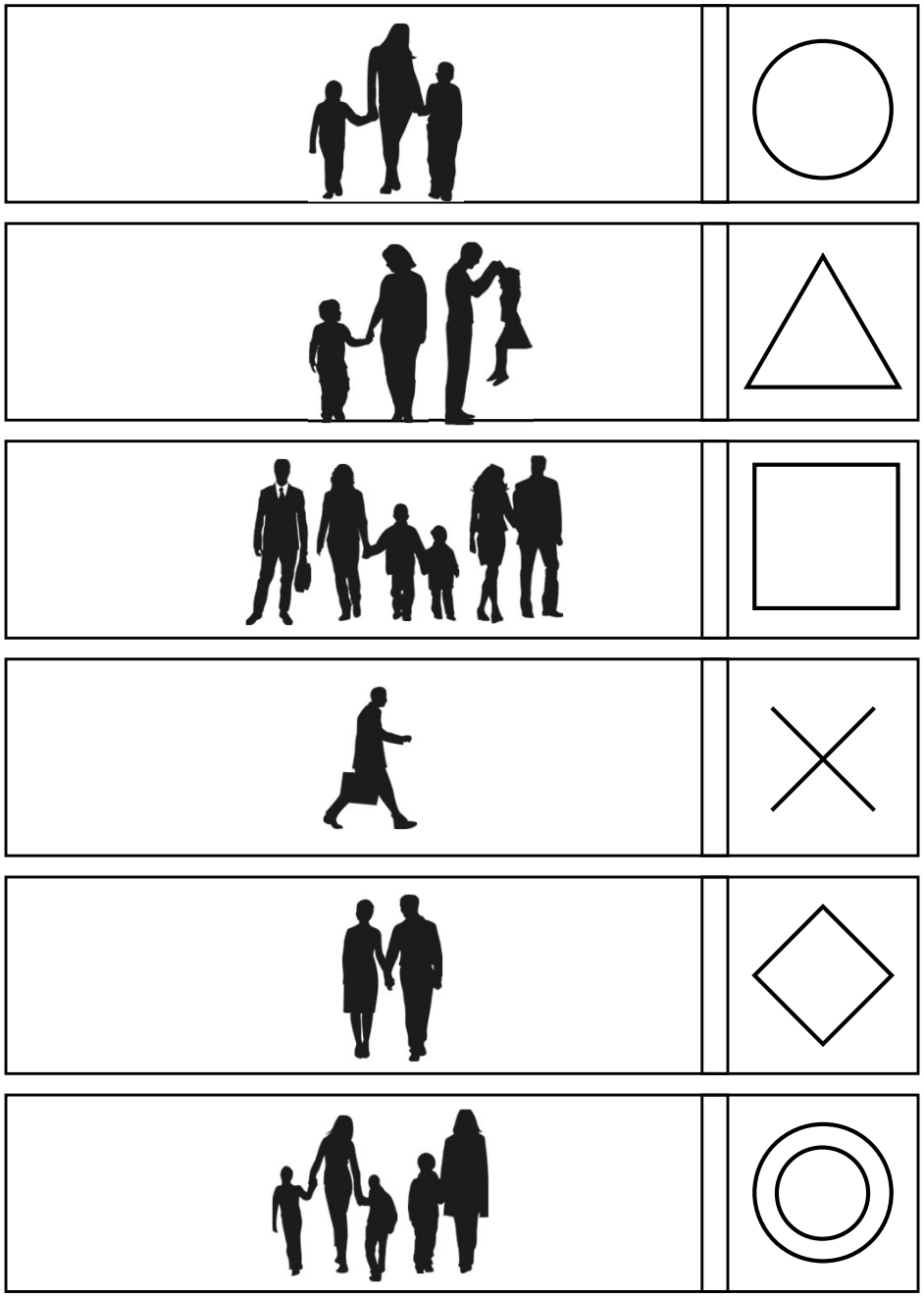

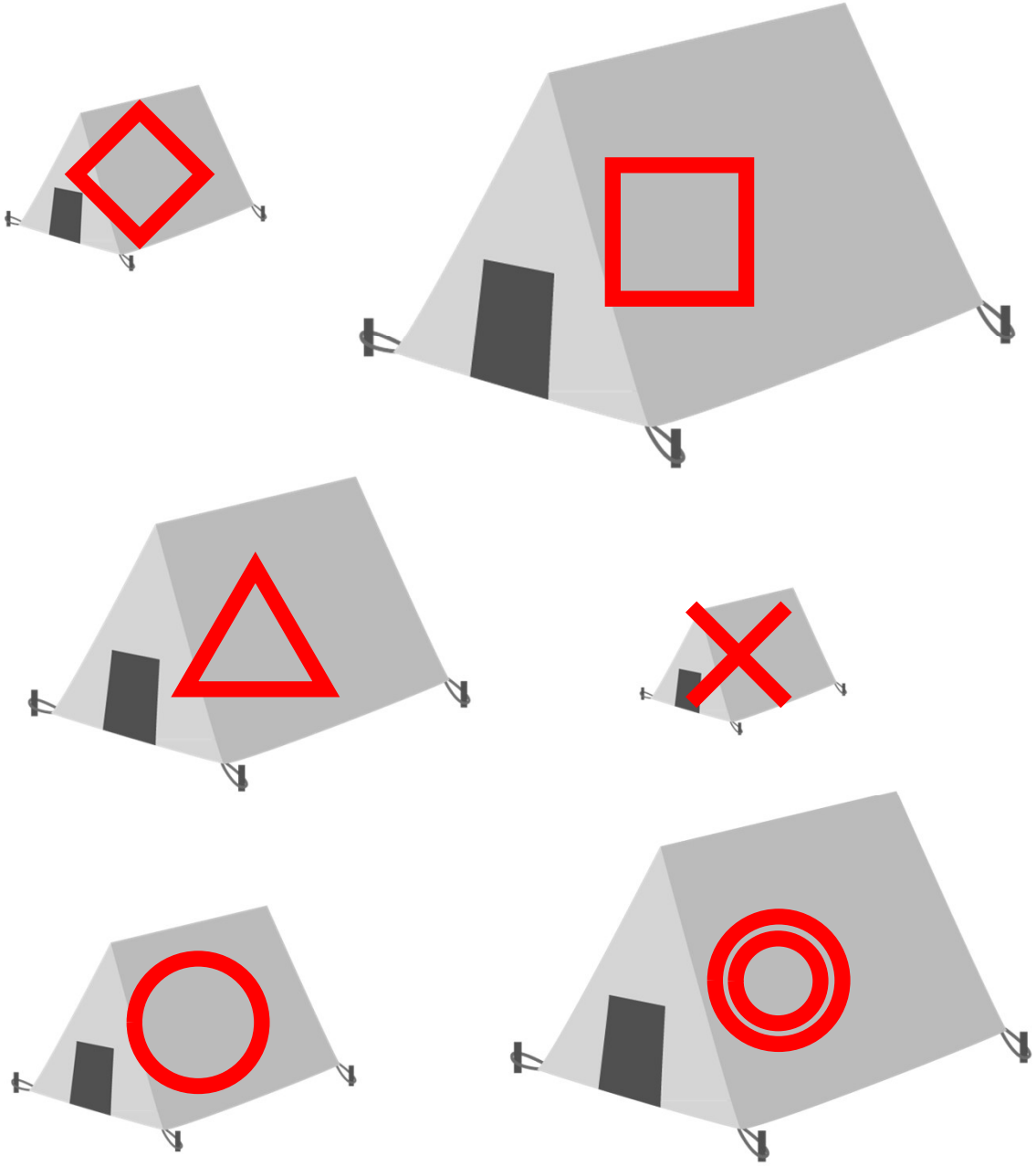

いろいろな人数のグループがあります。それぞれ、どのテントに泊まればちょうど良いですか。
そのグループの印を、テントにつけましょう。

 ©慶楓会 / 株式会社CH kids　本紙の複製、電子化、紙媒体や電子媒体への掲載、他者への譲渡、その他の頒布行為ならびに会員外の方の使用を固く禁じます。

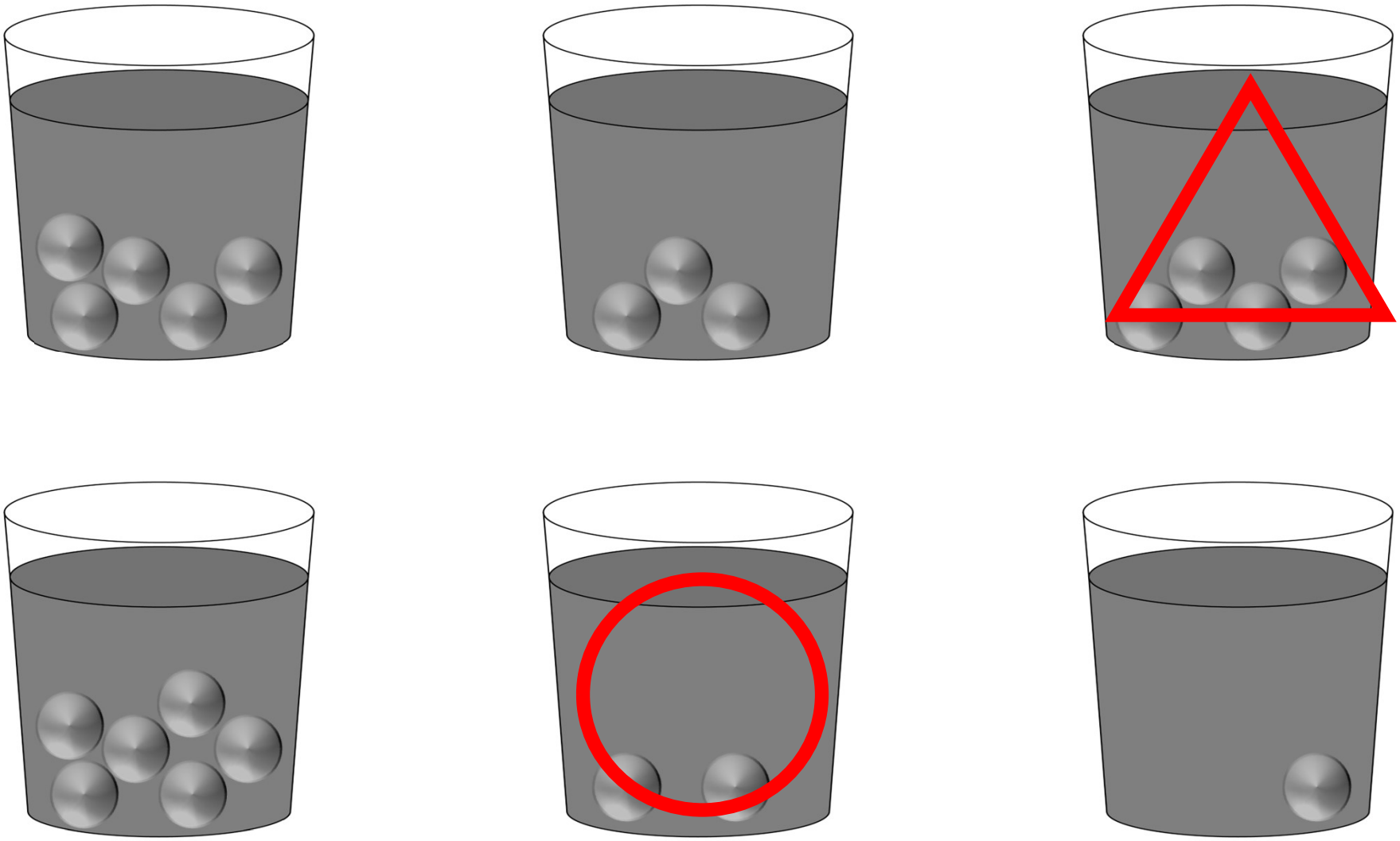

水の入ったコップの中に同じ大きさの球を違う数ずつ沈めたら、下のようになりました。水の量が二番目に多いコップに丸、三番目に少ないコップに三角を描きましょう。

 ©慶楓会 / 株式会社CH kids　本紙の複製、電子化、紙媒体や電子媒体への掲載、他者への譲渡、その他の頒布行為ならびに会員外の方の使用を固く禁じます。

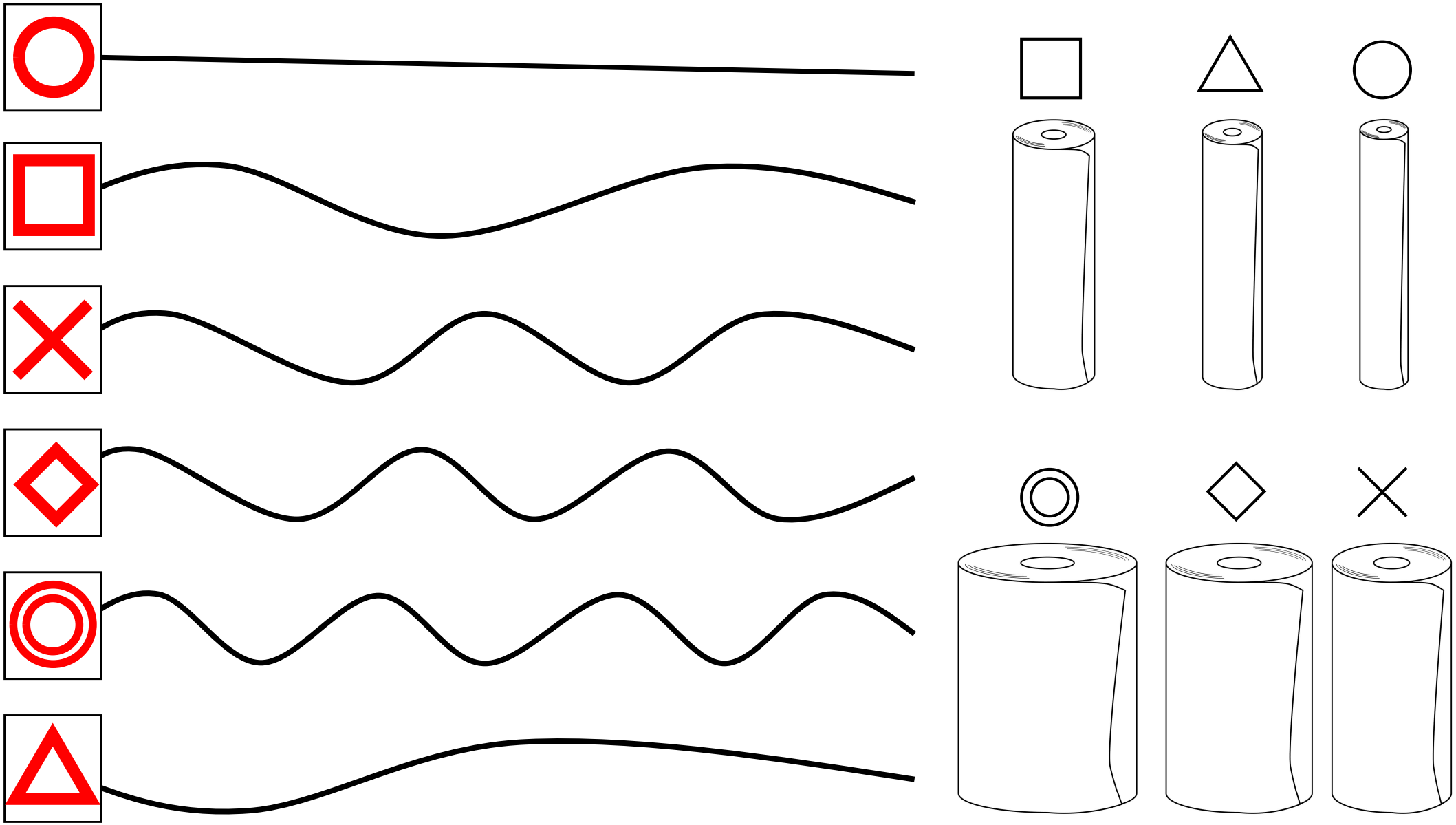

左にある紐を使って、右にある紙の筒を巻いて留めようと思います。細い筒には短い紐、太い筒には長い紐で留めるなら、どの紐でどの筒を留めれば良いでしょうか、筒の上にある形を、その紐の横の部屋に描きましょう。

小受A-3 順対応　©慶楓会 / 株式会社CH kids　本紙の複製、電子化、紙媒体や電子媒体への掲載、他者への譲渡、その他の頒布行為ならびに会員外の方の使用を固く禁じます。

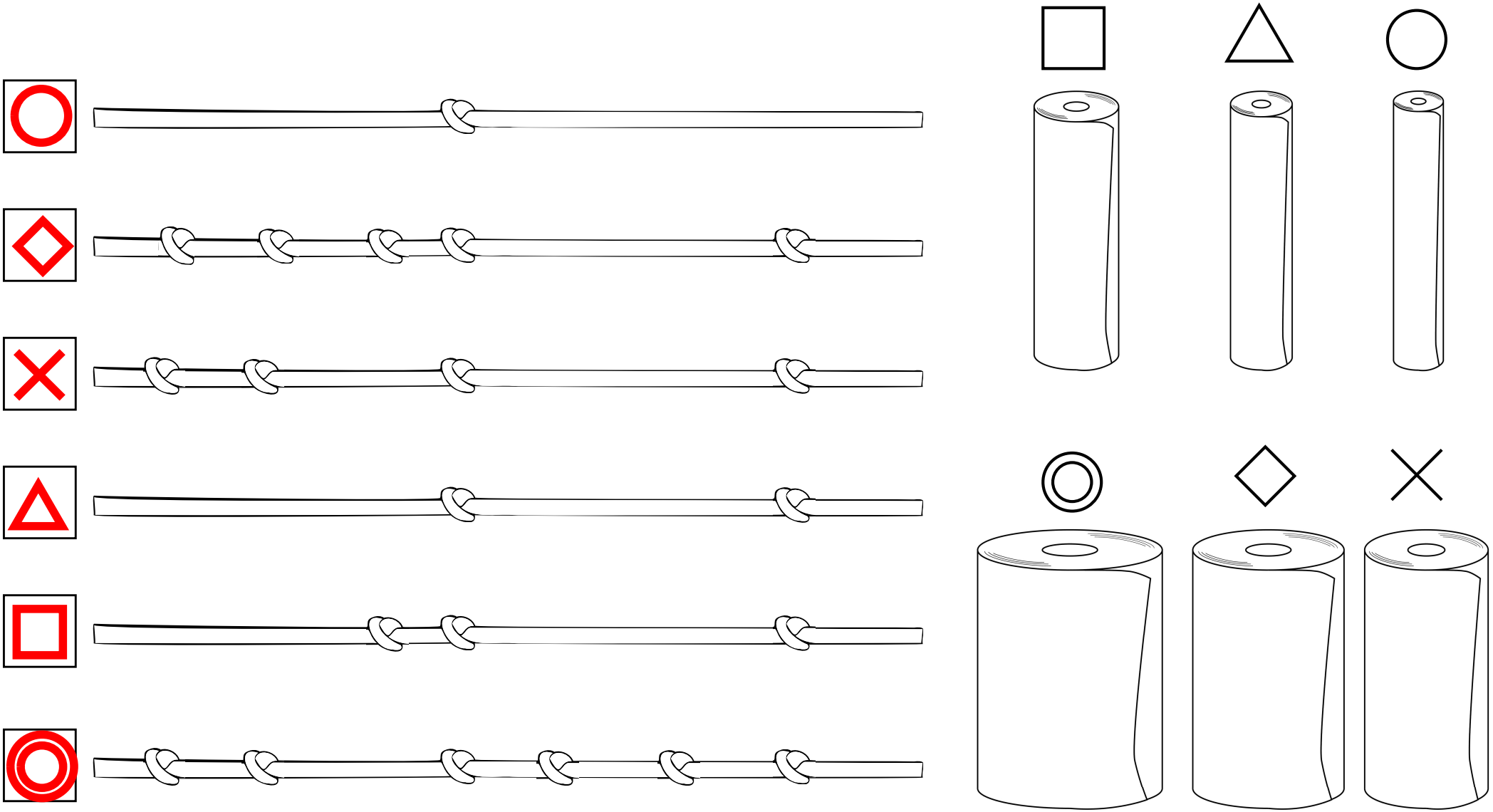

左にある紐の結び目をほどいてから、右にある紙の筒を巻いて留めようと思います。細い筒には短い紐、太い筒には長い紐で留めるなら、どの紐でどの筒を留めれば良いでしょうか、筒の上にある形を、その紐の横の部屋に描きましょう。

©慶楓会 / 株式会社CH kids　本紙の複製、電子化、紙媒体や電子媒体への掲載、他者への譲渡、その他の頒布行為ならびに会員外の方の使用を固く禁じます。

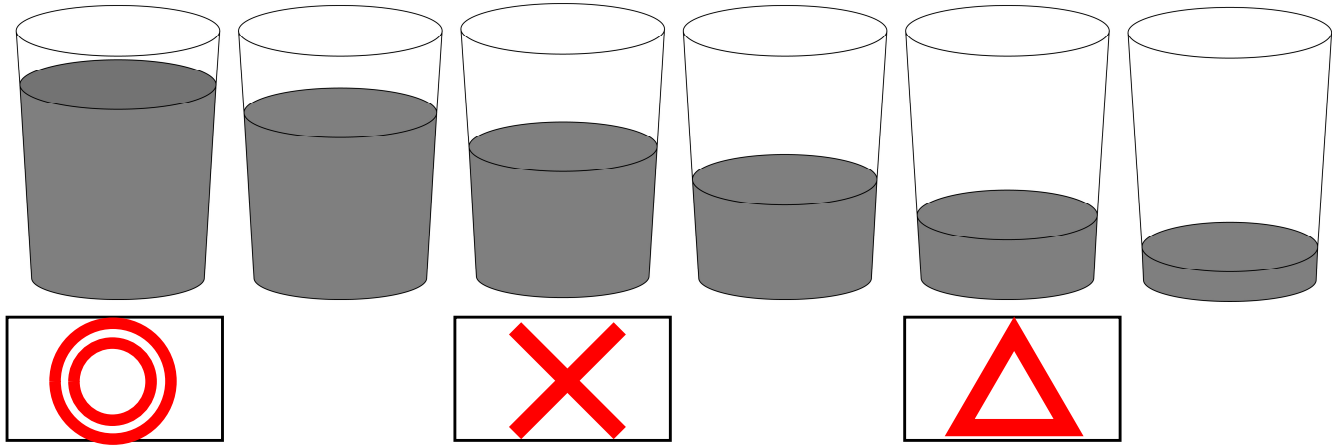

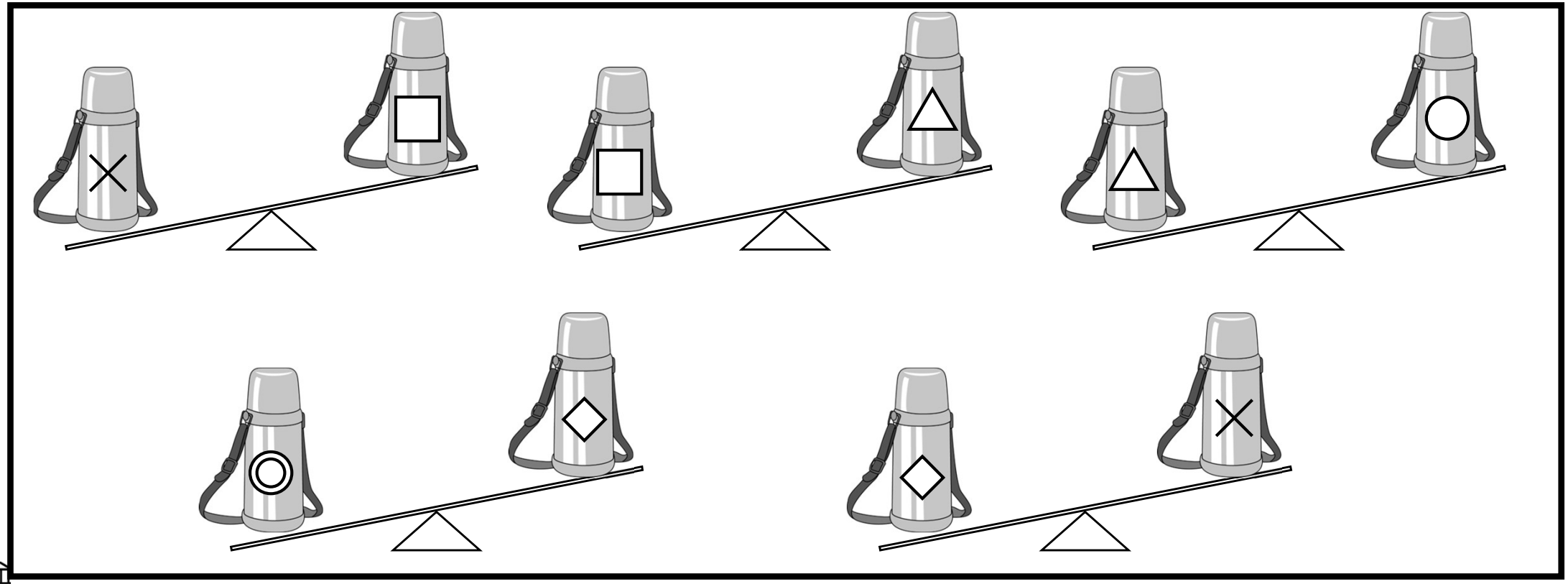

６つの同じ水筒に、それぞれ丸、三角、四角、×、菱形、二重丸の印がついています。水筒には、ちがう量の水が入っていて、シーソーに載せると下のようになりました。その後、この水筒の水をコップに移すと、上のようになりました。どの水筒からどのコップに水を移したのかを考えて、コップの下にあるお部屋に、水筒の印を描きましょう。

 ©慶楓会 / 株式会社CH kids　本紙の複製、電子化、紙媒体や電子媒体への掲載、他者への譲渡、その他の頒布行為ならびに会員外の方の使用を固く禁じます。

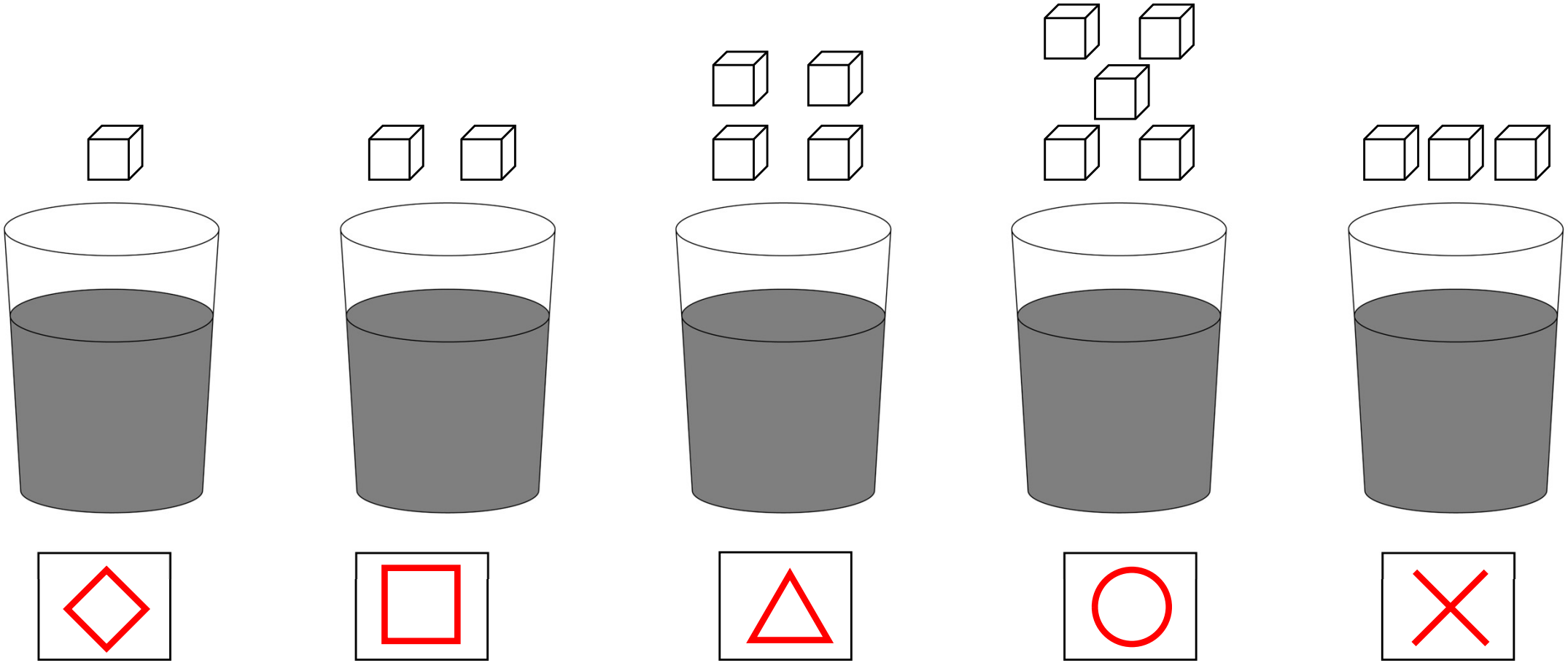

全て同じ量のお湯が入っているコップに、それぞれ違う量の角砂糖を入れて、全部溶けるまでよく混ぜました。
一番甘くなるコップのお部屋に丸、二番目に甘くなるコップのお部屋に三角、というように、甘い順に丸、三角、バツ、四角、菱形を描きましょう。

©慶楓会 / 株式会社CH kids　本紙の複製、電子化、紙媒体や電子媒体への掲載、他者への譲渡、その他の頒布行為ならびに会員外の方の使用を固く禁じます。

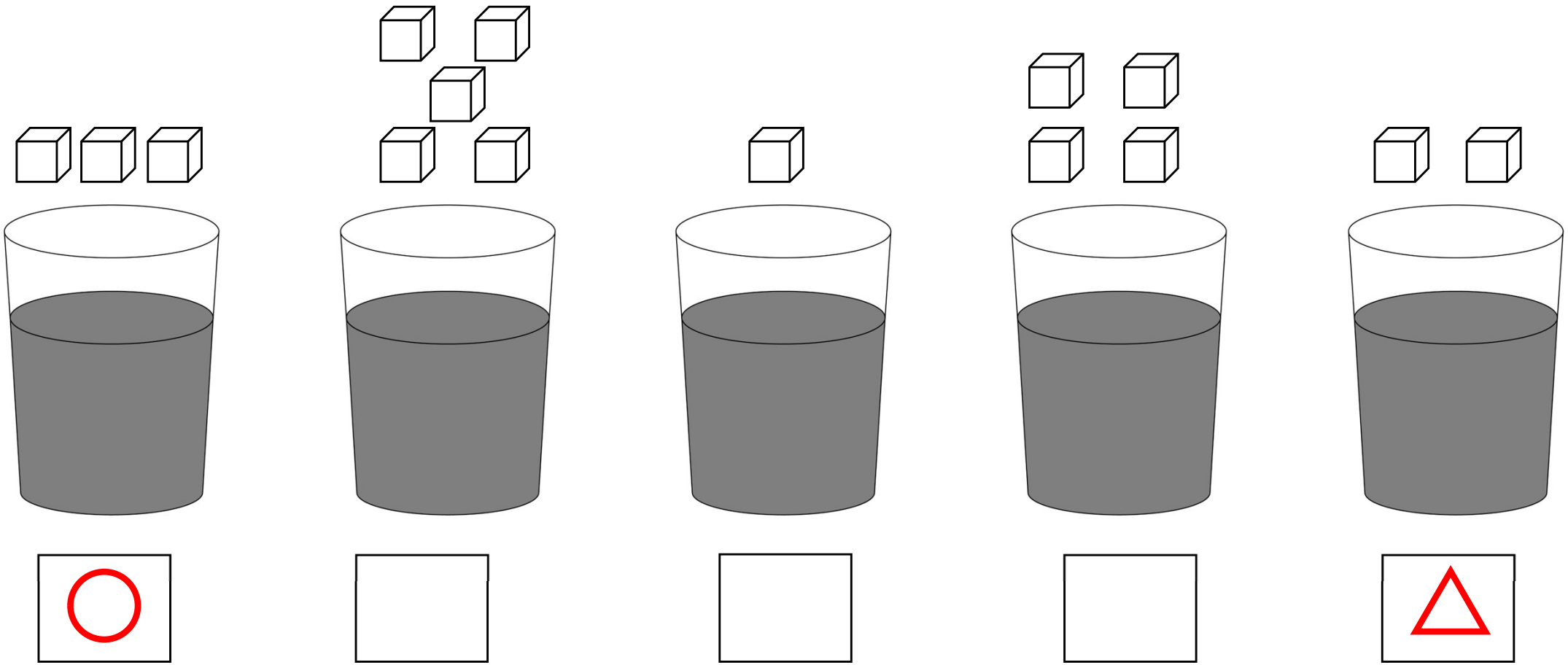

全て同じ量のお湯が入っているコップに、それぞれ違う量の角砂糖を入れて、全部溶けるまでよく混ぜました。
三番目に甘いコップのお部屋に丸、二番目に甘くないコップのお部屋に三角を描きましょう。

©慶楓会 / 株式会社CH kids　本紙の複製、電子化、紙媒体や電子媒体への掲載、他者への譲渡、その他の頒布行為ならびに会員外の方の使用を固く禁じます。

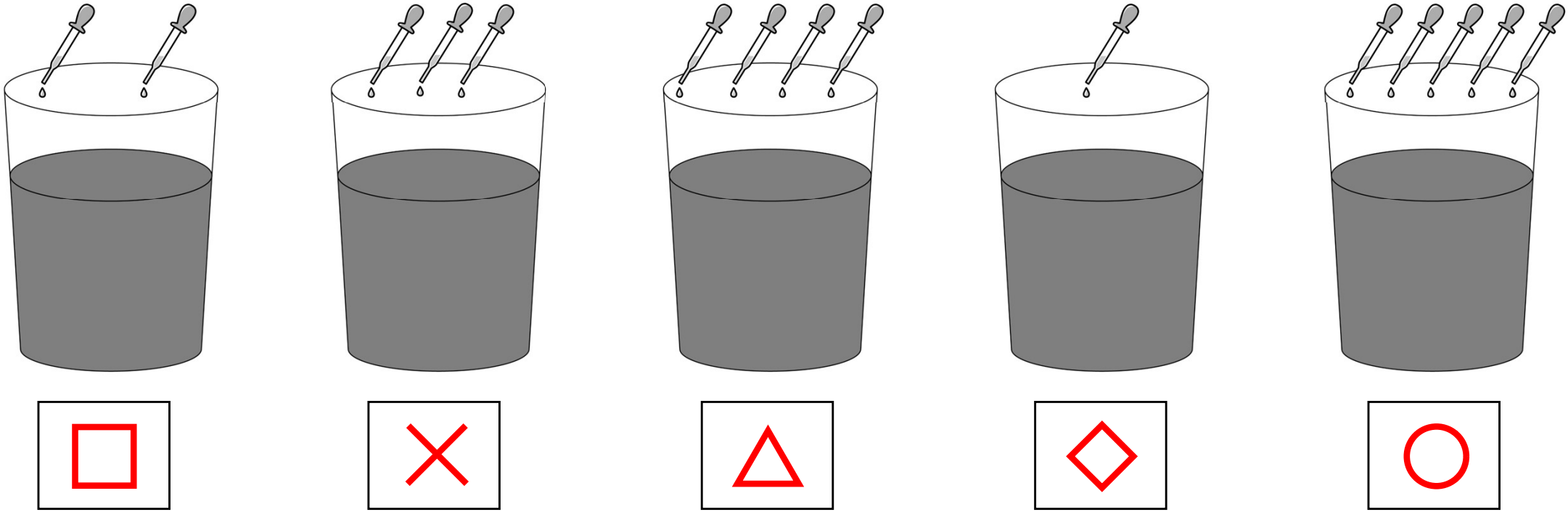

全て同じ量の水が入っているコップに、それぞれ違う量の赤い絵の具を入れて、よく混ぜました。
お水の赤い色が一番濃くなるコップのお部屋に丸、二番目に濃くなるコップのお部屋に三角、というように、色が濃くなる順に丸、三角、バツ、四角、菱形を描きましょう。

©慶楓会 / 株式会社CH kids　本紙の複製、電子化、紙媒体や電子媒体への掲載、他者への譲渡、その他の頒布行為ならびに会員外の方の使用を固く禁じます。

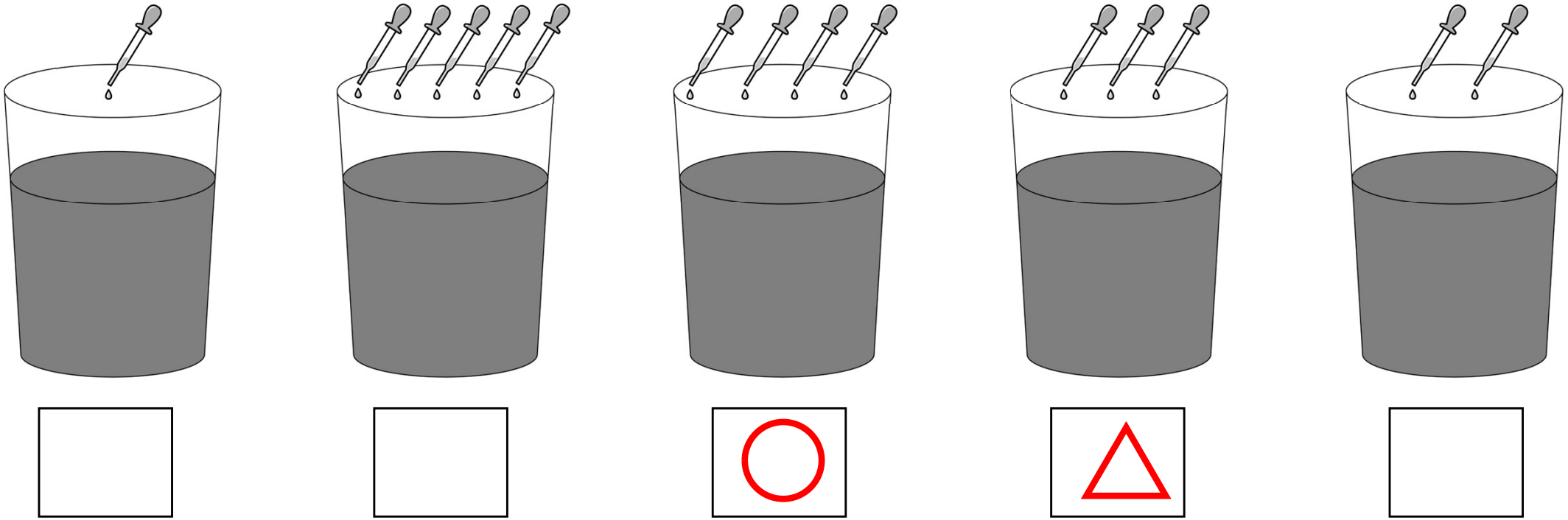

全て同じ量の水が入っているコップに、それぞれ違う量の赤い絵の具を入れて、よく混ぜました。
お水の赤い色が二番目に薄いコップのお部屋に丸、三番目に濃いコップのお部屋に三角を描きましょう。

小受A-3 順対応　©慶楓会 / 株式会社CH kids　本紙の複製、電子化、紙媒体や電子媒体への掲載、他者への譲渡、その他の頒布行為ならびに会員外の方の使用を固く禁じます。

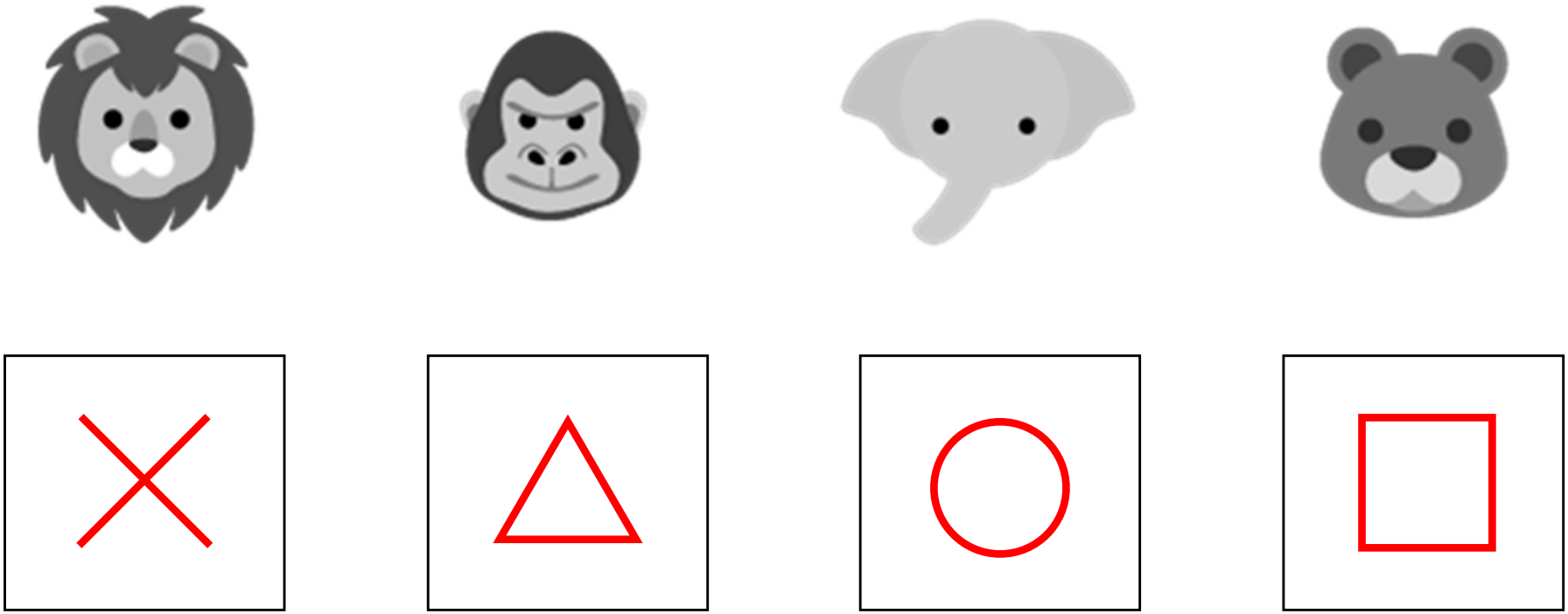

【聞き取り記憶に基づく順対応】動物たちが、体の重さ比べをしてみました。ゾウさんはみんなの中で一番重いそうです。ゴリラ君は二番目、熊さんは三番目、ライオン君は四番目の重さでした。重い順に、丸、三角、四角、×を、その動物の下のお部屋に描きましょう。

 ©慶楓会 / 株式会社CH kids　本紙の複製、電子化、紙媒体や電子媒体への掲載、他者への譲渡、その他の頒布行為ならびに会員外の方の使用を固く禁じます。

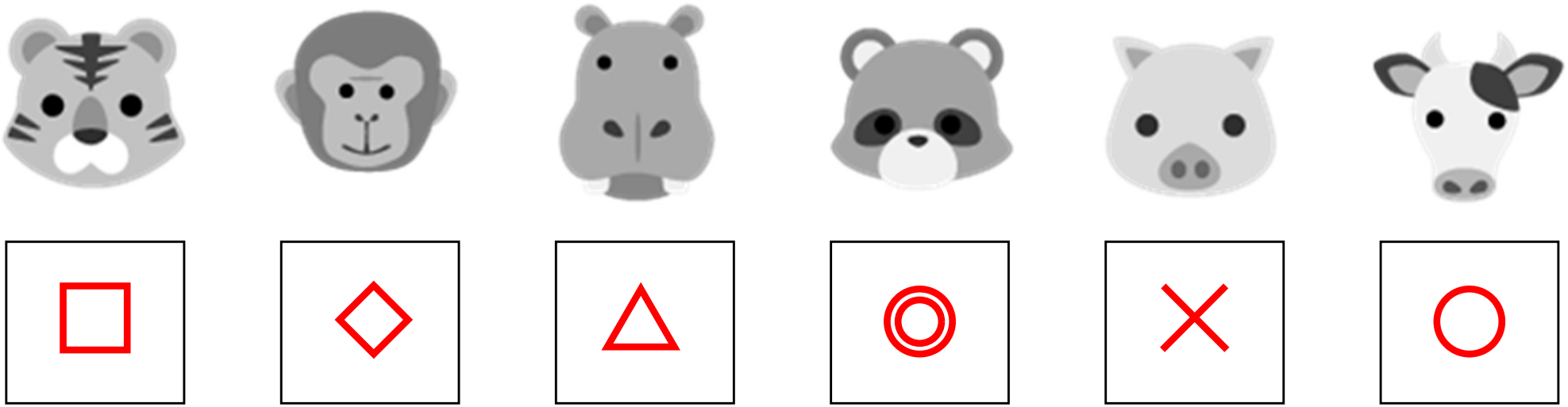

【聞き取り記憶に基づく順対応】動物たちが、体の重さ比べをしてみました。牛さんはみんなの中で一番重いそうです。カバ君は二番目、トラさんは三番目、ブタ君は四番目、タヌキさんは五番目、サル君は六番目の重さでした。重い順に、丸、三角、四角、×、二重丸、菱形を、その動物の下のお部屋に描きましょう。

 ©慶楓会 / 株式会社CH kids　本紙の複製、電子化、紙媒体や電子媒体への掲載、他者への譲渡、その他の頒布行為ならびに会員外の方の使用を固く禁じます。

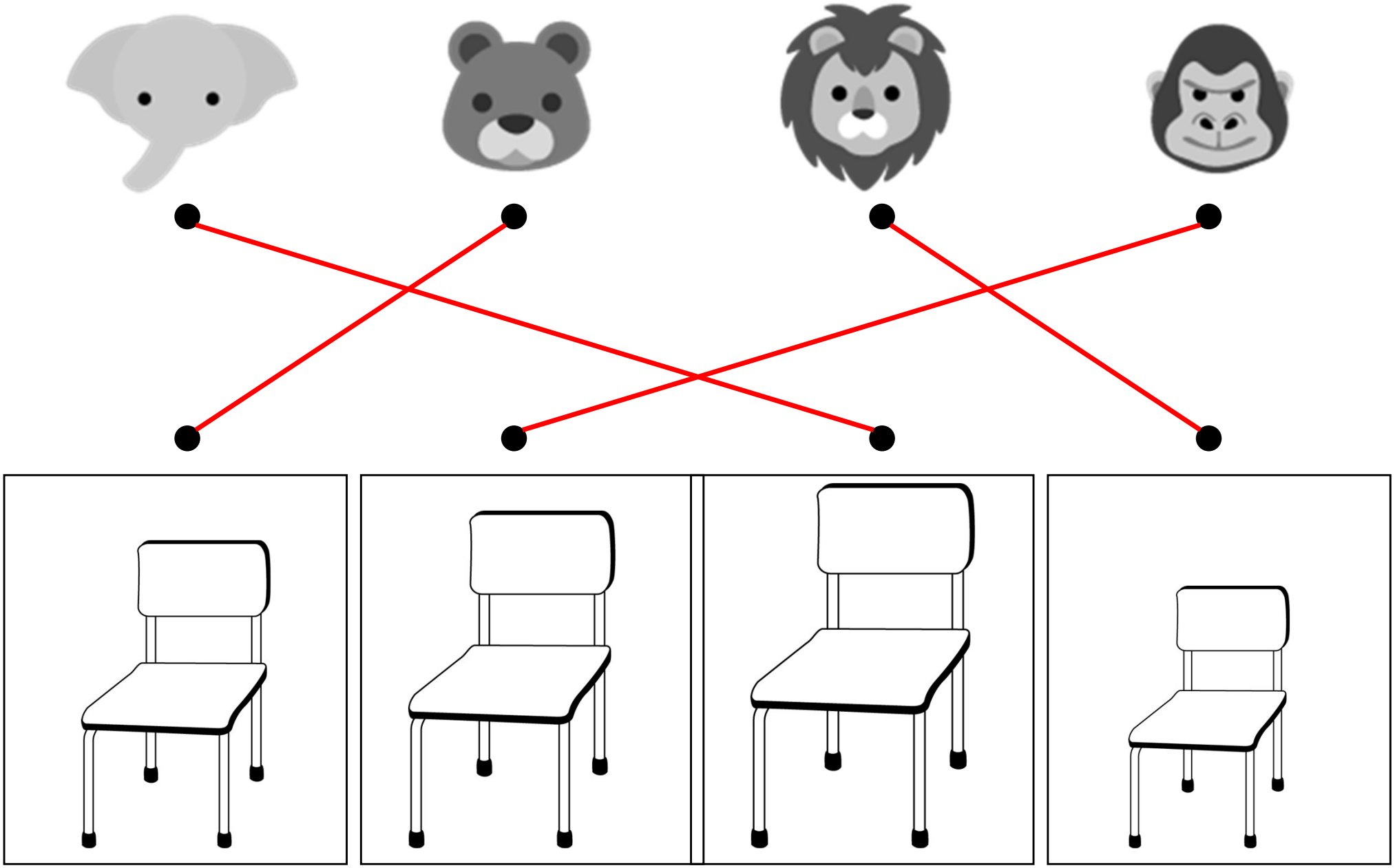

【聞き取り記憶に基づく順対応】動物たちが、体の重さ比べをしてみたら、ゾウさんはみんなの中で一番重いそうです。ゴリラ君は二番目、熊さんは三番目、ライオン君は四番目の重さでした。重い動物ほど大きい椅子に座るとすれば、それぞれの動物にちょうど良い椅子を選んで、線で繋ぎましょう。

 ©慶楓会 / 株式会社CH kids　本紙の複製、電子化、紙媒体や電子媒体への掲載、他者への譲渡、その他の頒布行為ならびに会員外の方の使用を固く禁じます。

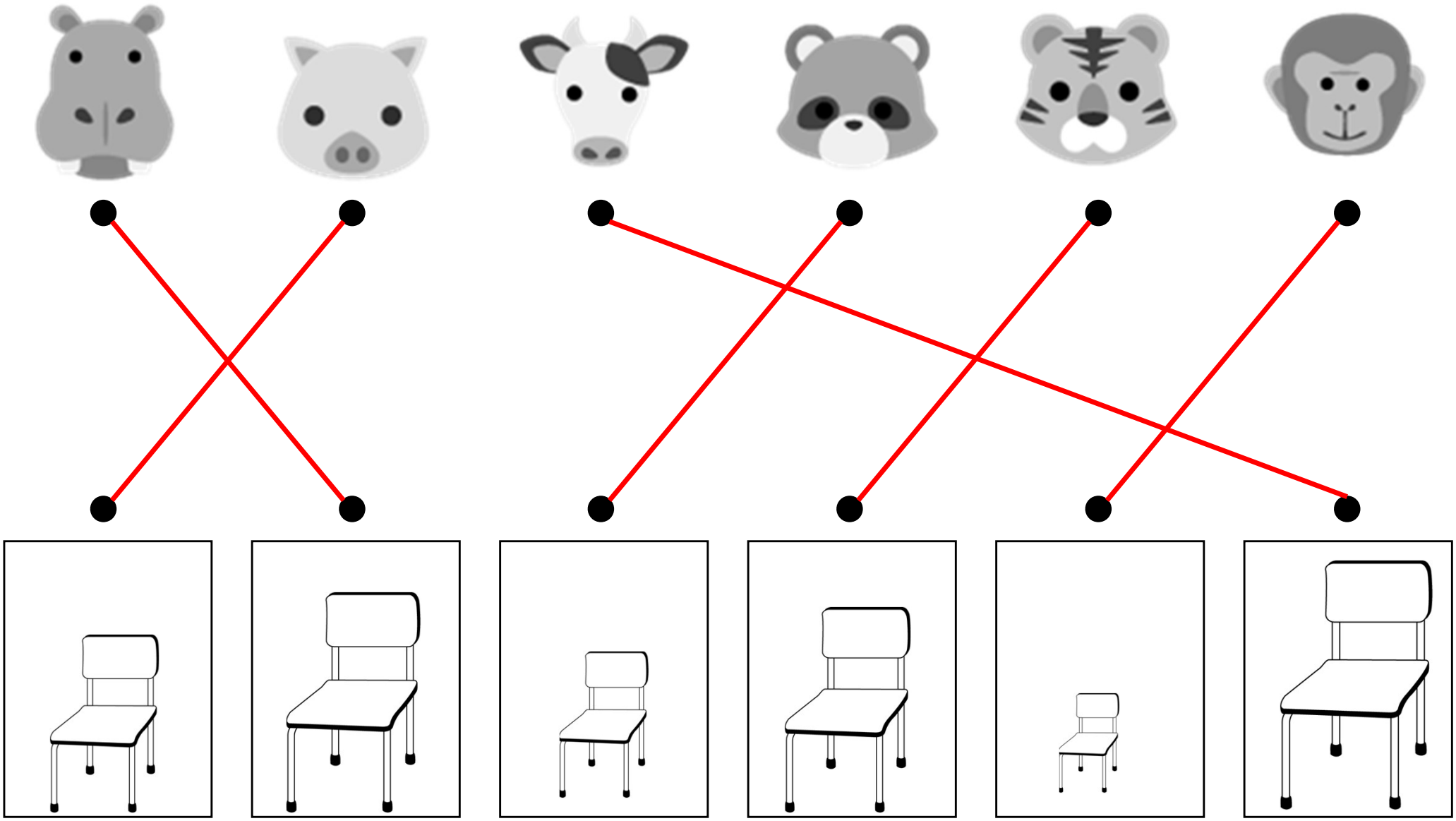

【聞き取り記憶に基づく順対応】動物たちが、体の重さ比べをしてみたら、牛さんはみんなの中で一番重いそうです。カバ君は二番目、トラさんは三番目、ブタ君は四番目、タヌキさんは五番目、サル君は六番目の重さでした。重い動物ほど大きい椅子に座るとすれば、それぞれの動物にちょうど良い椅子を選んで、線で繋ぎましょう。

 ©慶楓会 / 株式会社CH kids　本紙の複製、電子化、紙媒体や電子媒体への掲載、他者への譲渡、その他の頒布行為ならびに会員外の方の使用を固く禁じます。

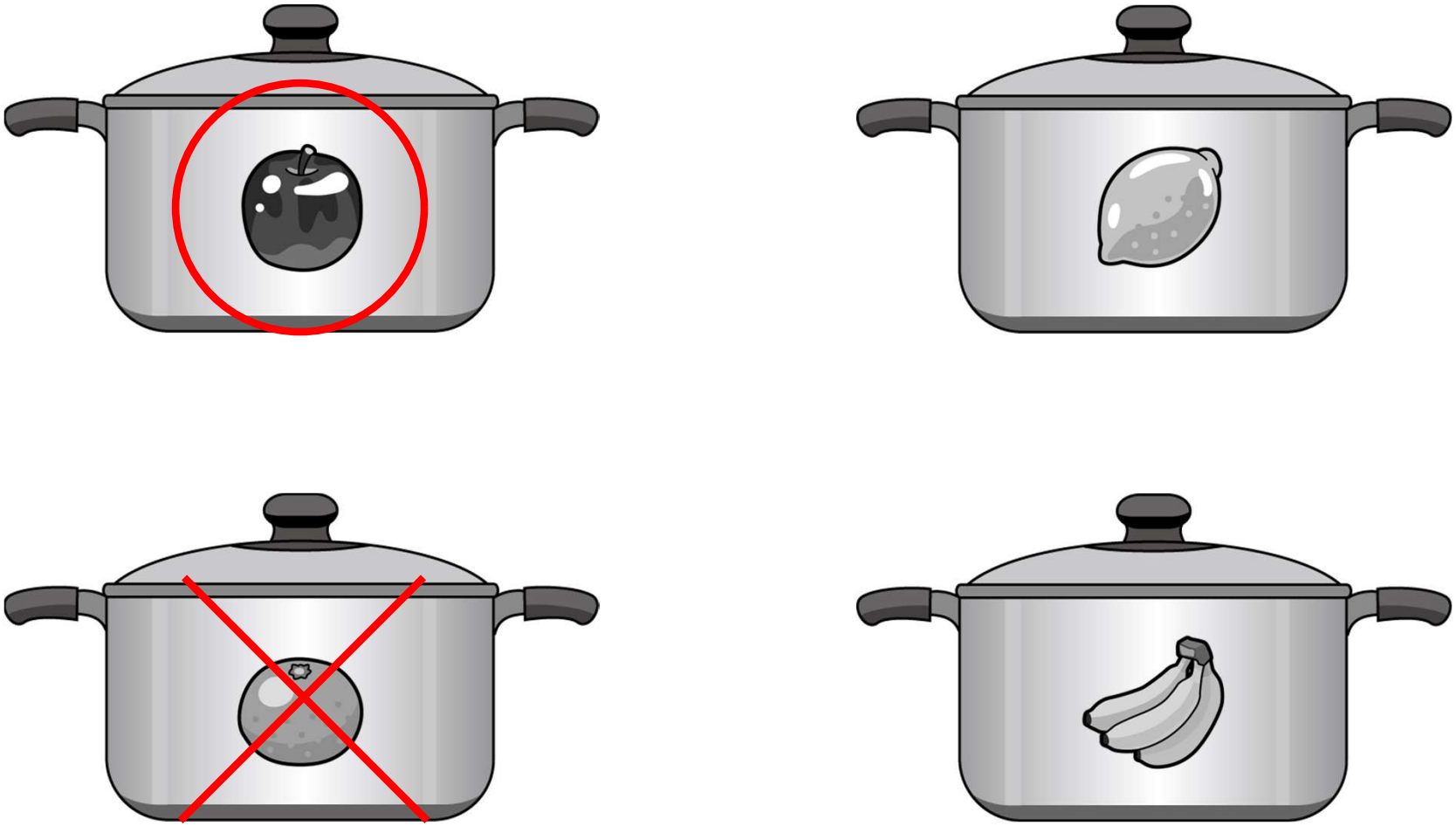

【聞き取り記憶に基づく順対応】いろいろな果物の絵がついた鍋に同じ量のお水を入れて、少しずつ時間をずらして、同じ強さの火にかけてお湯を沸かします。林檎の鍋を一番はじめに火にかけて、次にバナナ、檸檬、蜜柑の順番で、火にかけました。一番はじめにお湯が沸く鍋に丸を、一番最後にお湯が沸く鍋に×をつけましょう。

 ©慶楓会 / 株式会社CH kids　本紙の複製、電子化、紙媒体や電子媒体への掲載、他者への譲渡、その他の頒布行為ならびに会員外の方の使用を固く禁じます。

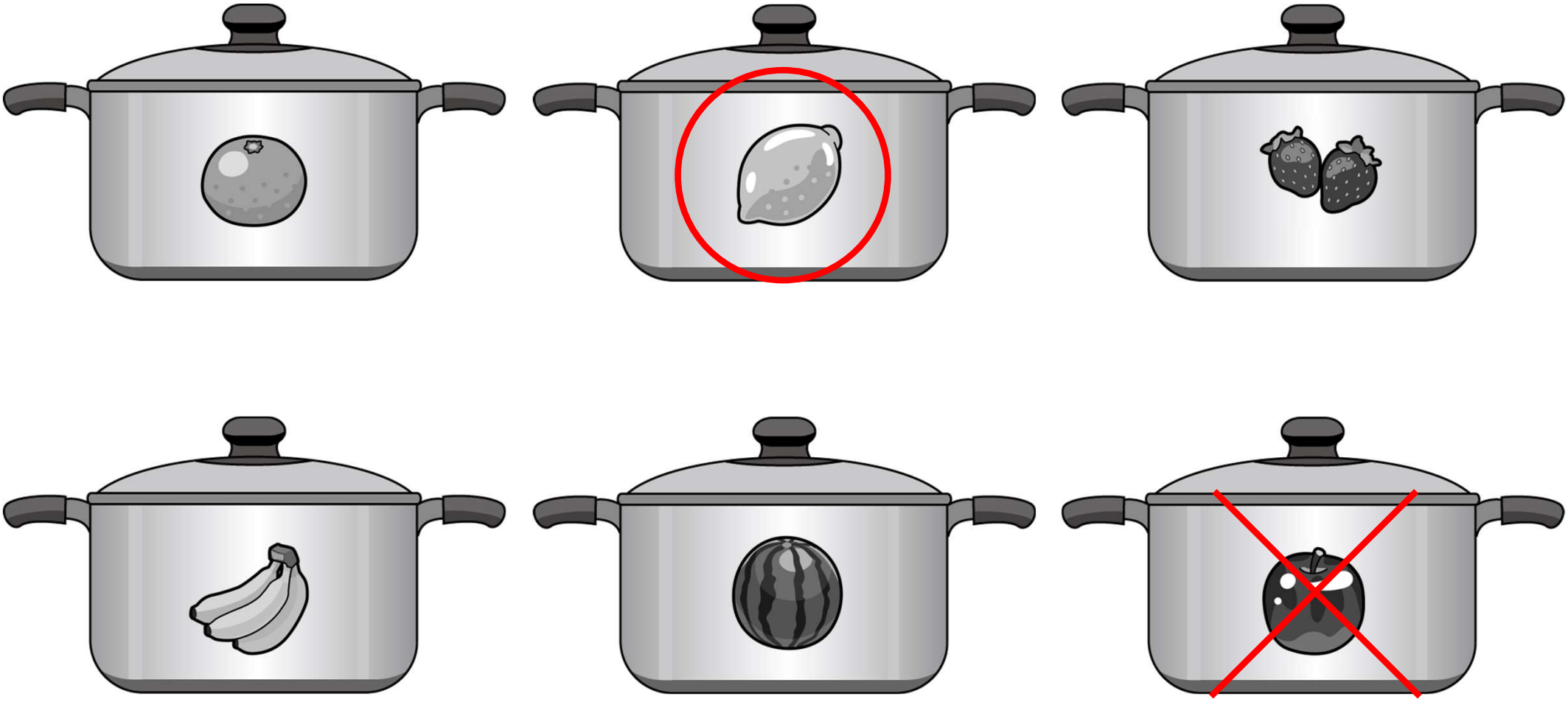

【聞き取り記憶に基づく順対応】いろいろな果物の絵がついた鍋に同じ量のお水を入れて、少しずつ時間をずらして、同じ強さの火にかけてお湯を沸かします。檸檬の鍋を一番はじめに火にかけて、次に西瓜、苺、バナナ、蜜柑、林檎の順番で、火にかけました。一番はじめにお湯が沸く鍋に丸を、一番最後にお湯が沸く鍋に×をつけましょう。

 ©慶楓会 / 株式会社CH kids　本紙の複製、電子化、紙媒体や電子媒体への掲載、他者への譲渡、その他の頒布行為ならびに会員外の方の使用を固く禁じます。

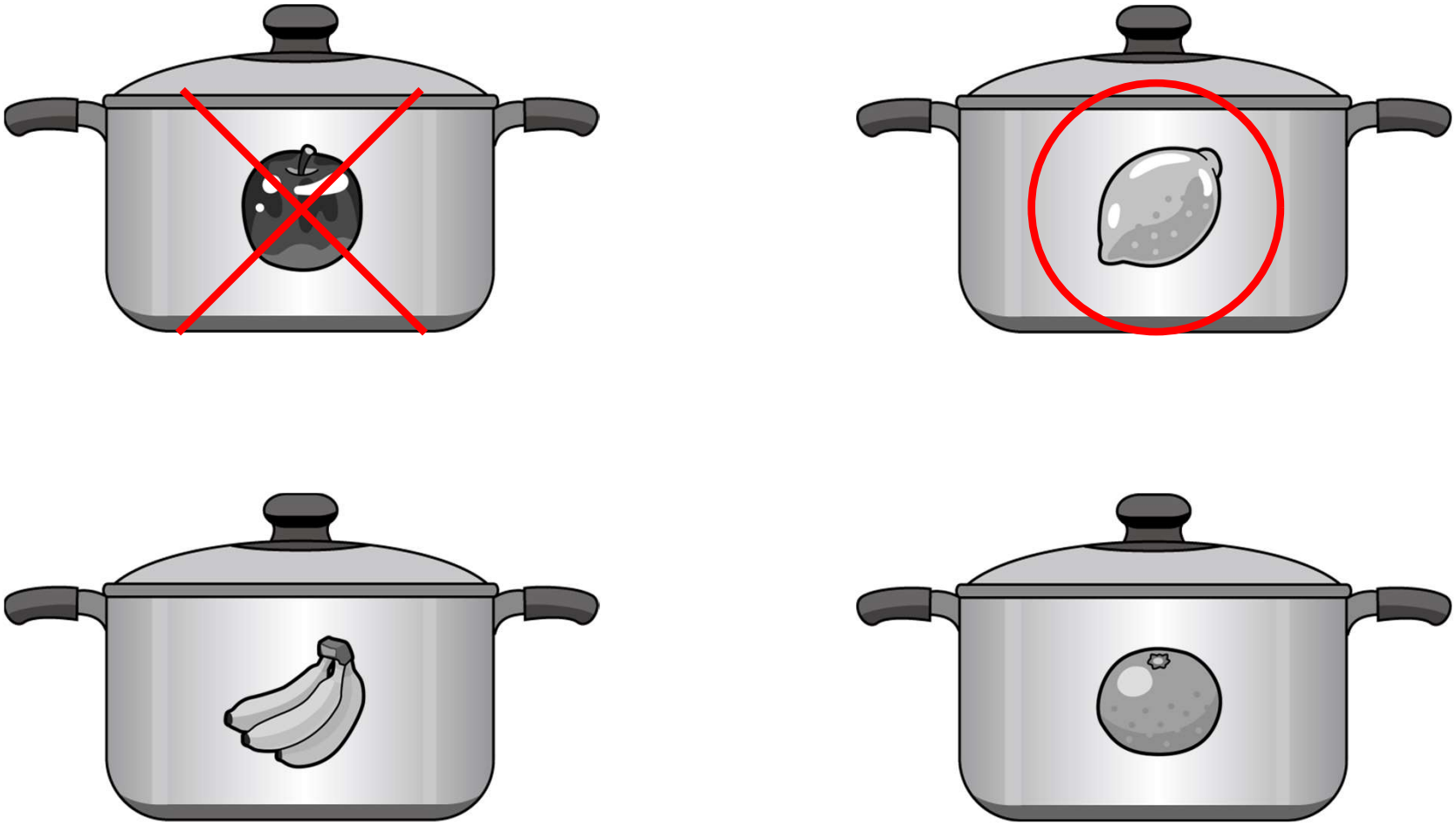

【聞き取り記憶に基づく順対応】いろいろな果物の絵がついた鍋に同じ量のお水を入れて、少しずつ時間をずらして、同じ強さの火にかけてお湯を沸かします。バナナの鍋を一番はじめに火にかけて、次に檸檬、林檎、蜜柑の順番で、火にかけました。二番目にお湯が沸く鍋に丸を、三番目にお湯が沸く鍋に×をつけましょう。

 ©慶楓会 / 株式会社CH kids　本紙の複製、電子化、紙媒体や電子媒体への掲載、他者への譲渡、その他の頒布行為ならびに会員外の方の使用を固く禁じます。

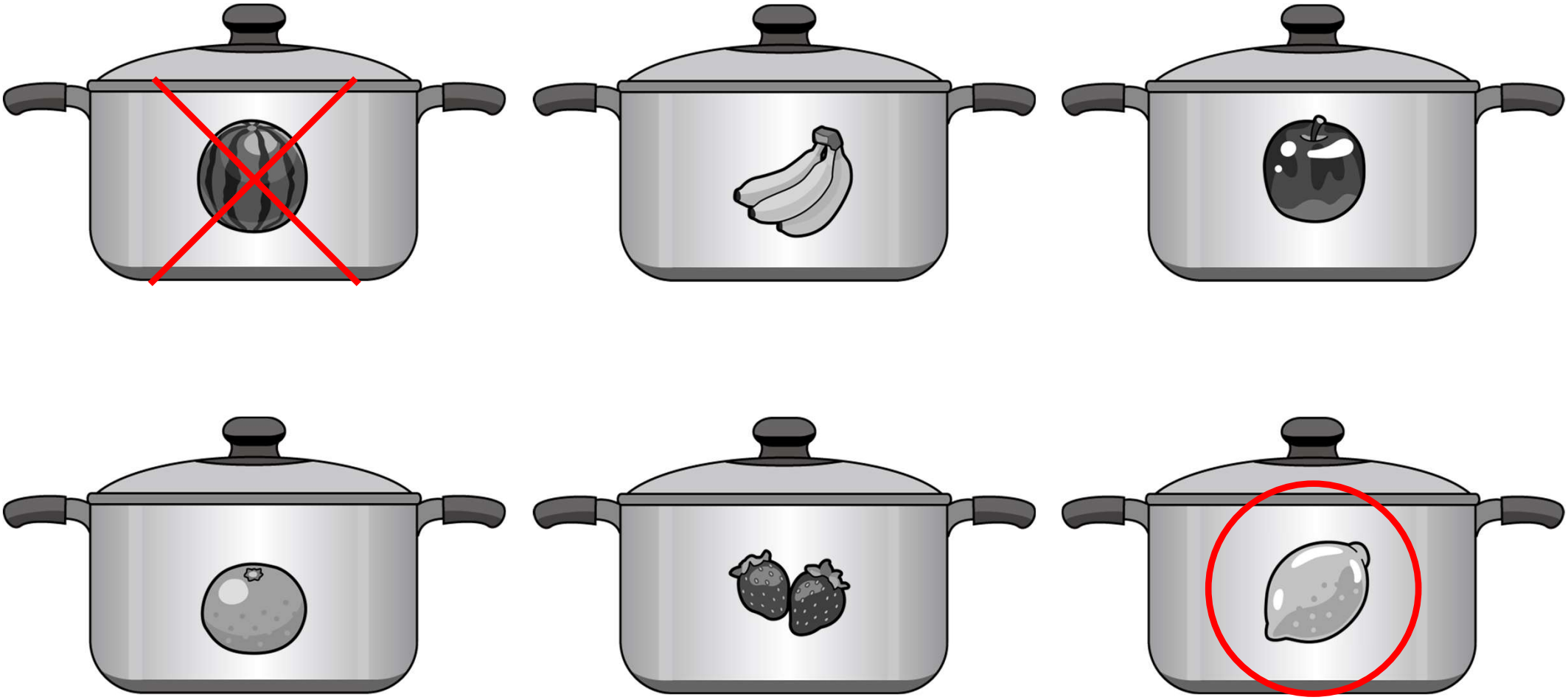

【聞き取り記憶に基づく順対応】いろいろな果物の絵がついた鍋に同じ量のお水を入れて、少しずつ時間をずらして、同じ強さの火にかけてお湯を沸かします。苺の鍋を一番はじめに火にかけて、次に檸檬、蜜柑、西瓜、林檎、バナナの順番で、火にかけました。二番目にお湯が沸く鍋に丸を、四番目にお湯が沸く鍋に×をつけましょう。**檸檬：丸、西瓜：バツ**

 ©慶楓会 / 株式会社CH kids　本紙の複製、電子化、紙媒体や電子媒体への掲載、他者への譲渡、その他の頒布行為ならびに会員外の方の使用を固く禁じます。

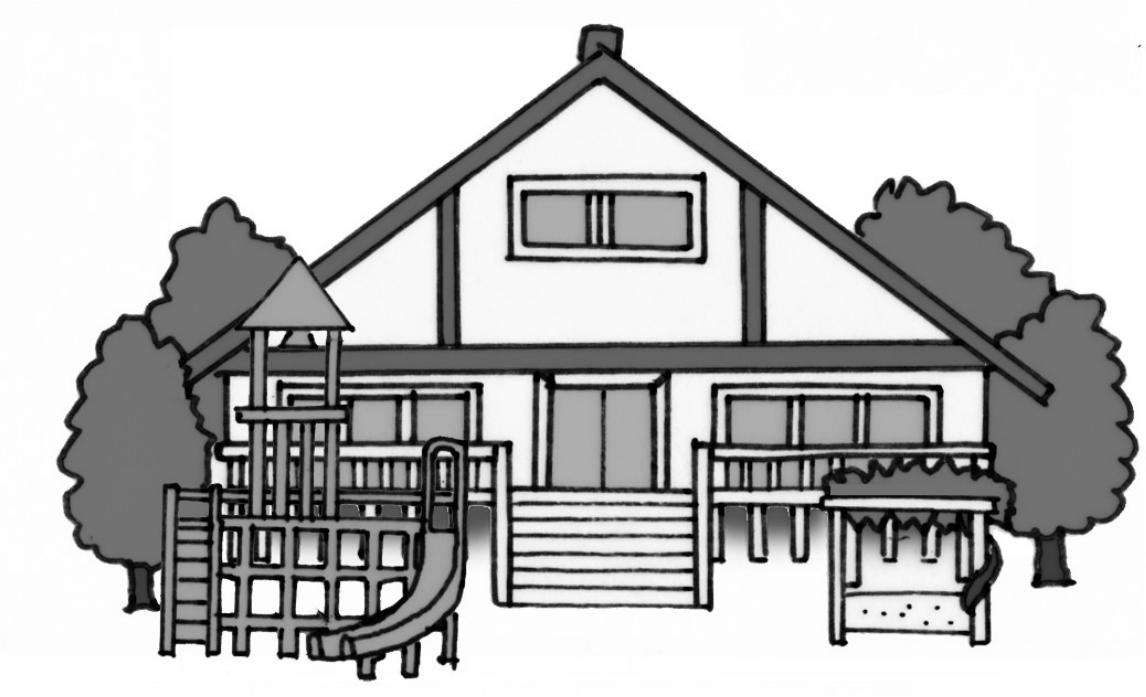

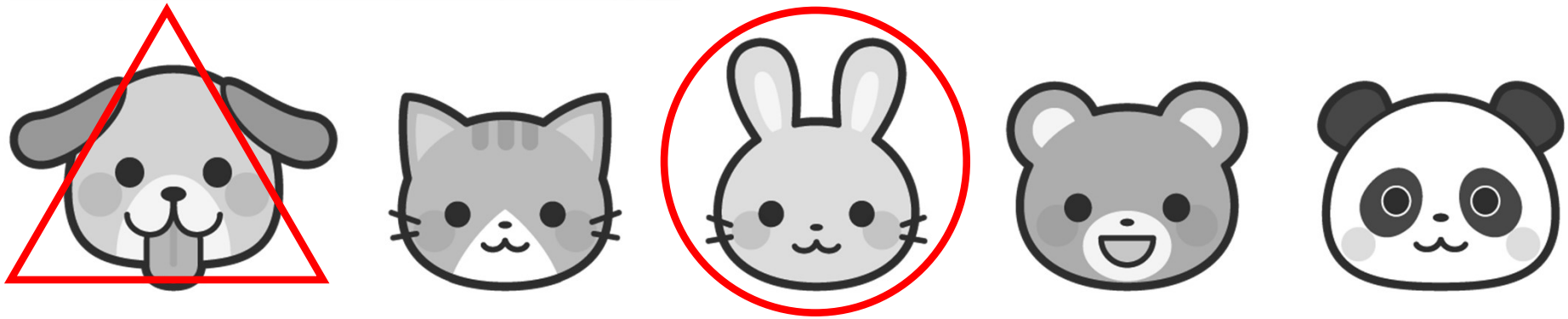

【聞き取り記憶に基づく順対応】動物幼稚園に、みんなが登園してきました。一番早く来たのがうさぎさん、次に猫さん、犬さん、熊さん、パンダさんの順にやってきました。最後の子がやってくるまでの間、一番長く待っていた動物に丸、三番目に長く待っていた動物に三角をつけましょう。**兎：丸、犬：三角**

 ©慶楓会 / 株式会社CH kids　本紙の複製、電子化、紙媒体や電子媒体への掲載、他者への譲渡、その他の頒布行為ならびに会員外の方の使用を固く禁じます。